المملكة العربية السعودية	وزارة التعليم Ministry of Education	المادة: رياضيات
وزارة التعليم		الصف : ثالث الابتدائي
الإدارة العامة للتعليم		
مدرسة		

اختبار تشخيصي الفصل الدراسي الثاني للعام الدراسي ١٤٤٧/١٤٤٨هـ

اسم الطالب/ة	.....	الصف	.....		

١ السؤال الأول: / اختر الإجابة الصحيحة لكل مما يلي بوضع دائرة حولها :

١.	ناتج الطرح: ١٤ – ٧							
	أ	٧	ب	١٤	ج	٢١	د	٤
٢.	ناتج الطرح: ٣٦ – ٦							
	أ	٦	ب	٤٢	ج	٣٠	د	٢٠
٣.	في مكتبة المدرسة ١٨ طالبًا، إذا كان ٦ منهم يقرؤون قصصًا تاريخية، فما عدد الطلاب الذين يقرؤون أصنافًا أخرى من القصص؟							
	أ	١٠	ب	١٢	ج	١٤	د	١٦
٤.	أيُّ زوجين من المجموعتين الآتيتين مُتساويان؟ 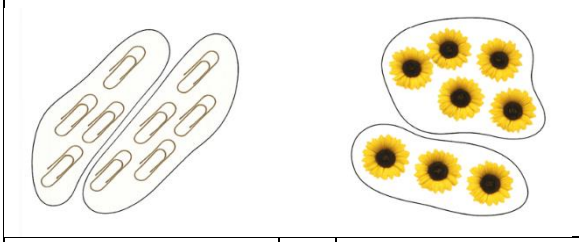							
	أ	مجموعة المشابك	ب	مجموعة تباع الشمس	ج	كلا الزوجين متساويان	د	لا يوجد أي زوج متساوٍ
٥.	تَقاسَمَتْ هِنْدٌ وَسارَةُ وَوَفاءٌ صُنْدُوقًا مِنَ الحَلْوَى، أَخَذَتْ كُلُّ واحِدَةٍ مِنْهُنَّ ٧ قِطَعٍ، فَكَمْ قِطْعَةَ حَلْوَى كانَتْ فِي الصُّنْدُوقِ؟							
	أ	١٤	ب	٢١	ج	٢٤	د	٢٨
٦.	ناتج ضرب : ٤ × ٢ و ٨ × ٧							
	أ	١٥ ، ٩	ب	٨ ، ٥٦	ج	١٦ ، ٥٦	د	١٠ ، ٢٣
٧.	اكتب جملتي الضرب المناسبتين للشبكتين الآتيتين: 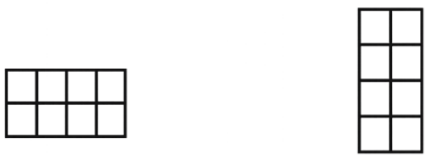							
	أ	٢ × ٣ = ٦ ، ٣ × ٢ = ٦	ب	٢ × ٤ = ٨ ، ٤ × ٢ = ٨	ج	٤ × ٤ = ١٦ ، ٢ × ٢ = ٤	د	٣ × ٤ = ١٢ ، ٤ × ٣ = ١٢
٨.	أكتب العدد المناسب في □ :. ٢٠ = □ × ٤							
	أ	٥	ب	٦	ج	٤	د	٣

٩	أستعمل الشبكة لأكمل الجملة العددية الآتية٢ × □ = ٨ 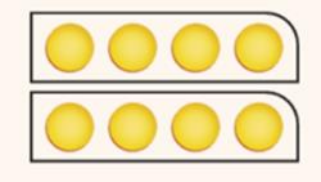							
	أ	٤	ب	٢	ج	٨	د	١٦
١٠	اصطاد سعد ٨ طيور، واصطاد خالد مثلها، فكم اصطاد الاثنان معًا؟							
	أ	١٦	ب	٨	ج	٢	د	٢٠
١١	أُحوطُ الأطولُ: 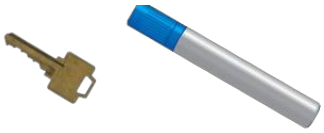							
	أ	القلم	ب	المفتاح	ج	متساويان	د	--------
١٢	- أُحوطُ الأثقل: 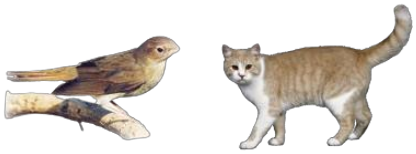							
	أ	القط	ب	الطائر	ج	متساويان	د	----------
١٣	أُحوطُ الذي يحوي أكثر. 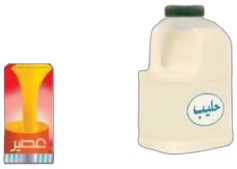							
	أ	الحليب	ب	العصير	ج	متساويان	د	-------
١٤	مشى خالد ٥ كيلومترات، ومشى سعيد ٥ أمتار، أيهما مشى مسافة أكبر؟							
	أ	خالد	ب	سعيد	ج	المسافتان متساويتان	د	---------
١٥	احسب مساحة الشكل : 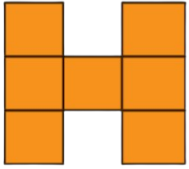							
	أ	٧ وحدات مربعة	ب	٨ وحدات مربعة	ج	٦ وحدات مربعة	د	٤ وحدات مربعة
١٦	أكتب الوقت الذي يشيرُإليه الساعة: 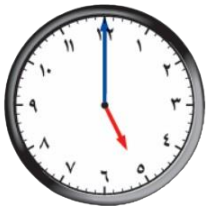							
	أ	٥:٠٠	ب	١٢:٢٥	ج	٦:٠٠	د	٣:٠٠

٢)

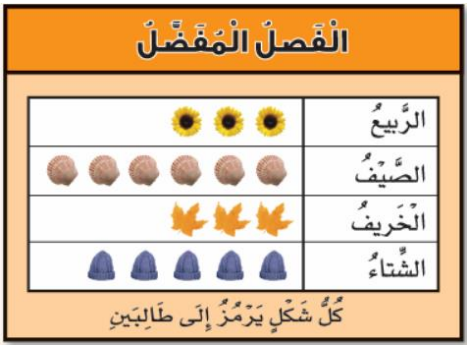

مستعملاً التمثيلَ بالصورِ المجاورِ، أجيبُ عن الأسئلةِ الآتية:

١) ما عدد الطلاب الذين يفضلون فصل الصيف؟

.....

٢) كم يزيد عدد الطلاب الذين يفضلون فصل الشتاء على أولئك الذين يفضلون فصل الخريف؟

.....

٣) ما الفصل الذي يفضله ١٠ من الطلاب؟

.....

٤) ما عدد الطلاب جميعهم؟

.....

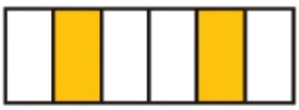

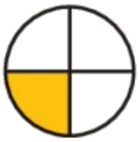

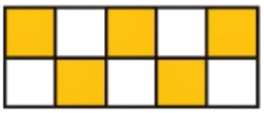

٣

أَكْتُبُ الْكَسْرَ الَّذِي يُمَثِّلُ الجُزْءَ الْمُلَوَّنَ:

....

٤ فِي كلٍّ منَ السُّؤَالَيْنِ (١، ٢)، أُحَدِّدُ الشَّكْلَ الَّذِي يَخْتَلِفُ عَنِ الأَشْكَالِ الأُخْرَى، ثُمَّ أُوَضِّحُ إِجَابَتِي:

١

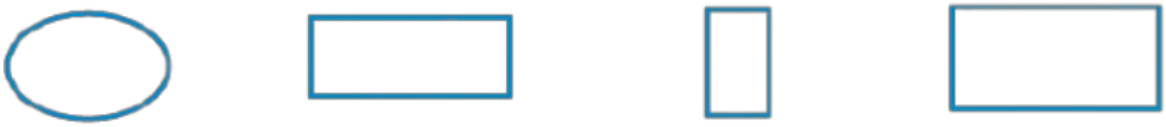

الشَّكْلُ ١ الشَّكْلُ ٢ الشَّكْلُ ٣ الشَّكْلُ ٤

.....

٢

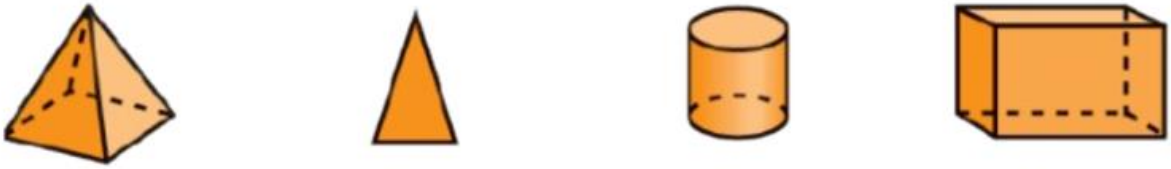

الشَّكْلُ ١ الشَّكْلُ ٢ الشَّكْلُ ٣ الشَّكْلُ ٤

.....

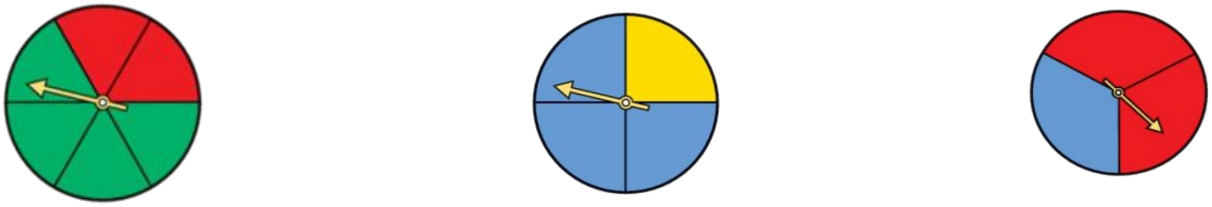

٥

أُحدِّدُ اللونَ الأكثرَاحتمالاً أن يتوقَّفَ عنده المُؤشِّرُفي كلٍّ من الأشكالِ الآتية:

....

انتهت الأسئلة مع تمنياتي لكم بالتوفيق .....معلم /ة المادة:.....