Mennyi? 2+2=4

Mennyi? 2+2=4

Mennyi? 2+2=4

Mennyi? 2+2=4

Mennyi? 2+2=4

Mennyi? 2+2=4

Mennyi? 2+2=4

Mennyi? 2+2=4