שְׁבִילִים

שְׁמִי: _____

מִבְדַּק סוֹף שָׁנָה

כִּתָּה ב

© כל הזכויות שמורות למטח

1 כִּתְבוּ שְׁנֵי מִסְפָּרִים שׁוֹנִים.

25 < _____ 25 < _____

2

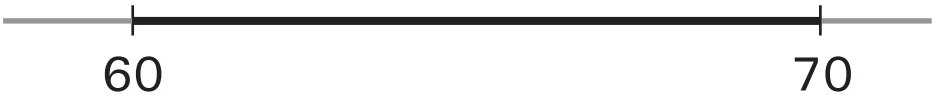

כִּתְבוּ שְׁלוֹשָׁה מִסְפָּרִים הַמַּתְאִימִים לַקֶּטַע הַמְּסֻמָּן.

_____ , _____ , _____

3 כִּתְבוּ אֶת הַמִּסְפָּר בִּסְפָרוֹת:

א| אַרְבַּע מֵאוֹת וַחֲמִשִּׁים _____

ב| מָאתַיִם וְשָׁלוֹשׁ _____

4 בַּמִּסְפָּר 562 שִׁנּוּ אֶת סִפְרַת הָעֲשָׂרוֹת לְ־7.

בְּכַמָּה גָּדַל הַמִּסְפָּר? _____

5 לְדָנִי הָיוּ 10 שְׁקָלִים. הוּא קִבֵּל מֵאָבִיו עוֹד 9 שְׁקָלִים.
הוּא קָנָה מַחְבֶּרֶת בְּ־7 שְׁקָלִים.
כַּמָּה שְׁקָלִים נִשְׁאֲרוּ לְדָנִי?

חִשּׁוּב: _____

תְּשׁוּבָה: _____

© כל הזכויות שמורות למטח

6 פִּתְרוּ:

א| 23 + 5 = ____

ב| 62 + 30 = ____

ג| 87 − 20 = ____

ד| 63 − 9 = ____

ה| 49 − 17 = ____

ו| 28 + 36 = ____

ז| 52 − 27 = ____

7 פִּתְרוּ:

א| 6 × 5 = ____

ב| 9 × 3 = ____

ג| 30 : 3 = ____

ד| 24 : 6 = ____

8 הַשְׁלִימוּ:

א| 2 × ____ = 18

ב| 8 : ____ = 1

ג| ____ × 4 = 0

ד| 20 : ____ = 4

© כל הזכויות שמורות למטח

9 פִּתְרוּ.

26 − (6 + 5) = ____

10 לְרוּתִי יֵשׁ 3 צְבָעִים, וְלְמִיכַל יֵשׁ 9 צְבָעִים.
בְּכַמָּה מִסְפַּר הַצְּבָעִים שֶׁל רוּתִי קָטָן מִמִּסְפַּר הַצְּבָעִים שֶׁל מִיכַל?

תַּרְגִּיל: _____

תְּשׁוּבָה: _____

11 הַשְׁלִימוּ מִסְפָּרִים שׁוֹנִים.

14 + ____ < 20   14 + ____ < 20

12

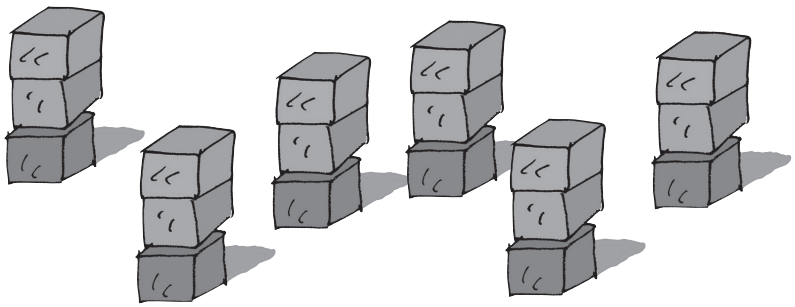

הַשְׁלִימוּ וְכִתְבוּ תַּרְגִּילִים מַתְאִימִים לַצִּיּוּר.

סִיכּוּמִים

____ מִגְדָּלִים

____ קֻבִּיּוֹת בְּכָל מִגְדָּל

____ × ____ = ____

____ × ____ = ____

____ : ____ = ____

____ : ____ = ____

חֲלָקִים

____ קֻבִּיּוֹת בְּסַךְ הַכֹּל

© כל הזכויות שמורות למטח

13

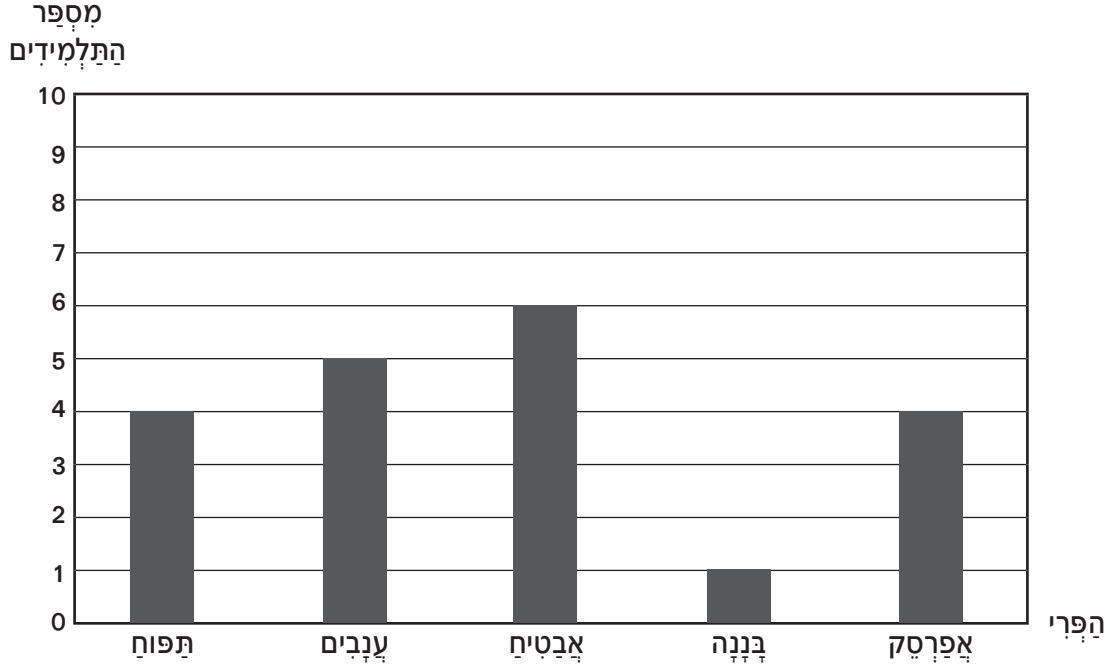

תַּלְמִידֵי כִּתָּה ב1 עָשׂוּ סֶקֶר: מַהוּ הַפְּרִי שֶׁכָּל תַּלְמִיד הֵכִי אוֹהֵב?
הִנֵּה דִּיאַגְרַמָּה הַמַּרְאָה כַּמָּה תַּלְמִידִים בָּחֲרוּ בְּכָל פְּרִי.

א. כַּמָּה תַּלְמִידִים הֵכִי אוֹהֲבִים אֲפַרְסֵק? _____

ב. אֵיזֶה פְּרִי הֵכִי הַרְבֵּה תַּלְמִידִים אוֹהֲבִים? _____

ג. מַהוּ הַפְּרִי שֶׁרַק יֶלֶד אֶחָד הֵכִי אוֹהֵב? _____

14

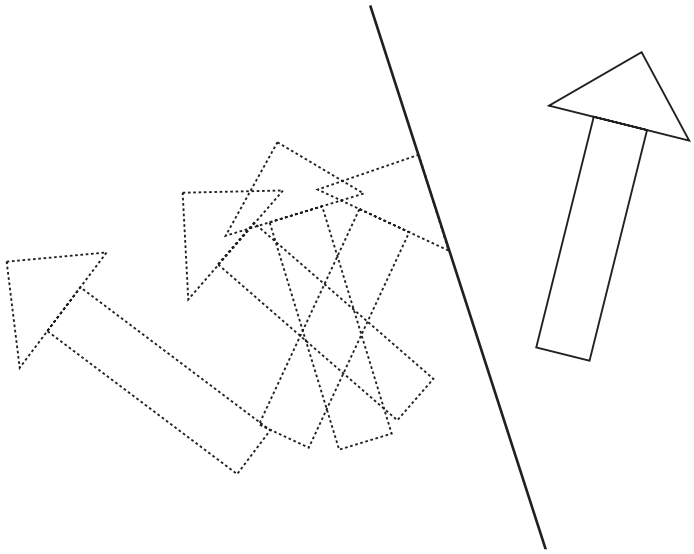

אַחַת הַצּוּרוֹת שֶׁמִּשְׂמֹאל הִיא הַשִּׁקּוּף שֶׁל הַצּוּרָה מִיָּמִין בְּקַו הַשִּׁקּוּף.
סַמְּנוּ אוֹתָהּ.

© כל הזכויות שמורות למטח

15

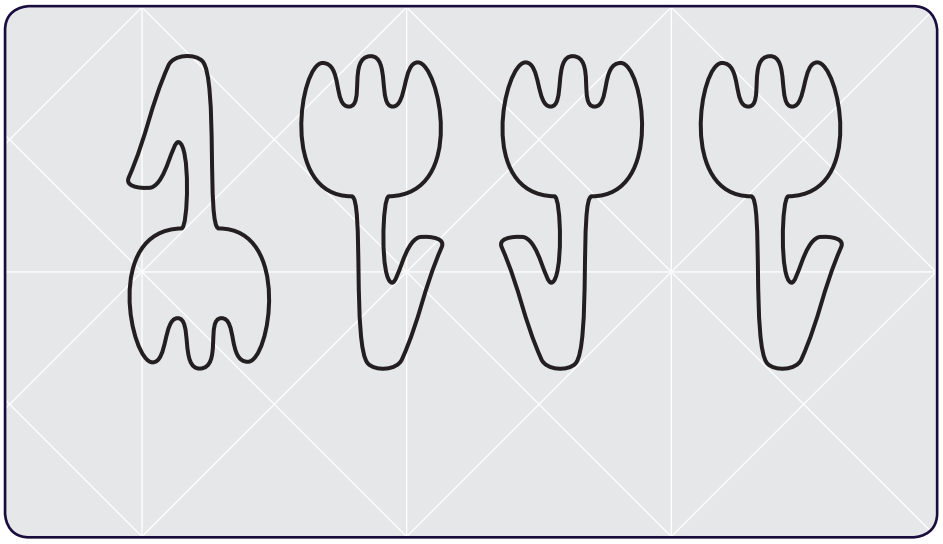

צִבְעוּ שְׁתֵּי צוּרוֹת שֶׁיֵּשׁ בֵּינֵיהֶן **הֲזָזָה**.

16

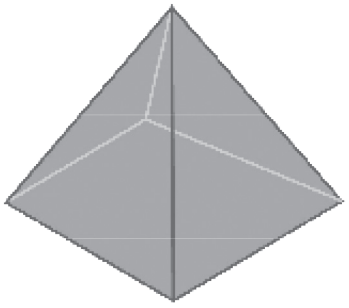

לִפְנֵיכֶם גּוּף.

א. מַהוּ שֵׁם הַגּוּף? סַמְּנוּ אֶת הַתְּשׁוּבָה הַנְּכוֹנָה.

- קֻבִּיָּה
- חָרוּט
- פִּירָמִידָה מְרֻבַּעַת
- פִּירָמִידָה מְשֻׁלֶּשֶׁת

ב. כַּמָּה פֵּאוֹת יֵשׁ לַגּוּף? _____

ג. כַּמָּה קָדְקוֹדִים יֵשׁ לַגּוּף? _____

ד. כַּמָּה צְלָעוֹת יֵשׁ לַגּוּף? _____

© כל הזכויות שמורות למטח

17 סַרְטְטוּ מְצֻלָּע

שֶׁשִּׁטְחוֹ 12 רִבּוּעִים כָּאֵלֶּה ☐ .

18 סַרְטְטוּ מְצֻלָּע שֶׁהֶקֵּפוֹ

12 קְטָעִים כָּאֵלֶּה ____ .

© כל הזכויות שמורות למטח