ई महाभूमि

सत्यमेव जयते
महाराष्ट्र शासन
GOVERMENT OF MAHARASHTRA
मुख्य कार्यालय : महसूल व वन विभाग, मंत्रालय, मुंबई-32
राज्य समन्वयक कार्यालय :
2 व 3 मजला नवीन प्रशासकीय इमारत, जमाबंदी आयुक्त आणि संचालक,
भूमि अभिलेख कार्यालय, महाराष्ट्र राज्य, पुणे.

Participant ID	2223391100038
Participant Name	SHRADDHA SHARAD GAIKWAD
Test Center Name	Keyworld Software Solution
Test Date	22/08/2023
Test Time	12:30 PM - 2:30 PM
Subject	Talathi
Registration Photograph	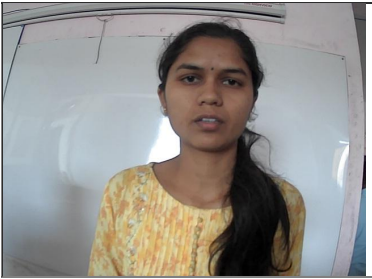
Capture Photo	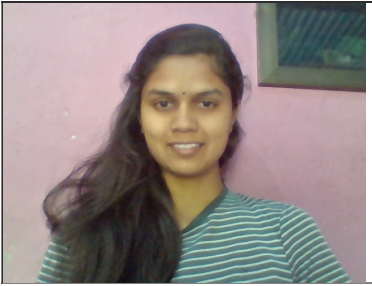
Upload Photo	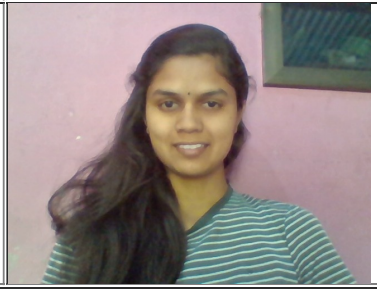

Section : **Marathi Language**

Q.1 पुढीलपैकी कर्मणी प्रयोगाचे उदाहरण असलेला पर्याय निवडा.

Ans
✗ 1. राम आंबा खातो
✗ 2. मोहन झाडावर चढतो
✗ 3. तो गाणे गातो
✓ 4. तिने गाणे म्हटले

Question Type : **MCQ**
Question ID : **630680291192**
Option 1 ID : **6306801132677**
Option 2 ID : **6306801132678**
Option 3 ID : **6306801132676**
Option 4 ID : **6306801132675**
Status : **Answered**
Chosen Option : **1**
Marks : **0**

Q.2 पुढीलपैकी व्याकरणदृष्ट्या योग्य वाक्यरचना असलेला पर्याय शोधा.

Ans
✗ 1. जन्मापासुन मुत्यु पर्यंत सस्कांर जपणारी सबंधिंत आहेत.
✓ 2. नाशिक जिल्ह्याला समृद्ध परंपरा लाभलेली आहे.
✗ 3. कश्यपि आणी नद्यांची उगमस्थाने नासीक जिल्ह्यात आहे.
✗ 4. बऱ्याचसा पाण्याचा महाराष्ट्र नाशिककर अलंबून आहे.

Question Type : **MCQ**
Question ID : **630680291187**
Option 1 ID : **6306801132656**
Option 2 ID : **6306801132657**
Option 3 ID : **6306801132655**
Option 4 ID : **6306801132658**
Status : **Answered**
Chosen Option : **2**
Marks : **2**

Q.3 'एखाद्या गोष्टीची खात्री करून घेणे' म्हणजे काय?

Ans
✗ 1. शाश्वत
✓ 2. शहानिशा
✗ 3. शिगोशिग
✗ 4. शिणगार

Question Type : **MCQ**
Question ID : **630680291207**
Option 1 ID : **6306801132738**
Option 2 ID : **6306801132735**
Option 3 ID : **6306801132736**
Option 4 ID : **6306801132737**
Status : **Answered**
Chosen Option : **2**
Marks : **2**

Q.4 पुढीलपैकी कोणती व्यंकटेश माडगुळकरांची कादंबरी आहे?

Ans
✓ 1. बनगरवाडी
✗ 2. चक्र
✗ 3. झोंबी
✗ 4. पाचोळा

Question Type : **MCQ**
Question ID : **630680291209**
Option 1 ID : **6306801132743**
Option 2 ID : **6306801132745**
Option 3 ID : **6306801132744**
Option 4 ID : **6306801132746**
Status : **Answered**
Chosen Option : **3**
Marks : **0**

Q.5 'कौतुक' शब्दाचा समानार्थी शब्द शोधा.

Ans
✔ 1. नवल
✘ 2. कोरडा
✘ 3. कोतार
✘ 4. कोश

Question Type : **MCQ**
Question ID : **630680291193**
Option 1 ID : **6306801132682**
Option 2 ID : **6306801132681**
Option 3 ID : **6306801132679**
Option 4 ID : **6306801132680**
Status : **Answered**
Chosen Option : **1**
Marks : **2**

Q.6 तळपट या शब्दाचा आशय नसलेला पर्याय निवडा.

Ans
✔ 1. तळपाय
✘ 2. कुलक्षय
✘ 3. निर्वंश
✘ 4. सत्यानाश

Question Type : **MCQ**
Question ID : **630680291189**
Option 1 ID : **6306801132666**
Option 2 ID : **6306801132664**
Option 3 ID : **6306801132665**
Option 4 ID : **6306801132663**
Status : **Answered**
Chosen Option : **4**
Marks : **0**

Q.7 जेव्हा शब्दातील दोन्ही पदे महत्त्वाची असतात, तेव्हा कोणता समास होतो?

Ans
✗ 1. अव्ययीभाव
✓ 2. द्वंद्व
✗ 3. तत्पुरुष
✗ 4. बहुव्रीही

Question Type : **MCQ**
Question ID : **630680291198**
Option 1 ID : **6306801132699**
Option 2 ID : **6306801132701**
Option 3 ID : **6306801132700**
Option 4 ID : **6306801132702**
Status : **Answered**
Chosen Option : **2**
Marks : **2**

Q.8 'स्मृती' शब्दाचा विरुद्धार्थी शब्द शोधा.

Ans
✓ 1. विस्मृती
✗ 2. स्मरण
✗ 3. साठवण
✗ 4. आठवण

Question Type : **MCQ**
Question ID : **630680291197**
Option 1 ID : **6306801132695**
Option 2 ID : **6306801132698**
Option 3 ID : **6306801132697**
Option 4 ID : **6306801132696**
Status : **Answered**
Chosen Option : **1**
Marks : **2**

Q.9 'धर्म करता कर्म उभे राहते' या म्हणीचा नेमका अर्थ काय आहे?

Ans

✗ 1. कोणतेही काम पूर्ण न करणे

✗ 2. एखाद्या गोष्टीपासून अलिप्त राहणे

✓ 3. भले करायला जाता लचांड मागे लागणे

✗ 4. जशी क्रिया तशीच प्रतिक्रिया

Question Type : **MCQ**
Question ID : **630680291200**
Option 1 ID : **6306801132708**
Option 2 ID : **6306801132710**
Option 3 ID : **6306801132709**
Option 4 ID : **6306801132707**
Status : **Answered**
Chosen Option : **4**
Marks : **0**

Q.10 'अवज्ञा' शब्दाचा विरुद्धार्थी शब्द शोधा.

Ans

✓ 1. आज्ञा

✗ 2. अनादर

✗ 3. अवमान

✗ 4. समर्थ

Question Type : **MCQ**
Question ID : **630680291195**
Option 1 ID : **6306801132689**
Option 2 ID : **6306801132687**
Option 3 ID : **6306801132688**
Option 4 ID : **6306801132690**
Status : **Answered**
Chosen Option : **1**
Marks : **2**

Q.11 'लयलूट' शब्दाचा नेमका अर्थ असलेला पर्याय निवडा.

Ans
✗ 1. कपाळ
✗ 2. ममता
✓ 3. रेलचेल
✗ 4. लचका

Question Type : **MCQ**
Question ID : **630680291190**
Option 1 ID : **6306801132667**
Option 2 ID : **6306801132670**
Option 3 ID : **6306801132669**
Option 4 ID : **6306801132668**
Status : **Answered**
Chosen Option : **3**
Marks : **2**

Q.12 'धूसर' शब्दाचा समानार्थी शब्द शोधा.

Ans
✗ 1. धूप
✗ 2. धारिका
✓ 3. अनिश्चित
✗ 4. अविचल

Question Type : **MCQ**
Question ID : **630680291194**
Option 1 ID : **6306801132684**
Option 2 ID : **6306801132685**
Option 3 ID : **6306801132683**
Option 4 ID : **6306801132686**
Status : **Answered**
Chosen Option : **2**
Marks : **0**

Q.13 'फितूर/फितुरी' या शब्दाचा योग्य उपयोग असलेले वाक्य शोधा.

Ans
✔ 1. त्याने फितुरी केली आणि शत्रूगटात मिसळला.
✘ 2. त्याने सावकाराकडून घेतलेल्या कर्जाची फेरफितुरी केली.
✘ 3. पोलिसांनी फितुरीने चोराला पकडले.
✘ 4. काकांचा ऋणानुबंध व्यक्त करण्यासाठी मोहन आजन्म फितूर राहिला.

Question Type : **MCQ**
Question ID : **630680291204**
Option 1 ID : **6306801132724**
Option 2 ID : **6306801132726**
Option 3 ID : **6306801132723**
Option 4 ID : **6306801132725**
Status : **Answered**
Chosen Option : **1**
Marks : **2**

Q.14 'पापपुण्य' या शब्दाचा योग्य समास शोधा.

Ans
✔ 1. द्वंद्व
✘ 2. तत्पुरुष
✘ 3. अव्ययीभाव
✘ 4. बहुव्रीही

Question Type : **MCQ**
Question ID : **630680291199**
Option 1 ID : **6306801132705**
Option 2 ID : **6306801132704**
Option 3 ID : **6306801132703**
Option 4 ID : **6306801132706**
Status : **Answered**
Chosen Option : **4**
Marks : **0**

Q.15 'महानिर्वाण' या नाटकाचे लेखक कोण आहेत?

Ans

✗ 1. पु. ल. देशपांडे

✗ 2. वसंत कानेटकर

✓ 3. सतीष आळेकर

✗ 4. विजय तेंडुलकर

Question Type : **MCQ**
Question ID : **630680291210**
Option 1 ID : **6306801132747**
Option 2 ID : **6306801132748**
Option 3 ID : **6306801132749**
Option 4 ID : **6306801132750**
Status : **Answered**
Chosen Option : **2**
Marks : **0**

Q.16 'एखाद्या गोष्टीचा भाव कमी करण्यासाठी वाद घालणे' हा आशय कोणत्या शब्दातून व्यक्त होतो?

Ans

✗ 1. घावने

✗ 2. घालमेल

✗ 3. घाला

✓ 4. घासाघीस

Question Type : **MCQ**
Question ID : **630680291206**
Option 1 ID : **6306801132732**
Option 2 ID : **6306801132734**
Option 3 ID : **6306801132731**
Option 4 ID : **6306801132733**
Status : **Answered**
Chosen Option : **4**
Marks : **2**

Q.17 'जगात बुवा अन् मनात कावा' या म्हणीचा अर्थ काय आहे?

Ans
✗ 1. मुजोरपणा दाखवणे
✗ 2. घरात शूर, बाहेर नेभळट
✓ 3. जगासमोर सज्जन, मनात कपट
✗ 4. एकापेक्षा दुसरा वरचढ

Question Type : **MCQ**
Question ID : **630680291201**
Option 1 ID : **6306801132714**
Option 2 ID : **6306801132713**
Option 3 ID : **6306801132712**
Option 4 ID : **6306801132711**
Status : **Answered**
Chosen Option : **3**
Marks : **2**

Q.18 'सोस' या शब्दाचा नेमका उपयोग कोणत्या वाक्यात झाला आहे?

Ans
✓ 1. माझ्या सासऱ्यांना बागेत फिरण्याचा सोस आहे.
✗ 2. सरकारची नोकरी म्हणजे एक प्रकारचा सोसच.
✗ 3. आमच्या सूनबाईंना काम न करण्याचा खूप सोस आहे.
✗ 4. नजीबखानाने केलेली सोस पेशव्यांना महागात पडली.

Question Type : **MCQ**
Question ID : **630680291205**
Option 1 ID : **6306801132728**
Option 2 ID : **6306801132729**
Option 3 ID : **6306801132727**
Option 4 ID : **6306801132730**
Status : **Answered**
Chosen Option : **4**
Marks : **0**

Q.19 पुढीलपैकी योग्य वाक्यरचना असलेला पर्याय शोधा.

Ans

✔ 1. सर्वच प्रकारच्या झाडांची पानं प्रदूषक द्रव्यं हवेत बाजूला सारतात.

✘ 2. कुशल झाडं बनतात द्रव्य निवारक.

✘ 3. असतो मेणकर झाडांच्या पृष्ठभाग पानांचा.

✘ 4. हिरवाई झाली आहे शहरात गडप.

Question Type : **MCQ**
Question ID : **630680291186**
Option 1 ID : **6306801132651**
Option 2 ID : **6306801132653**
Option 3 ID : **6306801132654**
Option 4 ID : **6306801132652**
Status : **Answered**
Chosen Option : **1**
Marks : **2**

Q.20 प्रेम उत्पन्न होणे, आवडणे ही भावना कोणत्या वाक्प्रचारातून व्यक्त होते?

Ans

✔ 1. लोभ जडणे

✘ 2. लोप पावणे

✘ 3. लक्ष वेधून घेणे

✘ 4. वनवास भोगणे

Question Type : **MCQ**
Question ID : **630680291202**
Option 1 ID : **6306801132716**
Option 2 ID : **6306801132715**
Option 3 ID : **6306801132717**
Option 4 ID : **6306801132718**
Status : **Answered**
Chosen Option : **3**
Marks : **0**

Q.21 मराठीत प्रयोगाचे मुख्य प्रकार किती मानले गेले आहेत?

Ans
✗ 1. पाच
✗ 2. चार
✗ 3. सहा
✓ 4. तीन

Question Type : **MCQ**
Question ID : **630680291191**
Option 1 ID : **6306801132673**
Option 2 ID : **6306801132672**
Option 3 ID : **6306801132674**
Option 4 ID : **6306801132671**
Status : **Answered**
Chosen Option : **3**
Marks : **0**

Q.22 'पुरातन' शब्दाचा विरुद्धार्थी शब्द शोधा.

Ans
✓ 1. नूतन
✗ 2. जुना
✗ 3. ऐतिहासिक
✗ 4. प्राचीन

Question Type : **MCQ**
Question ID : **630680291196**
Option 1 ID : **6306801132691**
Option 2 ID : **6306801132692**
Option 3 ID : **6306801132694**
Option 4 ID : **6306801132693**
Status : **Answered**
Chosen Option : **1**
Marks : **2**

Q.23 'अनुबंध' या शब्दाचा वाक्यात योग्य उपयोग असलेला पर्याय निवडा.

Ans
✔ 1. प्रेमाच्या अनुबंधाने माणसे जोडावीत
✘ 2. चित्रकाराच्या कुंचल्याचा अनुबंध नसतो
✘ 3. अनुबंध नसल्याने ते एकमेकांच्या प्रेमात कायम राहिले
✘ 4. दुर्जन माणसाविषयी मनात अनुबंध असावा

Question Type : **MCQ**
Question ID : **630680291203**
Option 1 ID : **6306801132719**
Option 2 ID : **6306801132720**
Option 3 ID : **6306801132721**
Option 4 ID : **6306801132722**
Status : **Answered**
Chosen Option : **1**
Marks : **2**

Q.24 'गारंबीचा बापू' या कादंबरीचे लेखक कोण आहेत?

Ans
✘ 1. भालचंद्र नेमाडे
✘ 2. श्री. म. माटे
✔ 3. श्री. ना. पेंडसे
✘ 4. आनंद यादव

Question Type : **MCQ**
Question ID : **630680291208**
Option 1 ID : **6306801132742**
Option 2 ID : **6306801132739**
Option 3 ID : **6306801132740**
Option 4 ID : **6306801132741**
Status : **Answered**
Chosen Option : **1**
Marks : **0**

Q.25 प्रमाणलेखनाच्या दृष्टीने योग्य असलेला पर्याय पुढील पर्यायांतून निवडा.

Ans

✔ 1. याची खबरदारी पालकांनी घ्यायला हवी.

✘ 2. एखादा व्यक्ति आई किंवा वडिल झाली कि ती पालक होते.

✘ 3. आपण दुखःद आणी अप्रीय गोष्ट विसर्तो.

✘ 4. कूटूंबाच जिवनमान ठरत असंत.

Question Type : **MCQ**
Question ID : **630680291188**
Option 1 ID : **6306801132660**
Option 2 ID : **6306801132659**
Option 3 ID : **6306801132661**
Option 4 ID : **6306801132662**
Status : **Answered**
Chosen Option : **2**
Marks : **0**

Section : **English Language**

Q.1 Select the most appropriate question tag to fill in the blank.
Elvis shouldn't be so busy, _____?

Ans

✘ 1. must he

✘ 2. shall he

✘ 3. shan't he

✔ 4. should he

Question Type : **MCQ**
Question ID : **630680278251**
Option 1 ID : **6306801081364**
Option 2 ID : **6306801081362**
Option 3 ID : **6306801081363**
Option 4 ID : **6306801081361**
Status : **Answered**
Chosen Option : **2**
Marks : **0**

Q.2 **Parts of the given sentence have been underlined. One of them contains an error. The underlined parts are given as options with some changes. Select the option that correctly rectifies the error.**
The class teacher have to be holding a debate competition on 7 June 2023 to screen participants for the inter-state level competition.

Ans
✗ 1. to have screened the participants
✗ 2. can be holding a debate competition
✗ 3. to be screening the participants
✓ 4. is holding a debate competition

Question Type : **MCQ**
Question ID : **630680280637**
Option 1 ID : **6306801090785**
Option 2 ID : **6306801090784**
Option 3 ID : **6306801090786**
Option 4 ID : **6306801090783**
Status : **Answered**
Chosen Option : **3**
Marks : **0**

Q.3 **Select the most appropriate option to fill in the blank.**

There are _____ people in the park today.

Ans
✗ 1. much
✓ 2. many
✗ 3. more
✗ 4. most

Question Type : **MCQ**
Question ID : **630680274552**
Option 1 ID : **6306801066721**
Option 2 ID : **6306801066720**
Option 3 ID : **6306801066719**
Option 4 ID : **6306801066722**
Status : **Answered**
Chosen Option : **2**
Marks : **2**

Q.4 **Select the most appropriate meaning of the given idiom.**
To bite off more than you can chew

Ans
✓ 1. Trying to do something too difficult
✗ 2. Thinking before doing
✗ 3. Easy options
✗ 4. Unpleasant actions

Question Type : **MCQ**
Question ID : **630680280749**
Option 1 ID : **6306801091233**
Option 2 ID : **6306801091234**
Option 3 ID : **6306801091231**
Option 4 ID : **6306801091232**
Status : **Answered**
Chosen Option : **2**
Marks : **0**

Q.5 Select the most appropriate option to fill in the blank.

Individuals with APD, do not recognise subtle differences _____ sounds and words.

Ans
✗ 1. in
✓ 2. between
✗ 3. among
✗ 4. into

Question Type : **MCQ**
Question ID : **630680274368**
Option 1 ID : **6306801065984**
Option 2 ID : **6306801065986**
Option 3 ID : **6306801065983**
Option 4 ID : **6306801065985**
Status : **Answered**
Chosen Option : **2**
Marks : **2**

Q.6 Select the most appropriate option to fill in the blank.
Mr. Bhimsen is _____ MP from the state of Sikkim.

Ans
✗ 1. No article
✗ 2. the
✓ 3. an
✗ 4. a

Question Type : **MCQ**
Question ID : **630680281078**
Option 1 ID : **6306801092550**
Option 2 ID : **6306801092549**
Option 3 ID : **6306801092548**
Option 4 ID : **6306801092547**
Status : **Answered**
Chosen Option : **2**
Marks : **0**

Q.7 Select the most appropriate meaning of the given proverb.

Better safe than sorry.

Ans
✗ 1. It is said when you think it is foolish not to take risks even when it seems boring or difficult to be careful.
✗ 2. It is said when you think it is best to take risks even when it seems boring or difficult to be careful.
✗ 3. It is said when you think it is best not to take risks even when it seems boring or difficult to be careless.
✓ 4. It is said when you think it is best not to take risks even when it seems boring or difficult to be careful.

Question Type : **MCQ**
Question ID : **630680274513**
Option 1 ID : **6306801066564**
Option 2 ID : **6306801066563**
Option 3 ID : **6306801066565**
Option 4 ID : **6306801066566**
Status : **Answered**
Chosen Option : **3**
Marks : **0**

Q.8 Select the most appropriate option to fill in the blank.

As the sun _____ over the horizon, the birds chirp their final songs of the day and the crickets begin their nightly symphony.

Ans
- ✗ 1. settling
- ✗ 2. has set
- ✗ 3. being settled
- ✓ 4. sets

Question Type : **MCQ**
Question ID : **630680274529**
Option 1 ID : **6306801066627**
Option 2 ID : **6306801066630**
Option 3 ID : **6306801066628**
Option 4 ID : **6306801066629**
Status : **Answered**
Chosen Option : **3**
Marks : **0**

Q.9 Select the most appropriate option to fill in the blank.
My sister's organisation has ____ increased its high charges and changed policies.

Ans
- ✓ 1. rapaciously
- ✗ 2. priggishly
- ✗ 3. cogently
- ✗ 4. gluttonously

Question Type : **MCQ**
Question ID : **630680280685**
Option 1 ID : **6306801090975**
Option 2 ID : **6306801090977**
Option 3 ID : **6306801090976**
Option 4 ID : **6306801090978**
Status : **Answered**
Chosen Option : **3**
Marks : **0**

Q.10 Select the most appropriate ANTONYM of the given word.
Overbearing

Ans
- ✗ 1. Candid
- ✗ 2. Selfish
- ✓ 3. Humble
- ✗ 4. Greedy

Question Type : **MCQ**
Question ID : **630680252919**
Option 1 ID : **630680981658**
Option 2 ID : **630680981657**
Option 3 ID : **630680981656**
Option 4 ID : **630680981655**
Status : **Answered**
Chosen Option : **2**
Marks : **0**

Q.11 Select the most appropriate ANTONYM of the given word.

Illicit

Ans
- ✗ 1. Practical
- ✗ 2. Wicked
- ✓ 3. Ethical
- ✗ 4. Prolific

Question Type : **MCQ**
Question ID : **630680252542**
Option 1 ID : **630680980150**
Option 2 ID : **630680980147**
Option 3 ID : **630680980148**
Option 4 ID : **630680980149**
Status : **Answered**
Chosen Option : **1**
Marks : **0**

Q.12 Select the option that expresses the given sentence in passive voice.

Someone explained the protocol to the visiting delegates.

Ans
- ✗ 1. Someone was to be explained about the protocol by the visiting delegates.
- ✗ 2. Someone was explained the protocol by the visiting delegates.
- ✓ 3. The protocol was explained to the visiting delegates by someone.
- ✗ 4. It was the protocol which was explained to the visiting delegates.

Question Type : **MCQ**
Question ID : **630680274438**
Option 1 ID : **6306801066263**
Option 2 ID : **6306801066266**
Option 3 ID : **6306801066264**
Option 4 ID : **6306801066265**
Status : **Answered**
Chosen Option : **2**
Marks : **0**

Q.13 Select the correctly spelt word to fill in the blank.

It is illegal to _____ private property.

Ans
- ✗ 1. tresspass
- ✗ 2. tresspas
- ✓ 3. trespass
- ✗ 4. trespas

Question Type : **MCQ**
Question ID : **630680274415**
Option 1 ID : **6306801066172**
Option 2 ID : **6306801066174**
Option 3 ID : **6306801066171**
Option 4 ID : **6306801066173**
Status : **Answered**
Chosen Option : **1**
Marks : **0**

Q.14 Select the most appropriate synonym of the given word.

Enormous

Ans
- ✗ 1. Aesthetic
- ✗ 2. Prophetic
- ✓ 3. Gigantic
- ✗ 4. Specific

Question Type : **MCQ**
Question ID : **630680252322**
Option 1 ID : **630680979270**
Option 2 ID : **630680979267**
Option 3 ID : **630680979268**
Option 4 ID : **630680979269**
Status : **Answered**
Chosen Option : **1**
Marks : **0**

Q.15 The following sentence has been divided into three segments. One of them may contain an error. Select the option that has the segment with the error. If you don't find any error, select 'No error' as your answer.

The sailors finally set / out over their homes / with a renewed vigour.

Ans
- ✓ 1. out over their homes
- ✗ 2. with a renewed vigour
- ✗ 3. No error
- ✗ 4. The sailors finally set

Question Type : **MCQ**
Question ID : **630680252519**
Option 1 ID : **630680980056**
Option 2 ID : **630680980057**
Option 3 ID : **630680980058**
Option 4 ID : **630680980055**
Status : **Answered**
Chosen Option : **1**
Marks : **2**

Q.16 The following sentence has been split into four segments. Identify the segment that contains a grammatical error.

The domestic help / should be paid a salary / for cleaning, washing / and to mop.

Ans
✔ 1. and to mop
✘ 2. for cleaning, washing
✘ 3. should be paid a salary
✘ 4. The domestic help

Question Type : **MCQ**
Question ID : **630680274407**
Option 1 ID : **6306801066142**
Option 2 ID : **6306801066141**
Option 3 ID : **6306801066140**
Option 4 ID : **6306801066139**
Status : **Answered**
Chosen Option : **1**
Marks : **2**

Q.17 Select the most appropriate option to fill in the blank.

My _____ house is situated near the river.

Ans
✘ 1. grandparent"s
✔ 2. grandparents'
✘ 3. grandparents's
✘ 4. grandparent-s

Question Type : **MCQ**
Question ID : **630680252291**
Option 1 ID : **630680979146**
Option 2 ID : **630680979143**
Option 3 ID : **630680979144**
Option 4 ID : **630680979145**
Status : **Answered**
Chosen Option : **2**
Marks : **2**

Q.18 Select the most appropriate question tag to fill in the blank.
The audience has given its opinion, _____

Ans
✔ 1. hasn't it
✘ 2. aren't they?
✘ 3. isn't it?
✘ 4. didn't they?

Question Type : **MCQ**
Question ID : **630680280636**
Option 1 ID : **6306801090781**
Option 2 ID : **6306801090780**
Option 3 ID : **6306801090779**
Option 4 ID : **6306801090782**
Status : **Answered**
Chosen Option : **2**
Marks : **0**

Q.19 Select the option that expresses the given sentence in passive voice.

The skilled engineers constructed the building.

Ans
✗ 1. The building was constructed by the engineers.
✓ 2. The building was constructed by the skilled engineers.
✗ 3. The skilled engineers were constructing the building.
✗ 4. The building was being constructed by the skilled engineers.

Question Type : **MCQ**
Question ID : **630680274530**
Option 1 ID : **6306801066633**
Option 2 ID : **6306801066632**
Option 3 ID : **6306801066634**
Option 4 ID : **6306801066631**
Status : **Answered**
Chosen Option : **1**
Marks : **0**

Q.20 Select the most appropriate option to fill in the blank.
My brother, Shiva _____ in Canada for the last five years.

Ans
✗ 1. was living
✗ 2. is living
✗ 3. was lived
✓ 4. has been living

Question Type : **MCQ**
Question ID : **630680281076**
Option 1 ID : **6306801092540**
Option 2 ID : **6306801092539**
Option 3 ID : **6306801092542**
Option 4 ID : **6306801092541**
Status : **Answered**
Chosen Option : **4**
Marks : **2**

Q.21 Select the INCORRECTLY spelt word in the following sentence.

The artist used a pallete of bright colours to create her masterpiece.

Ans
✗ 1. bright
✓ 2. pallete
✗ 3. masterpiece
✗ 4. artist

Question Type : **MCQ**
Question ID : **630680274544**
Option 1 ID : **6306801066689**
Option 2 ID : **6306801066688**
Option 3 ID : **6306801066690**
Option 4 ID : **6306801066687**
Status : **Answered**
Chosen Option : **2**
Marks : **2**

Q.22 Select the most appropriate option that can substitute the underlined segment in the given sentence.

The company <u>has consistently being</u> outperforming its competitors in the market for the past five quarters.

Ans
- ✗ 1. was consistently
- ✓ 2. has consistently been
- ✗ 3. had consistently
- ✗ 4. is consistently being

Question Type : **MCQ**
Question ID : **630680274526**
Option 1 ID : **6306801066617**
Option 2 ID : **6306801066616**
Option 3 ID : **6306801066618**
Option 4 ID : **6306801066615**
Status : **Answered**
Chosen Option : **1**
Marks : **0**

Q.23 Select the most appropriate meaning of the given proverb.

Blood is thicker than water.

Ans
- ✓ 1. Familial relationships are stronger than any other relationships
- ✗ 2. The density of blood is not equal to the density of water
- ✗ 3. It is very difficult to erase blood stains from clothes with water
- ✗ 4. Water is more easily available in the hospitals than blood

Question Type : **MCQ**
Question ID : **630680252533**
Option 1 ID : **630680980113**
Option 2 ID : **630680980111**
Option 3 ID : **630680980112**
Option 4 ID : **630680980114**
Status : **Answered**
Chosen Option : **2**
Marks : **0**

Q.24 Select the most appropriate option to fill in the blank.

Moreover _____ we are currently running out of fuel at the moment.

Ans
- ✓ 1. , (Comma)
- ✗ 2. ? (Question mark)
- ✗ 3. ! (Exclamation mark)
- ✗ 4. . (Full stop)

Question Type : **MCQ**
Question ID : **630680252513**
Option 1 ID : **630680980032**
Option 2 ID : **630680980033**
Option 3 ID : **630680980034**
Option 4 ID : **630680980031**
Status : **Answered**
Chosen Option : **1**
Marks : **2**

Q.25 Select the most appropriate article to fill in the blank.

Did you receive ____ email from the office today?

Ans
- ✗ 1. the
- ✓ 2. an
- ✗ 3. a
- ✗ 4. No article required

Question Type : **MCQ**
Question ID : **630680274488**
Option 1 ID : **6306801066465**
Option 2 ID : **6306801066464**
Option 3 ID : **6306801066463**
Option 4 ID : **6306801066466**
Status : **Answered**
Chosen Option : **2**
Marks : **2**

Section : **General Knowledge**

Q.1 खालीलपैकी कोणत्या मंत्रालयाद्वारे 'स्वच्छ सुजल शक्ती सन्मान 2023' आयोजित केले गेले होते?

Ans
- ✗ 1. संरक्षण मंत्रालय
- ✗ 2. अर्थ मंत्रालय
- ✓ 3. जलशक्ती मंत्रालय
- ✗ 4. कृषी मंत्रालय

Question Type : **MCQ**
Question ID : **630680269906**
Option 1 ID : **6306801048878**
Option 2 ID : **6306801048877**
Option 3 ID : **6306801048875**
Option 4 ID : **6306801048876**
Status : **Answered**
Chosen Option : **3**
Marks : **2**

Q.2 खालीलपैकी कोण संविधान सभेत समाविष्ट असलेली एकमेव दलित महिला होती?

Ans
- ✗ 1. ऊदा देवी
- ✗ 2. हेलन लेपचा
- ✓ 3. दाक्षायणी वेलायुधन
- ✗ 4. ॲनी मस्करीन

Question Type : **MCQ**
Question ID : **630680270086**
Option 1 ID : **6306801049598**
Option 2 ID : **6306801049597**
Option 3 ID : **6306801049596**
Option 4 ID : **6306801049595**
Status : **Answered**
Chosen Option : **2**
Marks : **0**

Q.3 फेब्रुवारी 2023 मध्ये, भारताच्या कोणत्या राज्यामध्ये जगातील सर्वात मोठ्या अनोख्या दिव्यांग उद्यानाची पायाभरणी केली गेली?

Ans
✗ 1. मध्यप्रदेश
✗ 2. उत्तर प्रदेश
✓ 3. महाराष्ट्र
✗ 4. हरियाणा

Question Type : **MCQ**
Question ID : **630680275631**
Option 1 ID : **6306801071036**
Option 2 ID : **6306801071035**
Option 3 ID : **6306801071037**
Option 4 ID : **6306801071038**
Status : **Answered**
Chosen Option : **1**
Marks : **0**

Q.4 हिमालयातील कोणता प्रदेश तीस्ता आणि दिहांग नद्यांच्या दरम्यान आहे?

Ans
✗ 1. पंजाब हिमालय
✓ 2. आसाम हिमालय
✗ 3. नेपाळ हिमालय
✗ 4. कुमाऊं हिमालय

Question Type : **MCQ**
Question ID : **630680270520**
Option 1 ID : **6306801051267**
Option 2 ID : **6306801051266**
Option 3 ID : **6306801051268**
Option 4 ID : **6306801051269**
Status : **Answered**
Chosen Option : **2**
Marks : **2**

Q.5 महालवारी ही जमीन महसूल पद्धतींपैकी एक पद्धती, _____ याने तयार केली होती.

Ans
✗ 1. लॉर्ड कर्झन
✓ 2. हॉल्ट मॅकेन्झी
✗ 3. लॉर्ड कॉर्नवॉलिस
✗ 4. वॉरन हेस्टिंग्ज

Question Type : **MCQ**
Question ID : **630680275273**
Option 1 ID : **6306801069606**
Option 2 ID : **6306801069603**
Option 3 ID : **6306801069604**
Option 4 ID : **6306801069605**
Status : **Answered**
Chosen Option : **3**
Marks : **0**

Q.6 Which of the following unicellular organisms is considered to be the largest?

Ans
- ✗ 1. Amoeba
- ✗ 2. Euglena
- ✓ 3. Acetabularia
- ✗ 4. Paramecium

Question Type : **MCQ**
Question ID : **630680270158**
Option 1 ID : **6306801049885**
Option 2 ID : **6306801049884**
Option 3 ID : **6306801049886**
Option 4 ID : **6306801049883**
Status : **Answered**
Chosen Option : **1**
Marks : **0**

Q.7 खालीलपैकी कोणता प्राधिलेख आहे, ज्यात "एखाद्या व्यक्तीला सार्वजनिक कार्यालयात काम करण्यापासून प्रतिबंधित करण्यासाठी जारी केले जाते ज्याचा त्याला किंवा तिला अधिकार नाही", असे नमूद आहे?

Ans
- ✓ 1. क्वाधिकार
- ✗ 2. परमादेश
- ✗ 3. उत्प्रेषण लेख
- ✗ 4. देहोपस्थिती

Question Type : **MCQ**
Question ID : **630680270107**
Option 1 ID : **6306801049679**
Option 2 ID : **6306801049681**
Option 3 ID : **6306801049682**
Option 4 ID : **6306801049680**
Status : **Answered**
Chosen Option : **4**
Marks : **0**

Q.8 बेटन कप हॉकी स्पर्धा-2022 चे यजमानपद खालीलपैकी कोणत्या राज्याने भूषविले होते?

Ans
- ✗ 1. ओडिशा
- ✓ 2. पश्चिम बंगाल
- ✗ 3. पंजाब
- ✗ 4. हरियाणा

Question Type : **MCQ**
Question ID : **630680270049**
Option 1 ID : **6306801049450**
Option 2 ID : **6306801049447**
Option 3 ID : **6306801049448**
Option 4 ID : **6306801049449**
Status : **Answered**
Chosen Option : **2**
Marks : **2**

Q.9 खालीलपैकी कोण ही मार्च 2023 मध्ये वन्यजीव संरक्षण पुरस्कार प्राप्त करणारी जम्मू-काश्मीरमधील पहिली महिला ठरली?

Ans
✔ 1. आलिया मीर
✘ 2. मेहविश जरगर
✘ 3. गझल्ला अमीन
✘ 4. नुसरत जहान आरा

Question Type : **MCQ**
Question ID : **630680275583**
Option 1 ID : **6306801070844**
Option 2 ID : **6306801070846**
Option 3 ID : **6306801070843**
Option 4 ID : **6306801070845**
Status : **Answered**
Chosen Option : **1**
Marks : **2**

Q.10 2023 पर्यंतच्या माहितीनुसार, खालीलपैकी कोणत्या राज्यात हिंदू लोकसंख्या अल्पसंख्य आहे?

Ans
✔ 1. मिझोराम
✘ 2. तामिळनाडू
✘ 3. महाराष्ट्र
✘ 4. उत्तराखंड

Question Type : **MCQ**
Question ID : **630680270572**
Option 1 ID : **6306801051476**
Option 2 ID : **6306801051475**
Option 3 ID : **6306801051477**
Option 4 ID : **6306801051474**
Status : **Answered**
Chosen Option : **1**
Marks : **2**

Q.11 माहितीचा अधिकार अधिनियम, 2005 नुसार, केंद्रीय माहिती आयोगात कमाल किती केंद्रीय माहिती आयुक्तांची नेमणूक केली जाऊ शकते?

Ans
✘ 1. बारा
✘ 2. पाच
✔ 3. दहा
✘ 4. आठ

Question Type : **MCQ**
Question ID : **630680275363**
Option 1 ID : **6306801069966**
Option 2 ID : **6306801069963**
Option 3 ID : **6306801069965**
Option 4 ID : **6306801069964**
Status : **Answered**
Chosen Option : **4**
Marks : **0**

Q.12 Which vitamin is characterised by a cobalt cyanide linkage?

Ans
✗ 1. Vitamin A
✓ 2. Vitamin B12
✗ 3. Vitamin D
✗ 4. Vitamin C

Question Type : **MCQ**
Question ID : **630680276556**
Option 1 ID : **6306801074722**
Option 2 ID : **6306801074721**
Option 3 ID : **6306801074720**
Option 4 ID : **6306801074719**
Status : **Answered**
Chosen Option : **2**
Marks : **2**

Q.13 खाली दिलेल्या भारतीय स्वातंत्र्यसैनिकांपैकी कोण हे इंदुप्रकाश या अँग्लो-मराठी वृत्तपत्राचे संपादक होते?

Ans
✗ 1. वामन आबाजी मोडक
✗ 2. आर.जी. भांडारकर
✓ 3. महादेव गोविंद रानडे
✗ 4. ज्योतिबा फुले

Question Type : **MCQ**
Question ID : **630680278312**
Option 1 ID : **6306801081607**
Option 2 ID : **6306801081605**
Option 3 ID : **6306801081606**
Option 4 ID : **6306801081608**
Status : **Answered**
Chosen Option : **3**
Marks : **2**

Q.14 खालीलपैकी कोण 'भारत सेवक समाजाचे' संस्थापक सदस्य नव्हते?

Ans
✗ 1. अनंत विनायक पटवर्धन
✗ 2. नटेश आप्पाजी द्रविड
✗ 3. गोपाळ कृष्ण गोखले
✓ 4. ज्योतिबा फुले

Question Type : **MCQ**
Question ID : **630680270080**
Option 1 ID : **6306801049573**
Option 2 ID : **6306801049572**
Option 3 ID : **6306801049571**
Option 4 ID : **6306801049574**
Status : **Answered**
Chosen Option : **2**
Marks : **0**

Q.15 मूलभूत कर्तव्यांच्या कार्यान्वयनासाठी वर्मा समितीने खालीलपैकी कोणता अधिनियम निश्चित केला नाही?

Ans
- ✗ 1. राष्ट्र प्रतिष्ठा अपमान प्रतिबंध अधिनियम, 1971
- ✓ 2. भारत सरकार अधिनियम, 1935
- ✗ 3. वन संरक्षण अधिनियम, 1980
- ✗ 4. लोकप्रतिनिधित्व अधिनियम, 1951

Question Type : **MCQ**
Question ID : **630680275851**
Option 1 ID : **6306801071917**
Option 2 ID : **6306801071918**
Option 3 ID : **6306801071916**
Option 4 ID : **6306801071915**
Status : **Answered**
Chosen Option : **4**
Marks : **0**

Q.16 कोणते सरन्यायाधीश म्हणाले की, "मूलभूत कर्तव्ये ही पांडित्यदर्शक किंवा तांत्रिक हेतूसाठी नसून सामाजिक परिवर्तनाची गुरुकिल्ली आहेत"?

Ans
- ✓ 1. एन.व्ही. रमणा
- ✗ 2. रंजन गोगोई
- ✗ 3. एच. एल. दत्तू
- ✗ 4. टी.एस. ठाकूर

Question Type : **MCQ**
Question ID : **630680270100**
Option 1 ID : **6306801049651**
Option 2 ID : **6306801049652**
Option 3 ID : **6306801049654**
Option 4 ID : **6306801049653**
Status : **Answered**
Chosen Option : **2**
Marks : **0**

Q.17 राज्याचे मुख्य माहिती आयुक्त किंवा राज्य माहिती आयुक्त यांना _____ च्या चौकशीनंतर, केवळ राज्यपालांच्या आदेशानेच त्यांच्या पदावरून काढून टाकले जाईल.

Ans
- ✗ 1. केंद्रीय दक्षता आयोग
- ✗ 2. राज्य उच्च न्यायालय
- ✗ 3. न्यायाधीशांचा गट
- ✓ 4. सर्वोच्च न्यायालय

Question Type : **MCQ**
Question ID : **630680275887**
Option 1 ID : **6306801072061**
Option 2 ID : **6306801072060**
Option 3 ID : **6306801072062**
Option 4 ID : **6306801072059**
Status : **Answered**
Chosen Option : **1**
Marks : **0**

Q.18 **ऑक्टोबर 2022 मध्ये, पंजाबच्या कोणत्या जिल्ह्यामध्ये आशियाच्या सर्वात मोठ्या संपीडित बायोगॅस (CBG) संयंत्राचे उद्घाटन पार पडले?**

Ans
✔ 1. संगरूर
✘ 2. मानसा
✘ 3. होशियारपूर
✘ 4. जालंधर

Question Type : **MCQ**
Question ID : **630680275601**
Option 1 ID : **6306801070917**
Option 2 ID : **6306801070918**
Option 3 ID : **6306801070916**
Option 4 ID : **6306801070915**
Status : **Answered**
Chosen Option : **4**
Marks : **0**

Q.19 **व्यावसायिक आणि उद्योगविषयक दृष्टीकोनातून सर्वोत्तम सोशल नेटवर्किंग साईट कोणती आहे?**

Ans
✔ 1. लिंक्डइन (LinkedIn)
✘ 2. व्हॉट्सॲप (WhatsApp)
✘ 3. इंस्टाग्राम (Instagram)
✘ 4. फेसबुक (Facebook)

Question Type : **MCQ**
Question ID : **630680275734**
Option 1 ID : **6306801071447**
Option 2 ID : **6306801071450**
Option 3 ID : **6306801071449**
Option 4 ID : **6306801071448**
Status : **Answered**
Chosen Option : **1**
Marks : **2**

Q.20 **In the human body, which mineral is essential for the transmission of nerve impulses in the nerve fibres?**

Ans
✘ 1. Copper
✘ 2. Fluorine
✘ 3. Alumina
✔ 4. Sodium

Question Type : **MCQ**
Question ID : **630680276555**
Option 1 ID : **6306801074716**
Option 2 ID : **6306801074718**
Option 3 ID : **6306801074717**
Option 4 ID : **6306801074715**
Status : **Answered**
Chosen Option : **2**
Marks : **0**

Q.21 खालीलपैकी कोणी महाराष्ट्रात श्रीमती नाथीबाई दामोदर ठाकरसी महिला विद्यापीठ सुरू केले?

Ans
✔ 1. धोंडो केशव कर्वे
✘ 2. बाबा आमटे
✘ 3. दत्तोपंत ठेंगडी
✘ 4. विनोबा भावे

Question Type : **MCQ**
Question ID : **630680275214**
Option 1 ID : **6306801069368**
Option 2 ID : **6306801069370**
Option 3 ID : **6306801069369**
Option 4 ID : **6306801069367**
Status : **Answered**
Chosen Option : **1**
Marks : **2**

Q.22 गंगा-ब्रह्मपुत्रा त्रिभुज प्रदेशामध्ये आढळणारे कोणते झाड टिकाऊ कडक लाकूड पुरवते?

Ans
✘ 1. देवदाराचे झाड
✘ 2. वडाचे झाड
✘ 3. सागवानाचे झाड
✔ 4. सुंदरीचे झाड

Question Type : **MCQ**
Question ID : **630680270537**
Option 1 ID : **6306801051334**
Option 2 ID : **6306801051337**
Option 3 ID : **6306801051335**
Option 4 ID : **6306801051336**
Status : **Answered**
Chosen Option : **3**
Marks : **0**

Q.23 खालीलपैकी कोणते/ती विधान/ने ही PMGKAY बाबत अचूक आहे/आहेत?
I)ही योजना 1 जानेवारी 2023 पासून लागू होईल.
II)80 कोटींहून अधिक गरीब आणि अतिगरीब लोकांना याचा लाभ मिळेल.
III)या योजनेचे उद्दिष्ट हे अंत्योदय अन्न योजना (AAY) आणि प्रायमरी हाऊसहोल्ड (PHH) च्या लाभार्थींना मोफत अन्नधान्य पुरविण्याचे आहे.

Ans
✘ 1. केवळ I आणि II
✔ 2. I, II आणि III
✘ 3. केवळ I
✘ 4. केवळ II

Question Type : **MCQ**
Question ID : **630680275649**
Option 1 ID : **6306801071109**
Option 2 ID : **6306801071110**
Option 3 ID : **6306801071107**
Option 4 ID : **6306801071108**
Status : **Answered**
Chosen Option : **2**
Marks : **2**

Q.24 **1948 मध्ये खालीलपैकी कोणी पुणे येथे 'साधना' नावाचे साप्ताहिक सुरू केले?**

Ans
✔ 1. साने गुरुजी
✘ 2. अनुताई वाघ
✘ 3. गाडगे महाराज
✘ 4. बाबा आढाव

Question Type : **MCQ**
Question ID : **630680275330**
Option 1 ID : **6306801069831**
Option 2 ID : **6306801069833**
Option 3 ID : **6306801069834**
Option 4 ID : **6306801069832**
Status : **Answered**
Chosen Option : **1**
Marks : **2**

Q.25 **Which of the following statements is/are correct about Balika Panchayat, which was started in June 2022?**
I)It was started in Gujarat.
II)It is a panchayat of girls between the age of 11 and 25 years.
III)This scheme aims to promote the social and political development of the girl child.

Ans
✘ 1. Only II
✘ 2. I and II
✔ 3. I and III
✘ 4. Only I

Question Type : **MCQ**
Question ID : **630680275630**
Option 1 ID : **6306801071032**
Option 2 ID : **6306801071033**
Option 3 ID : **6306801071034**
Option 4 ID : **6306801071031**
Status : **Answered**
Chosen Option : **3**
Marks : **2**

Section : **General Intelligence**

Q.1 दोन तोट्या अनुक्रमे 20 मिनिटांत आणि 24 मिनिटांत एक टाकी भरू शकतात, आणि एक निचरा करणारी तोटी ही प्रति मिनिट 3 गॅलन रिकामे करू शकते. तिन्ही तोट्या एकत्रितपणे उघडल्यास 15 मिनिटांत टाकी भरू शकते. तर टाकीची क्षमता किती आहे?

Ans
- ✗ 1. 60 गॅलन
- ✗ 2. 100 गॅलन
- ✗ 3. 180 गॅलन
- ✓ 4. 120 गॅलन

Question Type : **MCQ**
Question ID : **630680287470**
Option 1 ID : **6306801117787**
Option 2 ID : **6306801117788**
Option 3 ID : **6306801117790**
Option 4 ID : **6306801117789**
Status : **Answered**
Chosen Option : **4**
Marks : **2**

Q.2 दिलेली मालिका तर्कदृष्ट्या पूर्ण होण्यासाठी, प्रश्नचिन्हाच्या (?) जागी दिलेल्या पर्यायांपैकी कोणता पर्याय आला पाहिजे?
FH14 GI16 HJ19 IK23 ?

Ans
- ✗ 1. KJ27
- ✗ 2. KL28
- ✓ 3. JL28
- ✗ 4. JK27

Question Type : **MCQ**
Question ID : **630680277048**
Option 1 ID : **6306801076685**
Option 2 ID : **6306801076687**
Option 3 ID : **6306801076686**
Option 4 ID : **6306801076688**
Status : **Answered**
Chosen Option : **3**
Marks : **2**

Q.3 एक दुकानदाराने एक पुस्तक 14% तोट्याने विकले. जर विक्री किंमत ₹100 ने वाढवली असती, तर 6% नफा झाला असता. पुस्तकाची मूळ किंमत किती होती?

Ans
- ✗ 1. -₹450
- ✓ 2. ₹500
- ✗ 3. ₹970
- ✗ 4. ₹650

Question Type : **MCQ**
Question ID : **630680287140**
Option 1 ID : **6306801116470**
Option 2 ID : **6306801116469**
Option 3 ID : **6306801116468**
Option 4 ID : **6306801116467**
Status : **Answered**
Chosen Option : **4**
Marks : **0**

Q.4 दिलेली मालिका तर्कदृष्ट्या पूर्ण होण्यासाठी, प्रश्नचिन्हाच्या (?) जागी दिलेल्या पर्यायांपैकी कोणता पर्याय आला पाहिजे?
1 3 7 13 21 ?

Ans
✗ 1. 35
✗ 2. 37
✓ 3. 31
✗ 4. 33

Question Type : **MCQ**
Question ID : **630680277062**
Option 1 ID : **6306801076743**
Option 2 ID : **6306801076744**
Option 3 ID : **6306801076741**
Option 4 ID : **6306801076742**
Status : **Answered**
Chosen Option : **3**
Marks : **2**

Q.5 इंग्रजी वर्णमालाक्रमावर आधारित एका तर्कानुसार 'PKFW' हे 'QLGX' शी संबंधित आहे. त्याचप्रकारे, 'LXAM' हे 'MYBN' शी संबंधित आहे. त्याच तर्काचे अनुसरण केल्यास, 'VFIS' हे खालीलपैकी कशाशी संबंधित आहे?

Ans
✓ 1. WGJT
✗ 2. WJGT
✗ 3. WJTG
✗ 4. WTJG

Question Type : **MCQ**
Question ID : **630680271606**
Option 1 ID : **6306801055497**
Option 2 ID : **6306801055499**
Option 3 ID : **6306801055498**
Option 4 ID : **6306801055496**
Status : **Answered**
Chosen Option : **1**
Marks : **2**

Q.6 A bus travels two-fifth of the distance at a speed of 50 km/h and the remaining distance at a speed of 60 km/h. What is the average speed of the bus for the whole journey?

Ans

✗ 1. $54\frac{7}{9}$ km/h

✗ 2. $57\frac{2}{9}$ km/h

✓ 3. $55\frac{5}{9}$ km/h

✗ 4. $56\frac{8}{9}$ km/h

Question Type : **MCQ**
Question ID : **630680287418**
Option 1 ID : **6306801117582**
Option 2 ID : **6306801117579**
Option 3 ID : **6306801117581**
Option 4 ID : **6306801117580**
Status : **Answered**
Chosen Option : **1**
Marks : **0**

Q.7 What will be the amount after 1 year if ₹9,375 is invested at 8% compound interest per annum, compounded half-yearly?

Ans

✗ 1. ₹10,300

✓ 2. ₹10,140

✗ 3. ₹10,220

✗ 4. ₹10,430

Question Type : **MCQ**
Question ID : **630680287204**
Option 1 ID : **6306801116726**
Option 2 ID : **6306801116725**
Option 3 ID : **6306801116723**
Option 4 ID : **6306801116724**
Status : **Answered**
Chosen Option : **4**
Marks : **0**

Q.8 दिलेली मालिका तर्कदृष्ट्या पूर्ण करण्यासाठी ? च्या स्थानी काय आले पाहिजे?
PT217, IB214, ?, UR212, NZ213

Ans
✔ 1. BJ215
✘ 2. BK215
✘ 3. BK217
✘ 4. BJ217

Question Type : **MCQ**
Question ID : **630680272780**
Option 1 ID : **6306801059682**
Option 2 ID : **6306801059679**
Option 3 ID : **6306801059681**
Option 4 ID : **6306801059680**
Status : **Answered**
Chosen Option : **1**
Marks : **2**

Q.9 इंग्रजी वर्णक्रमावर आधारित दिलेल्या मालिकेत प्रश्नचिन्हाच्या (?) जागी काय यायला हवे?

F, C, Y, V, R, O, ?

Ans
✘ 1. P
✘ 2. G
✘ 3. H
✔ 4. K

Question Type : **MCQ**
Question ID : **630680272748**
Option 1 ID : **6306801059552**
Option 2 ID : **6306801059553**
Option 3 ID : **6306801059554**
Option 4 ID : **6306801059551**
Status : **Answered**
Chosen Option : **3**
Marks : **0**

Q.10 एक ठराविक रक्कम सरळव्याजाने 2 वर्षांत ₹1,250 आणि 5 वर्षांत ₹2,000 इतकी होते. वार्षिक व्याजदर शोधा. (दोन दशांश स्थानापर्यंत पूर्णांकित करून).

Ans
✘ 1. 27.27%
✘ 2. 11.11%
✔ 3. 33.33%
✘ 4. 16.67%

Question Type : **MCQ**
Question ID : **630680287191**
Option 1 ID : **6306801116673**
Option 2 ID : **6306801116671**
Option 3 ID : **6306801116674**
Option 4 ID : **6306801116672**
Status : **Answered**
Chosen Option : **3**
Marks : **2**

Q.11 जर + म्हणजे – आहे, – म्हणजे × आहे, × म्हणजे ÷ आहे, ÷ म्हणजे + आहे, तर (?) च्या स्थानी काय येईल?
66 × 3 – 11 + 12 =?

Ans
✗ 1. 242
✓ 2. 230
✗ 3. 228
✗ 4. 244

Question Type : **MCQ**
Question ID : **630680272798**
Option 1 ID : **6306801059751**
Option 2 ID : **6306801059754**
Option 3 ID : **6306801059753**
Option 4 ID : **6306801059752**
Status : **Answered**
Chosen Option : **2**
Marks : **2**

Q.12 Rs.118 ही रक्कम 50 मुला-मुलींमध्ये अशा प्रकारे विभागली, की प्रत्येक मुलाला Rs. 2.60 मिळाले आणि प्रत्येक मुलीला Rs. 1.80 मिळाले. मुलींची संख्या शोधा.

Ans
✗ 1. 10
✓ 2. 15
✗ 3. 5
✗ 4. 35

Question Type : **MCQ**
Question ID : **630680281238**
Option 1 ID : **6306801093189**
Option 2 ID : **6306801093188**
Option 3 ID : **6306801093190**
Option 4 ID : **6306801093187**
Status : **Answered**
Chosen Option : **1**
Marks : **0**

Q.13 एका दुकानदाराने छापील किंमत ₹28,000 असलेल्या एका वस्तूवर सलग 10% आणि 15% सवलत देऊ केली. वस्तूची विक्री किंमत शोधा.

Ans
✗ 1. ₹21,402
✓ 2. ₹21,420
✗ 3. ₹21,240
✗ 4. ₹22,140

Question Type : **MCQ**
Question ID : **630680287174**
Option 1 ID : **6306801116606**
Option 2 ID : **6306801116603**
Option 3 ID : **6306801116604**
Option 4 ID : **6306801116605**
Status : **Answered**
Chosen Option : **3**
Marks : **0**

Q.14 सरळरूप द्या: 15 – [16 – {12 + 21 ÷ (9 – 2)}].

Ans
- ✗ 1. 16
- ✗ 2. 18
- ✗ 3. 12
- ✓ 4. 14

Question Type : **MCQ**
Question ID : **630680277247**
Option 1 ID : **6306801077439**
Option 2 ID : **6306801077440**
Option 3 ID : **6306801077437**
Option 4 ID : **6306801077438**
Status : **Answered**
Chosen Option : **3**
Marks : **0**

Q.15 खालील अक्षरांच्या मालिकेचा संदर्भ घ्या आणि प्रश्नाचे उत्तर द्या. केवळ डावीकडून उजवीकडे मोजणीचा विचार करा.
(डावे) M E L I B O H F Z A G E N P J D K C U T (उजवे)
येथे अशी किती व्यंजने आहेत, ज्यांपैकी प्रत्येकाच्या ताबडतोब आधी एक स्वर आणि तसेच ताबडतोब नंतर देखील एक स्वर येतो?

Ans
- ✗ 1. दोन
- ✓ 2. तीन
- ✗ 3. एक
- ✗ 4. चार

Question Type : **MCQ**
Question ID : **630680272674**
Option 1 ID : **6306801059255**
Option 2 ID : **6306801059258**
Option 3 ID : **6306801059256**
Option 4 ID : **6306801059257**
Status : **Answered**
Chosen Option : **3**
Marks : **0**

Q.16 दिलेल्या मालिकेमध्ये ? च्या स्थानी काय आले पाहिजे?
13, 15, 21, 33, 53, 83, 125, 181, 253, ?

Ans
- ✗ 1. 279
- ✗ 2. 299
- ✓ 3. 343
- ✗ 4. 333

Question Type : **MCQ**
Question ID : **630680272783**
Option 1 ID : **6306801059691**
Option 2 ID : **6306801059692**
Option 3 ID : **6306801059693**
Option 4 ID : **6306801059694**
Status : **Answered**
Chosen Option : **3**
Marks : **2**

Q.17 एका विशिष्ट तर्कानुसार 'JL13' हे 'NP26' शी संबंधित आहे. त्याचप्रकारे, 'RT17' हे 'VX34' शी संबंधित आहे. त्याच तर्काचे अनुसरण केल्यास, 'VX19' हे खालीलपैकी कशाशी संबंधित आहे?

Ans
- ✗ 1. ZC38
- ✓ 2. ZB38
- ✗ 3. YA38
- ✗ 4. ZA34

Question Type : **MCQ**
Question ID : **630680271607**
Option 1 ID : **6306801055503**
Option 2 ID : **6306801055502**
Option 3 ID : **6306801055500**
Option 4 ID : **6306801055501**
Status : **Answered**
Chosen Option : **2**
Marks : **2**

Q.18 दिलेली विधाने आणि निष्कर्ष लक्षपूर्वक वाचा. दिलेली विधाने ही सामान्यपणे ज्ञात तथ्यांपेक्षी वेगळी असल्याचे आढळले, तरी ती सत्य आहे असे गृहीत धरून, निष्कर्षांपैकी कोणता/ते दिलेल्या विधानांशी तर्कसंगत आहे/आहेत ते ठरवा.
विधाने : सर्व डोळे, ओठ आहेत.
सर्व ओठ, दात आहेत.
सर्व दात, हात आहेत.
निष्कर्ष (I): काही हात, ओठ आहेत.
निष्कर्ष (II): काही दात, डोळे आहेत.

Ans
- ✗ 1. केवळ निष्कर्ष (II) तर्कसंगत आहे.
- ✓ 2. निष्कर्ष (I) आणि (II) हे दोन्ही तर्कसंगत आहेत
- ✗ 3. निष्कर्ष (I) किंवा निष्कर्ष (II) पैकी एकही तर्कसंगत नाही.
- ✗ 4. केवळ निष्कर्ष (I) तर्कसंगत आहे.

Question Type : **MCQ**
Question ID : **630680272665**
Option 1 ID : **6306801059220**
Option 2 ID : **6306801059222**
Option 3 ID : **6306801059221**
Option 4 ID : **6306801059219**
Status : **Answered**
Chosen Option : **2**
Marks : **2**

Q.19 खाली विशिष्ट प्रकारे एकमेकांशी संबंधित असलेल्या दोन शब्दजोड्या दिलेल्या आहेत. खालील चारपैकी तीन शब्दजोड्यांमध्ये समान सहसंबंध आहे आणि त्यामुळे त्यांचा एक गट तयार होतो. त्या गटात न बसणारी शब्दजोडी कोणती आहे?
(या शब्दांना अर्थपूर्ण मराठी शब्द मानले जावे आणि शब्दातील अक्षरे/व्यंजन/स्वर यांच्या संख्येच्या आधारे त्यांचे गट पाडले जाऊ नयेत.)

Ans
- ✗ 1. झाडे : फळे
- ✗ 2. खाणी : कोळसा
- ✗ 3. महासागर : मीठ
- ✓ 4. समुद्र : जहाज

Question Type : **MCQ**
Question ID : **630680271643**
Option 1 ID : **6306801055646**
Option 2 ID : **6306801055647**
Option 3 ID : **6306801055645**
Option 4 ID : **6306801055644**
Status : **Answered**
Chosen Option : **4**
Marks : **2**

Q.20 जर 6 पुरुष व 8 मुले हे एका कामाला 10 दिवसांत पूर्ण करू शकतात आणि त्याच कामाला 26 पुरुष व 48 मुले 2 दिवसांत पूर्ण करू शकतात, तर त्याच प्रकारचे काम करण्यासाठी 15 पुरुष आणि 20 मुलांना लागणारा वेळ किती असेल?

Ans
- ✓ 1. 4 दिवस
- ✗ 2. 7 दिवस
- ✗ 3. 6 दिवस
- ✗ 4. 5 दिवस

Question Type : **MCQ**
Question ID : **630680287449**
Option 1 ID : **6306801117703**
Option 2 ID : **6306801117706**
Option 3 ID : **6306801117705**
Option 4 ID : **6306801117704**
Status : **Answered**
Chosen Option : **1**
Marks : **2**

Q.21 10 km/h वेगाने धावणाऱ्या एका पोलीस कर्मचाऱ्याने 8 km/h वेगाने धावणाऱ्या एका चोराचा पाठलाग केला. जर चोर हा पोलिस कर्मचाऱ्याच्या 100 मीटर पुढे असेल, तर पोलिस कर्मचाऱ्याला त्या चोरास पकडण्यासाठी लागणारा वेळ किती असेल?

Ans
✔ 1. 3 मिनिटे
✘ 2. 6 मिनिटे
✘ 3. 2 मिनिटे
✘ 4. 10 मिनिटे

Question Type : **MCQ**
Question ID : **630680287429**
Option 1 ID : **6306801117624**
Option 2 ID : **6306801117625**
Option 3 ID : **6306801117623**
Option 4 ID : **6306801117626**
Status : **Answered**
Chosen Option : **3**
Marks : **0**

Q.22 दिलेली विधाने आणि निष्कर्ष लक्षपूर्वक वाचा. विधानांमध्ये दिलेली माहिती ही सामान्यपणे ज्ञात तथ्यांपेक्षी वेगळी असल्याचे आढळले, तरी ती सत्य आहे असे गृहीत धरून, दिलेल्या निष्कर्षांपैकी कोणता/ते निष्कर्ष दिलेल्या विधानांशी तर्कसंगत आहे/आहेत हे ठरवा.
विधाने:
सर्व उंदीर, आकाश आहेत. सर्व आकाश, पृथ्वी आहेत. एकही पृथ्वी, पाईप नाही.
निष्कर्ष 1: सर्व उंदीर, पृथ्वी आहेत.
निष्कर्ष 2: एकही पाईप, आकाश नाही.

Ans
✘ 1. 1 किंवा 2 पैकी एकही निष्कर्ष तर्कसंगत नाही.
✘ 2. केवळ निष्कर्ष 1 तर्कसंगत आहे.
✘ 3. केवळ निष्कर्ष 2 तर्कसंगत आहे.
✔ 4. 1 किंवा 2 हे दोन्ही निष्कर्ष तर्कसंगत आहेत.

Question Type : **MCQ**
Question ID : **630680276998**
Option 1 ID : **6306801076487**
Option 2 ID : **6306801076485**
Option 3 ID : **6306801076486**
Option 4 ID : **6306801076488**
Status : **Answered**
Chosen Option : **3**
Marks : **0**

Q.23 $[(3 \times 3 \times 3 \times 3 \times 3 \times 3)^6 \div (3 \times 3 \times 3 \times 3)^7 \times 3^4]$ चे मूल्य किती आहे?

Ans
✗ 1. 3^{15}
✓ 2. 27^4
✗ 3. 27^9
✗ 4. 9^{10}

Question Type : **MCQ**
Question ID : **630680277255**
Option 1 ID : **6306801077471**
Option 2 ID : **6306801077470**
Option 3 ID : **6306801077469**
Option 4 ID : **6306801077472**
Status : **Answered**
Chosen Option : **3**
Marks : **0**

Q.24 $\frac{(40.25 \div 5) + (0.07 \times 5)}{(0.15 \times 8) + (0.18 \div 0.2)}$ चे मूल्य किती आहे?

Ans
✗ 1. 7.5
✗ 2. 5
✗ 3. 3
✓ 4. 4

Question Type : **MCQ**
Question ID : **630680277248**
Option 1 ID : **6306801077441**
Option 2 ID : **6306801077443**
Option 3 ID : **6306801077442**
Option 4 ID : **6306801077444**
Status : **Answered**
Chosen Option : **1**
Marks : **0**

Q.25 खालील चारपैकी तीन पर्यायांत एक विशिष्ट साधर्म्य आहे आणि त्यामुळे त्यांचा एक गट तयार होतो. कोणता पर्याय त्या गटात बसत नाही?

Ans
✗ 1. VDM
✗ 2. XFO
✗ 3. ZHQ
✓ 4. PXF

Question Type : **MCQ**
Question ID : **630680271617**
Option 1 ID : **6306801055540**
Option 2 ID : **6306801055543**
Option 3 ID : **6306801055542**
Option 4 ID : **6306801055541**
Status : **Answered**
Chosen Option : **4**
Marks : **2**