ВАРІАНТ 30

ЧАСТИНА 1

1 Чому дорівнює 1 байт?

A 8 бітам
B 1024 бітам
C 1024 кілобітам
D 1024 кілобайтам

2

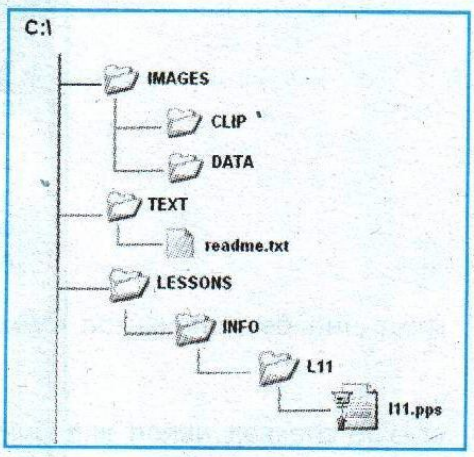

Для заданого фрагмента файлової структури повним іменем (специфікацією) файла l11.pps є:

A C:\l11.pps
B C:\L11\l11.pps
C C:\LESSONS\INFO\L11\l11.pps
D C:\L11\INFO\LESSONS\l11.pps

3 Що з наведеного програмного забезпечення не належить до системного?

A Операційні системи
B Системи програмування
C Сервісні програми
D Програми-оболонки

4 Інформаційною моделлю приготування страви є:

A придбання продуктів
B історія виникнення страви
C фотографія страви
D рецепт приготування страви

5 До операцій редагування тексту не належить:

A форматування
B видалення
C вставка
D заміна

6 Задано фрагмент текстового документа MS Word. Яке вирівнювання було до нього застосовано?

> *Інформаційні та комунікаційні технології сьогодні визнані ключовим чинником формування ринку праці і ринку освітніх послуг. Виведення освіти на якісно новий рівень неможливе без комп'ютеризації навчального процесу, впровадження Інтернет-технологій.*

A За лівим краєм
B По центру
C За правим краєм
D За шириною

7 Який вираз у середовищі табличного процесора MS Excel є формулою?

A A3 * B3 + C3
B = A3 * B3 + C3
C D3 = A3 * B3 + C3
D A3B3 + C3

8 Яка кількість клітинок міститься в діапазоні клітинок A2 : C5 електронної таблиці MS Excel?

A 5
B 7
C 10
D 12

9 Виберіть правильне твердження.

A Звіти створюють для введення даних
B Звіт можна створити за допомогою кнопки **Вид**
C Звіт можна створити тільки за однією таблицею
D Змінити структуру звіту можна за допомогою **Конструктора**

10 Таблиця деякої бази даних містить поля: *Прізвище, Ім'я, Рік_народження, Зарплата*. При виконанні запита (Рік_народження>=1970 AND Зарплата<2500) будуть відібрані відомості про працівників, які:

A народилися в 1970 р. та пізніше і мають зарплату менше 2500 грн
B народилися в 1970 р. та раніше і мають зарплату менше 2500 грн
C народилися в 1970 р. та пізніше і мають зарплату більше 2500 грн
D народилися в 1970 р. та раніше і мають зарплату більше 2500 грн

11 Під'єднаний до мережі Інтернет комп'ютер обов'язково має:

A веб-сторінку
B доменне ім'я
C IP-адресу
D пошукову систему

12

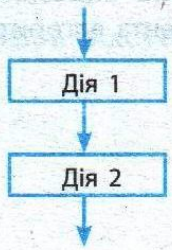

Як називається алгоритмічна структура, подана схематично?

A Слідування (проходження)
B Розгалуження (розвилка)
C Цикл
D Дія

ЧАСТИНА 2

13 Наведено імена файлів:

A app.axa
B ipod.a1
C pepper.abc
D bipper23.pas
E fp.aqw

Запишіть в алфавітному порядку послідовність літер, якими позначено імена файлів, що відповідають шаблону ?p*.a*.

14 Швидкість передачі даних через ADSL-з'єднання дорівнює 1 024 000 біт/с. Передача файла цим каналом тривала 5 с. Визначте розмір файла в кілобайтах.

15 Яку команду необхідно застосувати для розміщення в колонках виділеного фрагмента тексту документа MS Word?

16

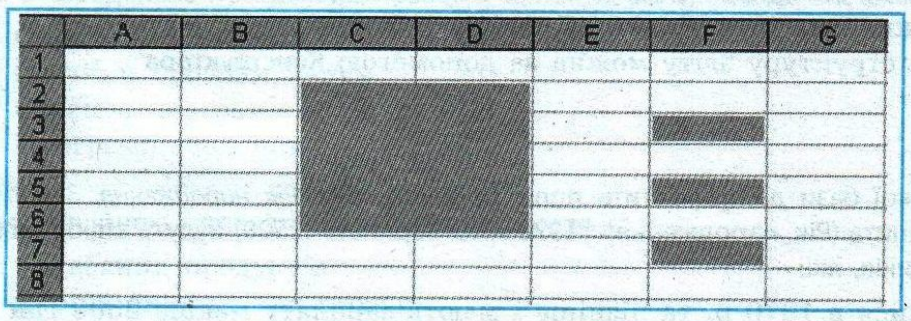

Задано фрагмент електронної таблиці MS Excel. Запишіть виділений діапазон клітинок.

17 На сервері www.post.in.ua у папці Document зберігається файл instr.rar, доступ до якого здійснюється за протоколом ftp. Фрагменти URL-адреси даного ресурсу позначено літерами:

A www.post.in.ua/
B ftp
C ://
D Document/
E Instr.rar

Із літер складіть послідовність, яка відповідає правильній URL-адресі даного ресурсу.

18

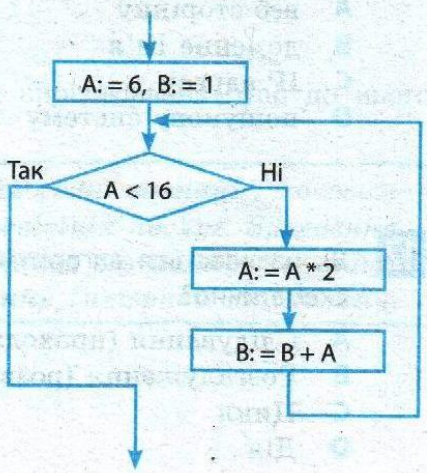

Запишіть значення змінної B після виконання фрагмента алгоритму, поданого схематично.

ЧАСТИНА 3

19

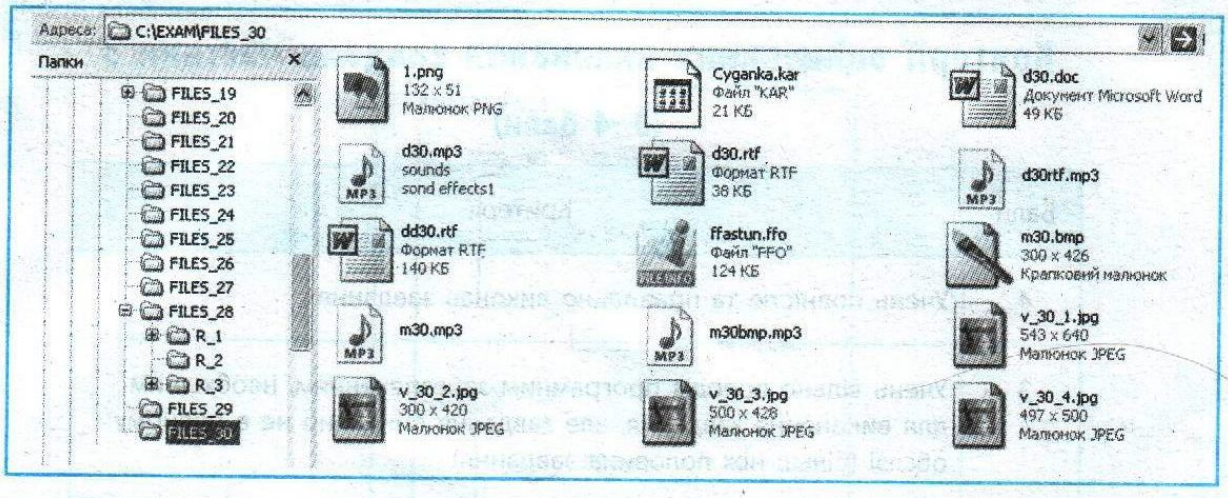

Завдання на застосування можливостей системного програмного забезпечення.

1. Створити в робочій папці C:\EXAM папку EX_30.
2. Скопіювати в папку C:\EXAM\EX_30 файли із папки C:\EXAM\FILES_30.

3. Створити в папці C:\EXAM\EX_30 папки EX_30_1 і EX_30_2.
4. Перемістити файл d30.rtf у папку C:\EXAM\EX_30\EX_30_1.
5. Скопіювати файл m30.bmp у папку C:\EXAM\EX_30\EX_30_2.
6. Перейменувати файл m30.bmp у файл малюнок_Прізвище.bmp.

20

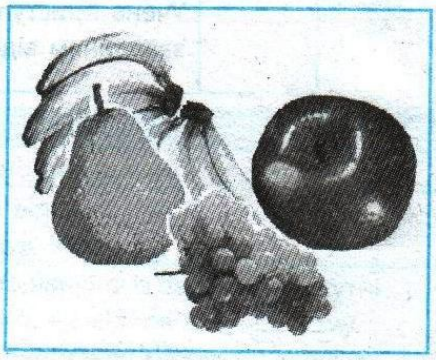

Завдання на застосування можливостей прикладного програмного забезпечення.

Створити в середовищі текстового процесора MS Word документ, який містить зображення, створене в графічному редакторі Paint.

1. Відкрити файли, імена яких відповідають шаблону C:\EXAM\FILES_30\v_30_?.jpg.
2. Створити в графічному редакторі Paint нове зображення відповідно до зразка, використовуючи операції виділення, копіювання, переміщення та повороту.
3. Скопіювати створене зображення до текстового документа MS Word та додати написи — назви фруктів.
4. Зберегти документ у файлі відповідно до специфікації C:\EXAM\EX_30\v_30_20.doc.

21 Завдання на застосування можливостей систем програмування.

Скласти програму для розв'язання задачі.

Задано номер мобільного телефону. Визначити, які цифри відсутні в цьому номері.