التاريخ :

مدرسة أجيال الخاصة

نموذج (١١)

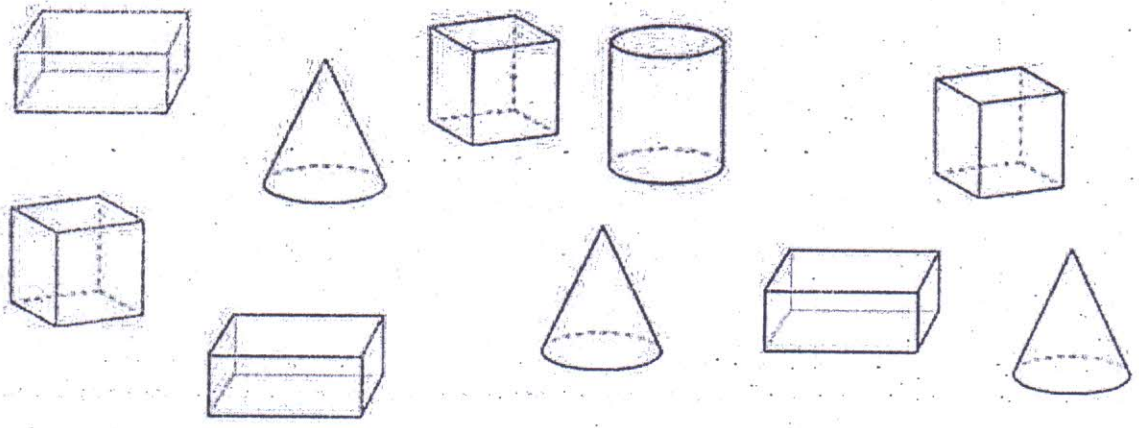

حوط حول المخروط ولونة باللون الاحمر وحوط حول المكعب ولونة باللون الازرق :

صل بين نواتج الجمع المتساوية :

٢+٨	٢+٤	١+٥	٢+٤
٣+٣	١+١	٢+٦	٤+٠
٤+٥	٥+٥	٣+١	٧+١
٢+٠	٧+٢	٢+٢	١+٢

اختر العملة المناسبة :

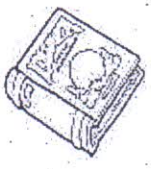

٥جنية

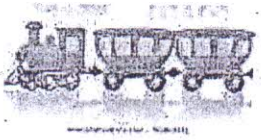

٧جنية

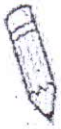

١جنية

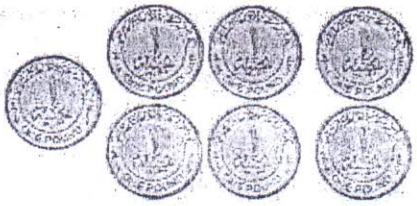

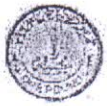

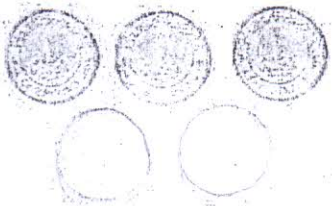

مدرسة أجيال الخاصة

التاريخ :

نموذج (١٢)

ضع علامة √او علامة× امام الاجابة :

٢٥	<	٣٧	( )
١٩	=	١٩	( )
٤٧	>	٥٢	( )
١٣	=	١٥	( )

رتب تصاعديا :

(١٢،١٥،١٤، ١٣، ١١) .....

(١٢،١٥،١٧،١١،١٣) .....

(٢٣،٢٥،٢٢ ، ٢١،٢٢).....

(٣٧ ،٣٩،٣٥ ، ٣٦، ٣٨).....

وصل بالناتج الصحيح :

٤+١	٣+٥	٣+٣	٥+٤