Multi Tasking Non Technical Staff Examination 2020

Participant ID	3003629277
Participant Name	MOHD ABID
Test Center Name	Madhu Vachaspati Inter College
Test Date	27/10/2021
Test Time :	4:00 PM - 5:30 PM
Subject	MTS Non Technical 2020

Section : **General English**

Q.1 Select the most appropriate meaning of the given idiom.

Work out

Ans
✗ 1. Struggle very hard
✗ 2. Do something successfully
✗ 3. Work very hard
✓ 4. Exercise or develop a plan

Question ID : **65497817539**
Chosen Option : **2**

Q.2 Select the most appropriate synonym of the given word.

BIND

Ans
✗ 1. Bend
✗ 2. Tighten
✗ 3. Spoil
✓ 4. Fasten

Question ID : **65497817538**
Chosen Option : **3**

Q.3 Select the most appropriate synonym of the given word.

ACTIVE

Ans
✗ 1. Lazy
✓ 2. Busy
✗ 3. Quiet
✗ 4. Similar

Question ID : **65497817537**
Chosen Option : **1**

Q.4 Select the most appropriate option to substitute the underlined segment in the given sentence.

Juliet is <u>telling to</u> Ben to complete the work immediately.

Ans
✔ 1. telling
✘ 2. saying
✘ 3. informing to
✘ 4. asking to

Question ID : **65497817532**
Chosen Option : **4**

Q.5 The given sentence contains a grammatical error. Identify the segment that contains the error.

My cousin is not like going for a walk very much.

Ans
✘ 1. going for a walk
✘ 2. very much
✔ 3. is not like
✘ 4. My cousin

Question ID : **65497817522**
Chosen Option : **1**

Q.6 Select the most appropriate meaning of the given idiom.

Back up

Ans
✘ 1. Withdraw
✔ 2. Defend or support
✘ 3. Think about the past
✘ 4. Stand up to fight

Question ID : **65497817540**
Chosen Option : **3**

Q.7 The given sentence contains a grammatical error. Identify the segment that contains the error.

Last Saturday evening we go to a party.

Ans
✔ 1. go to
✘ 2. evening we
✘ 3. a party
✘ 4. Last Saturday

Question ID : **65497817521**
Chosen Option : **2**

Q.8 Select the most appropriate words to fill in the blank.

The job offer was too good for Ranjith to _____.

Ans
✗ 1. turn off
✗ 2. turn from
✗ 3. turn back
✓ 4. turn down

Question ID : **65497817525**
Chosen Option : **3**

Q.9 Choose the correctly spelt word.

Ans
✗ 1. Grrammer
✗ 2. Gramer
✗ 3. Gramar
✓ 4. Grammar

Question ID : **65497817543**
Chosen Option : **4**

Q.10 Select the most appropriate word that means the same as the group of words given.

A change in the form or nature of something

Ans
✓ 1. Metamorphosis
✗ 2. Hibernation
✗ 3. Refraction
✗ 4. Camouflaging

Question ID : **65497817542**
Chosen Option : **2**

Q.11 Select the most appropriate ANTONYM of the given word.

ADD

Ans
✗ 1. Continue
✓ 2. Remove
✗ 3. Increase
✗ 4. Multiply

Question ID : **65497817535**
Chosen Option : **3**

Q.12 Select the most appropriate word to fill in the blank.

_____, not revenge, is the key to happiness and peace.

Ans
✗ 1. Humility
✗ 2. Pride
✗ 3. Arrogance
✓ 4. Forgiveness

Question ID : **65497817546**
Chosen Option : **1**

Q.13 Select the most appropriate word to fill in the blank.

Two people were _____ to death when a bike hit a truck.

Ans
✓ 1. crushed
✗ 2. fell
✗ 3. rushed
✗ 4. brushed

Question ID : **65497817545**
Chosen Option : **2**

Q.14 Select the most appropriate words to fill in the blank.

Mr. Patel is the manager, so you need to explain _____.

Ans
✗ 1. for him
✓ 2. to him
✗ 3. to her
✗ 4. from her

Question ID : **65497817524**
Chosen Option : **3**

Q.15 The given sentence contains a grammatical error. Identify the segment that contains the error.

They could be pass their exams if they studied harder.

Ans
✓ 1. They could be
✗ 2. studied harder
✗ 3. pass their exams
✗ 4. if they

Question ID : **65497817523**
Chosen Option : **2**

Q.16 Select the most appropriate word that means the same as the group of words given.

Hard and difficult to bend

Ans
- ✗ 1. Flexible
- ✗ 2. Pliable
- ✓ 3. Rigid
- ✗ 4. Strong

Question ID : **65497817541**
Chosen Option : **1**

Q.17 Select the most appropriate option to substitute the underlined segment in the given sentence.

I cannot <u>put with</u> his rudeness any longer.

Ans
- ✗ 1. put away
- ✓ 2. put up with
- ✗ 3. put up
- ✗ 4. put up to

Question ID : **65497818038**
Chosen Option : **2**

Q.18 Select the most appropriate ANTONYM of the given word.

ABSORB

Ans
- ✗ 1. Solve
- ✓ 2. Eject
- ✗ 3. Drink
- ✗ 4. Oppose

Question ID : **65497817536**
Chosen Option : **3**

Q.19 Choose the correctly spelt word.

Ans
- ✗ 1. Falkrum
- ✗ 2. Phalkram
- ✓ 3. Fulcrum
- ✗ 4. Phelcram

Question ID : **65497817544**
Chosen Option : **1**

Q.20 Select the most appropriate option to substitute the underlined segment in the given sentence. If there is no need to substitute it, select 'No substitution required'.

She came to work <u>in spite of</u> the heavy rain.

Ans
✗ 1. while
✗ 2. despite of
✓ 3. No substitution required
✗ 4. although

Question ID : **65497815817**
Chosen Option : **3**

Comprehension:

In the following passage, some words have been deleted. Fill in the blanks with the help of the options given. Select the most appropriate option for each blank.

Recently, there was a news report about a man who tried to catch a robber but suffered a hip (1)_____ in the process. The victim was a plumber and he was (2)_____ in the hall outside the bedroom. He had left the bedroom door open for better ventilation. (3)_____ two hours after midnight, he heard some noise from the bedroom. When he went in to check, he found a man (4)_____ open the cupboard and taking away jewellery and cash. On seeing him, the robber tried to escape and jumped from the second floor. The plumber (5)_____ the robber and jumped after him. Unfortunately, he hit a concrete wall and broke his hip; he was rushed to a nearby hospital. The robber managed to escape.

SubQuestion No : 21

Q.21 Select the most appropriate option to fill in blank no. 1.

Ans
✓ 1. fracture
✗ 2. problem
✗ 3. disease
✗ 4. condition

Question ID : **65497817527**
Chosen Option : **3**

Comprehension:

In the following passage, some words have been deleted. Fill in the blanks with the help of the options given. Select the most appropriate option for each blank.

Recently, there was a news report about a man who tried to catch a robber but suffered a hip (1)_____ in the process. The victim was a plumber and he was (2)_____ in the hall outside the bedroom. He had left the bedroom door open for better ventilation. (3)_____ two hours after midnight, he heard some noise from the bedroom. When he went in to check, he found a man (4)_____ open the cupboard and taking away jewellery and cash. On seeing him, the robber tried to escape and jumped from the second floor. The plumber (5)_____ the robber and jumped after him. Unfortunately, he hit a concrete wall and broke his hip; he was rushed to a nearby hospital. The robber managed to escape.

SubQuestion No : 22

Q.22 Select the most appropriate option to fill in blank no. 2.

Ans
✗ 1. been sleeping
✓ 2. sleeping
✗ 3. had been sleeping
✗ 4. being sleeping

Question ID : **65497817528**
Chosen Option : **3**

Comprehension:

In the following passage, some words have been deleted. Fill in the blanks with the help of the options given. Select the most appropriate option for each blank.

Recently, there was a news report about a man who tried to catch a robber but suffered a hip (1)_____ in the process. The victim was a plumber and he was (2)_____ in the hall outside the bedroom. He had left the bedroom door open for better ventilation. (3)_____ two hours after midnight, he heard some noise from the bedroom. When he went in to check, he found a man (4)_____ open the cupboard and taking away jewellery and cash. On seeing him, the robber tried to escape and jumped from the second floor. The plumber (5)_____ the robber and jumped after him. Unfortunately, he hit a concrete wall and broke his hip; he was rushed to a nearby hospital. The robber managed to escape.

SubQuestion No : 23

Q.23 Select the most appropriate option to fill in blank no. 3.

Ans
✔ 1. About
✘ 2. At
✘ 3. For
✘ 4. By

Question ID : **65497817529**
Chosen Option : **1**

Comprehension:

In the following passage, some words have been deleted. Fill in the blanks with the help of the options given. Select the most appropriate option for each blank.

Recently, there was a news report about a man who tried to catch a robber but suffered a hip (1)_____ in the process. The victim was a plumber and he was (2)_____ in the hall outside the bedroom. He had left the bedroom door open for better ventilation. (3)_____ two hours after midnight, he heard some noise from the bedroom. When he went in to check, he found a man (4)_____ open the cupboard and taking away jewellery and cash. On seeing him, the robber tried to escape and jumped from the second floor. The plumber (5)_____ the robber and jumped after him. Unfortunately, he hit a concrete wall and broke his hip; he was rushed to a nearby hospital. The robber managed to escape.

SubQuestion No : 24

Q.24 Select the most appropriate option to fill in blank no. 4.

Ans
✘ 1. opening
✘ 2. closing
✔ 3. breaking
✘ 4. examining

Question ID : **65497817530**
Chosen Option : **4**

Comprehension:

In the following passage, some words have been deleted. Fill in the blanks with the help of the options given. Select the most appropriate option for each blank.

Recently, there was a news report about a man who tried to catch a robber but suffered a hip (1)_____ in the process. The victim was a plumber and he was (2)_____ in the hall outside the bedroom. He had left the bedroom door open for better ventilation. (3)_____ two hours after midnight, he heard some noise from the bedroom. When he went in to check, he found a man (4)_____ open the cupboard and taking away jewellery and cash. On seeing him, the robber tried to escape and jumped from the second floor. The plumber (5)_____ the robber and jumped after him. Unfortunately, he hit a concrete wall and broke his hip; he was rushed to a nearby hospital. The robber managed to escape.

SubQuestion No : 25

Q.25 Select the most appropriate option to fill in blank no. 5.

Ans
✗ 1. ran
✗ 2. darted
✓ 3. chased
✗ 4. dashed

Question ID : **65497817531**
Chosen Option : **1**

Section : **General Intelligence and Reasoning**

Q.1 उस विकल्प का चयन करें, जो तीसरी संख्या से उसी प्रकार संबंधित है, जिस प्रकार दूसरी संख्या पहली संख्या से संबंधित है।

13 : 182 : : 18 : ?

Ans
✗ 1. 306
✗ 2. 324
✓ 3. 342
✗ 4. 338

Question ID : **65497818357**
Chosen Option : **2**

Q.2 किसी कंपनी के सात कर्मचारी- चंदन, अय्यप्पन, सुकेश, रेखा, अंकित, माधवी, साध्वी वृत्ताकार सम्मेलन मेज के चारों ओर केंद्राभिमुख होकर बैठे हैं।

1. चंदन, अय्यप्पन और सुकेश के बीच बैठा है।
2. रेखा, जो सुकेश के दाईं ओर दूसरे स्थान पर बैठी है, अंकित और माधवी के बीच बैठी है।
3. अंकित, साध्वी के बगल में नहीं बैठा है।
निम्न में से कौन-सा कथन गलत है?

Ans
✓ 1. रेखा, माधवी के ठीक दाईं ओर बैठी है।
✗ 2. माधवी, सुकेश के दाईं ओर तीसरे स्थान पर बैठी है।
✗ 3. अंकित, रेखा के ठीक बाईं ओर बैठा है।
✗ 4. साध्वी, अंकित के दाईं ओर तीसरे स्थान पर बैठी है।

Question ID : **65497818371**
Chosen Option : **2**

Q.3 किसी निश्चित कूट भाषा में, 'MOLE' को 'ELOM' लिखा जाता है। इसी कूट भाषा में, 'DRIVE' को क्या लिखा जाएगा?

Ans

✗ 1. ERIVD

✗ 2. ERIDV

✓ 3. EVIRD

✗ 4. EVIDR

Question ID : **65497818361**
Chosen Option : **3**

Q.4

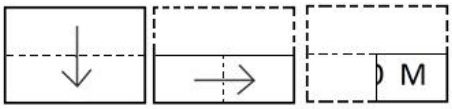

एक कागज को निम्नानुसार मोड़कर काटा जाता है। इसे खोलने पर यह कैसा दिखेगा?

Ans

✓ 1.

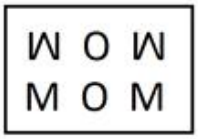

✗ 2.

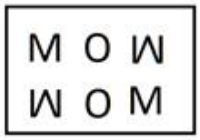

✗ 3.

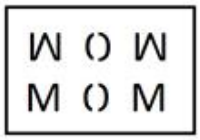

✗ 4.

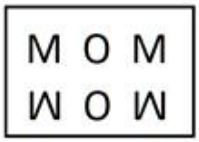

Question ID : **65497818378**
Chosen Option : **1**

Q.5

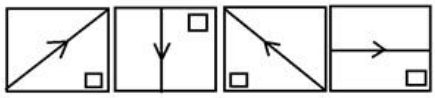

उस आकृति का चयन करें, जो निम्न आकृति श्रेणी में अगले स्थान पर आएगी।

Ans

✔ 1. 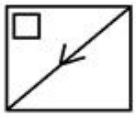

✘ 2. 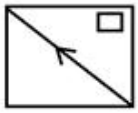

✘ 3. 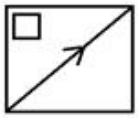

✘ 4. 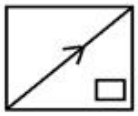

Question ID : **65497818374**
Chosen Option : **3**

Q.6 उस संख्या को चुनें, जो निम्न श्रेणी में प्रश्नवाचक चिह्न (?) के स्थान पर आ सकती है?

?, 7, 14, 42, 168

Ans

✘ 1. 3

✘ 2. 1

✘ 3. 4

✔ 4. 7

Question ID : **65497818359**
Chosen Option : **1**

Q.7 गणितीय चिह्नों के उस सही क्रम का चयन करें, जिन्हें दिए गए समीकरण में क्रमिक रूप से * चिह्नों के स्थान पर रखने पर समीकरण संतुलित हो जाएगा।

16 * 280 * 6 * 84 * 4 = 0

Ans

✘ 1. ÷, +, –, ×

✘ 2. –, ×, +, ÷

✔ 3. –, ×, ÷, +

✘ 4. ×, –, ÷, +

Question ID : **65497818356**
Chosen Option : **2**

Q.8 आदित्य, हर्ष, श्रव्या, निधि, करुण, प्रेम और उमेश सात दोस्त उत्तर की ओर मुंह किए पंक्ति में बैठे हैं और थिएटर में फिल्म देख रहे हैं, लेकिन जरूरी नहीं कि इसी क्रम में हों। प्रेम या तो दाईं ओर या तो बाईं ओर से दूसरे स्थान पर बैठा है। निधि और प्रेम के बीच दो व्यक्ति बैठे हैं। श्रव्या, करुण के बाईं ओर चौथे स्थान पर बैठी है। उमेश, निधि के ठीक बाईं ओर बैठा है। हर्ष, श्रव्या के दाईं ओर तीसरे स्थान पर बैठा है। श्रव्या किसी भी छोर पर नहीं बैठी है।

प्रेम के ठीक दाईं ओर कौन बैठा है?

Ans
✗ 1. करुण
✗ 2. आदित्य
✗ 3. निधि
✓ 4. श्रव्या

Question ID : **65497818372**
Chosen Option : **1**

Q.9 चार अक्षर-समूह दिए गए हैं, जिनमें से तीन किसी प्रकार समान हैं और एक असंगत है। उस असंगत अक्षर-समूह का चयन करें।

Ans
✗ 1. CDI
✗ 2. EFK
✓ 3. GHN
✗ 4. ABG

Question ID : **65497818368**
Chosen Option : **3**

Q.10

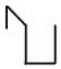

उस विकल्प का चयन करें, जिसमें दी गई आकृति अंतःस्थापित है (घुमाने की अनुमति नहीं है)।

Ans
✗ 1. 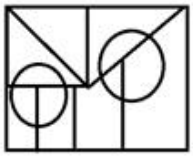
✗ 2. 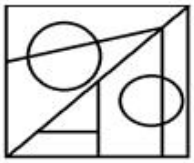
✗ 3. 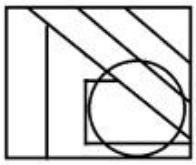
✓ 4. 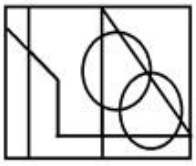

Question ID : **65497818376**
Chosen Option : **3**

Q.11 'अध्याय' का 'पुस्तक' से वही संबंध है, जो 'बोगी' का '_____' से है।

Ans
✗ 1. पहिया
✗ 2. इंजन
✗ 3. रेल की पटरी
✓ 4. रेलगाड़ी

Question ID : **65497818367**
Chosen Option : **4**

Q.12 चार कथनों के बाद तीन निष्कर्ष I, II और III दिए गए हैं। यह मानते हुए कि कथनों में दी गई जानकारी सत्य है, भले ही यह सामान्य रूप से ज्ञात तथ्यों से भिन्न प्रतीत हो, निर्धारित करें कि कौन से निष्कर्ष कथनों का तार्किक रूप से अनुसरण करते हैं?

कथन:
1. सभी धूल, प्रकृति हैं।
2. कोई प्रकृति, नदी नहीं है।
3. सभी जल, नदियां हैं।
4. कुछ तरल, जल हैं।

निष्कर्ष:
I. कुछ प्रकृति, जल हैं।
II. सभी प्रकृति, धूल हैं।
III. सभी नदियां, तरल हैं।

Ans
✗ 1. केवल निष्कर्ष III अनुसरण करता है।
✓ 2. कोई भी निष्कर्ष अनुसरण नहीं करता है।
✗ 3. निष्कर्ष I, II और III, सभी अनुसरण करते हैं।
✗ 4. निष्कर्ष I और II, दोनों अनुसरण करते हैं।

Question ID : **65497818370**
Chosen Option : **3**

Q.13 किसी निश्चित कूट भाषा में, 'ROMAN' को 'ILNZM' लिखा जाता है। इसी कूट भाषा में, 'FRANCE' को क्या लिखा जाएगा?

Ans
✗ 1. UIZMVX
✗ 2. XIZMVU
✓ 3. UIZMXV
✗ 4. VIZMUX

Question ID : **65497818362**
Chosen Option : **2**

Q.14 किसी निश्चित कूट भाषा में, 'ZEAL' को B21N के रूप में तथा 'PLACE' को RN1E2 के रूप में कूटबद्ध किया जाता है। इसी कूट भाषा में, 'MORNING' को किस रूप में कूटबद्ध किया जाएगा?

Ans
✓ 1. O4TP3PI
✗ 2. O4TQ3QI
✗ 3. 44TP3P3
✗ 4. P5UQ9QJ

Question ID : **65497818364**
Chosen Option : **4**

Q.15 दिए गए पैटर्न का सावधानीपूर्वक अध्ययन करें और उस संख्या को चुनें, जो प्रश्नवाचक चिह्न (?) के स्थान पर आ सकती है?

3 4 343
6 8 2744
9 ? 1331

Ans
✔ 1. 2
✘ 2. 12
✘ 3. 8
✘ 4. 11

Question ID : **65497818358**
Chosen Option : **2**

Q.16 किसी निश्चित कूट भाषा में, 'TRY' को 21 के रूप में तथा 'SAGE' को 8 के रूप में कूटबद्ध किया जाता है। इसी कूट भाषा में, 'COURAGE' को किस रूप में कूटबद्ध किया जाएगा?

Ans
✘ 1. 7
✔ 2. 10
✘ 3. 70
✘ 4. 17

Question ID : **65497818363**
Chosen Option : **3**

Q.17

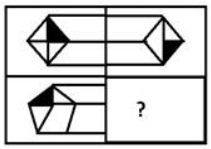

दिए गए विकल्पों में से सही विकल्प चुनकर, दिए गए पैटर्न के अनुपस्थित भाग को पूरा करें।

Ans
✘ 1. 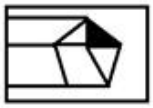
✘ 2. 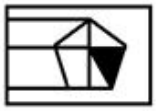
✔ 3. 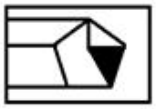
✘ 4. 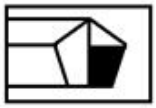

Question ID : **65497818375**
Chosen Option : **3**

Q.18 उस विकल्प का चयन करें, जो तीसरे अक्षर-समूह से ठीक उसी प्रकार संबंधित है, जिस प्रकार दूसरा अक्षर-समूह पहले अक्षर-समूह से संबंधित है।

FOCUS : OQLWB : : MINOR : ?

Ans
✗ 1. WKVQB
✓ 2. VKWQA
✗ 3. VJVQA
✗ 4. VKWPB

Question ID : **65497818365**
Chosen Option : **1**

Q.19

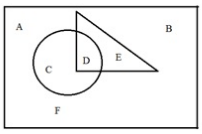

दी गई आकृति में, वृत्त 'बच्चों' को दर्शाता है, त्रिभुज 'लड़कियों' को दर्शाता है और आयत 'मनुष्यों' को दर्शाता है। कौन सा भाग उन मनुष्यों को दर्शाता है, जो लड़कियाँ हैं पर 'बच्चे' नहीं हैं?

Ans
✓ 1. E
✗ 2. C
✗ 3. D
✗ 4. B

Question ID : **65497818379**
Chosen Option : **1**

Q.20 उस विकल्प का चयन करें जो दिए गए शब्दों का वह क्रम दर्शाता है जिस क्रम में वे अंग्रेजी शब्दकोश आते हैं?

1. Calibrate
2. California
3. Caliphate
4. Calicut
5. Caliber

Ans
✗ 1. 5, 1, 2, 4, 3, 6
✗ 2. 1, 5, 4, 2, 6, 3
✗ 3. 4, 1, 5, 6, 3, 2
✓ 4. 5, 1, 4, 2, 6, 3

Question ID : **65497818373**
Chosen Option : **2**

Q.21 उस विकल्प का चयन करें, जो तीसरे शब्द से ठीक उसी प्रकार संबंधित है, जिस प्रकार दूसरा शब्द पहले शब्द से संबंधित है।

दर्पण : परावर्तन : : प्रिज्म : ?

Ans
✗ 1. प्रकीर्णन
✓ 2. परिक्षेपण
✗ 3. उत्क्रमण
✗ 4. परावर्तन

Question ID : **65497818366**
Chosen Option : **1**

Q.22

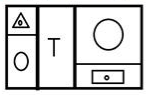

यदि दर्पण को दी गई आकृति के दाईं ओर रखा जाए, तो आकृति के दर्पण में निर्मित सही प्रतिबिंब का चयन कीजिए।

Ans
✗ 1. 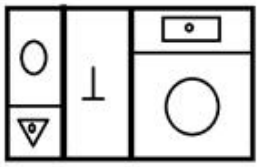
✗ 2. 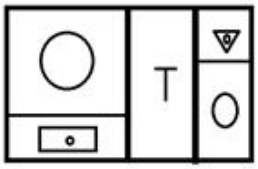
✗ 3. 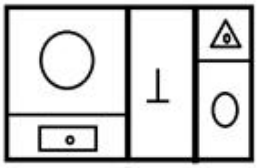
✓ 4. 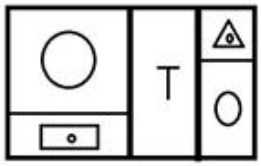

Question ID : **65497818377**
Chosen Option : **1**

Q.23 दिए गए पैटर्न का ध्यानपूर्वक अध्ययन करें, तथा उस विकल्प का चयन करें, जो इसमें X के मान को निरूपित कर सकता है।

1 3 5 7 11
2 11 28 X 126

Ans
✗ 1. 35
✗ 2. 41
✗ 3. 49
✓ 4. 53

Question ID : **65497818360**
Chosen Option : **2**

Q.24 दो कथनों के बाद दो निष्कर्ष I और II दिए गए हैं। यह मानते हुए कि कथनों में दी गई जानकारी सत्य है, भले ही यह सामान्य रूप से ज्ञात तथ्यों से भिन्न प्रतीत हो, निर्धारित करें कि कौन से निष्कर्ष कथनों का तार्किक रूप से अनुसरण करते हैं?

कथन:
1. कुछ पेड़ शाखाएं हैं।
2. सभी लकड़ियां शाखाएं हैं।

निष्कर्ष:
I. सभी पेड़ लकड़ियां हैं।
II. सभी शाखाएं लकड़ियां हैं।

Ans
✗ 1. निष्कर्ष I और II, दोनों अनुसरण करते हैं।
✗ 2. केवल निष्कर्ष I अनुसरण करता है।
✗ 3. केवल निष्कर्ष II अनुसरण करता है।
✓ 4. न तो निष्कर्ष I और ना ही II अनुसरण करता है।

Question ID : **65497818369**
Chosen Option : **1**

Q.25 दिए गए समीकरण को संतुलित करने के लिए, इनमें से किन दो चिह्नों को एक-दूसरे से प्रतिस्थापित करना होगा?

45 × 10 – 125 ÷ 25 + 5 = 30

Ans
✓ 1. × और +
✗ 2. – और +
✗ 3. ÷ और –
✗ 4. × और –

Question ID : **65497818355**
Chosen Option : **2**

Section : **Numerical Aptitude**

Q.1 जब किसी भिन्न के अंश में 25% की वृद्धि होती है और हर में $31\frac{1}{4}$% की वृद्धि होती है, तो भिन्न $\frac{5}{14}$ हो जाती है। मूल भिन्न ज्ञात करें।

Ans
✓ 1. $\frac{3}{8}$
✗ 2. $\frac{7}{8}$
✗ 3. $\frac{3}{11}$
✗ 4. $\frac{5}{8}$

Question ID : **65497815357**
Chosen Option : **3**

Q.2 $5 of 8 - 6 + [(27 - 3) \div 6 - 4]$ का मान ज्ञात कीजिए।

Ans
✗ 1. 54
✓ 2. 34
✗ 3. 19
✗ 4. 26

Question ID : **65497816986**
Chosen Option : **1**

Q.3 किसी विद्यालय में लड़कों और लड़कियों की संख्याओं का अनुपात 5 : 7 है। विद्यालय में छात्रों की कुल संख्या कितनी हो सकती है?

Ans
✗ 1. 1442
✗ 2. 1441
✗ 3. 1502
✓ 4. 1440

Question ID : **65497815360**
Chosen Option : **1**

Q.4 किसी आयत की लंबाई और चौड़ाई में क्रमशः 25% और 32% की वृद्धि होती है। परिणामी आयत के क्षेत्रफल में हुई प्रतिशत वृद्धि ज्ञात करें।

Ans
✗ 1. 64%
✓ 2. 65%
✗ 3. 60%
✗ 4. 62%

Question ID : **65497815367**
Chosen Option : **3**

Q.5 28 वस्तुओं का विक्रय मूल्य, 18 वस्तुओं के क्रय मूल्य के बराबर है। लाभ या हानि प्रतिशत ज्ञात करें।

Ans
✓ 1. हानि $35\frac{5}{7}\%$
✗ 2. लाभ $32\frac{5}{7}\%$
✗ 3. हानि $32\frac{5}{7}\%$
✗ 4. लाभ $35\frac{5}{7}\%$

Question ID : **65497815358**
Chosen Option : **2**

Q.6 किसी बेलन की त्रिज्या में 20% की वृद्धि होती है और उसकी ऊंचाई में 45% की कमी होती है। बेलन के आयतन में हुई प्रतिशत वृद्धि/कमी ज्ञात करें।

Ans

✗ 1. वृद्धि, 20.8%

✓ 2. कमी, 20.8%

✗ 3. वृद्धि, 25%

✗ 4. कमी, 25%

Question ID : **65497814765**
Chosen Option : **3**

Q.7 किसी आयताकार शीट का परिमाप और क्षेत्रफल क्रमश: 94 m और $420\,m^2$ है। विकर्ण की लंबाई ज्ञात करें।

Ans

✗ 1. 36 m

✗ 2. 32 m

✗ 3. 35 m

✓ 4. 37 m

Question ID : **65497815366**
Chosen Option : **2**

Q.8

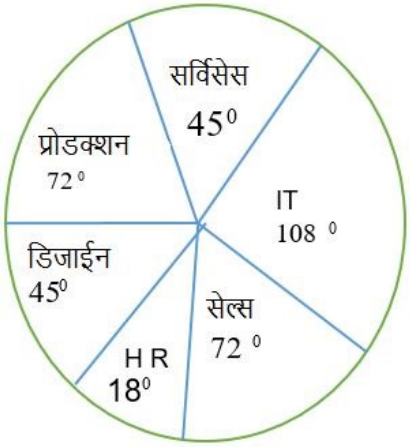

निम्न पाई चार्ट और तालिका का अध्ययन करें और नीचे दिए गए प्रश्न का उत्तर दें।

किसी कंपनी के विभिन्न क्षेत्रों में कार्यरत लोगों की संख्या

कार्यरत लोगों की कुल संख्या = 2800

कंपनी के विभिन्न क्षेत्रों में कार्यरत महिलाओं का प्रतिशत:

क्षेत्र	प्रतिशत
IT	45%
सेल्स	40%
HR	75%
डिजाईन	60%
प्रोडक्शन	20%
सर्विसेस	25%

सेल्स और IT क्षेत्र में कार्यरत पुरुषों की कुल संख्या ज्ञात करें।

Ans
✗ 1. 698
✗ 2. 788
✗ 3. 789
✓ 4. 798

Question ID : **65497815374**
Chosen Option : **1**

Q.9 ₹86,581 की राशि, A और B के बीच 9 : 2 के अनुपात में विभाजित की जाती है। A को प्राप्त हिस्से के 4 गुने और B को प्राप्त हिस्से के 10 गुने के बीच अंतर ज्ञात करें।

Ans
✗ 1. ₹1,35,936
✓ 2. ₹1,25,936
✗ 3. ₹1,36,952
✗ 4. ₹1,25,963

Question ID : **65497815361**
Chosen Option : **3**

Q.10 A और B किसी कार्य को क्रमशः 21 दिन और 14 दिन में कर सकते हैं। वे एक साथ कार्य शुरू करते हैं, लेकिन 5 दिन बाद, किसी कारण से B कार्य छोड़ देता है और A शेष कार्य पूरा करता है। संपूर्ण कार्य कितने दिन में पूरा होगा?

Ans

✗ 1. 13 दिन

✗ 2. $12\frac{1}{2}$ दिन

✓ 3. $13\frac{1}{2}$ दिन

✗ 4. $10\frac{1}{2}$ दिन

Question ID : **65497815350**
Chosen Option : **3**

Q.11 मां और उसके बेटे की वर्तमान आयु का अनुपात 6 : 1 है। जब बेटे की आयु, उसकी मां की वर्तमान आयु के बराबर होगी, तो उसके पिता की आयु और उसकी मां की आयु का अनुपात 13 : 11 होगा। जब बेटे की आयु, उसके पिता की वर्तमान आयु के बराबर होगी, तो पिता और बेटे की आयु का योगफल 115 वर्ष होगा। पिता की वर्तमान आयु ज्ञात करें।

Ans

✗ 1. 45 वर्ष

✗ 2. 42 वर्ष

✓ 3. 40 वर्ष

✗ 4. 44 वर्ष

Question ID : **65497815362**
Chosen Option : **1**

Q.12 कोई व्यक्ति, बिंदु A से बिंदु B तक 6 km/h की चाल से जाता है और बिंदु B से बिंदु A तक 10 km/h की चाल से वापस आता है। व्यक्ति द्वारा A से B और वापस B से A तक जाने में लगने वाले समय का अनुपात ज्ञात करें।

Ans

✗ 1. 5 : 2

✗ 2. 5 : 4

✓ 3. 5 : 3

✗ 4. 4 : 3

Question ID : **65497815352**
Chosen Option : **1**

Q.13

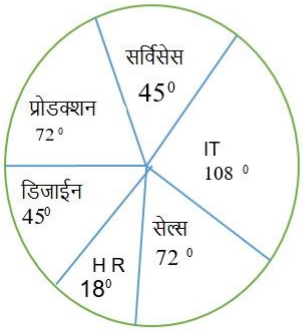

निम्न पाई चार्ट और तालिका का अध्ययन करें और नीचे दिए गए प्रश्न का उत्तर दें।

किसी कंपनी के विभिन्न क्षेत्रों में कार्यरत लोगों की संख्या

कार्यरत लोगों की कुल संख्या = 2800

कंपनी के विभिन्न क्षेत्रों में कार्यरत महिलाओं का प्रतिशत:

क्षेत्र	प्रतिशत
IT	45%
सेल्स	40%
HR	75%
डिजाईन	60%
प्रोडक्शन	20%
सर्विसेस	25%

HR के क्षेत्र में कार्यरत महिलाओं की संख्या, एक साथ सभी क्षेत्रों में कार्यरत लोगों की कुल संख्या के कितने प्रतिशत है?

Ans

✔ 1. 3.75%

✘ 2. 4%

✘ 3. 3.5%

✘ 4. 3.25%

Question ID : **65497815373**
Chosen Option : **3**

Q.14 साधारण ब्याज की दर पर, ₹12,500 की राशि 4 वर्ष में ₹16,250 हो जाती है। यदि ब्याज की दर में वार्षिक 2.5% की वृद्धि होती है, तो समान अवधि में बढ़ी हुई राशि ज्ञात करें।

Ans

✘ 1. ₹18,000

✘ 2. ₹18,250

✔ 3. ₹17,500

✘ 4. ₹17,000

Question ID : **65497815364**
Chosen Option : **2**

Q.15 5 पुरुष और 6 महिलाएं, 6 दिन में ₹10,500 कमा सकती हैं। 8 पुरुष और 12 महिलाएं 8 दिन में ₹24,800 कमा सकते हैं। 7 पुरुष और 10 महिलाएं कितने दिन में ₹26,500 कमाएंगे?

Ans
✗ 1. 15
✗ 2. 14
✗ 3. 12
✓ 4. 10

Question ID : **65497815351**
Chosen Option : **2**

Q.16 माना दो धनात्मक संख्याएं x और y इस प्रकार हैं कि $x > y$ है। x के 50% और y के 30% का औसत 34.5 है। यदि x और y के बीच अंतर 10 है, तो x और y का औसत ज्ञात करें।

Ans
✗ 1. 64
✗ 2. 80
✓ 3. 85
✗ 4. 75

Question ID : **65497815355**
Chosen Option : **4**

Q.17 किसी लंबवृत्तीय शंकु की आधार त्रिज्या और तिर्यक ऊंचाई का योगफल 49 cm है। यदि कुल पृष्ठीय क्षेत्रफल $1848\,cm^2$ है, तो इसकी ऊंचाई ज्ञात करें।

(मान लें $\pi = \frac{22}{7}$)

Ans
✗ 1. 32 cm
✓ 2. 35 cm
✗ 3. 30 cm
✗ 4. 36 cm

Question ID : **65497815368**
Chosen Option : **3**

Q.18 कोई रेलगाड़ी 90 km/h की चाल से किसी निश्चित दूरी को 1 घंटे 12 मिनट में तय करती है। यदि चाल में 40% की वृद्धि हो जाती है, तो यह रेलगाड़ी दूरी के $\frac{7}{3}$ भाग को कितने समय में तय करेगी?

Ans
✓ 1. 2 घंटा
✗ 2. 4 घंटा
✗ 3. 3 घंटा
✗ 4. 5 घंटा

Question ID : **65497815353**
Chosen Option : **2**

Q.19

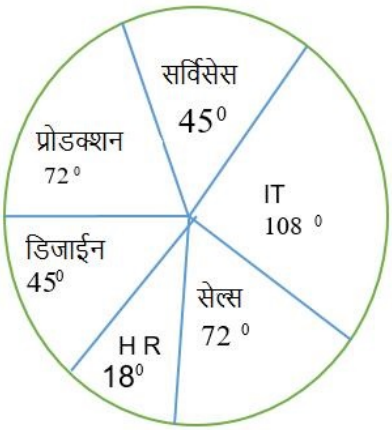

निम्न पाई चार्ट और तालिका का अध्ययन करें और नीचे दिए गए प्रश्न का उत्तर दें।

किसी कंपनी के विभिन्न क्षेत्रों में कार्यरत लोगों की संख्या

कार्यरत लोगों की कुल संख्या = 2800

कंपनी के विभिन्न क्षेत्रों में कार्यरत महिलाओं का प्रतिशत:

क्षेत्र	प्रतिशत
IT	45%
सेल्स	40%
HR	75%
डिजाईन	60%
प्रोडक्शन	20%
सर्विसेस	25%

डिजाईन के क्षेत्र में कार्यरत महिलाओं की संख्या ज्ञात करें।

Ans
✗ 1. 220
✓ 2. 210
✗ 3. 240
✗ 4. 200

Question ID : **65497815372**
Chosen Option : **3**

Q.20 70 आंकड़ों का माध्य 32 था। बाद में, यह ज्ञात हुआ कि गलती से दो आंकड़ों को 46 और 81 के बजाय 64 और 28 पढ़ा गया था। सही माध्य ज्ञात करें।

Ans
✗ 1. 31
✗ 2. 34
✓ 3. 32.5
✗ 4. 33

Question ID : **65497815365**
Chosen Option : **3**

Q.21 5 वर्ष पहले, दो व्यक्तियों की औसत आयु 7.5 वर्ष थी। 5 वर्ष बाद उनकी औसत आयु ज्ञात करें।

Ans
✔ 1. 17.5 वर्ष
✘ 2. 18.5 वर्ष
✘ 3. 18 वर्ष
✘ 4. 17 वर्ष

Question ID : **65497815354**
Chosen Option : **1**

Q.22 कोई वस्तु $13\frac{1}{4}\%$ के लाभ पर बेची जाती है। यदि इस वस्तु को ₹76.70 अधिक में बेचा जाता है, तो प्राप्त लाभ $16\frac{1}{5}\%$ होता है। वस्तु का क्रय मूल्य ज्ञात करें।

Ans
✘ 1. ₹2,500
✘ 2. ₹3,600
✔ 3. ₹2,600
✘ 4. ₹3,400

Question ID : **65497815359**
Chosen Option : **1**

Q.23 ब्याज वार्षिक रूप में संयोजित होने पर, $7\frac{1}{2}\%$ वार्षिक चक्रवृद्धि ब्याज की दर पर, ₹9,600 की राशि कितने समय में ₹11,094 हो जाएगी?

Ans
✘ 1. $1\frac{1}{2}$ वर्ष
✘ 2. 3 वर्ष
✘ 3. $2\frac{1}{2}$ वर्ष
✔ 4. 2 वर्ष

Question ID : **65497815363**
Chosen Option : **--**

Q.24 एक दूसरे से असहभाज्य (coprime) तीन संख्याएं इस प्रकार हैं कि पहली दो संख्याओं का गुणनफल 88 है और अंतिम दो संख्याओं का गुणनगल 165 है। तीनों संख्याओं का योगफल ज्ञात करें।

Ans
✔ 1. 34
✘ 2. 36
✘ 3. 38
✘ 4. 44

Question ID : **65497815369**
Chosen Option : **1**

Q.25 कोई विक्रेता किसी वस्तु का मूल्य, क्रय मूल्य से 50% अधिक अंकित करता है। वह किसी विशेष ग्राहक के लिए 30% और 25% की दो क्रमागत छूटें प्रदान करता है। परिणामस्वरूप, उसे ₹850 की हानि होती है। वह उक्त ग्राहक को किस मूल्य पर वस्तु बेचता है?

Ans
✔ 1. ₹3,150
✘ 2. ₹3,050
✘ 3. ₹3,250
✘ 4. ₹3,200

Question ID : **65497815356**
Chosen Option : **3**

Section : **General Awareness**

Q.1 **2020 के बजट के 'एस्पिरेशनल इंडिया' शीर्षक के अंतर्गत निम्नलिखित में से क्या शामिल है?**

Ans
✔ 1. शिक्षा और कौशल
✘ 2. संस्कृति और पर्यटन
✘ 3. नई अर्थव्यवस्था
✘ 4. बुनियादी सुविधा

Question ID : **65497818211**
Chosen Option : **2**

Q.2 **भावार्थ दीपिका और अमृतानुभव _____ के लोगों की पवित्र पुस्तकें हैं।**

Ans
✘ 1. राजस्थान
✘ 2. हरियाणा
✘ 3. गुजरात
✔ 4. महाराष्ट्र

Question ID : **65497817804**
Chosen Option : **1**

Q.3 **'रिखमपाड़ा' _____ का पारंपरिक नृत्य है।**

Ans
✘ 1. मध्य प्रदेश
✔ 2. अरुणाचल प्रदेश
✘ 3. उत्तर प्रदेश
✘ 4. हिमाचल प्रदेश

Question ID : **65497817800**
Chosen Option : **2**

Q.4 निम्नलिखित में से किसने 'सर्वेन्ट्स ऑफ इंडिया सोसायटी' की स्थापना की?

Ans
✗ 1. गोपीनाथ बारदोलोई
✗ 2. रमाबाई रानाडे
✓ 3. गोपाल कृष्ण गोखले
✗ 4. सरोजिनी नायडू

Question ID : **65497817822**
Chosen Option : **1**

Q.5 1818 में होल्कर राजवंश ने _____ के साथ मंदसौर की संधि पर हस्ताक्षर किए।

Ans
✓ 1. ब्रिटिश
✗ 2. डच
✗ 3. डैनिश
✗ 4. फ्रेंच

Question ID : **65497817821**
Chosen Option : **1**

Q.6 पुर्तगाली खोजकर्ता वास्को डी गामा ने वर्ष 1498 में _____ में पदार्पण किया।

Ans
✗ 1. कलंगुट
✓ 2. कालीकट
✗ 3. नागरकोइल
✗ 4. तूतीकोरिन

Question ID : **65497817823**
Chosen Option : **2**

Q.7 'कामसले' _____ राज्य का एक पारंपरिक लोक नृत्य रूप है।

Ans
✗ 1. असम
✗ 2. गोवा
✗ 3. गुजरात
✓ 4. कर्नाटक

Question ID : **65497817799**
Chosen Option : **4**

Q.8 कौन सी नदी जोग जलप्रपात सृजित करती है, जिसे गरसोप्पा जलप्रपात भी कहा जाता है?

Ans
✓ 1. शरावती नदी
✗ 2. काली नदी
✗ 3. शिमशा नदी
✗ 4. काबिनी नदी

Question ID : **65497817818**
Chosen Option : **1**

Q.9 'ह्वाई आई एम ऐन अथीस्ट (Why I am an Atheist') शीर्षक पुस्तक के लेखक कौन हैं?

Ans
✔ 1. भगत सिंह
✘ 2. ज्योतिबा फुले
✘ 3. बी.आर. अंबेडकर
✘ 4. राजा राममोहन राय

Question ID : **65497817805**
Chosen Option : **2**

Q.10 जटिल खाद्य पदार्थ _____ की सहायता से सरल खाद्य पदार्थों में विघटित हो जाते हैं।

Ans
✔ 1. एन्ज़ाइम्स
✘ 2. कवक
✘ 3. हॉर्मोन्स
✘ 4. जीवाणु

Question ID : **65497817815**
Chosen Option : **1**

Q.11 स्वपोषी जीवों की ऊर्जा और कार्बन आवश्यकताओं को _____ द्वारा पूरा किया जाता है।

Ans
✘ 1. अपघटन
✘ 2. प्राग्ज्ञान
✘ 3. ग्लाइकोलिसिस
✔ 4. प्रकाश संश्लेषण

Question ID : **65497817817**
Chosen Option : **3**

Q.12 किस भारतीय शहर में नीलाचल हिल्स हैं?

Ans
✘ 1. गंगटोक
✔ 2. गुवाहाटी
✘ 3. इंदौर
✘ 4. बरेली

Question ID : **65497817819**
Chosen Option : **1**

Q.13 निम्नलिखित में से कौन सी केरल राज्य की एक पारंपरिक आनुष्ठानिक लोक कला है?

Ans
✘ 1. फड़
✔ 2. मार्गोमकली
✘ 3. मंजरी
✘ 4. पिथोरा

Question ID : **65497817801**
Chosen Option : **2**

Q.14 _____ में लिंगुअल लाइपेज़ नामक एक एंजाइम होता है, जो वसा को विघटित करता है।

Ans
✔ 1. लार
✘ 2. बड़ी आँत
✘ 3. छोटी आँत
✘ 4. अमाशय

Question ID : **65497817813**
Chosen Option : **3**

Q.15 कीटों में साँस के आने-जाने के लिए श्वास नली का तंत्र क्या है?

Ans
✔ 1. श्वासनली
✘ 2. गलफड़े
✘ 3. डायाफ्राम
✘ 4. वायु-मार्ग

Question ID : **65497817816**
Chosen Option : **3**

Q.16 निम्नलिखित में से किस मंत्रालय को भारत के केंद्रीय बजट 2020 में सबसे अधिक बजटीय आवंटन मिला?

Ans
✘ 1. शिक्षा
✘ 2. सूक्ष्म, लघु एवं मध्यम उद्यम
✘ 3. महिला एवं बाल विकास मंत्रालय
✔ 4. रक्षा

Question ID : **65497817809**
Chosen Option : **4**

Q.17 पश्मीना शॉल नामक महीन शॉल किन बकरियों के अधोलोम से बुना जाता है?

Ans
✘ 1. अल्पाइन बकरी
✘ 2. बोअर बकरी
✘ 3. जमनापरी बकरी
✔ 4. कश्मीरी बकरी

Question ID : **65497817814**
Chosen Option : **1**

Q.18 चक्रधर समारोह का आयोजन उस्ताद अलाउद्दीन खान संगीत अकादमी और चक्रधर ललित कला केंद्र द्वारा महाराजा चक्रधर सिंह की गौरवशाली स्मृति के उपलक्ष्य में किया जाता है, जिन्होंने संगीत में _____ घराने की स्थापना की थी।

Ans
✘ 1. इलाहाबाद
✘ 2. लखनऊ
✘ 3. ग्वालियर
✔ 4. रायगढ़

Question ID : **65497817806**
Chosen Option : **4**

Q.19 फवाद मिर्ज़ा का संबंध किस खेल से है?

Ans
✗ 1. तैराकी
✗ 2. रग्बी
✓ 3. घुड़सवारी
✗ 4. जूडो

Question ID : **65497817802**
Chosen Option : **2**

Q.20 17वीं लोकसभा में महिला सांसदों की कुल संख्या कितनी है?

Ans
✗ 1. 81
✗ 2. 64
✗ 3. 56
✓ 4. 78

Question ID : **65497817812**
Chosen Option : **1**

Q.21 वायुमंडल की किस परत में उल्कापिंडों के जलने की घटनाएँ हो सकती हैं?

Ans
✗ 1. समतापमंडल
✗ 2. तापमंडल
✗ 3. बहिर्मंडल
✓ 4. मध्यमंडल

Question ID : **65497817820**
Chosen Option : **2**

Q.22 भारत के संविधान का कौन सा अनुच्छेद राष्ट्रपति द्वारा क्षमा आदि प्रदान किए जाने और कुछ मामलों में सजा को निलंबित, माफ या कम किए जाने की शक्ति को परिभाषित करता है?

Ans
✗ 1. अनुच्छेद 81
✗ 2. अनुच्छेद 55
✗ 3. अनुच्छेद 63
✓ 4. अनुच्छेद 72

Question ID : **65497817810**
Chosen Option : **4**

Q.23 पहाड़ी राज्यों में प्रधानमंत्री आवास योजना-ग्रामीण के तहत प्रदान की जाने वाली एकल सहायता राशि कितनी होती है?

Ans
✗ 1. ₹1.15 लाख
✗ 2. ₹1.50 लाख
✗ 3. ₹1.25 लाख
✓ 4. ₹1.30 लाख

Question ID : **65497815990**
Chosen Option : **4**

Q.24 **निम्नलिखित में से किस भारतीय निशानेबाज ने 2018 आइएसएसएफ (ISSF) जूनियर विश्व कप में 10 मीटर एयर राइफल श्रेणी में स्वर्ण पदक जीता?**

Ans
✗ 1. राही सरनोबत
✓ 2. इलावेनिल वलारिवन
✗ 3. अपराजिता सिंह
✗ 4. अनीसा सैयद

Question ID : **65497817803**
Chosen Option : **4**

Q.25 **1987 में, चौधरी देवी लाल ने _____ आंदोलन का नेतृत्व किया था।**

Ans
✗ 1. संघर्ष युद्ध
✗ 2. महा युद्ध
✓ 3. न्याय युद्ध
✗ 4. इंसाफ युद्ध

Question ID : **65497817811**
Chosen Option : **1**