Задания на использование массивов для решения геометрических задач

1. Дано N точек на плоскости. Найти:

а) все наборы точек, принадлежащих одной прямой;

б) все точки, которые находятся между наибольшим числом пар других точек;

в) все точки пересечения прямых, проходящих через все пары точек;

г) все четырехугольники, являющиеся выпуклыми, с вершинами в этих точках;

д) все четырехугольники с вершинами в этих точках, внутри которых находится наибольшее число точек;

е) треугольник с вершинами в этих точках, имеющий наибольшую площадь. Вывод вершин осуществить: 1) по часовой стрелке, 2) против часовой стрелки;

ж) треугольник с вершинами в этих точках, имеющий наименьший периметр. Вывод вершин осуществить: 1) по часовой стрелке, 2) против часовой стрелки;

з) все пары фигур с вершинами в этих точках, имеющих наибольшую площадь пересечения. Вывод вершин фигур осуществить: i) по часовой стрелке, ii) против часовой стрелки. Фигура: 1) треугольник, 2) прямоугольник, 3) квадрат. Рассматривать стороны фигур расположенными: А) параллельно, Б) произвольным образом;

и) для всех треугольников, образуемых любыми тремя точками, точки пересечения их медиан.

2. Даны N точек на плоскости. Определить, какая из прямых, проходящих через любую пару из этих точек, образует больший угол с осью $0x$.

3. Даны N точек на плоскости. Из некоторой точки A ко всем прямым, содержащим любую пару из этих точек, проводятся перпендикуляры. Определить, в каких случаях перпендикуляр попадает на отрезок, образуемый соответствующей парой точек, а в каких – на его продолжение.

4. Даны N точек на плоскости. Для всех треугольников, образуемых любыми тремя точками, найти точки, располагающиеся: а) на его сторонах, б) внутри него.

5. Даны N точек на плоскости. Для произвольной прямой найти все отрезки, определяемые парами заданных точек, которые она пересекает: а) вне концов отрезков, б) через один из концов отрезков.

6. Даны N точек на плоскости. Найти среди них такую точку, сумма расстояний от которой до остальных: а) минимальна, б) максимальна.

7. Даны N точек на плоскости. Найти среди них точки, являющиеся вершинами фигуры, содержащей максимальное число заданных точек. Фигура: а) равносторонний треугольник, б) ромб, в) прямоугольник, г) параллелограмм, д) прямоугольный треугольник, е) трапеция, ж) квадрат, з) 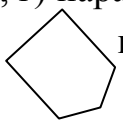 и) 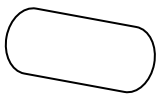 й) 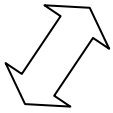 к) 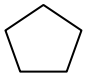 л) 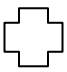
м) 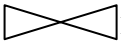 н) 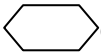 о) 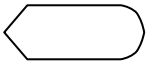

п) 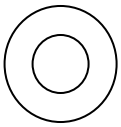 р) 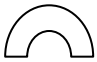 с) 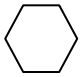 т) 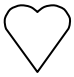 у) 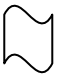 ф) 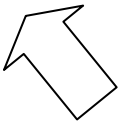 х) 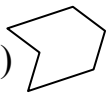 .

8. Даны N точек на плоскости. Любые 3 точки рассматриваются как вершины первого треугольника, а 3 другие – второго треугольника. Определить, находится ли первый

треугольник полностью во втором треугольнике, и если да, то найти площадь области, принадлежащей внешнему треугольнику и не принадлежащей внутреннему.

9. На плоскости задано множество точек A и множество прямых B. Найти две такие различные точки из A, чтобы проходящая через них прямая была параллельна наибольшему количеству прямых из B.

10. Дана матрица A размера $n \times n$ с положительными элементами. Найти среди элементов матрицы тройки таких элементов (a_{ji-1}, a_{ji}, a_{ji+1}), чтобы существовал треугольник со сторонами, равными этим числам.

11. Даны N точек на плоскости. Для всех треугольников, образуемых любыми тремя точками, определить, является ли треугольник: а) равносторонним, б) равнобедренным, в) прямоугольным, г) остроугольным, д) тупоугольным.

12. Задано множество прямых на плоскости (коэффициентами уравнений $Ax + By + C = 0$). Подсчитать количество разных точек пересечения этих прямых. Определить все пары пересекающихся прямых, а также совпадающие прямые. Для каждой точки пересечения указать, какому количеству прямых она принадлежит.

13. Рассматривая точки пересечения прямых, проходящих через любую пару из заданных N точек на плоскости, определить принадлежность кругу радиуса R: а) с центром в точках пересечения максимального количества точек из N заданных, б) с центром в точках пересечения максимального количества этих точек пересечения, в) с центром в точках из N заданных максимального количества точек пересечения.

14. Выбрать из всех прямых, проходящих через любую пару из заданных N точек на плоскости, подходящие условию: а) перпендикулярность максимальному числу прямых, б) расстояние до параллельных прямых попадает в заданный диапазон, в) пары прямых, образующие между собой больший угол, г) содержащие максимальное число из заданных N точек.

Архипов Михаил Юрьевич	**1зii2А**		**Михайлов Александр Алексеевич**	**14 г**
Бабкин Иван Анатольевич	**14 в**		**Мокрополова Вероника Андреевна**	**1 е 2**
Баязитов Олег Олегович	**7 с**		**Новокрещенов Демьян Кириллович**	**7 р**
Бикчурин Алексей Ильдарович	**7 п**		**Плюснина Екатерина Юрьевна**	**7 т**
Гелета Анна Игоревна	**1зi1Б**		**Подлесных Владислав Владимирович**	**13 б**
Горбанев Александр	**7 л**		**Самойлов Дмитрий Игоревич**	**7 к**
Давтян Самвел Давитович	**14 б**		**Семенов Алексей Дмитриевич**	**7 й**
Квитко Дмитрий Витальевич	**7 м**		**Сиротин Павел Олегович**	**13 в**
Кнауб Клементина Владимировна	**7 и**		**Скворцов Андрей Олегович**	**7 н**
Ковтун Александр Сергеевич	**13 а**		**Тарабурин Александр Павлович**	**1зi2Б**
Куликов Дмитрий Андреевич	**7 з**		**Труфанов Владислав Романович**	**7 о**
Лебедев Павел Константинович	**7 ф**		**Шериева Ангелина Михайловна**	**7 ч**
Ленина Марина Руслановна	**8**		**Ширнин Кирилл Витальевич**	**1зii3Б**
Литвинчук Ярослав Денисович	**1зi3А**		**Шугаипов Руслан Рамилевич**	**14 а**