Министерство науки и высшего образования
Федеральное государственное бюджетное образовательное
учреждение высшего образования
“Московский государственный технический университет
имени Н.Э. Баумана
(национальный исследовательский университет)”
(МГТУ им. Н.Э. Баумана)

Факультет “Фундаментальные науки”
Кафедра “Высшая математика”

# Отчёт
# по учебной практике
# за 3 семестр 2020—2021 гг.

Руководитель практики,
ст. преп. кафедры ФН1 _____ Кравченко О.В.
*(подпись)*

студент группы ФН1–31 _____ Хасан Хусейн Али А.М.
*(подпись)*

Москва,
2020 г.

# Содержание

**1 Цели и задачи практики** **3**
1.1 Цели . . . . . 3
1.2 Задачи . . . . . 3
1.3 Индивидуальное задание . . . . . 3

**2 Отчёт** **4**

**3 Индивидуальное задание** **5**
3.1 Ряды Фурье и интегральное уравнение Вольтерры. . . . . 5

**Список литературы** **9**

# 1 Цели и задачи практики

## 1.1 Цели

— развитие компетенций, способствующих успешному освоению материала бакалавриата и необходимых в будущей профессиональной деятельности.

## 1.2 Задачи

1. Знакомство с теорией рядов Фурье, и теорией интегральный уравнений.
2. Развитие умения поиска необходимой информации в специальной литературе и других источниках.
3. Развитие навыков составления отчётов и презентации результатов.

## 1.3 Индивидуальное задание

1. Изучить способы отображения математической информации в системе вёртски LaTeX.https://ww
2. Изучить возможности системы контроля версий Git.
3. Научиться верстать математические тексты, содержащие формулы и графики в системе LaTeX. Для этого, выполнить установку свободно распространяемого дистрибутива TeXLive и оболочки TeXStudio.
4. Оформить в системе LaTeXтиповые расчёты по курсе математического анализа согласно своему варианту.
5. Создать аккаунт на онлайн ресурсе GitHub и загрузить исходные tex–файлы и результат компиляции в формате pdf.
6. Решить индивидуальное домашнее задание согласно своему варианту, и оформить решение с учётов пп. 1—4.

## 2 Отчёт

Интегральные уравнения имеют большое прикладное значение, являясь мощным орудием исследования многих задач естествознания и техники: они широко используются в механике, астрономии, физике, во многих задачах химии и биологии. Теория линейных интегральных уравнений представляет собой важный раздел современной математики, имеющий широкие приложения в теории дифференциальных уравнений, математической физике, в задачах естествознания и техники. Отсюда владение методами теории дифференциальных и интегральных уравнений необходимо приклажному математику, при решении задач механики и физики.

# 3 Индивидуальное задание

## 3.1 Ряды Фурье и интегральное уравнение Вольтерры.

**Задача № 1.**

**Условие.** Разложить в ряд Фурье заданную функцию $f(x)$, построить графики $f(x)$ и суммы ее ряда Фурье. Если не указывается, какой вид разложения в ряд необходимо представить, то требуетчя разложить функцию либо в общий тригонометрический ряд Фурье, либо следует выбрать оптимальный вид разложения в зависимости от данной функции.

$$f(x) = \begin{cases} -1-x, & -1 < x \leqslant 0, \\ 1-x, & 0 < x \leqslant 1. \end{cases}$$

**Решение.**

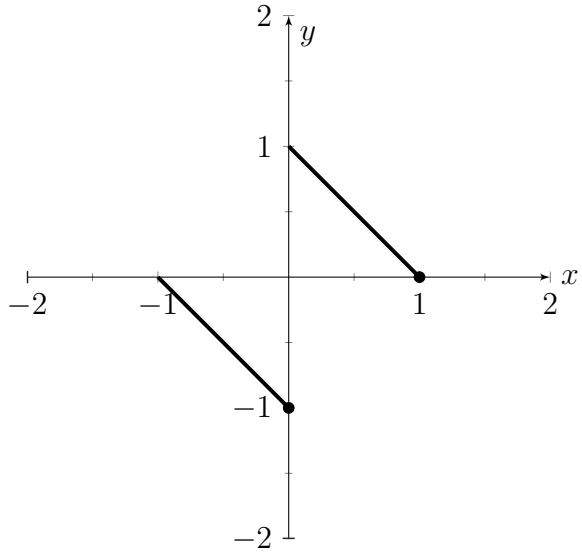


Построим общий тригонометрический ряд Фурье вида

$$f(x) = \frac{a_0}{2} + \sum_{n=1}^{\infty} \left(a_n \cos(n\omega x) + b_n \sin(n\omega x)\right), \quad \text{где}\, \omega = \frac{2\pi}{T},\ T = 2.$$

Вычислим коэффициенты

$$\begin{aligned}
a_0 &= \int_{-1}^{0} (-1-x)\,dx + \int_{0}^{1} (1-x)\,dx = \left(-x - \frac{x^2}{2}\right)\Bigg|_{-1}^{0} + \left(x - \frac{x^2}{2}\right)\Big|_0^1 = 0, \\
a_n &= \int_{-1}^{0} (-1-x)\cos \pi n x\,dx + \int_{0}^{1} (1-x)\cos \pi n x\,dx = \\
&= -\frac{\sin \pi n x}{\pi n}\Bigg|_{-1}^{0} - \left(\frac{x \sin \pi n x}{\pi n} + \frac{\cos \pi n x}{\pi^2 n^2}\right)\Bigg|_{-1}^{0} + \frac{\sin \pi n x}{\pi n}\Bigg|_{0}^{1} - \left(\frac{x \sin \pi n x}{\pi n} + \frac{\cos \pi n x}{\pi^2 n^2}\right)\Bigg|_{0}^{1} = 0 \\
b_n &= \int_{-1}^{0} (-1-x)\sin \pi n x\,dx + \int_{0}^{1} (1-x)\sin \pi n x\,dx = \\
&= \frac{\cos \pi n x}{\pi n}\Big|_{-1}^{0} + \left(x\frac{\cos \pi n x}{\pi n} - \frac{\sin \pi n x}{\pi^2 n^2}\right)\Bigg|_{-1}^{0} - \frac{\cos \pi n x}{\pi n}\Bigg|_{0}^{1} + \left(x\frac{\cos \pi n x}{\pi n} - \frac{\sin \pi n x}{\pi^2 n^2}\right)\Bigg|_{0}^{1} = \frac{2}{\pi n}
\end{aligned}$$

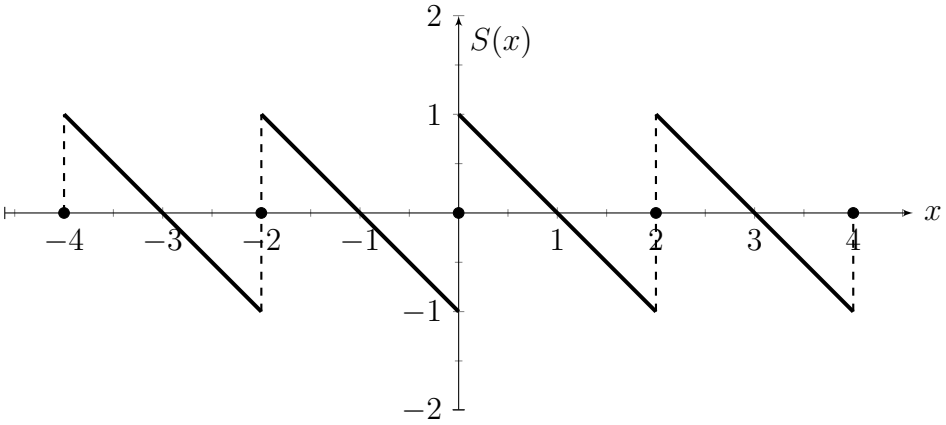

Применив теорему Дирихле о поточечной сходимости ряда Фурье, видим, что построенный ряд Фурье сходится к периодическому (с периодом $T = 2$) продолжению исходной функции при всех $x \neq 2n$, и $S(2n) = 0$ при $n = 0, \pm 1, \pm 2, \ldots$, где $S(x)$ — сумма ряда Ферье. График функции $S(x)$ имеет следующий вид

**Ответ:**

$$f(x) = \sum_{n=1}^{\infty} \left[ \frac{2}{\pi n} \sin \pi n x \right], x \neq 2n;$$
$$S(2n) = 0, \text{ при } n \in \mathbb{Z}.$$

## Задача № 2.

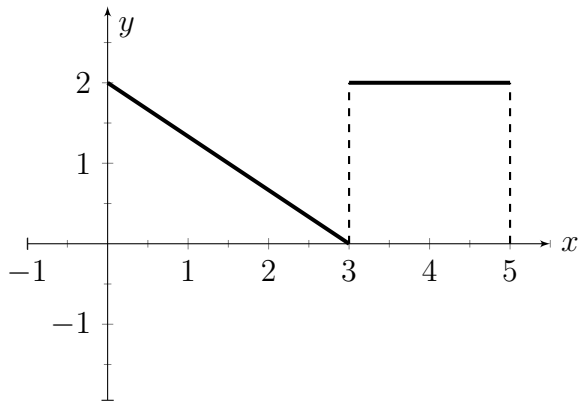

**Условие.** Для заданной графически функции $y(x)$ построить ряд Фурье в комплексной форме, изобразить график суммы построенного ряда

**Решение.**

Ряд Фурье в комплексной форме имеет следующий вид

$$f(x) = \sum_{n=-\infty}^{\infty} c_n e^{i\omega n x}, \quad c_n = \frac{1}{T} \int_a^b f(x) e^{-i\omega n x} dx, \, \omega = \frac{2\pi}{T}.$$

В нашем примере $a=0, b=5, T=5, \omega=2\pi/5$, найдем коэффицинеты $c_n$, $n=0,\pm1,\pm2,\ldots$ где $\omega=2\pi/T$, $T=5$.

$$
\begin{aligned}
c_0 &= \frac{1}{5}\left(\int\limits_0^3\left(2-\frac{2}{3}x\right)dx+\int\limits_3^5 2dx\right)=\frac{7}{5},\\
c_n &= \frac{1}{5}\left(\int\limits_0^3\left(2-\frac{2}{3}\right)e^{-i\omega nx}dx+\int\limits_3^5 2e^{-i\omega nx}dx\right)=\\
&= \frac{1}{5}\left(\frac{5i}{2\pi n}\left[\left(2-\frac{2}{3}x\right)e^{-i\omega nx}+\frac{5i}{3\pi n}e^{-i\omega nx}\right]\Bigg|_0^3+\frac{5i}{\pi n}e^{-i\omega nx}\Bigg|_3^5\right)=\\
&= \frac{i}{\pi n}e^{-3i\omega n}+\frac{5}{6\pi^2n^2}\left(1-e^{-3i\omega n}\right)=\\
&= \frac{1}{\pi n}\left(\frac{5}{6\pi n}-\frac{5}{6\pi n}\cos\frac{6\pi n}{5}-\sin\frac{6\pi n}{5}\right)-\frac{i}{\pi n}\left(\cos\frac{6\pi n}{5}-\frac{5}{6\pi n}\sin\frac{6\pi n}{5}\right).
\end{aligned}
$$

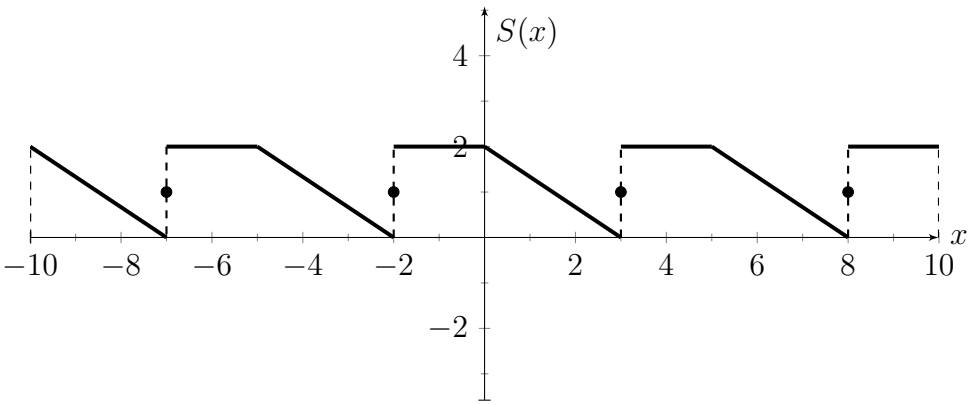

Применив теорему Дирихле о поточечной сходимости ряда Фурье, видим, что построенный ряд Фурье сходится к периодическому (с периодом $T=5$) продолжению исходной функции при всех $x\neq 3n+5$, и $S(3n+5)=1$ при $n=0,\pm1,\pm2,\ldots$, где $S(x)$ — сумма ряда Фурье. График функции $S(x)$ имеет вид

**Ответ:**

$$
f(x)=\sum_{n=-\infty}^{\infty}\left[\frac{1}{\pi n}\left(\frac{5}{6\pi n}-\frac{5}{6\pi n}\cos\frac{6\pi n}{5}-\sin\frac{6\pi n}{5}\right)-\frac{i}{\pi n}\left(\cos\frac{6\pi n}{5}-\frac{5}{6\pi n}\sin\frac{6\pi n}{5}\right)\right]e^{\frac{i2\pi nx}{5}},\ x\neq 3n+5;
$$

$S(3n+5)=1,\quad$ при $n\in\mathbb{Z}$.

## Задача № 3.

**Условие.**

Найти резольвенту для интегрального уравнения Вольтерры со следующим ядром

$$
K(x,t)=\frac{t^2-t+1}{x^2-x+1}.
$$

**Решение.**

Запишем интегральное уравнение Вольтерры

$$
y(x)=x^3+\int\limits_0^x xy(t)dt.
$$

Из рекурентных соотношений получаем

$$
\begin{aligned}
K_1(x,t) &= \frac{t^2-t+1}{x^2-x+1}, \\
K_2(x,t) &= \int\limits_t^x K(x,s)K_1(s,t)ds = \int\limits_t^x \frac{s^2-s+1}{x^2-x+1}\cdot\frac{t^2-t+1}{s^2-s+1}ds = \frac{t^2-t+1}{x^2-x+1}\cdot(x-t), \\
K_3(x,t) &= \int\limits_t^x K(x,s)K_2(s,t)ds = \int\limits_t^x \frac{s^2-s+1}{x^2-x+1}\cdot\frac{t^2-t+1}{s^2-s+1}\cdot(s-t)ds = \frac{t^2-t+1}{x^2-x+1}\cdot\frac{(x-t)^2}{2}. \\
K_j(x,t) &= \frac{t^2-t+1}{x^2-x+1}\cdot\frac{(x-t)^{j-1}}{(j-1)!}, \quad j=\mathbb{N}.
\end{aligned}
$$

Подставляя это выражение для итерированных ядер, найдем резольвенту

$$
R(x,t,\lambda) = \frac{t^2-t+1}{x^2-x+1}\sum_{j=1}^{\infty}\frac{\lambda^{j-1}}{(j-1)!}\cdot(x-t)^{j-1}, \quad j=1,2,\ldots
$$

# Список литературы


[1] Львовский С.М. Набор и вёрстка в системе LaTeX, 2003.

[2] Краснов М.Л., Киселев А.И., Макаренко Г.И. Интегральные уравнения. М.: Наука, 1976.

[3] Васильева А. Б., Тихонов Н. А. Интегральные уравнения. — 2-е изд., стереотип. — М: ФИЗМАТЛИТ, 2002.