Нижегородский государственный университет имени Н. И. Лобачевского
Радиофизический факультет

Отчет по лабораторной работе №2

Исследование принципов статического управления электронным потоком в триоде

Выполнили студенты 440 группы
Карусевич А.А., Разова А.А.

Нижний Новгород, 2020

1. Теоретическая часть

1.1. Устройство и принцип работы триода

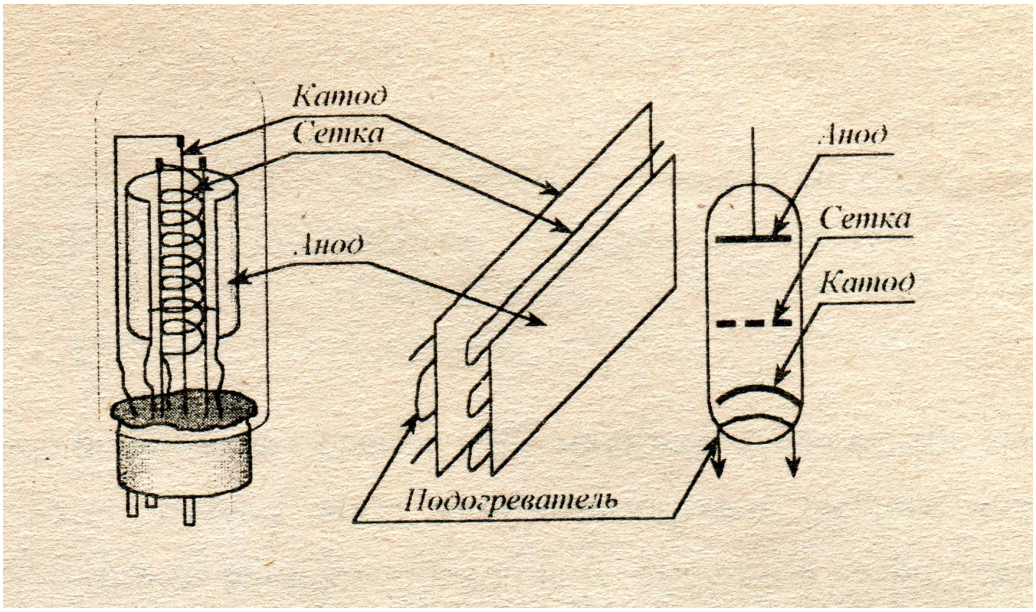

Рис. 1: Конструкция триода

Триод отличается от диода наличием дополнительного электрода - сетки, расположенной между катодом и анодом. Поэтому анодный ток триода J_a может управляться не только изменением потенциала анода U_a, но и изменением потенциала сетки U_c, т.е

$$J_a = J_a(U_c, U_a). \tag{1}$$

Триод является усилителем тока, а при определенных условиях, - и напряжения. Основным рабочим режимом триода является, как и в диоде, режим ограничения тока пространственным зарядом.

1.2. Вольт-амперные характеристики триода

Для описания свойств триода необходимо знать зависимости сеточного и анодного токов от подаваемых напряжений:

$$J_a = J_a(U_c, U_a). \tag{2}$$

$$J_c = J_c(U_c, U_a). \tag{3}$$

Наиболее важной для практических приложений является зависимость для анодного тока. Поскольку она является двумерной, для ее описания используют две одномерные зависимости:

$$J_a = J_a(U_a), U_c = const \tag{4}$$

и

$$J_a = J_a(U_c), U_a = const \tag{5}$$

Первая зависимость называется анодной характеристикой, вторая анодно-сеточной.

Можно показать, что для поля электродов плоского триода:

$$E_{\text{эл}} = \frac{U_c + DU_a}{d_{kc}[1 + D(1 + d_{ca}/d_{kc})]}, \tag{6}$$

где

$$D \approx \frac{s}{2\pi d_{ca}} \ln \frac{s}{2\pi\rho} \tag{7}$$

Коэффициент D определяет ту часть электрического поля вблизи катода, которая обусловлена присутствием анода и связана с "провисанием"потенциала U_a через промежутки между витками сетки. Чем теснее расположены витки и чем толще проволока сетки, тем меньше D. Это позволяет назвать D проницаемостью сетки. Обычно $D \ll 1$, поэтому можно приближенно положить

$$E = \frac{1}{d_{kc}}(U_c + DU_a) \tag{8}$$

Тогда катодный ток в плоском триоде:

$$J_k = \frac{4}{9}\varepsilon_0\sqrt{2\eta}S_a\frac{(U_c + DU_a)^{3/2}}{d_{kc}^2}, \tag{9}$$

или в общем случае

$$J_k = P(U_c + DU_a)^{3/2}, \tag{10}$$

где P-превеанс триода.

1.3. Параметры триода

Триод принято характеризовать тремя параметрами. Величина

$$S = \left.\frac{\partial J_a}{\partial U_c}\right|_{U_a}, \tag{11}$$

является отношением бесконечно малых приращений анодного тока и напряжения на сетке и называется крутизной триода.

Параметр

$$R = \left.\frac{\partial U_a}{\partial J_a}\right|_{U_c}, \tag{12}$$

называется внутренним сопротивлением. Геометрически этот параметр характеризует наклон анодных характеристик триода, т.е. кривых, выражающих зависимость анодного тока от анодного напряжения при постоянном потенциале сетки.

Важным свйством триода, определяющим его способность усиливать напряжение является то, что малые изменения потенциала сетки эквивалентны в смысле воздействия на анодный ток большим изменениям потенциала анода, т.к. анод экранирован сеткой от катода и расположен от последнего дальше, чем сетка. Это свойство характеризуется коэффициентом усиления по напряжению:

$$\mu = \left.\frac{\partial U_a}{\partial U_c}\right|_{J_a}, \tag{13}$$

Статические параметры не являются независимыми, а связаны соотношением:

$$\mu = S \cdot R_i, \tag{14}$$

которое называется внутренним уравнением триода.

2. Экспериментальная часть

2.1. Экспериментальная установка

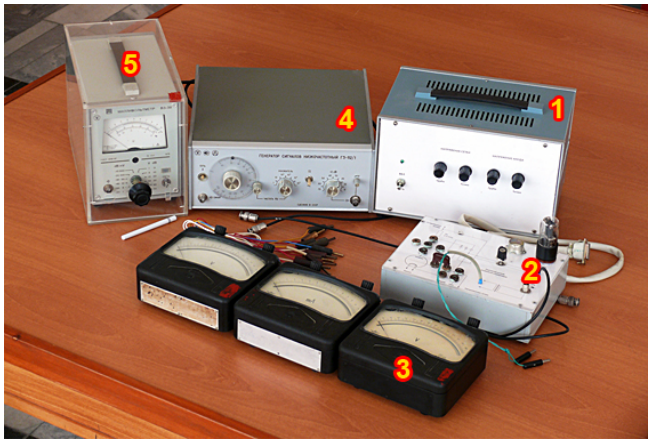

Рис. 2: Схема экспериментальной установки

Схема установки:

Блок режимов (1) обеспечивает требуемые напряжения на электродах исследуемой электронной лампы-триода. Исследуемый триод размещается на верхней панели измерительного блока (2), там же расположены элементы коммутации, позволяющие изменять

схему включения триода. Для контроля режима лампы по постоянному току используются стрелочные лабораторные вольтметры и миллиамперметр ЛМ-1 (3). Звуковой генератор Г3-112 (4) обеспечивает подачу переменного напряжения для реализации метода переменной составляющей. Для измерения значений переменного напряжения используется аналоговый милливольтметр переменного тока В3-38 (5).

2.2.

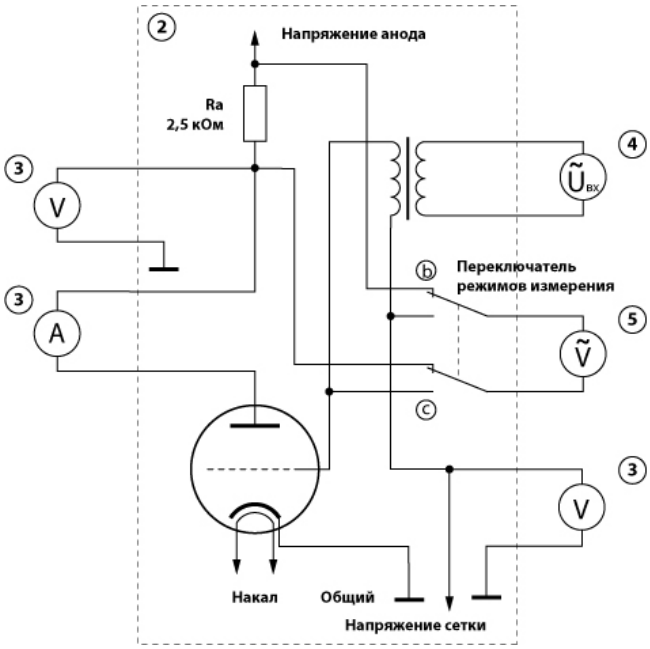

Рис. 3: К заданию 1

Задание 1

Проведите измерения следующих зависимостей:

а) Ia = f(Uc) при Ua = 220 В;

б) Ia = f(Uc) при Ua = 150 В;

в) S = f(Uc) при Ua = 220 В;

г) S = f(Ua) при Uc = -8 В.

2.3.

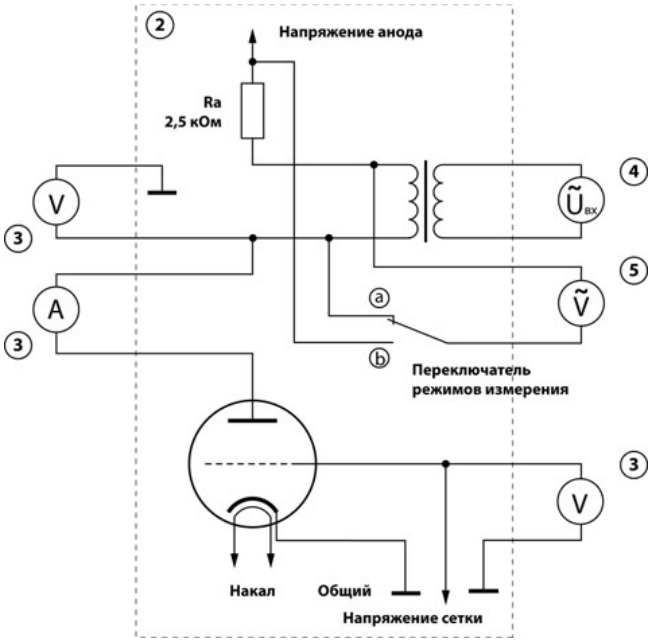

Рис. 4: К заданию 2

Задание 2

Проведите измерения следующих зависимостей:

а) Ia = f(Ua) при Uc = - 8 В;

б) Ia = f(Ua) при Uc = - 6 В;

в) Ri = f(Ua) при Uc = - 8 В;

г) Ri = f(Uc) при Ua = 220 В.

2.4. Задание 3

По результатам измерений постройте графики зависимости от напряжения на сетке и на аноде лампы:

а)

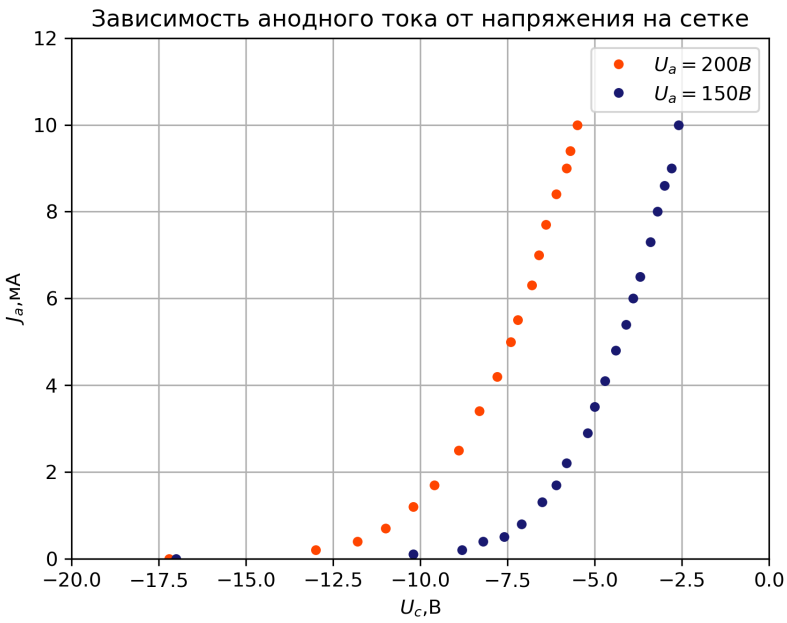

Рис. 5

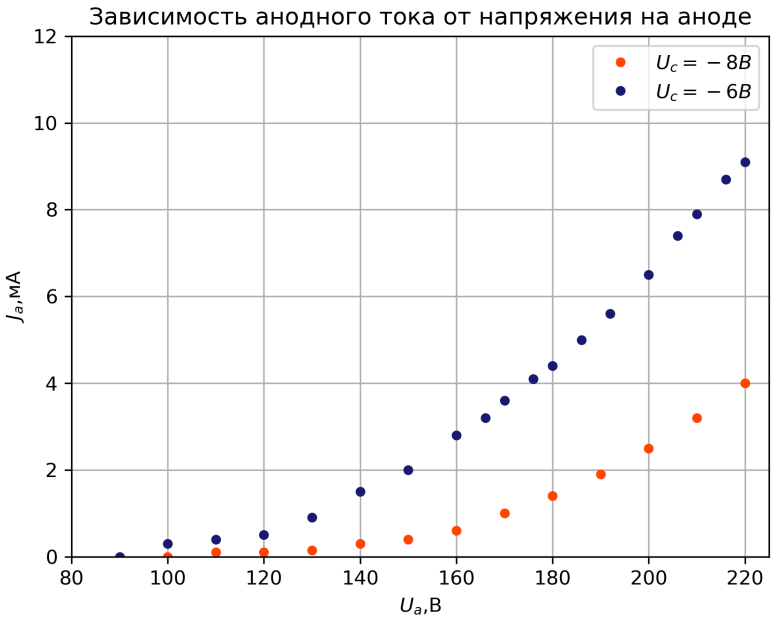

Рис. 6

анодного тока

б)

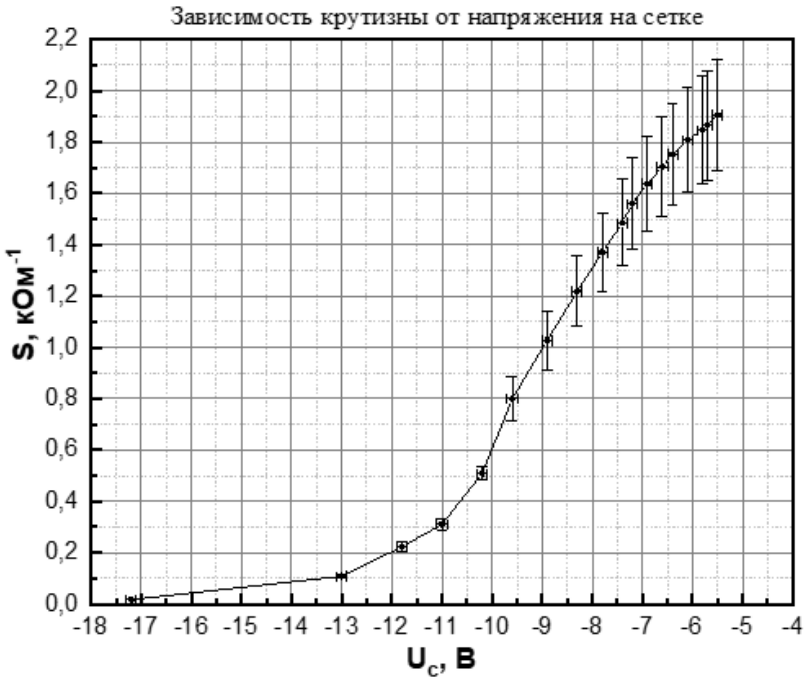

Рис. 7

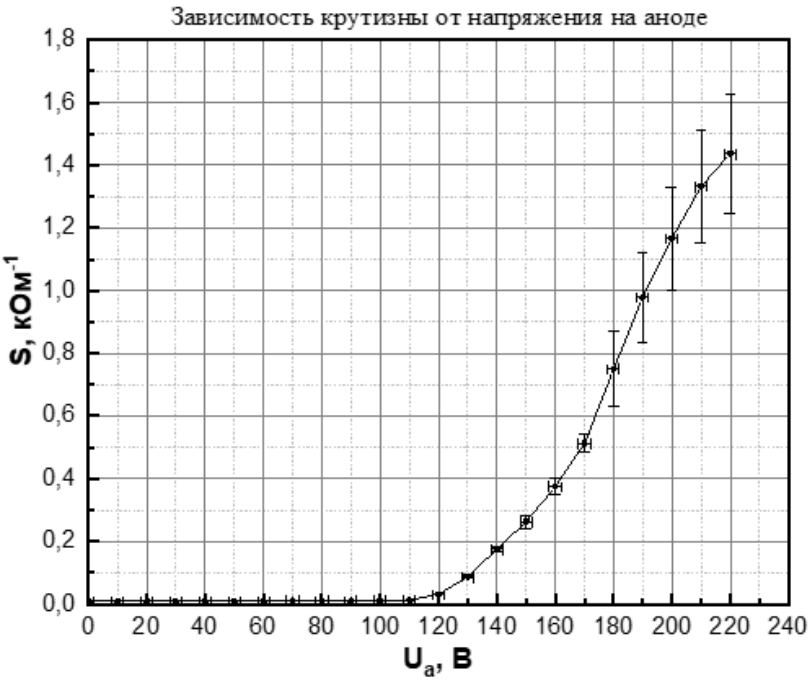

Рис. 8

крутизны

в)

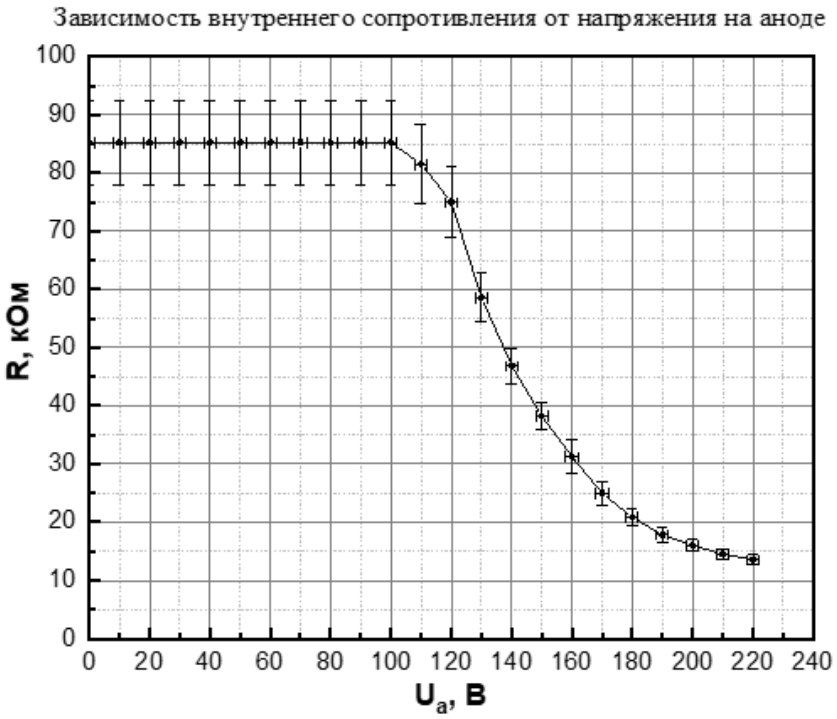

Рис. 9

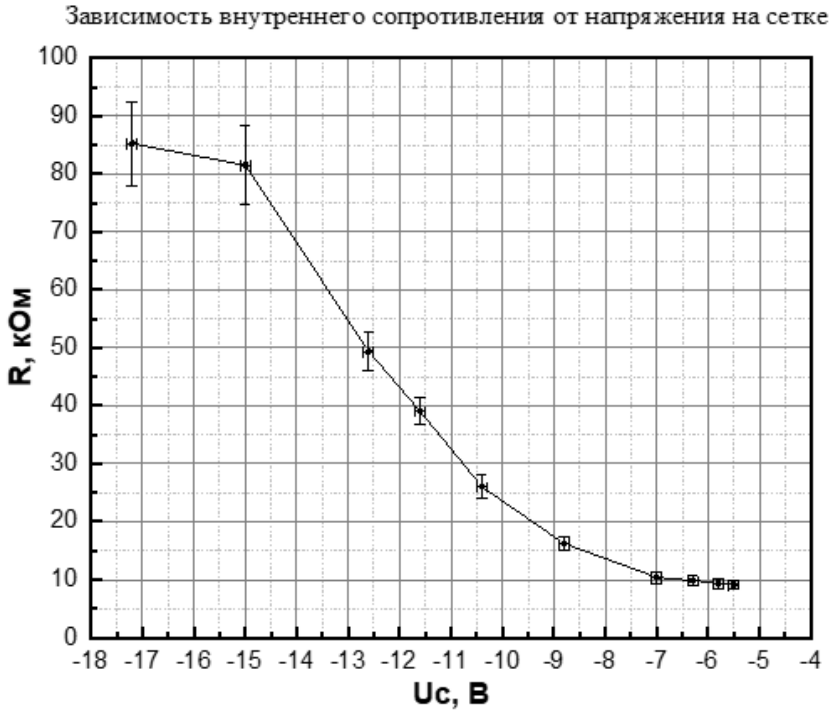

Рис. 10

внутреннего сопротивления

г)

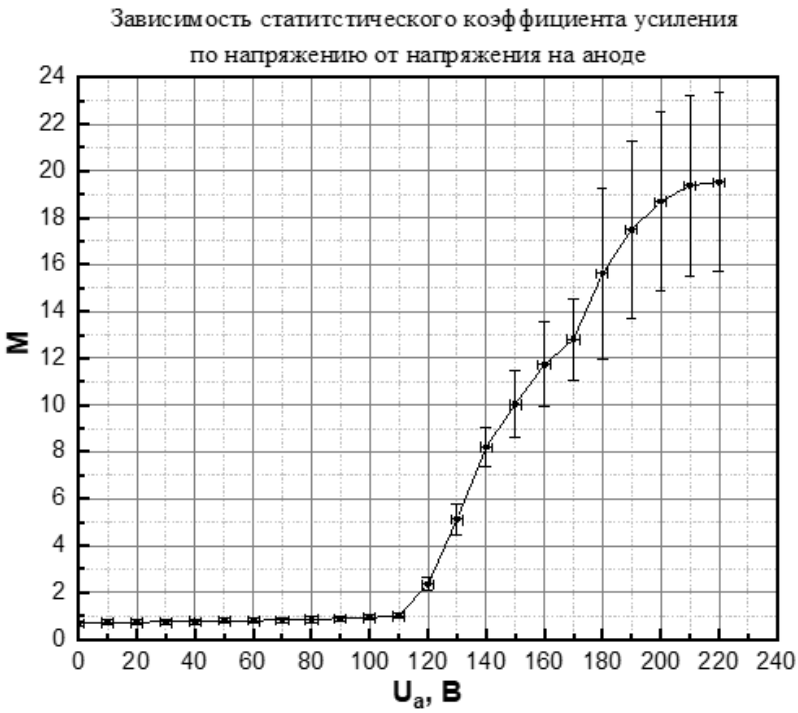

Рис. 11

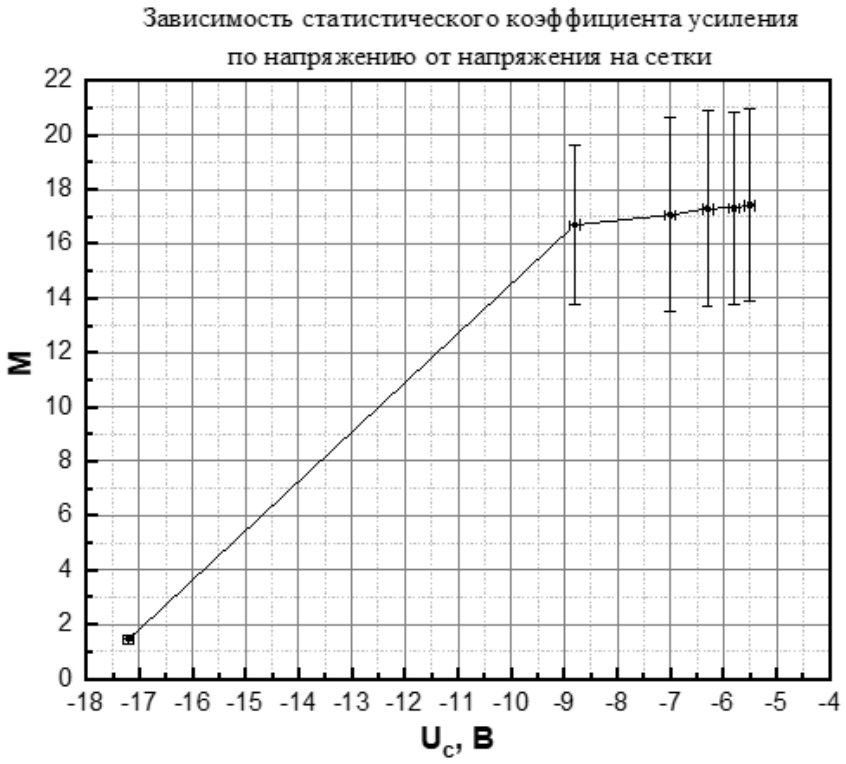

Рис. 12

статического коэффициента усиления по напряжению

Погрешность анодного напряжения $\Delta U_a = 2B$.

Погрешность анодного тока $\Delta J_a = 0.1mA$.

Погрешность сеточного напряжения $\Delta U_c = 0.1B$.

Формулы для рассчета погрешности крутизны:

$$S = \frac{U_{out}}{U_{in}} \frac{1}{R_a},$$
$$\Delta S = \frac{1}{R_a U_{in}} (\Delta U_{out} + \frac{U_{out}}{U_{in}} \Delta U_{in}).$$

и внутреннего сопротивления:

$$R = \frac{U_{in}}{U_{out}} R_a,$$
$$\Delta R = \frac{R_a}{U_{out}} (\Delta U_{in} + \frac{U_{in}}{U_{out}} \Delta U_{out}).$$