ЖУРНАЛ

МАТЕМАТИКА

ВЫПУСК 3

4 КЛАСС

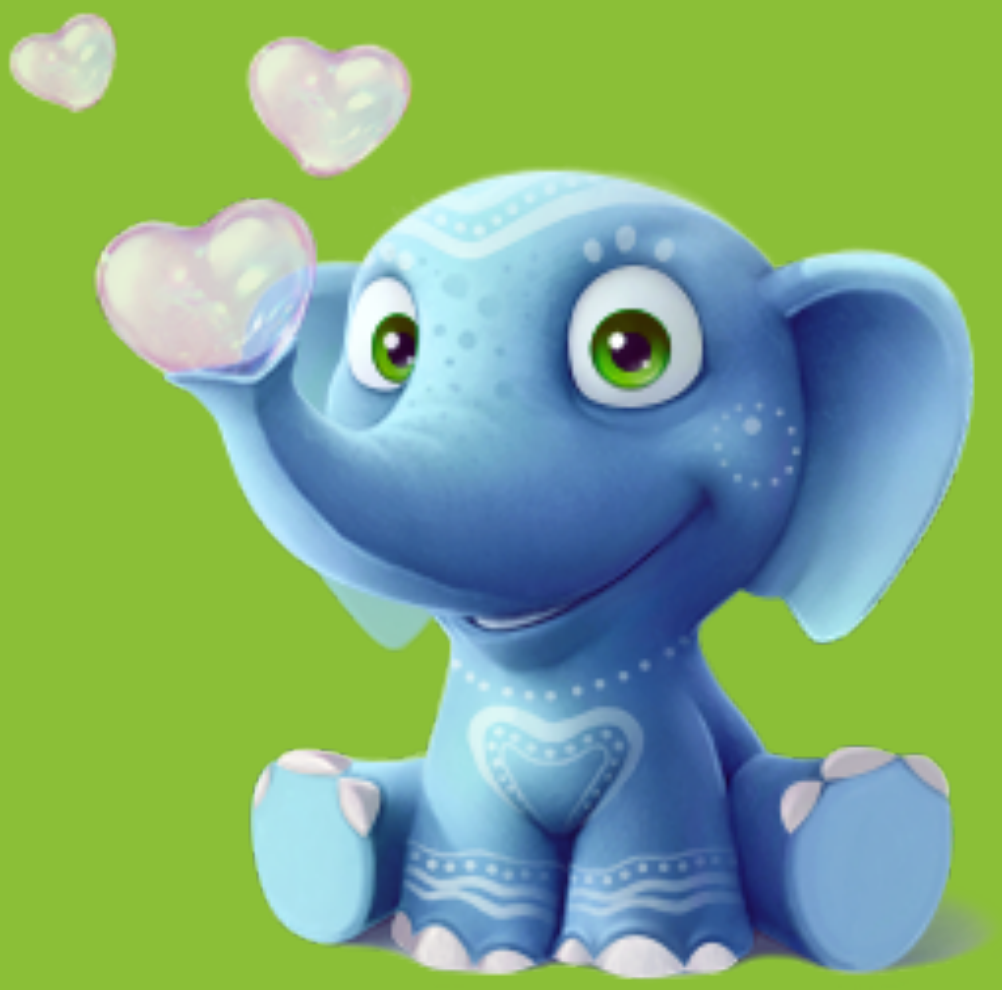

Ульяшева Ирина

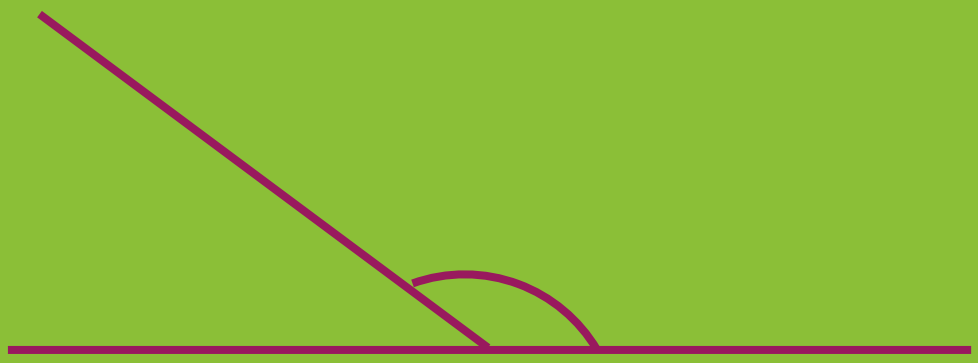

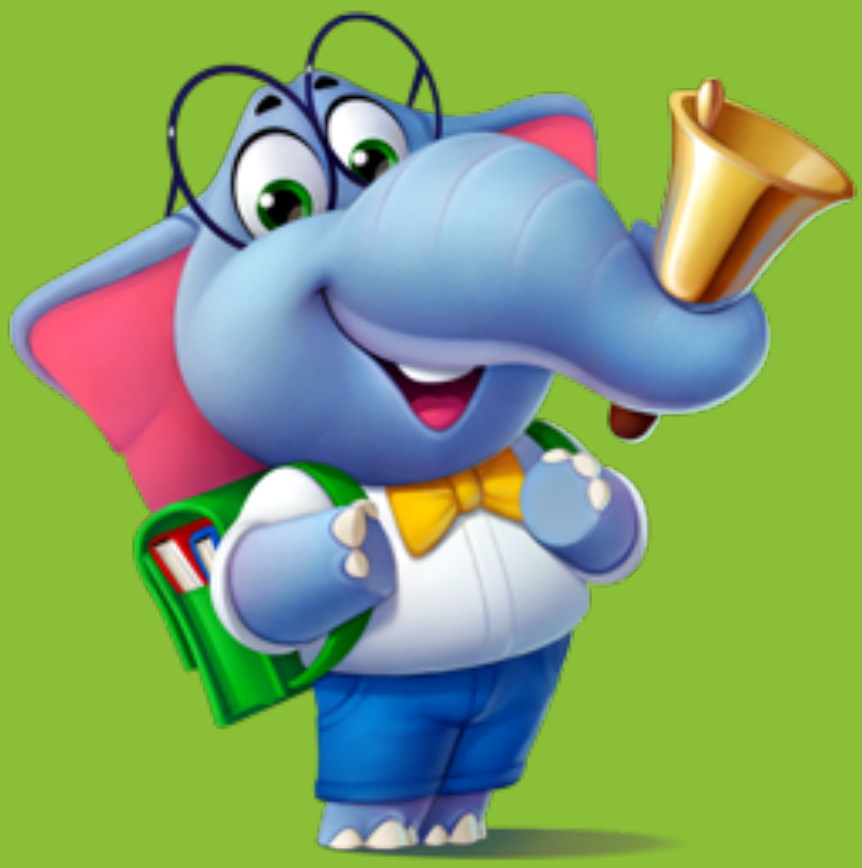

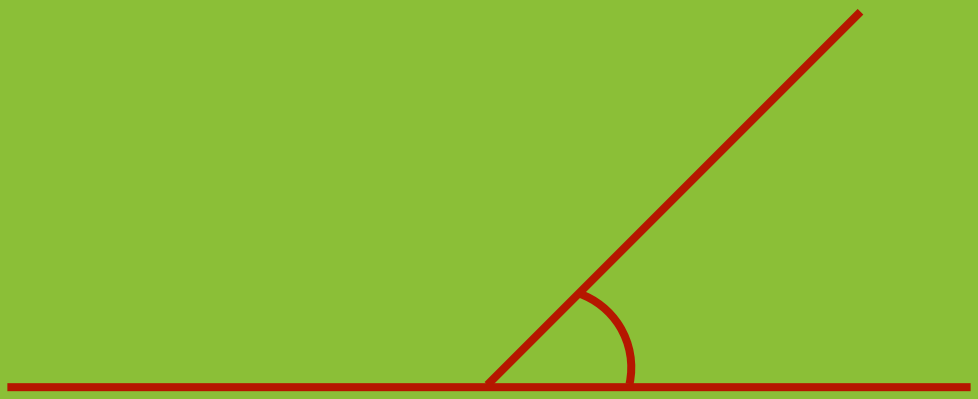

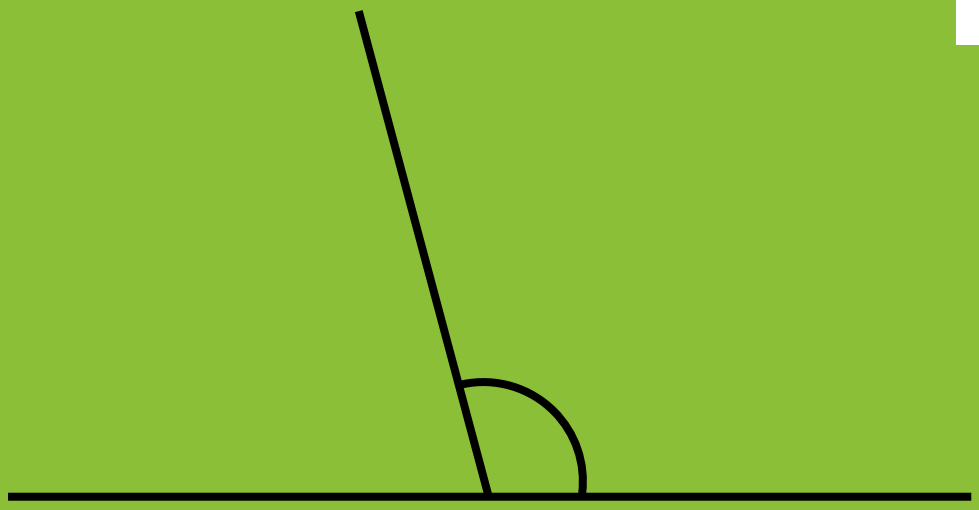

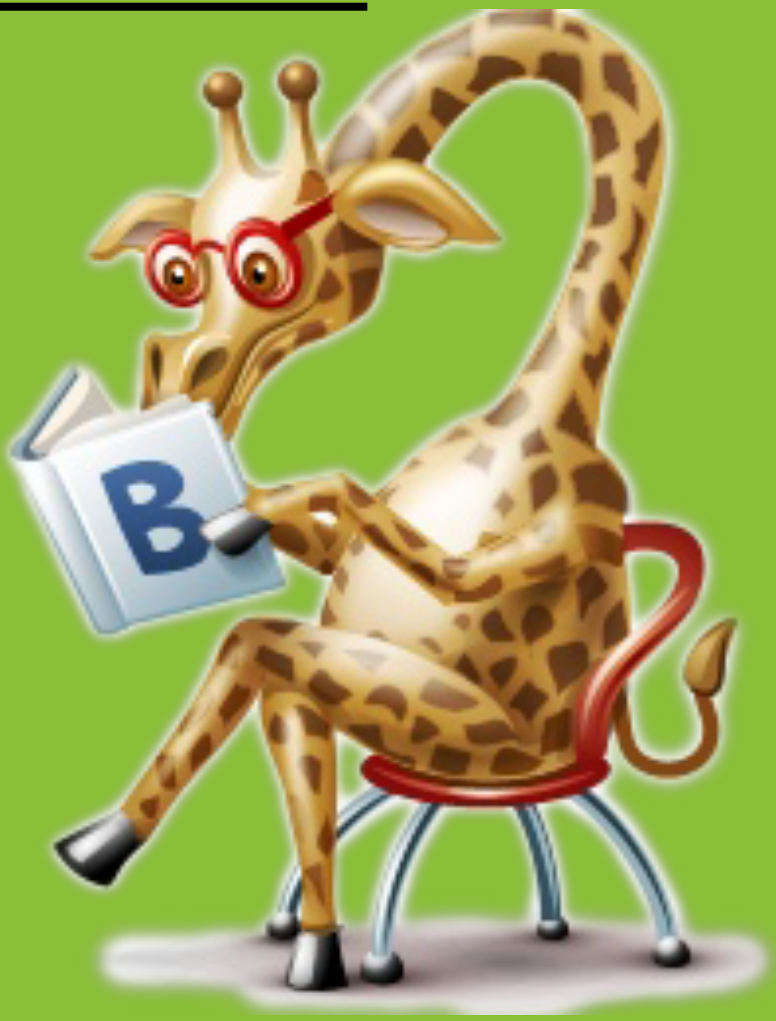

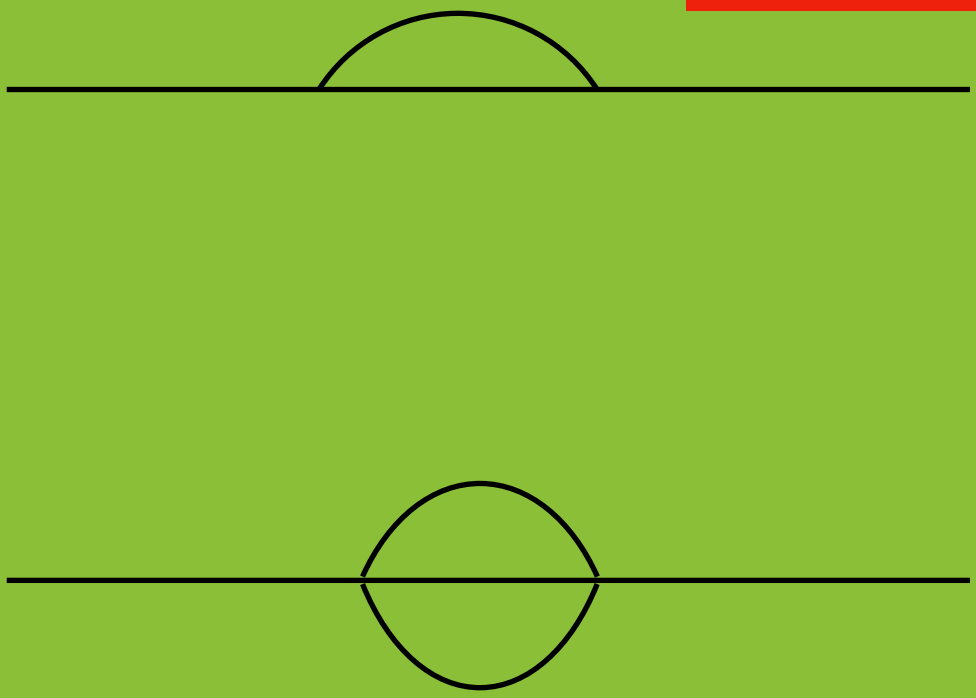

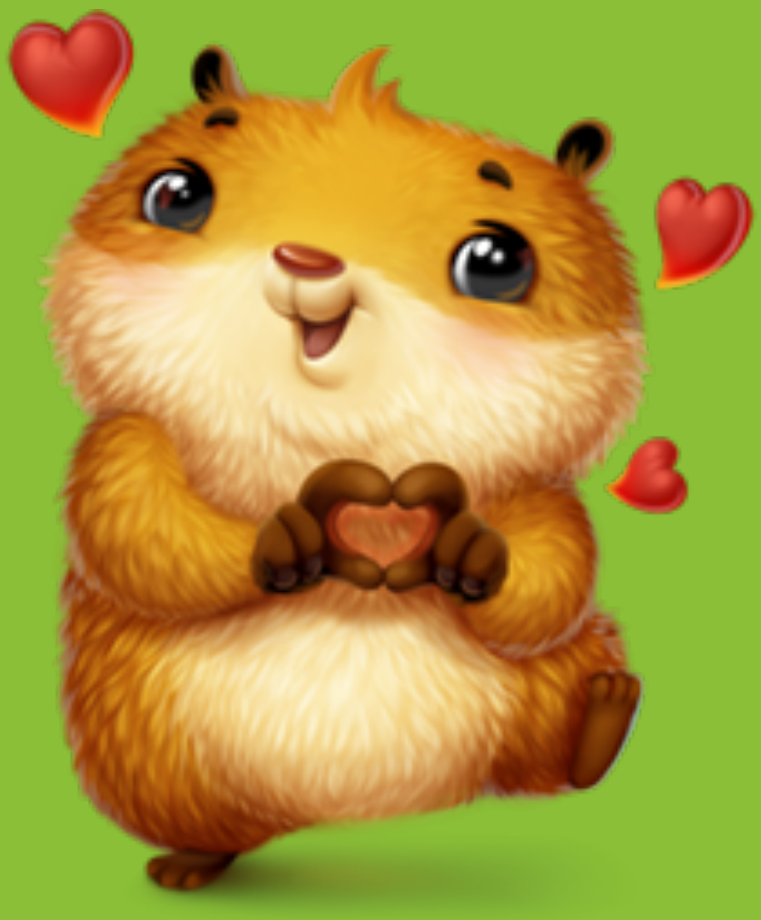

С помощью транспортира измерь углы и запиши их значение

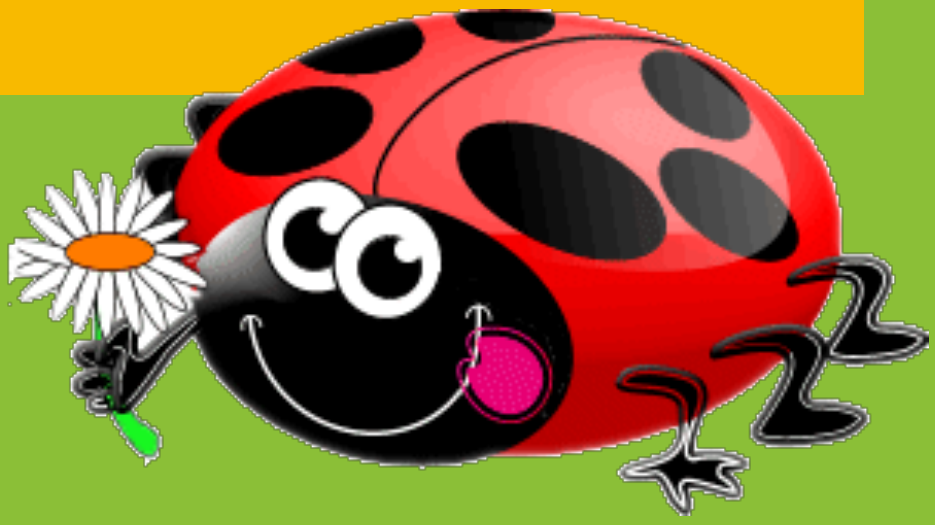

35 жучков гуляли, а 5/6 летели домой. Сколько жучков летели домой?

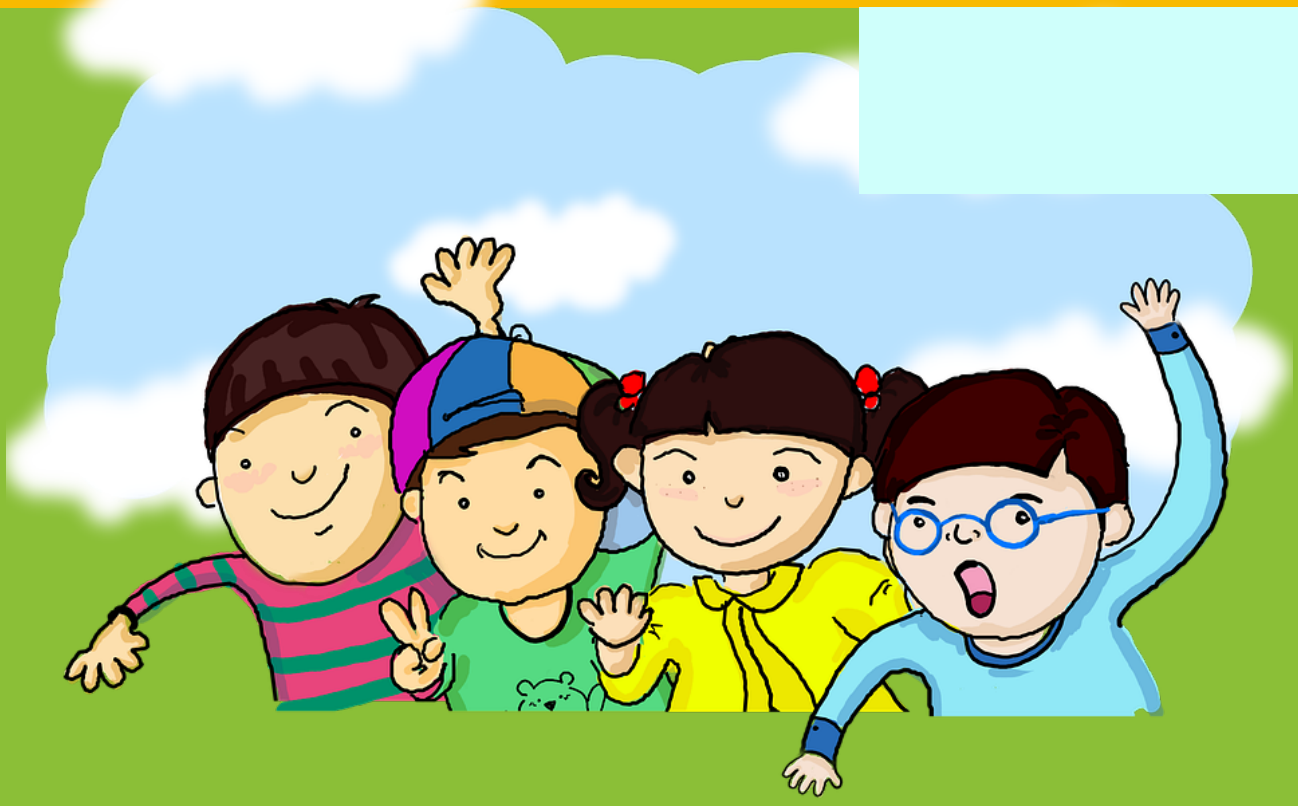

30 человек гуляли улице. 5/6 уже шли домой. Сколько человек шли домой?

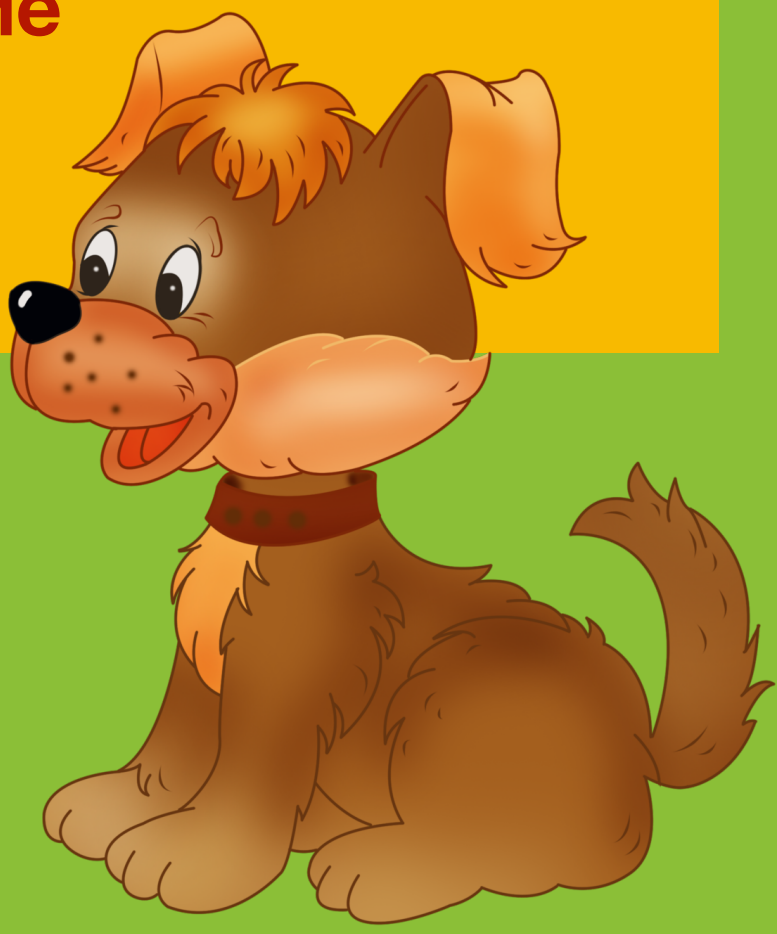

Построить угол, который равен 5/6 угла 360º

Решить уравнение

35 + (y*5) = 65

Разгадай ребусы!

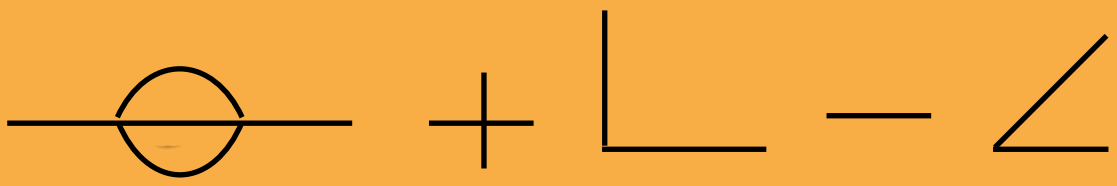

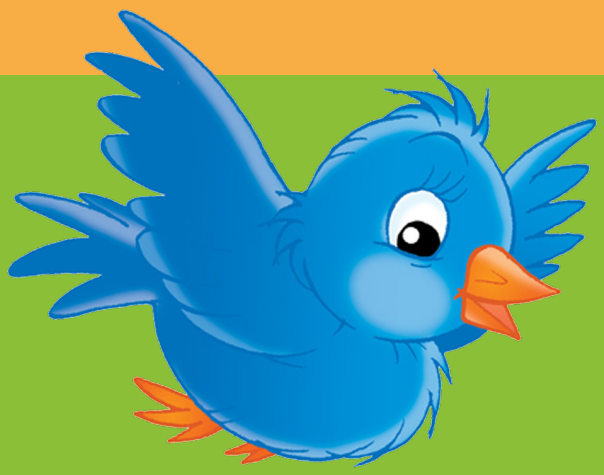

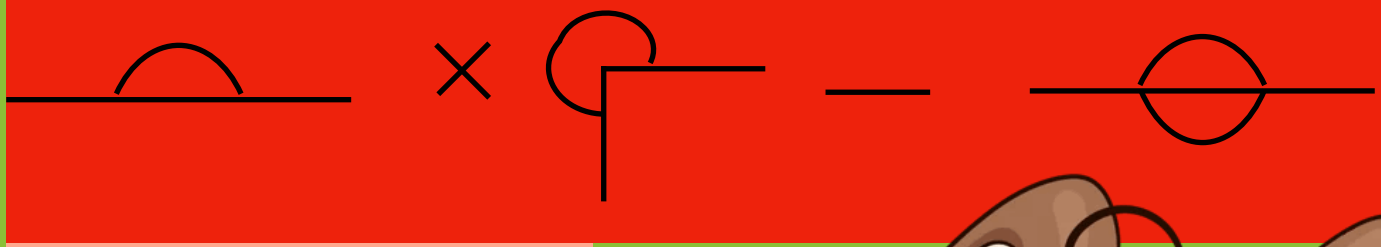

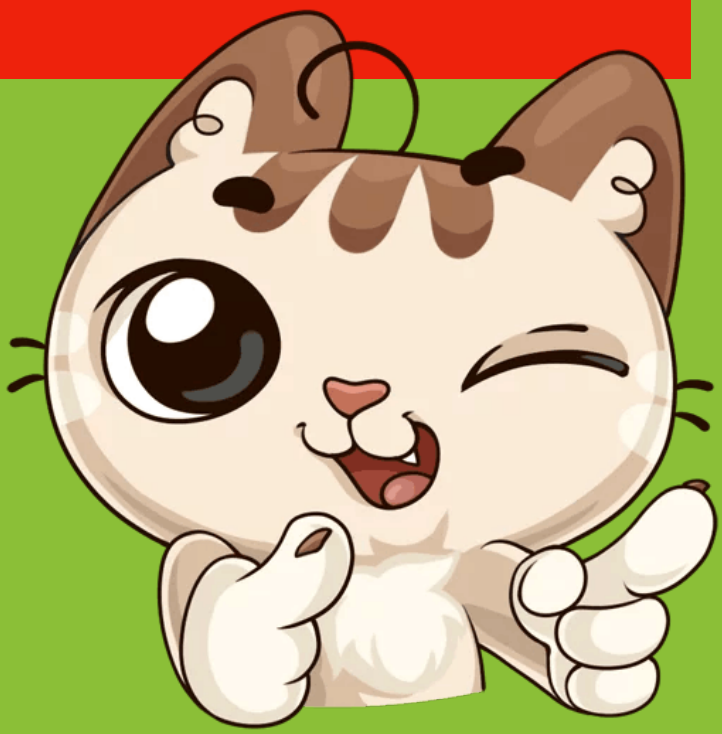

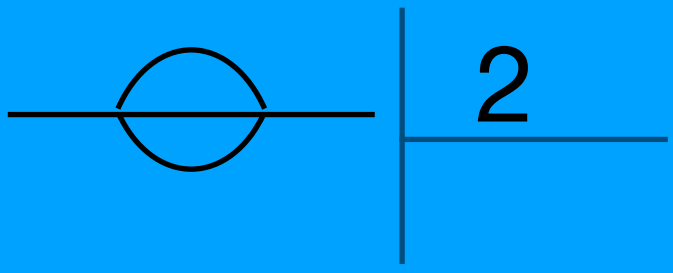

2

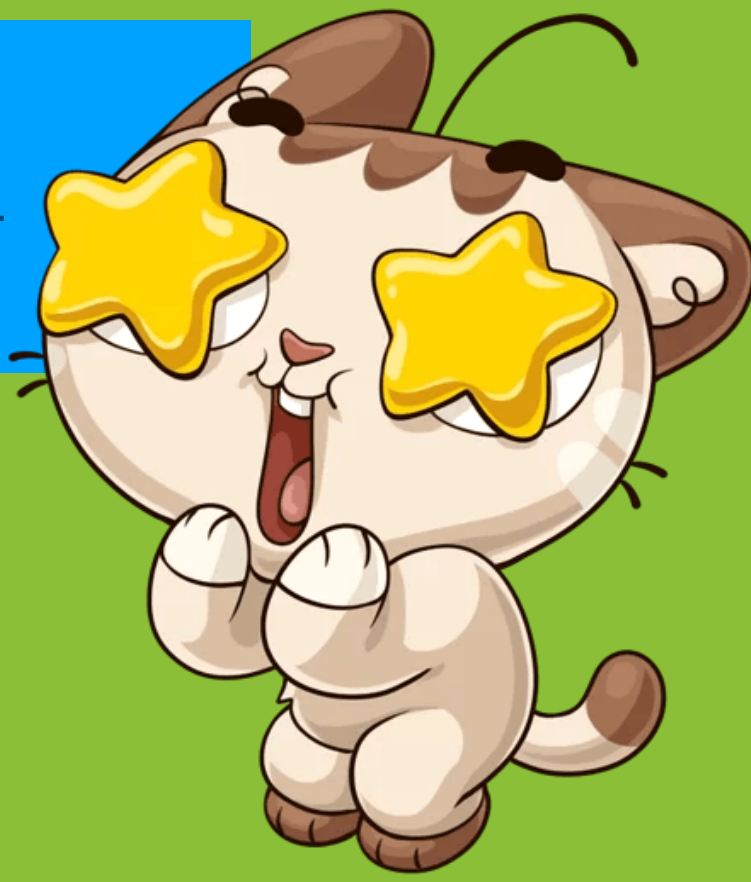

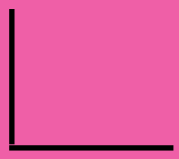

× 2

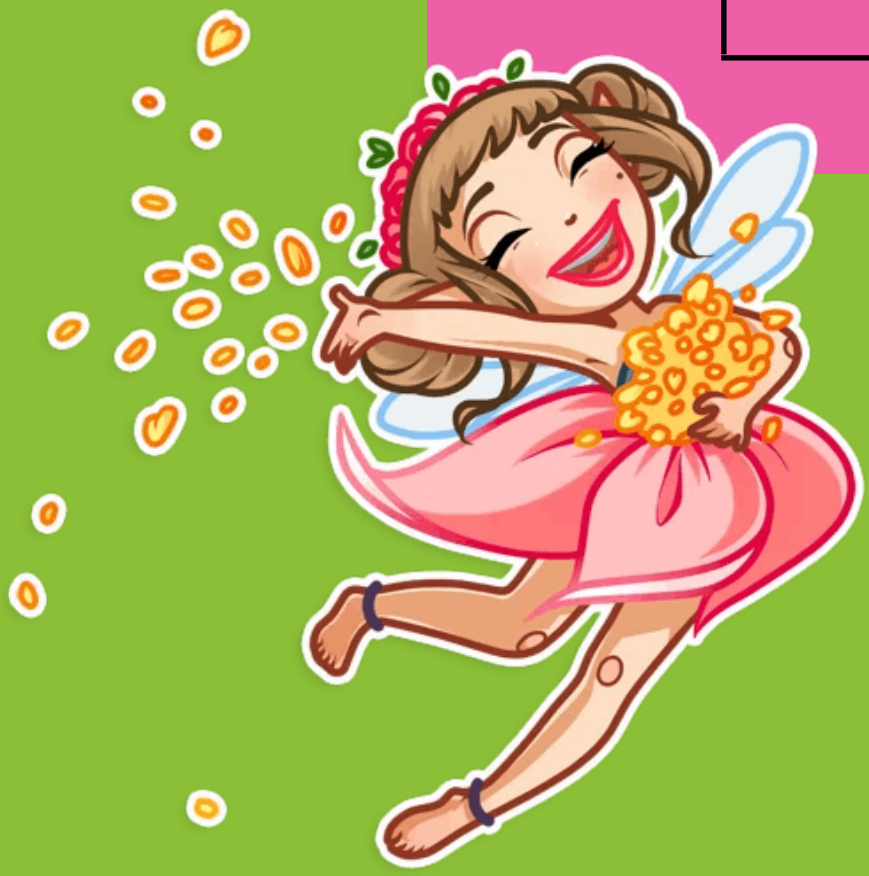