Zadaci za vježbu 6

1. Nacrtati oblik sa slike 1, ako ugao kraka zvijezde iznosi 36˚(pogledaj sliku 2)!

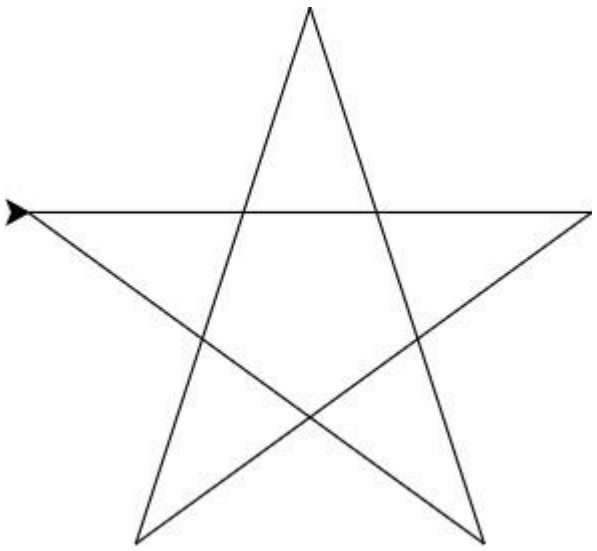

Slika 1.

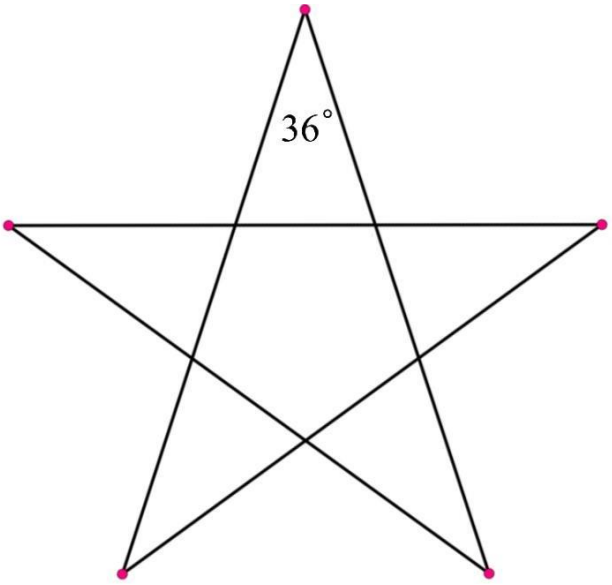

Slika 2.

2.

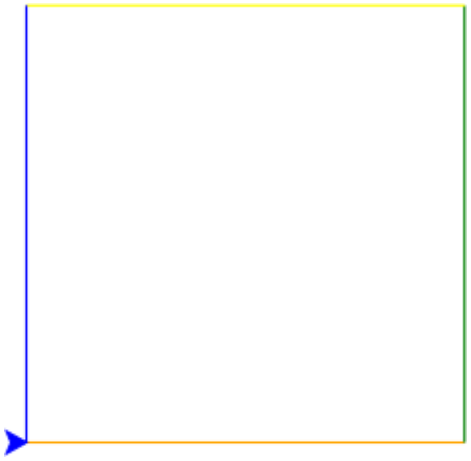

Nacrtati oblik sa slike 3!

Slika 3.

3.

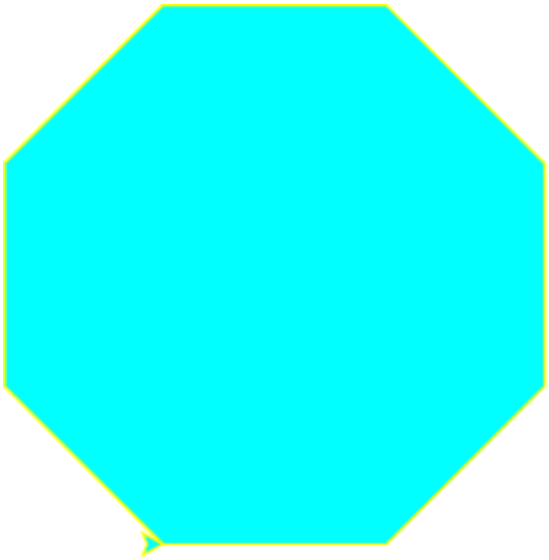

Nacrtati oblik sa slike 4 (ivica je žute boje, a fil tirkizno plav)!

Slika 4.

4.

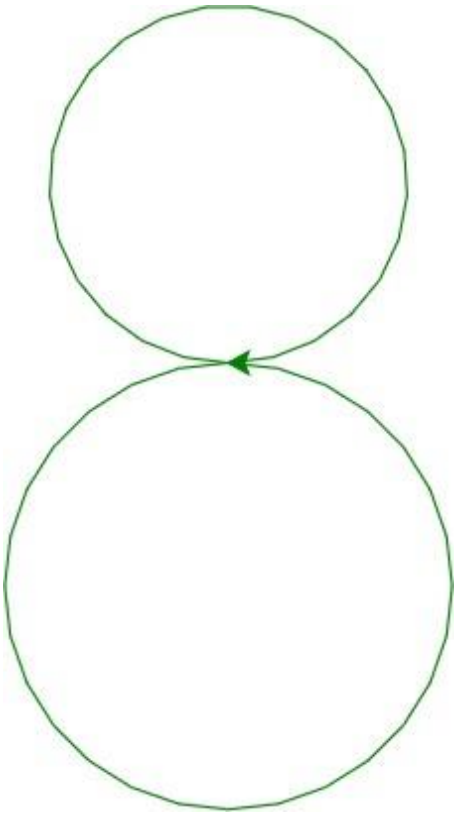

Nacrtati oblik sa slike 5 (da se nacrta krug ispod potrebno je okrenuti kornjaču za 180°, odnosno promijeniti joj smijer kretanja)!

Slika 5.

5.

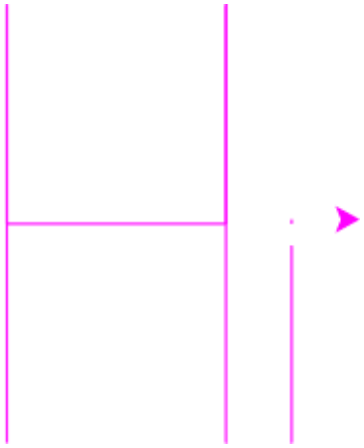

Pomoću kornjače ispisati, odnosno nacrtati tekst na slici 6 (potrebno je koristiti funkcije za podizanje i spuštanje olovke)!

Slika 5.

6.

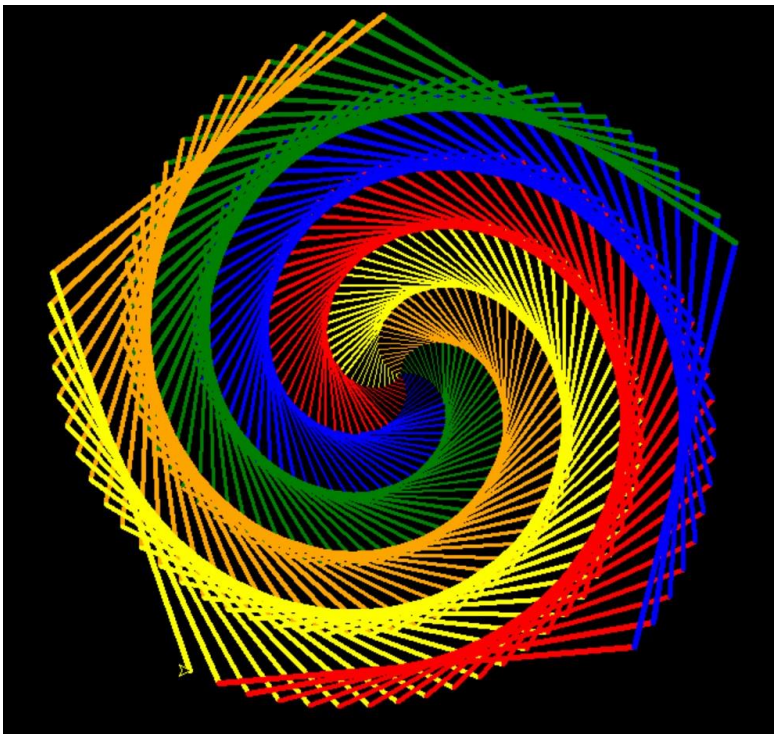

Modifikovati posljednji primjer sa prezentacije tako da se dobije oblik sa slike 7 (ovaj oblik ima 5 stranica, ne 6 kao primjer sa prezentacije)!