Основной Государственный Экзамен по МАТЕМАТИКЕ

Инструкция по выполнению работы

Экзаменационная работа состоит из двух частей, включающих в себя 25 заданий. Часть 1 содержит 19 заданий, часть 2 содержит 6 заданий с развёрнутым ответом.

На выполнение экзаменационной работы по математике отводится 3 часа 55 минут (235 минут).

Ответы к заданиям 7 и 13 запишите в бланк ответов № 1 в виде одной цифры, которая соответствует номеру правильного ответа.

Для остальных заданий части 1 ответом является число или последовательность цифр. Ответ запишите в поле ответа в тексте работы, а затем перенесите в бланк ответов № 1. Если получилась обыкновенная дробь, ответ запишите в виде десятичной.

Решения заданий части 2 и ответы к ним запишите на бланке ответов № 2. Задания можно выполнять в любом порядке. Текст задания переписывать не надо, необходимо только указать его номер.

Все бланки заполняются яркими чёрными чернилами. Допускается использование гелевой или капиллярной ручки.

Сначала выполняйте задания части 1. Начать советуем с тех заданий, которые вызывают у Вас меньше затруднений, затем переходите к другим заданиям. Для экономии времени пропускайте задание, которое не удаётся выполнить сразу, и переходите к следующему. Если у Вас останется время, Вы сможете вернуться к пропущенным заданиям.

При выполнении части 1 все необходимые вычисления, преобразования выполняйте в черновике. **Записи в черновике, а также в тексте контрольных измерительных материалов не учитываются при оценивании работы.**

Если задание содержит рисунок, то на нём непосредственно в тексте работы можно выполнять необходимые Вам построения. Рекомендуем внимательно читать условие и проводить проверку полученного ответа.

При выполнении работы Вы можете воспользоваться справочными материалами, выданными вместе с вариантом КИМ.

Баллы, полученные Вами за выполненные задания, суммируются. Постарайтесь выполнить как можно больше заданий и набрать наибольшее количество баллов.

Для прохождения аттестационного порога необходимо набрать не менее 8 баллов, из которых не менее 2 баллов должны быть получены за решение заданий по геометрии (задания 15–19, 23–25).

После завершения работы проверьте, чтобы ответ на каждое задание в бланках ответов №1 и №2 был записан под правильным номером.

Желаем успеха!

© 2021 Всероссийский проект «ОГЭ 100БАЛЛОВ» vk.com/oge100ballov
Составитель: Школа Пифагора

СПРАВОЧНЫЕ МАТЕРИАЛЫ

АЛГЕБРА

- Формула корней квадратного уравнения:

$$x=\frac{-b\pm\sqrt{D}}{2a}, \text{ где } D=b^2-4ac.$$

- Если квадратный трёхчлен ax^2+bx+c имеет два корня: x_1 и x_2, то

$$ax^2+bx+c=a(x-x_1)(x-x_2);$$

если квадратный трёхчлен ax^2+bx+c имеет единственный корень x_0, то

$$ax^2+bx+c=a(x-x_0)^2.$$

- Формула n-го члена арифметической прогрессии (a_n), первый член которой равен a_1 и разность равна d:

$$a_n=a_1+d(n-1).$$

- Формула суммы первых n членов арифметической прогрессии:

$$S_n=\frac{(a_1+a_n)n}{2}.$$

- Формула n-го члена геометрической прогрессии b_n, первый член которой равен b_1, а знаменатель равен q:

$$b_n=b_1\cdot q^{n-1}.$$

- Формула суммы первых n членов геометрической прогрессии:

$$S_n=\frac{(q^n-1)b_1}{q-1}.$$

Таблица квадратов двузначных чисел

		Единицы									
		0	1	2	3	4	5	6	7	8	9
Десятки	1	100	121	144	169	196	225	256	289	324	361
	2	400	441	484	529	576	625	676	729	784	841
	3	900	961	1024	1089	1156	1225	1296	1369	1444	1521
	4	1600	1681	1764	1849	1936	2025	2116	2209	2304	2401
	5	2500	2601	2704	2809	2916	3025	3136	3249	3364	3481
	6	3600	3721	3844	3969	4096	4225	4356	4489	4624	4761
	7	4900	5041	5184	5329	5476	5625	5776	5929	6084	6241
	8	6400	6561	6724	6889	7056	7225	7396	7569	7744	7921
	9	8100	8281	8464	8649	8836	9025	9216	9409	9604	9801

Обсуждение заданий: https://vk.com/topic-88725006_47891222
Разрешается свободное копирование в некоммерческих образовательных целях

ТРЕНИРОВОЧНЫЙ КИМ № 210906

ГЕОМЕТРИЯ

- Сумма углов выпуклого n-угольника равна $180°(n-2)$.
- Радиус r окружности, вписанной в правильный треугольник со стороной a, равен $\frac{\sqrt{3}}{6}a$.
- Радиус R окружности, описанной около правильного треугольника со стороной a, равен $\frac{\sqrt{3}}{3}a$.
- Для треугольника ABC со сторонами $AB=c$, $AC=b$, $BC=a$:

$$\frac{a}{\sin A}=\frac{b}{\sin B}=\frac{c}{\sin C}=2R,$$

где R — радиус описанной окружности.

- Для треугольника ABC со сторонами $AB=c$, $AC=b$, $BC=a$:

$$c^2=a^2+b^2-2ab\cos C.$$

- Формула длины l окружности радиусом R:

$$l=2\pi R.$$

- Формула длины l дуги окружности радиусом R, на которую опирается центральный угол в φ градусов:

$$l=\frac{2\pi R\varphi}{360}.$$

- Формула площади S параллелограмма со стороной a и высотой h, проведённой к этой стороне:

$$S=ah.$$

- Формула площади S треугольника со стороной a и высотой h, проведённой к этой стороне:

$$S=\frac{1}{2}ah.$$

- Формула площади S трапеции с основаниями a, b и высотой h:

$$S=\frac{a+b}{2}h.$$

- Формула площади S круга радиусом R:

$$S=\pi R^2.$$

© 2021 Всероссийский проект «ОГЭ 100БАЛЛОВ» vk.com/oge100ballov
Составитель: Школа Пифагора

ТРЕНИРОВОЧНЫЙ КИМ № 210906

Часть 1

Ответами к заданиям 1–20 являются число или последовательность цифр, которые следует записать в БЛАНК ОТВЕТОВ № 1 справа от номера соответствующего задания, начиная с первой клеточки. Если ответом является последовательность цифр, то запишите её без пробелов, запятых и других дополнительных символов. Каждый символ пишите в отдельной клеточке в соответствии с приведёнными в бланке образцами.

Прочитайте внимательно текст и выполните задания 1-5

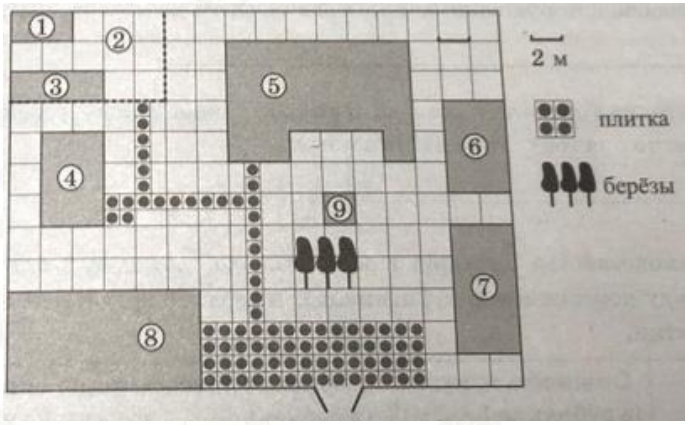

На плане изображено домохозяйство, находящееся по адресу: с. Малые Всегодичи, д. 26. Сторона каждой клетки на плане равна 2 м. Участок имеет форму прямоугольника. Выезд и въезд осуществляются через единственные ворота.

При входе на участок справа от ворот находится коровник, а слева – курятник. Площадь, занятая курятником, равна 72 кв. м. Рядом с курятником расположен пруд площадью 24 кв. м.

Жилой дом расположен в глубине территории. Перед домом имеется фонтан, а между фонтаном и воротами – небольшая берёзовая рощица. Между жилым домом и коровником построена баня. За домом находится огород (его границы отмечены на плане пунктирной линией), на котором есть теплица, а также (в самом углу и огорода, и всего домохозяйства) – компостная яма.

Все дорожки внутри участка имеют ширину 1 м и вымощены тротуарной плиткой размером 1 м × 1 м. Между коровником и курятником имеется площадка площадью 56 кв. м, вымощенная такой же плиткой.

Обсуждение заданий: https://vk.com/topic-88725006_47891222
Разрешается свободное копирование в некоммерческих образовательных целях

1 Сопоставьте объекты, указанные в таблице, с цифрами, которыми эти объекты обозначены на плане. Заполните таблицу, а в бланк ответов перенесите последовательность из пяти цифр.

Объекты	коровник	компостная яма	баня	пруд	фонтан
Цифры					

2 Тротуарная плитка продаётся в упаковках по 8 штук. Сколько упаковок понадобилось купить владельцам домохозяйства для того, чтобы выложить все дорожки и площадку между коровником и курятником?

Ответ: _____.

3 Найдите площадь, которую занимает огород (считая компостную яму и теплицу). Ответ дайте в квадратных метрах.

Ответ: _____.

4 Найдите расстояние от бани до жилого дома (расстояние между двумя ближайшими точками объектов по прямой). Ответ дайте в метрах.

Ответ: _____.

5 Владельцы домохозяйства планируют обновить всю тротуарную плитку (и дорожки, и площадку между коровником и курятником). В таблице представлены условия трёх поставщиков плитки.

Поставщик	Стоимость плитки (в рублях за 1 кв. м)	Доставка (в рублях)	Работы по демонтажу старой плитки и по укладке новой (в рублях)
1	335	5200	7800
2	340	4500	6500
3	400	бесплатно	бесплатно

Во сколько рублей обойдётся владельцам самый выгодный вариант?

Ответ: _____.

6 Найдите значение выражения

$$\frac{7{,}5+3{,}5}{2{,}5}.$$

Ответ: _____.

7 Какое из данных чисел принадлежит промежутку $[6; 7]$?

1) $\sqrt{6}$
2) $\sqrt{7}$
3) $\sqrt{40}$
4) $\sqrt{51}$

Ответ: ☐

8 Найдите значение выражения

$$\frac{b^{5\sqrt{2}+4}}{\left(b^{\sqrt{2}}\right)^5}$$

при $b = 4$.

Ответ: _____.

9 Решите уравнение

$$9x^2 = 54x.$$

Если уравнение имеет более одного корня, в ответ запишите меньший из корней.

Ответ: _____.

ТРЕНИРОВОЧНЫЙ КИМ № 210906

© 2021 Всероссийский проект «ОГЭ 100БАЛЛОВ» vk.com/oge100ballov
Составитель: Школа Пифагора

Обсуждение заданий: https://vk.com/topic-88725006_47891222
Разрешается свободное копирование в некоммерческих образовательных целях

10 В лыжных гонках участвуют 13 спортсменов из России, 2 спортсмена из Норвегии и 5 спортсменов из Швеции. Порядок, в котором спортсмены стартуют, определяется жребием. Найдите вероятность того, что первым будет стартовать спортсмен **не** из России.

Ответ: _____.

11

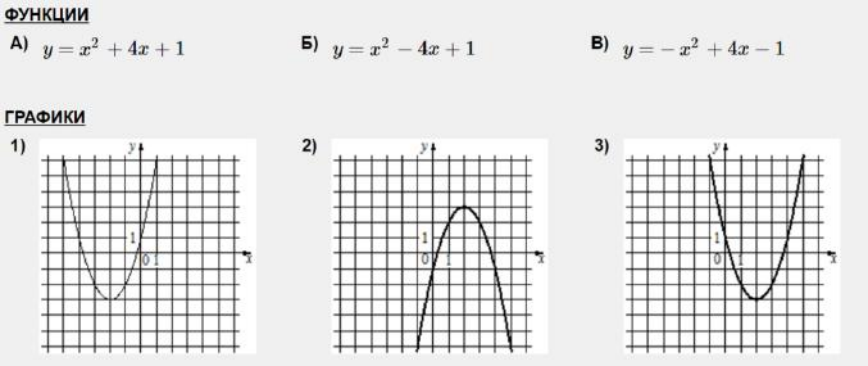

Установите соответствие между функциями и их графиками.

В таблице под каждой буквой укажите соответствующий номер.

Ответ:

А	Б	В

12 Чтобы перевести значение температуры по шкале Цельсия в шкалу Фаренгейта, пользуются формулой $t_F = 1{,}8t_C + 32$, где t_C – температура в градусах Цельсия, t_F – температура в градусах Фаренгейта. Сколько градусам по шкале Фаренгейта соответствует 80 градусов по шкале Цельсия?

Ответ: _____.

13 Укажите решение неравенства

$3x - 2(x - 5) \le -6.$

1) $[4; +\infty)$
2) $(-\infty; 4]$
3) $(-\infty; -16]$
4) $[-16; +\infty)$

Ответ: ☐

14 В течение 20 банковских дней акции компании дорожали ежедневно на одну и ту же сумму. Сколько стоила акция компании в последний день этого периода, если в 9-й день акция стоила 888 рублей, а в 13-й день – 940 рублей?

Ответ: _____.

15

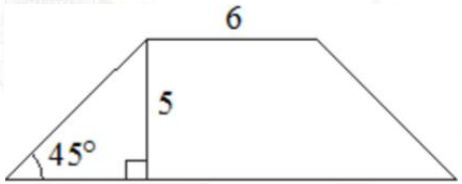

В равнобедренной трапеции известны высота, меньшее основание и угол при основании (см. рисунок). Найдите большее основание.

Ответ: _____.

16

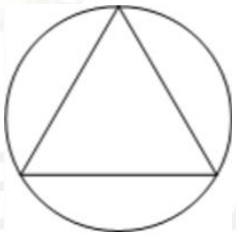

Радиус окружности, описанной около равностороннего треугольника, равен $11\sqrt{3}$. Найдите длину стороны этого треугольника.

Ответ: _____.

ТРЕНИРОВОЧНЫЙ КИМ № 210906

© 2021 Всероссийский проект «ОГЭ 100БАЛЛОВ» vk.com/oge100ballov
Составитель: Школа Пифагора

Обсуждение заданий: https://vk.com/topic-88725006_47891222
Разрешается свободное копирование в некоммерческих образовательных целях

17

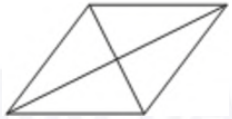

Найдите площадь ромба, если его диагонали равны 14 и 6.

Ответ: _____.

18

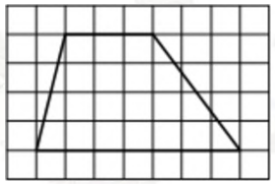

На клетчатой бумаге с размером клетки 1×1 изображена трапеция. Найдите её площадь.

Ответ: _____.

19 Какие из следующих утверждений верны?

1) Длина гипотенузы прямоугольного треугольника меньше суммы длин его катетов.
2) Любой прямоугольник можно вписать в окружность.
3) Через заданную точку плоскости можно провести только одну прямую.

В ответ запишите номера выбранных утверждений без пробелов, запятых и других дополнительных символов.

Ответ: _____.

Не забудьте перенести все ответы в бланк ответов № 1 в соответствии с инструкцией по выполнению работы.
Проверьте, чтобы каждый ответ был записан в строке с номером соответствующего задания.

Часть 2

При выполнении заданий 21–26 используйте БЛАНК ОТВЕТОВ № 2. Сначала укажите номер задания, а затем запишите его решение и ответ. Пишите чётко и разборчиво.

20 Решите систему уравнений

$$\begin{cases} 2x^2 + 3y^2 = 11, \\ 4x^2 + 6y^2 = 11x. \end{cases}$$

21 Поезд, двигаясь равномерно со скоростью 75 км/ч, проезжает мимо пешехода, идущего параллельно путям со скоростью 3 км/ч навстречу поезду, за 30 секунд. Найдите длину поезда в метрах.

22 Постройте график функции

$y = |x^2 - 9|$.

Какое наибольшее число общих точек график данной функции может иметь с прямой, параллельной оси абсцисс?

23

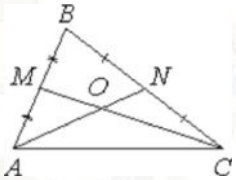

Точки M и N являются серединами сторон AB и BC треугольника ABC соответственно. Отрезки AN и CM пересекаются в точке O, $AN = 12$, $CM = 36$. Найдите OM.

24 На средней линии трапеции $ABCD$ с основаниями AD и BC выбрали произвольную точку E. Докажите, что сумма площадей треугольников BEC и AED равна половине площади трапеции.

25 Середина M стороны AD выпуклого четырёхугольника $ABCD$ равноудалена от всех его вершин. Найдите AD, если $BC = 6$, а углы B и C четырёхугольника равны соответственно $124°$ и $116°$.

Проверьте, чтобы каждый ответ был записан рядом с номером соответствующего задания.

ТРЕНИРОВОЧНЫЙ КИМ № 210906

© 2021 Всероссийский проект «ОГЭ 100БАЛЛОВ» vk.com/oge100ballov
Составитель: Школа Пифагора

Обсуждение заданий: https://vk.com/topic-88725006_47891222
Разрешается свободное копирование в некоммерческих образовательных целях

О проекте «Пробный ОГЭ каждую неделю»
Данный ким составлен командой всероссийского волонтёрского проекта «ОГЭ 100 баллов» https://vk.com/oge100ballov и безвозмездно распространяется для любых некоммерческих образовательных целей.

Нашли ошибку в варианте?
Напишите нам, пожалуйста, и мы обязательно её исправим!
Для замечаний и пожеланий: https://vk.com/topic-88725006_40825331
(также доступны другие варианты для скачивания)

СОСТАВИТЕЛЬ ВАРИАНТА:

ФИО:	Евгений Пифагор
Предмет:	Математика
Стаж:	10 лет готовлю к ЕГЭ и ОГЭ
Регалии:	Набрал 98 баллов на ЕГЭ по математике (профиль) 55 учеников набрали 90-100 баллов на ЕГЭ 2021 Высшее образование (ТГУ, 2009-2014) Победитель трёх олимпиад по высшей математике
Аккаунт и группа ВК:	https://vk.com/eugene10 https://vk.com/shkolapifagora
Ютуб и инстаграм:	https://www.youtube.com/user/ShkolaPifagora https://www.instagram.com/shkola_pifagora/

Система оценивания экзаменационной работы по математике

Часть 1

За правильный ответ на каждое из заданий 1–19 ставится 1 балл.

Номер задания	Правильный ответ	Текстовое решение	Видео решение
1	71649		
2	11		
3	60		
4	2		
5	33200		
6	4,4		
7	3		
8	256		
9	0		
10	0,35		
11	132		
12	176		
13	3		
14	1031		
15	16		
16	33		
17	42		
18	20		
19	12		
20	$(2; -1); (2; 1)$		
21	650		
22	4		
23	12		
24	■		
25	12		

ТРЕНИРОВОЧНЫЙ КИМ № 210906

© 2021 Всероссийский проект «ОГЭ 100БАЛЛОВ» vk.com/oge100ballov
Составитель: Школа Пифагора

Обсуждение заданий: https://vk.com/topic-88725006_47891222
Разрешается свободное копирование в некоммерческих образовательных целях

Часть 2

Критерии оценивания заданий с развёрнутым ответом

20

Решите систему уравнений $\begin{cases} 2x^2 + 3y^2 = 11, \\ 4x^2 + 6y^2 = 11x. \end{cases}$ $\mid (-2)$

$$+\begin{cases} -4x^2 - 6y^2 = -22 \\ 4x^2 + 6y^2 = 11x \end{cases}$$

$x = 2$, $y = 1$ $\quad$ $x = 2$, $y = -1$

$0 + 0 = -22 + 11x$

$22 = 11 \cdot x$

$x = 2$

Подставим в первое ур-е:

$2 \cdot 2^2 + 3y^2 = 11$

$3y^2 = 11 - 8$

$3 \cdot y^2 = 3$

$y^2 = 1$ $\quad$ $y = \pm 1$

Ответ: $(2;1)$ $(2;-1)$

Баллы	Содержание критерия
2	Обоснованно получен верный ответ
1	Решение доведено до конца, но допущена описка или ошибка вычислительного характера, с её учётом дальнейшие шаги выполнены верно
0	Решение не соответствует ни одному из критериев, перечисленных выше
2	*Максимальный балл*

21

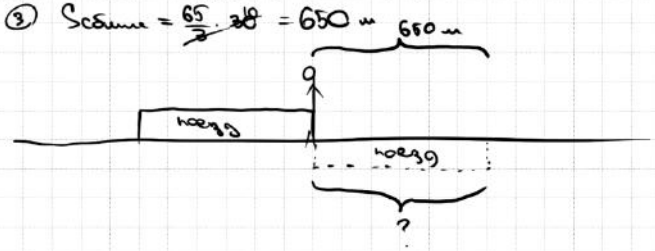

Поезд, двигаясь равномерно со скоростью 75 км/ч, проезжает мимо пешехода, идущего параллельно путям со скоростью 3 км/ч навстречу поезду, за 30 секунд. Найдите длину поезда в метрах.

① $V_{сближ} = 75 + 3 = 78$ км/ч $= \frac{\cancel{78}^{13} \cdot \cancel{1000}^{5}}{\cancel{3600}_{\cancel{18}\,3}} = \frac{65}{3}$ м/с

② $t_{сближ} = 30$ сек

③ $S_{сближ} = \frac{65}{\cancel{3}} \cdot \cancel{30} = 650$ м

Ответ: 650

Баллы	Содержание критерия
2	Ход решения задачи верный, получен верный ответ
1	Ход решения верный, все его шаги присутствуют, но допущена описка или ошибка вычислительного характера
0	Решение не соответствует ни одному из критериев, перечисленных выше
2	*Максимальный балл*

22

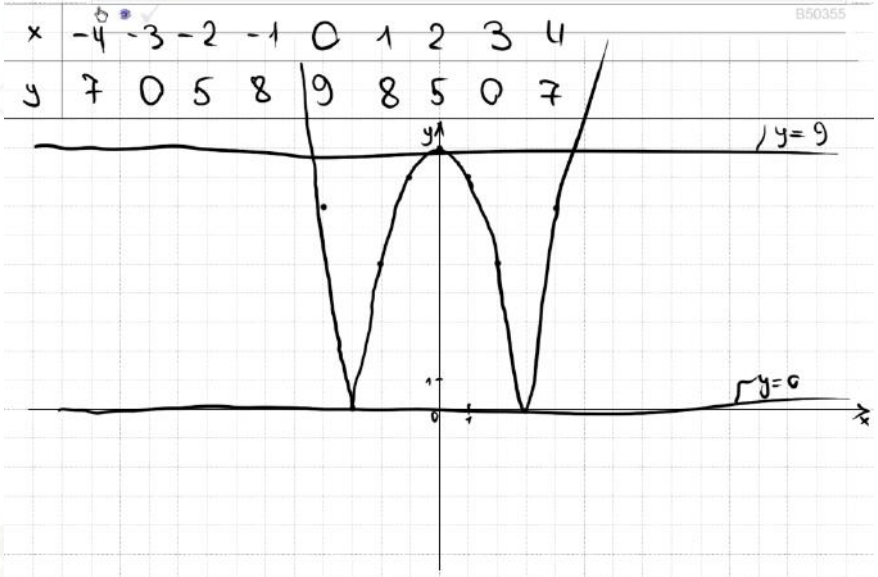

Постройте график функции $y = |x^2 - 9|$.

Какое наибольшее число общих точек график данной функции может иметь с прямой, параллельной оси абсцисс?

x	-4	-3	-2	-1	0	1	2	3	4
y	7	0	5	8	9	8	5	0	7

Ответ: 4 при $y \in (0;9)$

Баллы	Содержание критерия
2	График построен верно, верно найдены искомые значения параметра
1	График построен верно, но искомые значения параметра найдены неверно или не найдены
0	Решение не соответствует ни одному из критериев, перечисленных выше
2	*Максимальный балл*

ТРЕНИРОВОЧНЫЙ КИМ № 210906

23

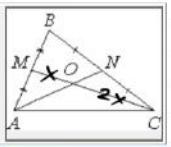

Точки M и N являются серединами сторон AB и BC треугольника ABC соответственно. Отрезки AN и CM пересекаются в точке O, $AN = 12$, $CM = 36$. Найдите OM.

CM и AN – медианы

$\frac{CO}{OM} = \frac{2}{1}$ (по св-ву медиан)

$OM = \frac{1}{3} \cdot CM = \frac{1}{3} \cdot 36 = 12$

Свойство

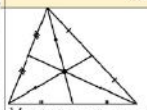

Медианы треугольника пересекаются в одной точке и точкой пересечения делятся в отношении 2:1 считая от вершины

Баллы	Содержание критерия
2	Ход решения верный, все его шаги выполнены правильно, получен верный ответ
1	Ход решения верный, все его шаги выполнены правильно, но даны неполные объяснения, или допущена одна вычислительная ошибка
0	Решение не соответствует ни одному из критериев, перечисленных выше
2	*Максимальный балл*

Ответ: 12

24

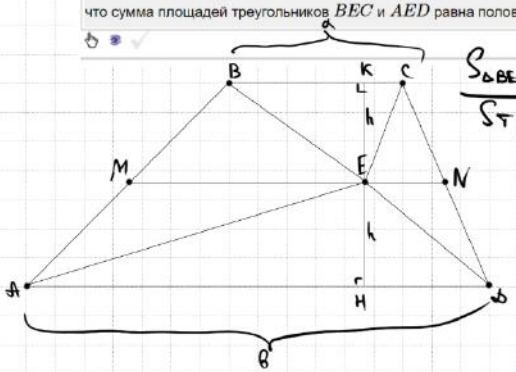

На средней линии трапеции $ABCD$ с основаниями AD и BC выбрали произвольную точку E. Докажите, что сумма площадей треугольников BEC и AED равна половине площади трапеции.

F57F67

$$\frac{S_{\triangle BEC} + S_{\triangle AED}}{S_{трап}} = \frac{\frac{1}{2} a \cdot h + \frac{1}{2} \cdot bh}{\frac{1}{2}(a+b) \cdot 2h} = \frac{\frac{1}{2} h(a+b)}{\frac{1}{2} h(a+b)} = \frac{1}{2}$$

Баллы	Содержание критерия
2	Доказательство верное, все шаги обоснованы
1	Доказательство в целом верное, но содержит неточности
0	Решение не соответствует ни одному из критериев, перечисленных выше
2	*Максимальный балл*

25

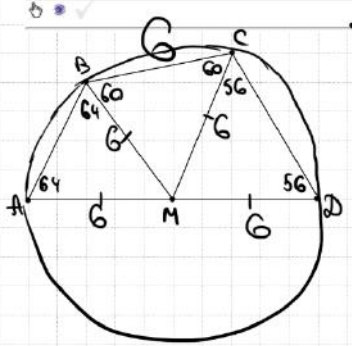

Середина M стороны AD выпуклого четырёхугольника $ABCD$ равноудалена от всех его вершин. Найдите AD, если $BC = 6$, а углы B и C четырёхугольника равны соответственно 124° и 116°.

66B052

Пусть AM, BM, CM и DM – радиусы окр-ти.

$\angle D = 180 - 124 = 56 = \angle DCM$

$\angle A = 180 - 116 = 64 = \angle ABM$

$\angle CBM = 124 - 64 = 60$

$\angle BCM = 116 - 56 = 60$

$\angle BMC = 180 - 60 - 60$

$\Rightarrow \triangle BMC$ – равност.

$\Rightarrow AD = 6 \cdot 2 = 12$

Баллы	Содержание критерия
2	Ход решения верный, получен верный ответ
1	Ход решения верный, все его шаги присутствуют, но допущена описка или ошибка вычислительного характера
0	Решение не соответствует ни одному из критериев, перечисленных выше
2	*Максимальный балл*

Ответ: 12

ТРЕНИРОВОЧНЫЙ КИМ № 210906

© 2021 Всероссийский проект «ОГЭ 100БАЛЛОВ» vk.com/oge100ballov
Составитель: Школа Пифагора

Обсуждение заданий: https://vk.com/topic-88725006_47891222
Разрешается свободное копирование в некоммерческих образовательных целях

В соответствии с Порядком проведения государственной итоговой аттестации по образовательным программам основного общего образования (приказ Минпросвещения России и Рособрнадзора от 07.11.2018 № 189/1513 зарегистрирован Минюстом России 10.12.2018 № 52953),

«64. Экзаменационные работы проверяются двумя экспертами. По результатам проверки эксперты независимо друг от друга выставляют баллы за каждый ответ на задания экзаменационной работы... В случае существенного расхождения в баллах, выставленных двумя экспертами, назначается третья проверка. Существенное расхождение в баллах определено в критериях оценивания по соответствующему учебному предмету.

Третий эксперт назначается председателем предметной комиссии из числа экспертов, ранее не проверявших экзаменационную работу.

Третьему эксперту предоставляется информация о баллах, выставленных экспертами, ранее проверявшими экзаменационную работу обучающегося. Баллы, выставленные третьим экспертом, являются окончательными».

1. Работа направляется на третью проверку, если расхождение в баллах, выставленных двумя экспертами за выполнение любого из заданий, составляет 2 балла. В этом случае третий эксперт проверяет только ответ на то задание, которое было оценено двумя экспертами со столь существенным расхождением.

2. Работа участника ОГЭ направляется на третью проверку при наличии расхождений в двух или более заданиях. В этом случае третий эксперт перепроверяет задания 21–26 с развёрнутым ответом.

ТРЕНИРОВОЧНЫЙ КИМ № 210906

© 2021 Всероссийский проект «ОГЭ 100БАЛЛОВ» vk.com/oge100ballov
Составитель: Школа Пифагора

Обсуждение заданий: https://vk.com/topic-88725006_47891222
Разрешается свободное копирование в некоммерческих образовательных целях