TodaMatéria

ESCOLA: _____

NOME: _____ DATA: ____ / ____ / ____

ATIVIDADES DE PORTUGUÊS - 1º ANO

1. Complete o quadro abaixo com o plural das palavras.

Singular		Plural	
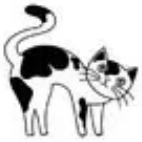	O gato	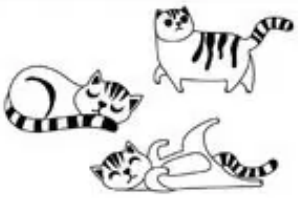	Os _____
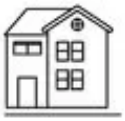	A casa	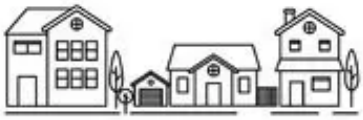	As _____
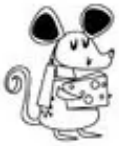	O rato	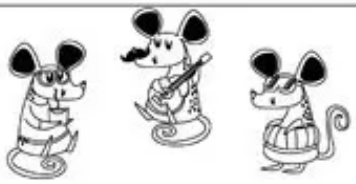	Os _____
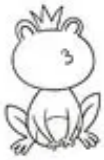	O sapo	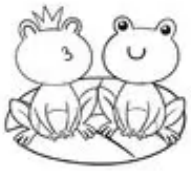	Os _____
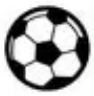	A bola	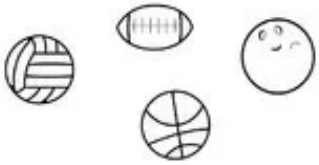	As _____

Aproxime a câmera do seu celular para mais atividades

TodaMatéria

ESCOLA: _____

NOME: _____ DATA: ____ / ____ / ____

ATIVIDADES DE PORTUGUÊS - 1º ANO

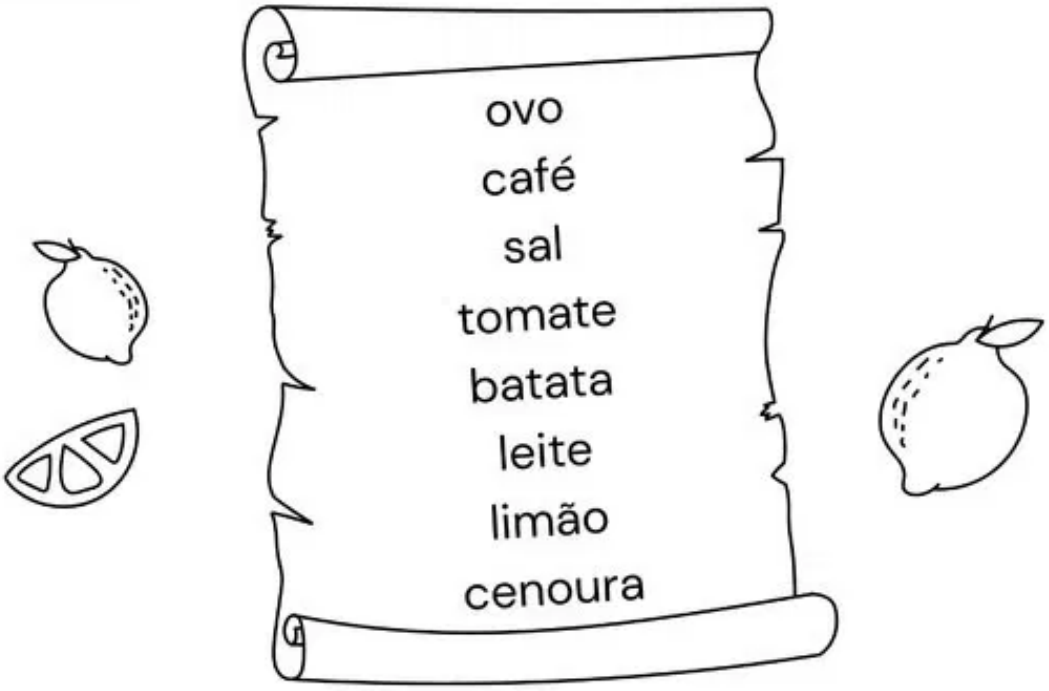

Dona Ana fez uma lista com itens para comprar no supermercado. Organize os itens da lista em ordem alfabética:

1. _____
2. _____
3. _____
4. _____
5. _____
6. _____
7. _____
8. _____

TodaMatéria

ESCOLA: _____

NOME: _____ DATA: ____ / ____ / ____

MATEMÁTICA 2º ANO

1.

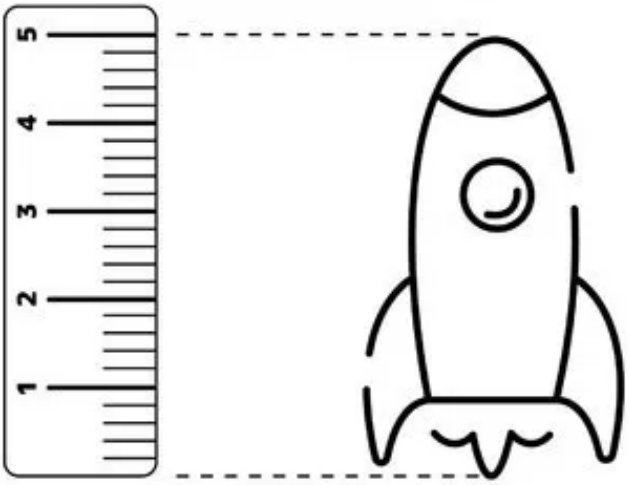

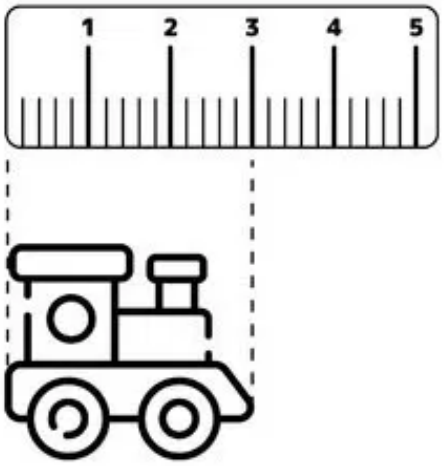

Usando os centímetros e a régua indicada, meça os brinquedos e escreva suas medidas

O foguete tem _____ centímetros

O trenzinho tem _____ centímetros

2.

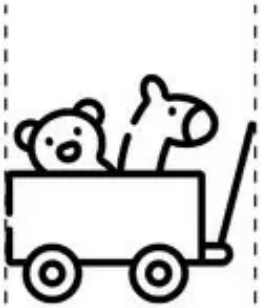

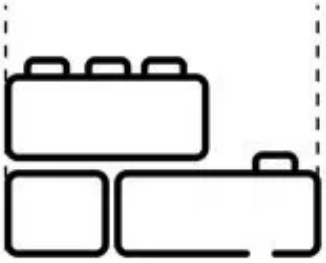

Agora é a sua vez, use uma régua de verdade para medir os brinquedos

O carrinho de brinquedo possui entre _____ e _____ centímetros

A medida dos bloquinhos está entre _____ e _____ centímetros

As medidas entre os centímetros se chamam milímetros.

Aproxime a câmera do seu celular para mais atividades

TodaMatéria

ESCOLA: _____

NOME: _____ DATA: ____ / ____ / ____

MATEMÁTICA 2º ANO

1.

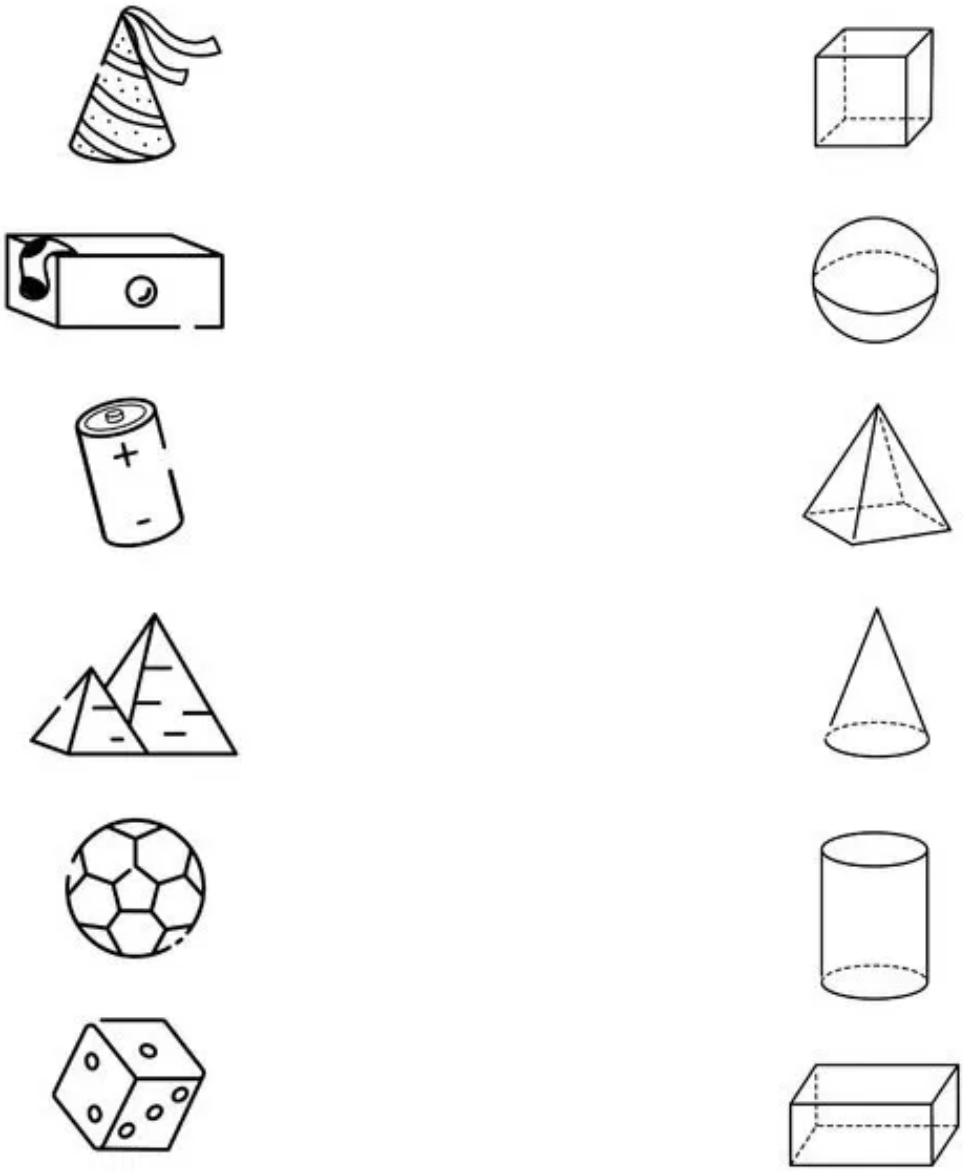

Ligue a imagem ao sólido geométrico

TodaMatéria

ESCOLA: _____

NOME: _____ DATA: ____ / ____ / ____

MATEMÁTICA 2º ANO

1.

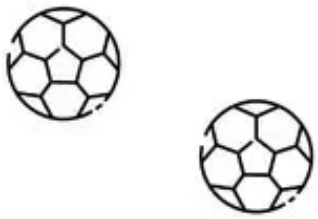

Complete desenhando bolas para formar uma dezena

2.

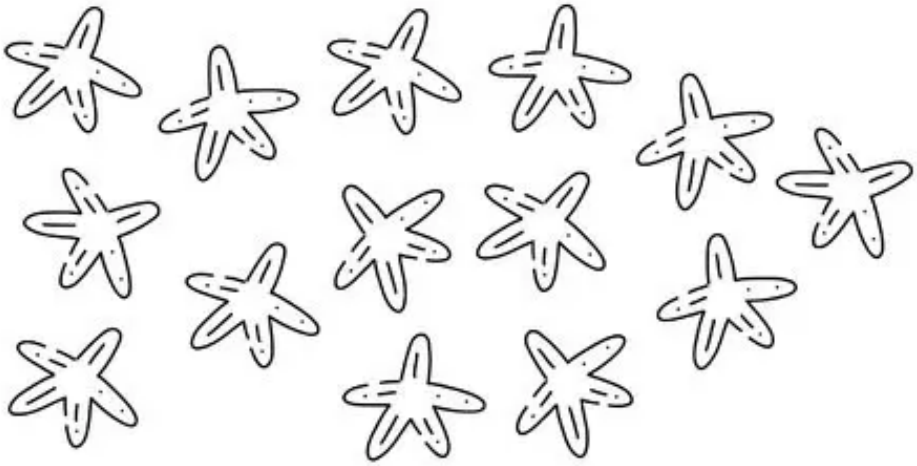

Escreva a quantidade de estrelas no quadro das unidades e dezenas

D	U

3. Escreva os algarismos em suas ordens

36

D	U

97

D	U

Aproxime a câmera do seu celular para mais atividades