ชื่อ นายพิชัยยุทธ์ แกล้วทนงค์ รหัสนักศึกษา 6211428015

## ใบงานบทที่ 5 การจัดการโครงการเทคโนโลยีสารสนเทศ

1.

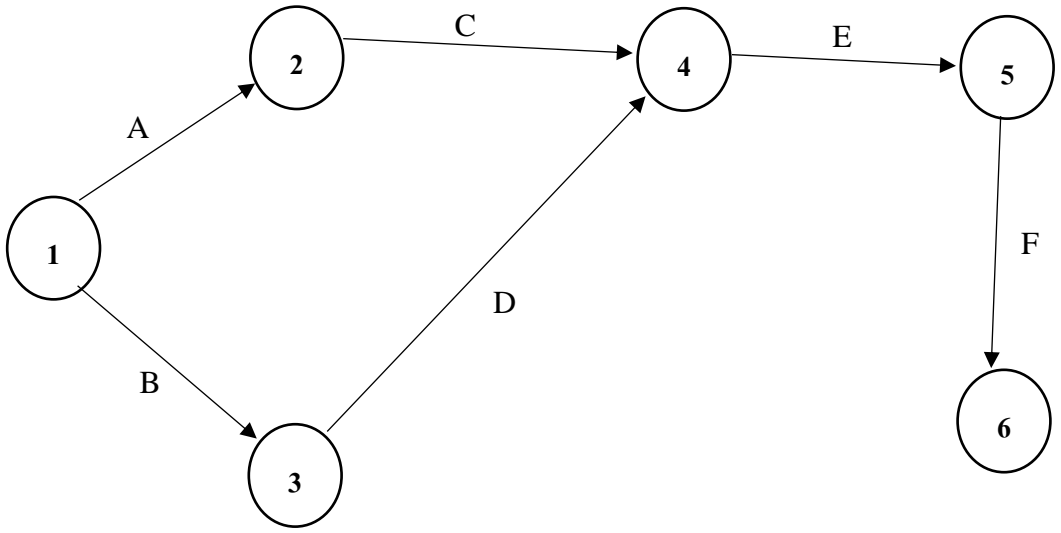

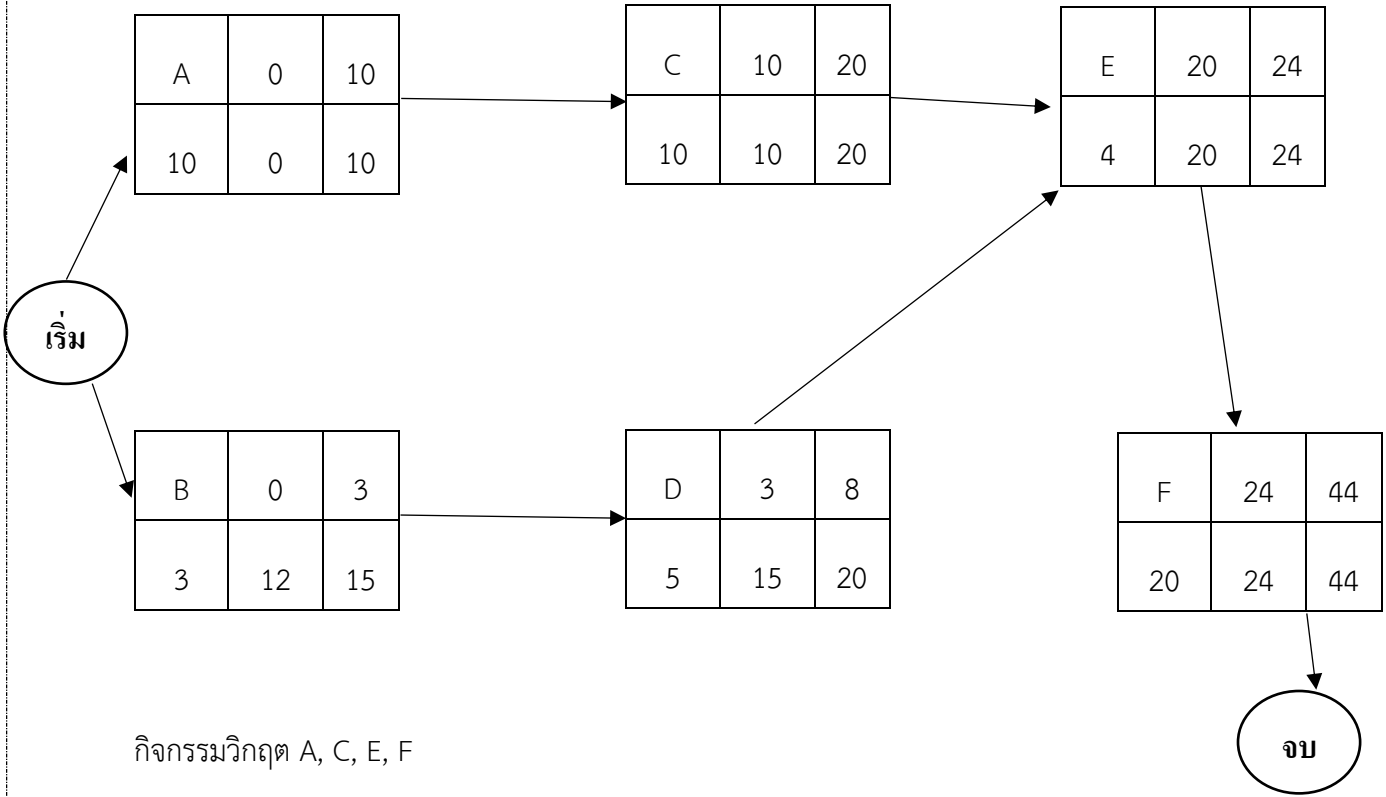

กิจกรรมต่างๆสิ่งที่ต้องทำ และความสัมพันธ์ของกิจกรรม มีดังนี้

| กิจกรรม | กิจกรรมที่ทำก่อน | ระยะเวลา(วัน) |
|---|---|---|
| A | | 10 |
| B | | 3 |
| C | A | 10 |
| D | B | 5 |
| E | C,D | 4 |
| F | E | 20 |

ให้นักศึกษาทำงานดังต่อไปนี้

1. เขียนแบบโครงข่ายงาน
2. หากิจกรรมวิกฤต สายงานวิกฤต และระยะเวลาแล้วเสร็จของโครงการ
3. เวลายืดหยุ่นต่างๆ ของแต่ละกิจกรรม

กิจกรรมวิกฤต A, C, E, F

TE A=0 B=12 C=0 D=12 E=0 F=0

2.

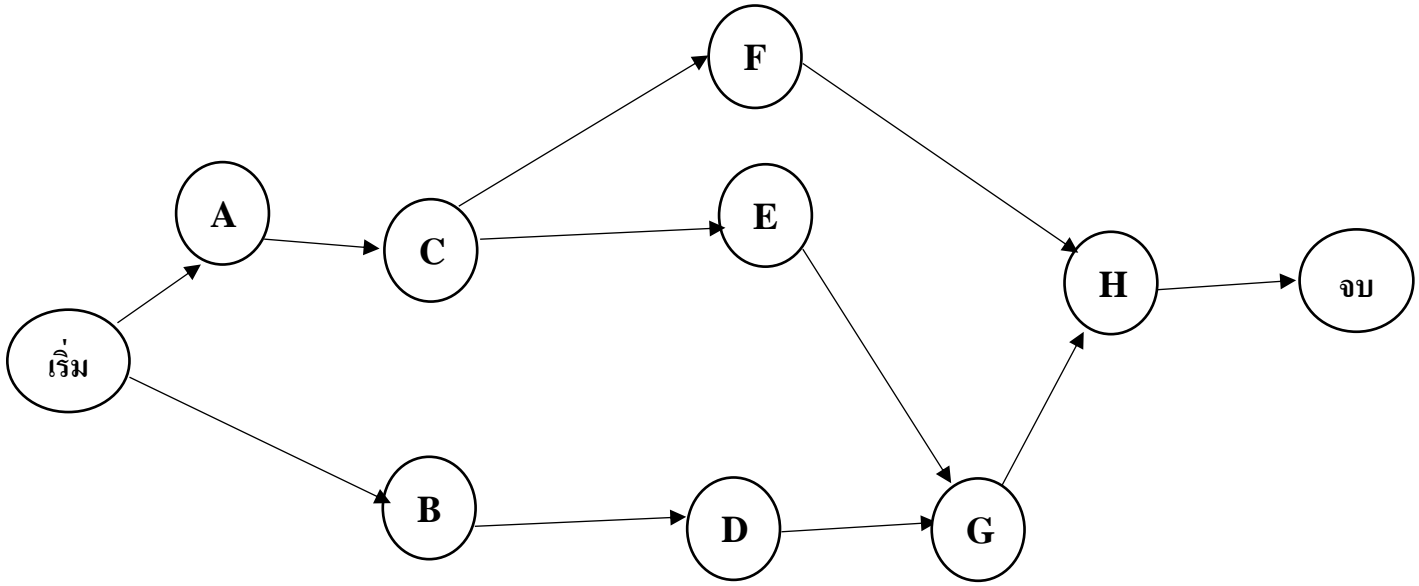

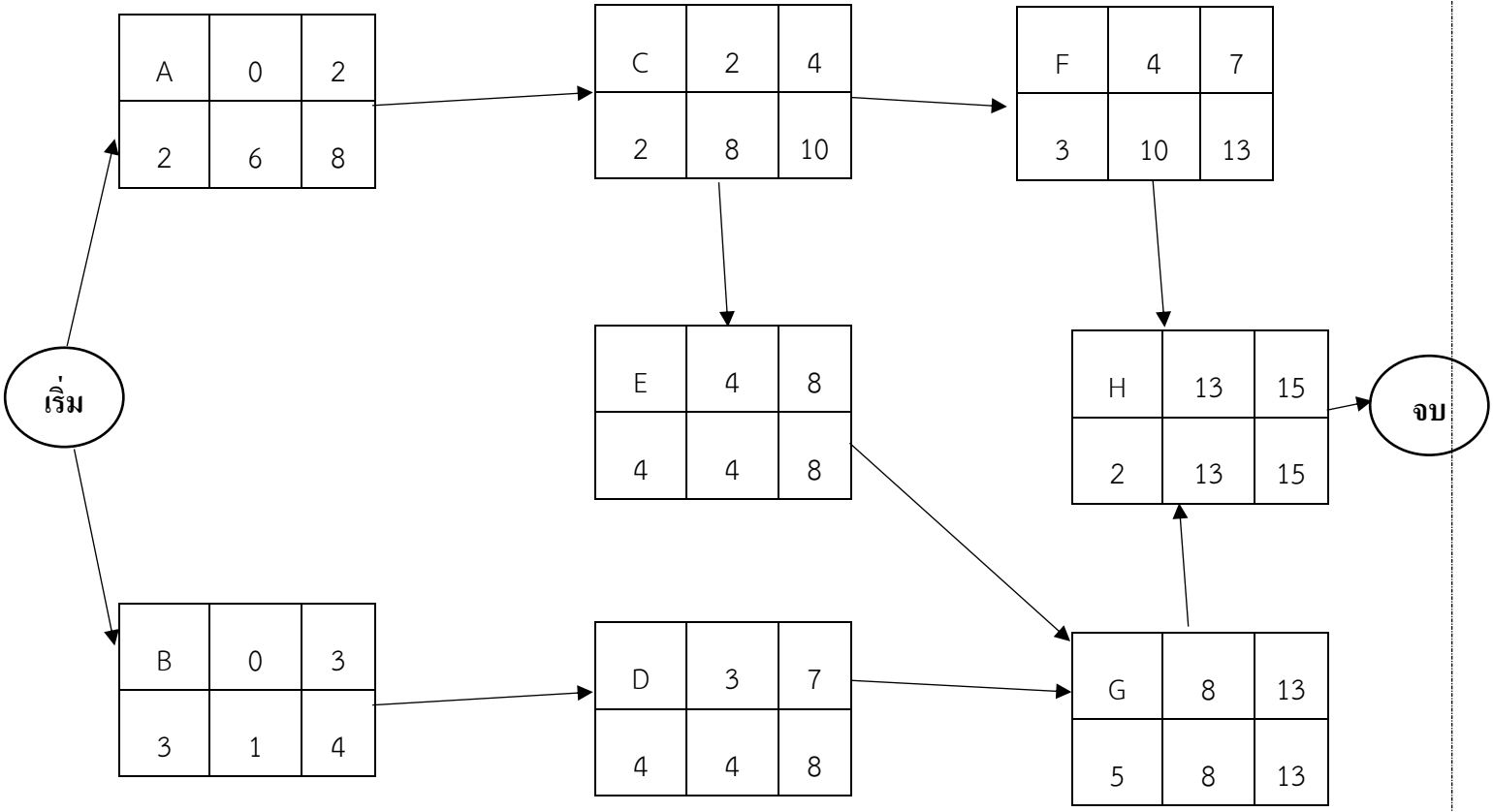

กิจกรรมต่างๆสิ่งที่ต้องทำ และความสัมพันธ์ของกิจกรรม มีดังนี้

| กิจกรรม | กิจกรรมที่ทำก่อน | ระยะเวลา(วัน) |
|---|---|---|
| A | | 2 |
| B | | 3 |
| C | A | 2 |
| D | B | 4 |
| E | C | 4 |
| F | C | 3 |
| G | D,E | 5 |
| H | F,G | 2 |

ให้นักศึกษาทำงานดังต่อไปนี้

1. เขียนแบบโครงข่ายงาน
2. หากิจกรรมวิกฤต สายงานวิกฤต และระยะเวลาแล้วเสร็จของโครงการ
3. เวลายืดหยุ่นต่างๆ ของแต่ละกิจกรรม

กิจกรรมวิกฤต E, G, H

TE A=6 B=1 C=6 D=1 E=0 F=6 G=0 H=0

3.

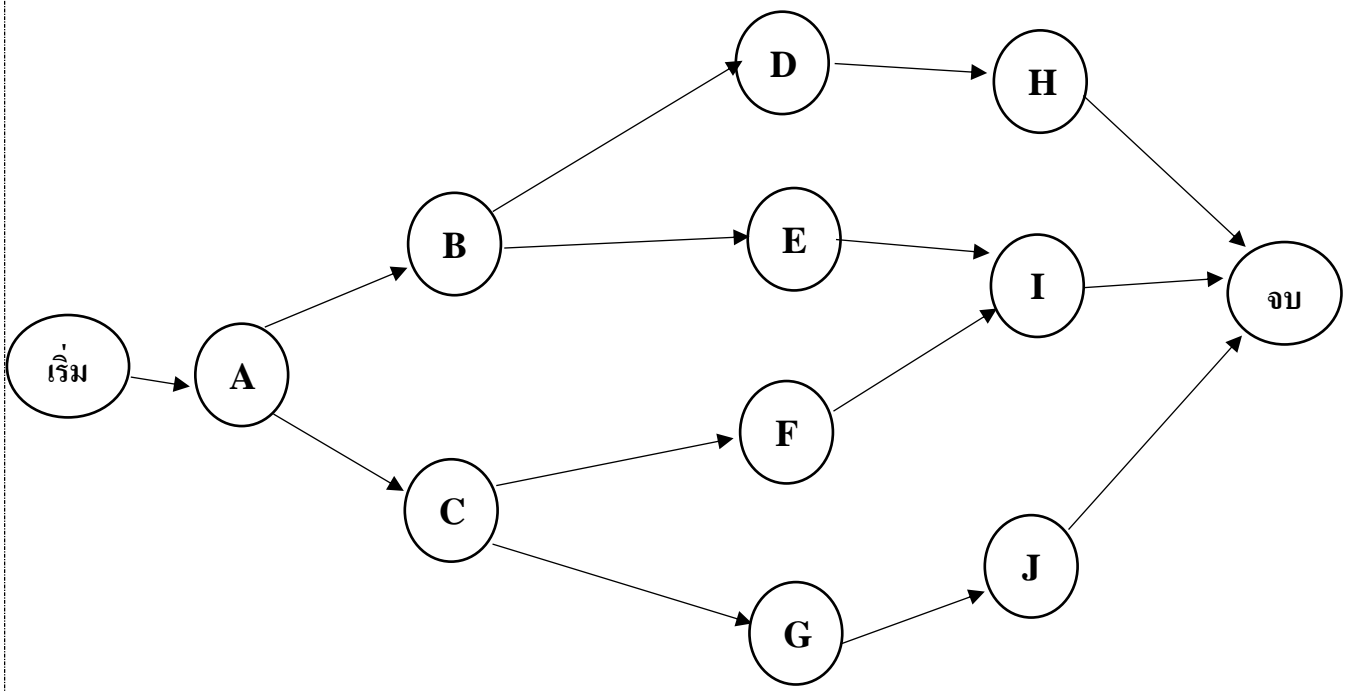

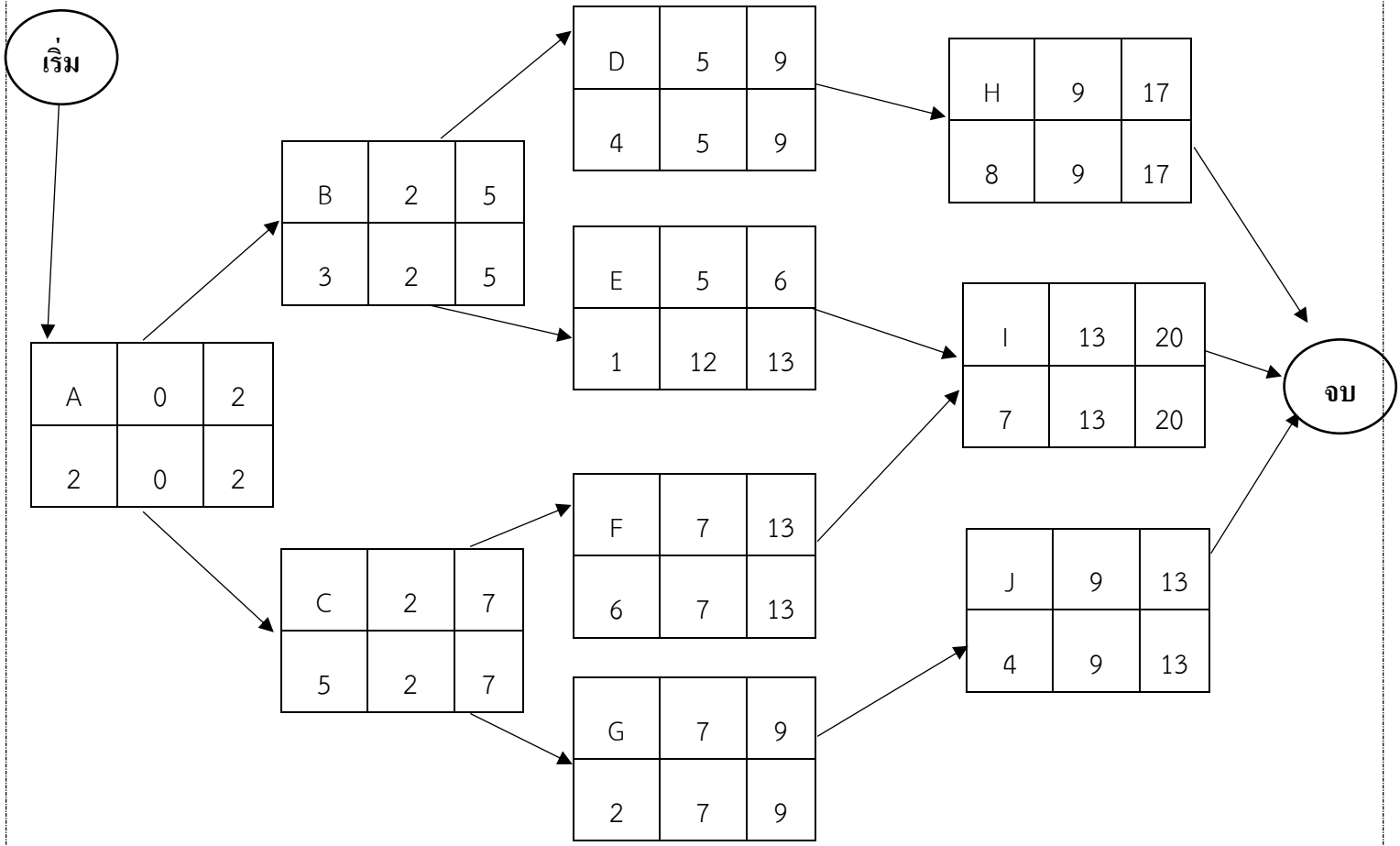

กิจกรรมต่างๆสิ่งที่ต้องทำ และความสัมพันธ์ของกิจกรรม มีดังนี้

| กิจกรรม | กิจกรรมที่ทำก่อน | ระยะเวลา(วัน) |
|---|---|---|
| A | | 2 |
| B | A | 3 |
| C | A | 5 |
| D | B | 4 |
| E | B | 1 |
| F | C | 6 |
| G | C | 2 |
| H | D | 8 |
| I | E,F | 7 |
| J | G | 4 |

ให้นักศึกษาทำงานดังต่อไปนี้

1. เขียนแบบโครงข่ายงาน
2. หากิจกรรมวิกฤต สายงานวิกฤต และระยะเวลาแล้วเสร็จของโครงการ
3. เวลายืดหยุ่นต่างๆ ของแต่ละกิจกรรม

กิจกรรมวิกฤต A, B, C, D, F, G, H, I, J

TE A=0 B=0 C=0 D=0 E=7 F=0 G=0 H=0 I=0 J=0

4.

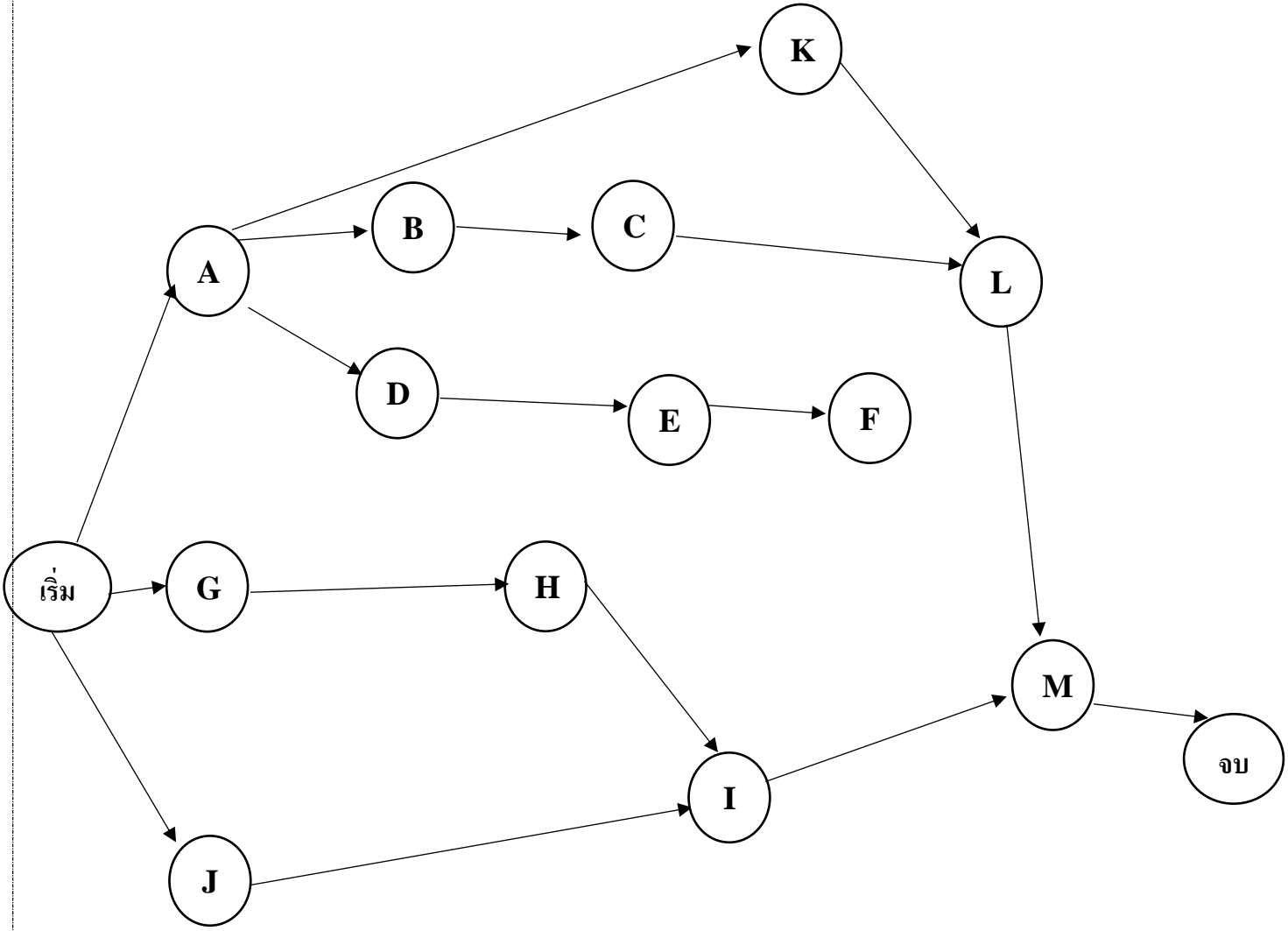

กิจกรรมต่างๆสิ่งที่ต้องทำ และความสัมพันธ์ของกิจกรรม มีดังนี้

| กิจกรรม | กิจกรรมที่ทำก่อน | ระยะเวลา(วัน) |
|---|---|---|
| A | - | 6 |
| B | A | 4 |
| C | B | 7 |
| D | A | 2 |
| E | D | 4 |
| F | E | 10 |
| G | - | 2 |
| H | G | 10 |
| I | H,J | 6 |
| J | - | 13 |
| K | A | 9 |
| L | C,K | 3 |
| M | I,L | 5 |

ให้นักศึกษาทำงานดังต่อไปนี้

1. เขียนแบบโครงข่ายงาน
2. หากิจกรรมวิกฤต สายงานวิกฤต และระยะเวลาแล้วเสร็จของโครงการ
3. เวลายืดหยุ่นต่างๆ ของแต่ละกิจกรรม

K
B
C
A
L
D
E
F
เริ่ม
G
H
M
จบ
I
J

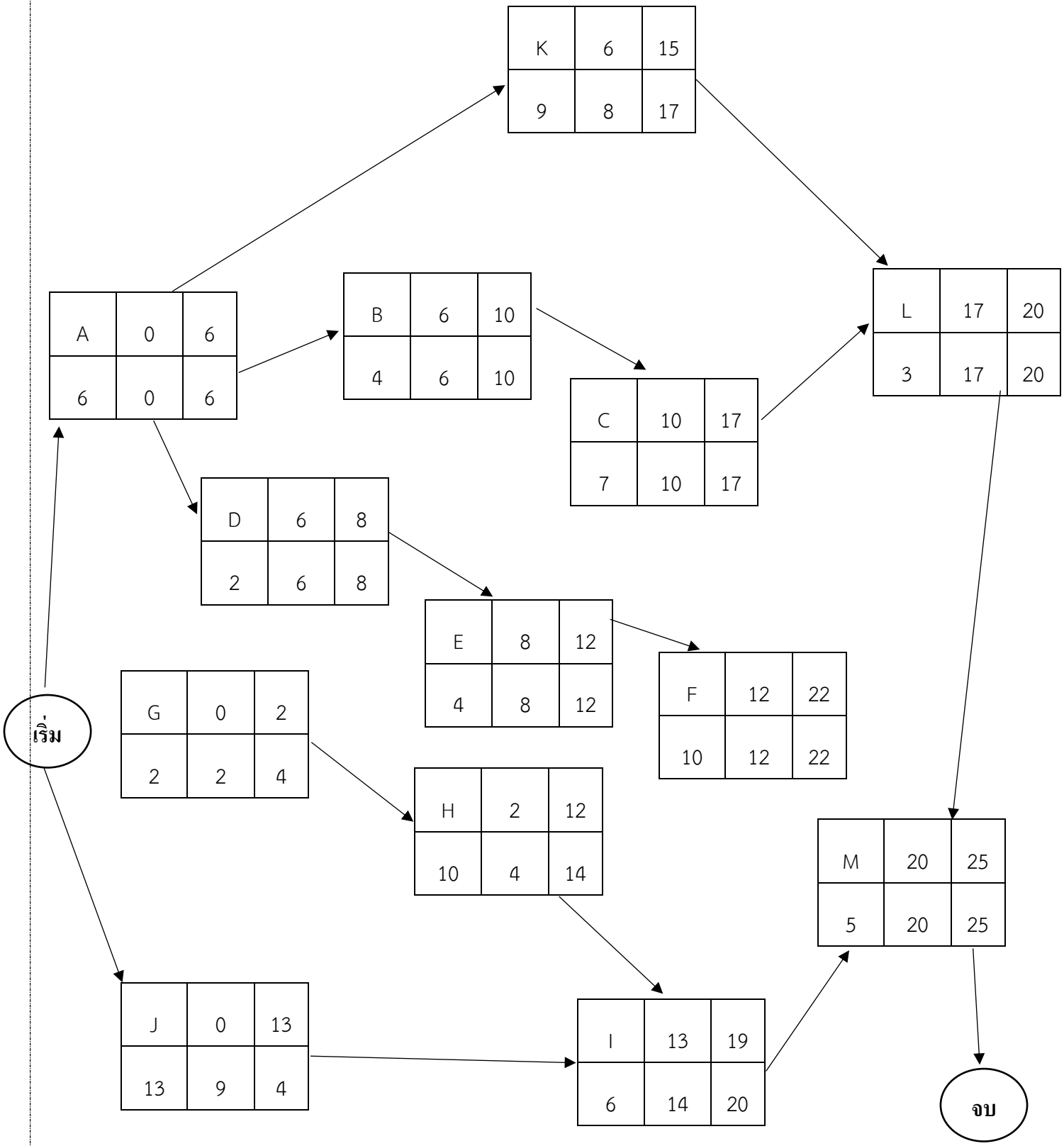
K 6 15
9 8 17
A 0 6
6 0 6
B 6 10
4 6 10
L 17 20
3 17 20
C 10 17
7 10 17
D 6 8
2 6 8
E 8 12
4 8 12
F 12 22
10 12 22
เริ่ม
G 0 2
2 2 4
H 2 12
10 4 14
M 20 25
5 20 25
J 0 13
13 9 4
I 13 19
6 14 20
จบ

กิจกรรมวิกฤต A, B, C, D, E, F, L, M,

TE A=0 B=0 C=0 D=0 E=0 F=0 G=2 H=2 I=1 J=9 K=2 L=0 M=0