http://al9ahira.com/

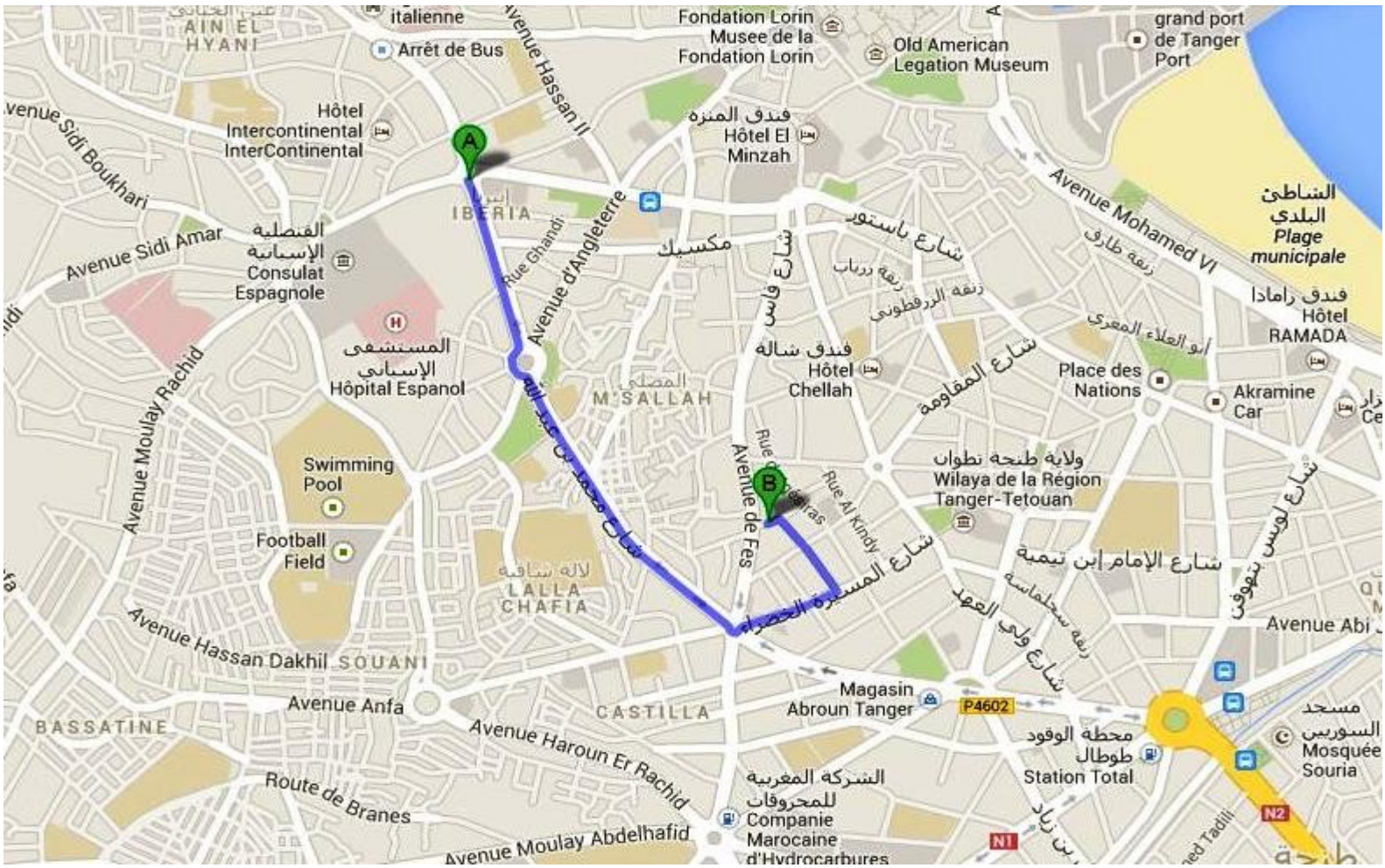

Itinéraire d'accès à Al9ahira (point B sur la carte) en partant de la Place Ibéria

المملكة المغربية

ROYAUME DU MAROC

Ministère de l'Enseignement Supérieur, de la Recherche Scientifique et de la Formation des Cadres

Présidence du Concours National Commun
École Mohammadia d'Ingénieurs

CONCOURS NATIONAL COMMUN
d'admission dans les Établissements de Formation d'Ingénieurs et Établissements Assimilés

Session 2014

ÉPREUVE D'INFORMATIQUE

Filière **MP/ PSI/ TSI**

Durée **2** heures

Cette épreuve comporte 11 pages au format A4, en plus de cette page de garde
L'usage de la calculatrice est *non autorisé*

alg-ahira

L'énoncé de cette épreuve, commune aux candidats des filières MP/ PSI/ TSI, comporte 11 pages.
L'usage de la calculatrice est interdit.

Les candidats sont informés que la précision des raisonnements ***algorithmiques*** *ainsi que le soin apporté à la rédaction et à la présentation des copies seront des éléments pris en compte dans la notation. Il convient en particulier de rappeler avec précision les* références *des questions abordées. Si, au cours de l'épreuve, un candidat repère ce qui peut lui sembler être une erreur d'énoncé, il le signale sur sa copie et poursuit sa composition en expliquant les raisons des initiatives qu'il est amené à prendre.*

Remarques générales :
- L'épreuve se compose de deux problèmes indépendants.
- Toutes les instructions et les fonctions demandées seront écrites en **langage C**.
- Les questions non traitées peuvent être admises pour aborder les questions ultérieures.
- Toute fonction peut être décomposée, si nécessaire, en plusieurs fonctions

PROBLÈME I : LES ADRESSES IP DES ORDINATEURS

✧✧✧

Présentation du problème :
Un réseau informatique est un ensemble d'ordinateurs interconnectés. Il permet la communication et l'échange des informations numériques. Il sert aussi au partage des ressources (imprimantes, disques,...) ou des applications.
Le réseau **Internet** est un réseau mondial associant des réseaux informatiques et des ressources de télécommunication. Il est destiné à la transmission de messages électroniques, d'informations multimédias et de fichiers.
L'acheminement de ces informations sur le réseau **Internet** est fondé sur un protocole, nommé le protocole **IP** (**Internet Protocol**). Ce protocole permet aux ordinateurs connectés sur **Internet** de communiquer entre eux en utilisant des adresses numériques, appelées **adresses IP**.

Préliminaires :
Définition d'une adresse IP :
Une **adresse IP** est un numéro servant à identifier d'une façon unique chaque ordinateur connecté à Internet. Les adresses IP sont utilisées pour transmettre les données à la bonne destination.
Format des adresses IP :
Les adresses IP les plus répandues sont formées de 4 nombres. Ainsi, chaque adresse IP, est

http://al9ahira.com

composée de 4 nombres entiers positifs ou nuls compris entre **0 et 255 (4 octets)**.
Ces octets sont séparés par des points. Une adresse **IP** est notée ainsi : $octet_0.octet_1.octet_2.octet_3$ avec **0 <= $octet_i$ <= 255 pour tout i tel que (0<=i<4)**.
Exemple d'dresse IP : 194.14.21.36 ($octet_0 = 194, octet_1 = 14, octet_2 = 21, octet_3 = 36$)
Notation :
Dans tout ce problème, on représentera une adresse IP par un tableau appelé **TO** de 4 nombres entiers tels que :

TO[0] représente le 1er nombre de l'adresse **IP (octet0)**
TO[1] représente le 2ème nombre de l'adresse **IP (octet1)**
TO[2] représente le 3ème nombre de l'adresse **IP (octet2)**
TO[3] représente le 4ème nombre de l'adresse **IP (octet3)**

Et l'adresse IP sera notée comme suit : **TO[0].TO[1].TO[2].TO[3]**

Question 1 : Vérification de la validité d'une adresse IP

Soit **TO** un tableau de **4** entiers, on dira que **TO** correspond à une adresse **IP valide**, si pour tout **i** tel que **(0<=i<4)**, on a : **0<=TO[i]<=255**
✍ Définir une fonction d'entête **int adresseIP(int TO[4])** qui retourne **1** si **TO** (le tableau en paramètre) correspond à **une adresse IP valide** ou **0** (zéro) sinon.
Exemples : :

- Si **TO[0]=192 TO [1]=22, TO [2]=58** et **TO[3]=168**, alors l'appel de la fonction **adresseIP(ITO)** retourne **1**
- Si **TO [0]=25, TO [1]=130, TO [2]=260, TO [3]=87** alors l'appel de la fonction **adresseIP(TO)** retourne **0**

Question 2 : Les classes d'une adresse IP

Une adresse IP se compose de 2 parties :

- La première partie est **l'identifiant réseau** (en anglais **NetID**), elle correspond à l'adresse du réseau dans l'**Internet**. Elle est constituée des octets gauches de l'adresse IP (**1** octet (octet0) pour les adresses de classe **A**, **2** octets (**octet0.octet1**) pour les adresses de classe **B**, et **3** octets (**octet0.octet1.octet2**) pour les adresses de la classe **C**). Les classes **A, B** et **C** sont définies ci-dessous
- La deuxième partie est l'**identifiant machine** (en anglais **HostID**), elle désigne l'adresse de la machine dans le réseau. Elle est constituée des octets de droite de l'adresse **IP** (les octets qui suivent l'**identifiant réseau**).

Il existe **5** classes d'adresses **IP (A, B, C, D** et **E)** selon le nombre d'octets de la partie **identifiant réseau** et les valeurs dans chaque octet.
On s'intéressera dans ce problème, exclusivement aux trois premières classes d'adresses **IP (A, B et C)** qui sont utilisées dans les réseaux standards.
Une adresse **IP** de classe **A** possède les caractéristiques suivantes :

Son Identifiant réseau est **TO[0]** avec(**1<= TO[0] <=126**)
Son identifiant machine est **TO[1].TO[2].TO[3]** avec
(**0<= TO[1]<=255**),(**0<= TO[2]<=255**) et (**1<= TO[3] <=254**)

Ainsi une adresse **IP** de classe **A** varie de **1.0.0.1** à **126.255.255.254**.

Exemples d'adresses IP de classe A :

http://al9ahira.com

Adresse IP	Identifiant Réseau	Identifiant machine
1.0.210.254	1	0.210.254
112.255.210.199	112	255.210.199

Question 2-a : Nombre de machines dans un réseau de classe A

On se propose de calculer le nombre maximum de machines que peut contenir un réseau dont l'adresse IP est de classe A (définie plus haut).

✍ Écrire la fonction d'entête **long nbMachinesA()** qui retourne le nombre de tous les identifiants machines distincts **2 à 2**, de classe A pour un identifiant réseau donné (**TO[0]** donné).

Remarque :

Pour tout identifiant réseau donné d'une adresse IP de classe A, l'identifiant machine est l'un des identifiants suivants : **0.0.1, 0.0.2,..., 0.0.254, 0.1.1, ..., 255.255.254**

Question 2-b : Détermination de la classe d'une adresse IP

Le tableau ci-dessous résume les caractéristiques des trois classes A, B et C des adresses IP

	Identifiant réseau	TO[0]	TO[1]	TO[2]	TO[3]	Valeurs possibles
A	TO[0]	1 à 126	0 à 255	à 255	1 à 254	1.0.0.1 à 126.255.255.254
B	TO [0].TO [1]	128 à 191	0 à 255	0 à 255	1 à 254	128.0.0.1 à 191.255.255.254
C	TO[0].TO[1].TO[2]	192 à 223	0 à 255	0 à 255	1 à 254	192.0.0.1 à 223.255.255.254

✍ Définir une fonction d'entête **char classe(int TO[4])** qui retourne le caractère 'A' ou 'B' ou 'C' correspondant à la classe de l'adresse IP du tableau TO donné en paramètre

Si le paramètre TO ne correspond pas à une adresse IP valide (voir **Question I-1**) ou si TO ne désigne pas une adresse IP de classe 'A' ou 'B' ou 'C', la fonction classe(TO) retournera le caractère 'X'

Exemple :

- Si TO[0]=194 TO [1]=252, TO [2]=18 et TO[3]=40, alors l'appel de la fonction classe(TO) retourne 'C'
- Si TO[0]=127 TO [1]=0, TO [2]=0 et TO[3]=1, alors l'appel de la fonction classe(TO) retourne 'X'

Question 3 : Le masque d'un réseau (NetMask)

Un **masque réseau** (en anglais NetMask) se présente sous la forme de 4 octets séparés par des points (comme une adresse IP), son rôle est de reconnaître l'identifiant réseau associé à une adresse IP en utilisant l'opération binaire "**et Binaire**" (définie plus bas)

Question 3-a : Décomposition binaire

✍ Définir une fonction d'entête **void binaire(int octet, int bin[8])** qui met la représentation binaire du nombre **octet** (première paramètre supposé entre 0 et 255) dans le tableau **bin** (deuxième paramètre). Chaque élément **bin[i]** pour **i** tel que **0<=i<8** , contiendra **0** ou **1** selon la décomposition binaire du nombre **octet** qui sera ainsi : **bin[7]bin[6]bin[5]bin[4]bin[3]bin[2]bin[1]bin[0]** (voir exemple)

Remarque : bin[0] contiendra le bit de poids faible.

Exemple :

soit **bin** un tableau de **8** entiers déjà déclaré, alors l'appel de la fonction **binaire(75,bin)**, va mettre les bits suivants dans le tableau **bin**

http://al9ahira.com

bin[0]=1, bin[1]=1, bin[2]=0, bin[3]=1, bin[4]=0, bin[5]=0, bin[6]=1et bin[7]=0
La décomposition binaire de **75** est notée ainsi **01001011**.

Question 3-b : L'opération "etBinaire" entre 2 entiers

L'opération **"etBinaire"** est effectuée **bit** à **bit** sur les représentations binaires de nombres entiers selon les règles suivantes :
0 "etBinaire" 0 = 0, 0 "etBinaire" 1 = 0, 1 "etBinaire" 0= 0, 1 "etBinaire"1 =1
✍ Soient **x** et **y** deux entiers tels que **(0<= x<=255) et (0<=y<=255)**, écrire une fonction d'entête **int etBinaire(int x, int y)** qui retourne le résultat décimal (en base 10) de l'opération **x "etBinaire" y** (définie plus haut).
Exemple :
Si **x =45 et y=138** alors l'appel **etBinaire(x, y)** retourne **8**, **x** en binaire **00101101**, **y** en binaire **10001010**, **x"etBinaire"y** est **00001000 (8)**.

Question 3-c : Détermination de l'identifiant réseau

Le **masque réseau** comprend dans sa notation **binaire** des **1** aux niveaux des bits de la partie **identifiant réseau** de l'adresse **IP** et des **zéros** aux niveaux des bits de l'identifiant machine. Le tableau suivant donne les valeurs du **masque réseau** en fonction des classes d'adresse **IP**

Classe	Masque réseau en binaire	Masque réseau décimal
A	11111111.00000000.00000000.00000000	255.0.0.0
B	11111111.11111111.00000000.00000000	255.255.0.0
C	11111111.11111111.11111111.00000000	255.255.255.0

Pour obtenir les octets de l'identifiant réseau (**NetId**), il suffit d'effectuer l'opération **"etBinaire"** (définie dans la question **I-3-b**) entre les octets de l'adresse **IP** (**TO**) et les octets du masque de réseau.

✍En utilisant l'opération **"etBinaire"**, définir la fonction d'entête
void idReseau(int TO[4], int NetId[4]) qui met dans le tableau **NetId** (deuxième paramètre) les octets de l'**identifiant réseau** de l'adresse **IP** représentée par **TO**(premier paramètre) et supposée être de classe 'A' ou 'B' ou 'C'
Remarque : Les octets non significatifs de l'**identifiant réseau NetId** seront des **0**
Exemple :
Soit l'adresse **IP** représentée par : **36.142.123.12**, (**TO [0]=36, TO [1]=142, TO [2]=123** et **TO[3]=12**), alors c'est une adresse de classe 'A' et son **masque de réseau** est **255.0.0.0** (voir tableau des masques réseaux définis ci-dessus). Ainsi **NetId[0]= 36"etBinaire"255, NetId[1]=142 "etBinaire" 0, NetId[2]=123"etBinaire" 0** , et **NetId[3]= 12 "etBinaire" 0**
Dans ce cas l'appel de la fonction **idReseau(TO, NetId)**, va mettre les valeurs suivantes dans **NetID, NetId [0]=36 NetId [1]=0, NetId [2]=0** et **NetId[3]= 0**

Question 4 : Le DNS (Domain Name System)

Au lieu d'utiliser directement des adresses **IP** numériques pour identifier des ordinateurs, il est possible de les désigner par des **noms de domaines**, plus faciles à retenir, grâce à un système appelé **DNS (Domain Name System)**. Le **DNS** permet ainsi d'associer des noms aux adresses **IP** numériques et d'organiser ces noms de façon plus signifiante pour l'utilisateur. Il s'agit dans ce qui suit de rechercher un nom de domaine associé à une adresse IP en utilisant la recherche dichotomique.

http://al9ahira.com

Question 4-a : Recherche dichotomique dans un tableau trié

Soit T un tableau de N (N>0) entiers classés par ordre croissant (pour tout i tel que (0<=i<(N-1)), on a T[i]<=T[i+1])

On recherche si x, un nombre entier quelconque, est un élément du tableau trié T en utilisant la recherche dichotomique dont le principe est le suivant :

- On calcule m le milieu des indices de l'intervalle de recherche (Au début l'intervalle de recherche est tout le tableau T et les indices varient entre 0 et (N-1))
- Si x =T[m] alors x est un élément du tableau T et on termine le traitement.
- Sinon (si x!=T[m]) on réduit l'intervalle de recherche en sélectionnant la partie de l'intervalle de recherche pouvant contenir x

Ce traitement (calcul de m et comparaison de x avec T[m]) se répète pour chaque intervalle de recherche. Et on arrête si x est trouvé dans un intervalle de recherche, ou si x ne pourra jamais se trouver dans l'intervalle de recherche.

Exemple de déroulement d'une recherche dichotomique : Soit T un tableau de 10 entiers classés par ordre croissant, comme suit : T[0]=2,T[1]=5,T[2]=8 T[3]=9,T[4]=13, T[5]=20, T[6]= 32,T[7]=58,T[8]= 62,T[9]=80 et on recherche x=20

	Intervalle de recherche	m (indice du milieu)	Comparaison
1ère itération	T[0] à T[9]	m =(0+9)/2 = 4 (division entière)	x>T[4]
2ème itération	T[5] à T[9]	m =(5+9)/2 = 7	x<T[7]
3ème itération	T[5] à T[6]	m =(5+6)/2 = 5	x=T[5](trouvé)

Soit T un tableau de N entiers distincts 2 à 2 et triés par ordre croissant. Soient **inf** et **sup** 2 entiers tels que 0<=inf<=sup<N et soit x un entier quelconque

✍Définir une fonction **récursive** d'entête

int rechercheDicho(int N, int T[ ], int inf, int sup, int x). Cette fonction utilise le principe de **la recherche dichotomique** pour rechercher x et elle retourne l'indice i (inf<=i<=sup), tel que x=T[i] ou elle retourne -1 s'il n'existe aucun i (inf<=i<=sup), tel que x=T[i].

Exemple :

Soit N=8 et T un tableau des 8 entiers suivants : T[0]=1, T[1]=4, T[2]=6, T[3]=9, T[4]=10, T[5]=15, T[6]= 18,T[7]=30, si inf=2, sup =6 et x=15, alors l'appel

rechercheDicho(N,T, inf, sup, x) retournera 5

Question 4-b : Recherche du nom associé à une adresse IP

On considère la structure **struct machine** définie ci-dessous qui associe un nom à un identifiant machine d'une adresse IP de classe C (l'identifiant machine d'une adresse IP de classe C est composé du seul octet TO[3])

```
struct machine
    { int hostId ; //l'identifiant machine d'une adresse IP de classe C
      char nom[100] ; // Le nom associé à l'adresse IP
    } ;
```

- Soit N une constante entière strictement positive déjà définie
- Soit **tabMachines** déclaré ainsi : **struct machine tabMachines**[N] ;

Le tableau **tabMachines** contient des identifiants machines des adresses IP de classe C ayant un même **identifiant réseau** ainsi que les noms qui lui sont associés.

http://al9ahira.com

On suppose que le tableau **tabMachines** est trié par ordre croissant des **identifiants machines** (**hostId**) et que ces **identifiants machines** sont distincts **2 à 2** ainsi : Pour tout **i** tel que **0<=i<(N-1)**), on a **tabMachine[i].hostId< tabMachines[i+1].hostId**

✍En utilisant la question précédente (**Question I-4-a**), écrire la fonction d'entête :
int nomMachine(int N, struct machine tabMachines[ ], int x, char nomR[ ]) qui recherche **x** parmi les **identifiants machines** du **tableau tabMachines**.

Ainsi si **x** correspond au champ **hostId** d'un élément du tableau **tabMachine**, (s'il existe **i** (**0<=i<N**) tel que **x= tabMachine[i].hostId**), il faut mettre dans le chaîne **nomR** (nom recherché) le nom associé à cette adresse **IP** dans la structure **struct machine** et dans ce cas la fonction retournera l'indice **i**. Sinon, si **x** ne correspond à aucun champ **hostId** d'un élément du tableau **tabMachine, nomR** contiendra une chaîne vide ("), et la fonction retournera **-1.**

Exemple :

Soit **tabMachines**, un tableau de 4 éléments de type **struct machine** triés par ordre croissant du champ **hostId** comme suit :

champ	tabMachines[0]	tabMachines[1]	tabMachines[2]	tabMachines[3]
hostId	65	98	205	233
nom	"machineX"	"machineA"	"machineY"	"machineB"

Soit **x=205** et **nomR** une chaîne de caractères déjà déclarée, alors l'appel de la fonction **nomMachine(4, tabMachines, x, nomR)** va retourner **2** (car **x= tabMachines[2].hostId**) et on aura **nomR="machineY"**.

PROBLÈME II : SIMULATION DE LA FILE D'ATTENTE D'UN SERVEUR D'IMPRESSION PRÉAMBULE

✧✧✧

Préambule :

En informatique, une file d'attente est un ensemble organisé d'éléments en attente d'un traitement ultérieur. Elle est fondée sur le principe appelé en anglais "FIFO" pour (**First In, First Out**), ce qui désigne que le premier élément ajouté à la file d'attente sera le premier à être traité. Les files d'attentes ont plusieurs applications en programmation. On citera par exemple :

- La recherche opérationnelle qui permet de modéliser un système admettant un phénomène d'attente, de calculer ses performances et de déterminer ses caractéristiques.
- La théorie des graphes.
- Les Télécommunications qui font usage de théories et de méthodes issues du calcul des probabilités, et connues sous le nom de théorie des files d'attentes.

http://al9ahira.com

Les serveurs d'impression utilisent aussi des files d'attente pour traiter les requêtes dans l'ordre dans lequel elles arrivent. Ainsi, le problème suivant traite la simulation du gestionnaire d'une imprimante en représentant les noms de fichiers en attente d'impression sous forme d'une file d'attente.

Rappels :

Les fonctions de prototypes suivants définis dans la bibliothèque du langage C peuvent être appelées au besoin :

- Fonctions définies dans le fichier **stdio.h**
  - **int printf(const char* format, ...)** : affiche sur l'écran la chaîne en paramètre
  - **FILE *fopen(char *nom, char *m)** : ouvre le fichier nom avec le mode d'ouverture **m** (**m="r"** pour la lecture et **m="w"** pour l'écriture)
  - **int fgetc(FILE *f)** lit un caractère du fichier texte d'adresse **f** et le retourne
  - **char*fgets(char * ligne, int max, FILE *f)** : lit une ligne du fichier texte d'adresse **f**, et la met dans la chaîne ligne, **max** est le nombre maximum de caractères de la ligne. **fgets** retourne l'adresse de la ligne lue ou **NULL** à la fin de fichier,

- Fonctions définies dans le fichier **string.h, int strcpy(const char*s1, const char*s2)** copie la chaîne **s2** dans **s1**.

A : Représentation de la file d'attente du serveur d'impression par un tableau

Dans cette partie, on représentera la file d'attente des fichiers à imprimer sous forme d'un tableau de chaînes de caractères contenant les noms de fichiers en attente d'impression.

Déclarations de constantes et variables globales

On suppose avoir déclaré et défini la constante et les variables globales suivantes :

MAX, une constante entière strictement positive (MAX>0) représentant le nombre maximum de fichiers pouvant se trouver dans la file d'attente du serveur d'impression.

T un tableau de chaines de caractères destiné à contenir la liste des noms de fichiers en attente d'impression dans l'ordre d'attente, déclaré ainsi : **char T[MAX][80]** ; on suppose que les noms de fichiers en attente d'impression ont des longueurs inférieurs à 80.

indiceFin une variable entière telle que (**-1<=indiceFin<MAX**) Si l'entier **indiceFin** est positif ou nul, il indique l'indice dans le tableau T du dernier nom de fichier qui a été ajouté dans la file d'attente du serveur d'impression. Sinon (si **indiceFin=-1**), il indique qu'il n'y a aucun fichier en attente d'impression et dans ce cas toutes les chaînes de caractères contenues dans le tableau T sont vides.

Appellations :

-On dira que la file d'attente du serveur d'impression **est vide** si toutes les chaines de caractères que contient le tableau T sont vides (dans ce cas **indiceFin=-1**)

-On dira que la file d'attente du serveur d'impression est **pleine** si aucune chaine de carac-

http://al9ahira.com

tères du tableau T n'est vide (dans ce cas **indiceFin=MAX-1**)

Question 5 : Fonctions préliminaires

Question 5-a : Initialisation de la file d'attente

✍Écrire une fonction d'entête : **void initialiser()** qui permet d'initialiser toutes les chaines de caractères du tableau T avec la chaîne **vide** et d'initialiser la variable globale **indiceFin** avec la valeur **-1**.

Remarque : La chaine de caractères "" représente une chaîne **vide**.

Exemple :

Soit MAX=4, après l'appel de la fonction **initialiser()**, on aura T[0]="", T[1]="", T[2]="", T[3]="" et **indiceFin=-1**.

Question 5-b : File d'attente vide

✍Écrire une fonction d'entête : **int vide()**.qui retourne la valeur **1** si la file d'attente du serveur d'impression est **vide** ou la valeur **0 (zéro)** sinon (voir la désignation d'une file d'attente du serveur d'impression **vide** plus haut).

Exemple :

Soit **MAX=3 et** T[0]="", T[1]="", T[2]="", dans ce cas **indiceFin=-1** et la file est **vide**, alors l'appel de la fonction **vide()** va retourner **1**.

Question 5-c : File d'attente pleine

✍Écrire une fonction d'entête : **int pleine()** qui retourne la valeur **1** si la file d'attente du serveur d'impression est **pleine** ou la valeur **0 (zéro)** sinon (voir la désignation d'une file d'attente du serveur d'impression **pleine** plus haut).

Exemple : Soit MAX=3 et T[0]="f1.txt", T[1]="f2.txt" T[2]="f3.txt", alors **indiceFin=2** et la file est **pleine**, l'appel de la fonction **pleine()** va retourner **1**.

Question 6 : Ajout d'un fichier à la fin de la file d'attente du serveur d'impression

Il s'agit de demander l'impression d'un fichier, dans ce cas il faut l'ajouter à la fin de la file d'attente du serveur d'impression représenté par le tableau T.

✍Écrire la fonction d'entête : **int ajouter(char nomF[ ])** qui copie la chaîne de caractères **nomF** (chaîne en paramètre) dans le tableau T à l'indice (**indiceFin+1**), si la file d'attente du serveur d'impression n'est pas pleine puis met à jour la variable **indiceFin** (voir exemple)

Si la file d'attente du serveur d'impression est **pleine**, la chaîne de caractères **nomF** ne sera pas ajoutée et **indiceFin** ne sera pas modifié Cette fonction retourne **1** si **nomF** a été ajouté dans la file ou **0 (zéro)** sinon.

Exemples :

-Soit MAX=4, T[0]= "fich.txt", T[1]="mondoc.doc", T[2]= "", T[3]= "", dans ce cas **indiceFin=1** et la file d'attente du serveur d'impression n'est pas **pleine**. Soit la chaîne **nomF= "info.txt"**, alors l'appel **ajouter(nomF)** va retourner **1** et on aura T[0]= "fich.txt", T[1]= "mondoc.doc",T[2]= "info.txt", T[3]= "",et **indiceFin=2**.

-Soit MAX=3, T[0]= "concours.don", T[1]="cnc.txt", T[2]="algo.txt",dans ce cas **indiceFin=2** et la file d'attente du serveur d'impression est **pleine**. Soit la chaîne **nomF= "langageC.txt"**, alors l'appel **ajouter(nomF)** va retourner **0** avec T[0]= "concours.don", T[1]="cnc.txt", T[2]="algo.txt" et **indiceFin=2**.

Question 7 : Suppression du premier nom de fichier entré dans la file d'attente

http://al9ahira.com

On suppose que le premier fichier se trouvant dans la file d'attente du serveur d'impression (le fichier dont le nom se trouve dans T[0]) vient d'être imprimé. On doit alors le supprimer de la file d'attente.

✍Écrire la fonction d'entête : **int supprimer(char nomF[ ])**

-Si la file d'attente du serveur d'impression **n'est pas vide**, cette fonction copie dans le paramètre **nomF** la chaîne T[0] (le premier élément entré dans la file d'attente) puis supprime cet élément du tableau T. Dans ce cas, on aura un décalage de la sorte : T[1] deviendra T[0], T[2] deviendra T[1] , et ainsi de suite jusqu'à T[**indiceFin**] qui deviendra T[**indiceFin-1**] puis tous les autres éléments du tableau T seront des chaines vides (T[i]= "" pout tout **i** tel que **indiceFin<=i<MAX-1**). A la fin, il faut mettre à jour **indiceFIN** (en le décrémentant)

-Si la file d'attente du serveur d'impression est **vide (indiceFIN=-1)**, cette fonction met une chaîne **vide** dans le paramètre **nomF** et aucun changement ne sera effectué dans le tableau T ainsi que **indiceFIN** ne sera pas modifié.

Cette fonction retourne **1** si le premier élément de la file d'attente (T[0]) a bien été supprimé (file d'attente non vide) ou **0** (zéro) sinon (si la file d'attente est vide).

Exemple :

Soit MAX=3 , T[0]= "**article.txt**", T[1]= "**fichier.xls**", T[2]= "" (**indiceFin=1**) Soit **nomF** une chaîne de caractères déjà déclaré, alors l'appel de la fonction **supprimer(nomF)** va retourner **1** et on aura : **nomF= "article.txt "**, T[0]="**fichier.xls**", T[1]= "", T[2]= "", et **indiceFin=0**

B : Représentation de la file d'attente du serveur d'impression par une liste chaînée

Il s'agit dans cette partie d'utiliser une liste chaînée pour représenter la file d'attente du serveur d'impression Pour ce faire, on déclare le type **struct fileAttente** comme suit :

```
struct fileAttente
        { char nomF[80] ; // nom d'un fichier en attente d'impression
        struct fileAttente *suiv ; // l'adresse de l'élément suivant
        } ;
```

Ainsi la file d'attente d'impression sera représentée pour une liste chaînée d'éléments de type **struct fileAttente**. Le premier élément de cette liste aura dans son champ **nomF**, le nom du premier fichier à demander une impression et dans son champ **suiv**, l'adresse du 2ème élément (le nom du 2ème fichier à demander une impression) et ainsi de suite le dernier élément de cette liste chaînée aura la valeur NULL dans son champ **suiv**.

Pour toutes les questions suivantes, on suppose avoir crée une liste chaînée non vide de type **struct fileAttente** et dont l'adresse de son premier élément est la variable globale **teteListe**, déclarée ainsi : **struct fileAttente *teteListe ;**

Question 8

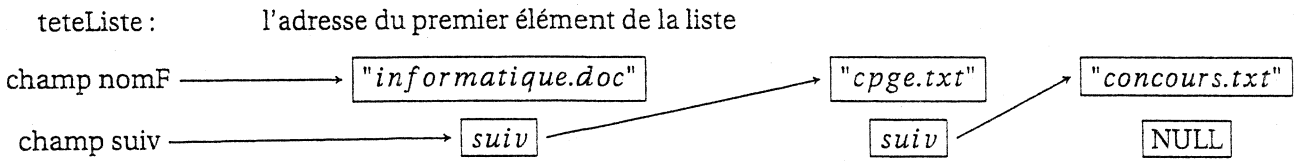

: Affichage dans l'ordre d'attente des noms des fichiers

✍Définir le fonction **int afficher()** qui permet d'afficher sur l'écran dans l'ordre d'attente, les noms des fichiers qui sont représentés dans la liste chaînée dont le premier élément a l'adresse **teteListe** (**teteListe** est supposée déclarée et définie). Cette fonction retourne le nombre de fichiers qui sont en attente d'impression.

Exemple :

http://al9ahira.com

On suppose avoir déjà crée une liste chaînée représentant 3 fichiers qui ont demandé l'impression dans l'ordre suivant : **"informatique.doc"** puis **"cpge.txt"** puis **"concours.txt "**. Le premier élément de cette liste a pour adresse **teteListe**. Cette liste peut être schématisée comme suit :

L'appel de la fonction **afficher()** va retourner 3 et afficher sur l'écran : Les fichiers en attente d'impression sont : **informatique.doc, cpge.txt, concours.txt**

Question 9

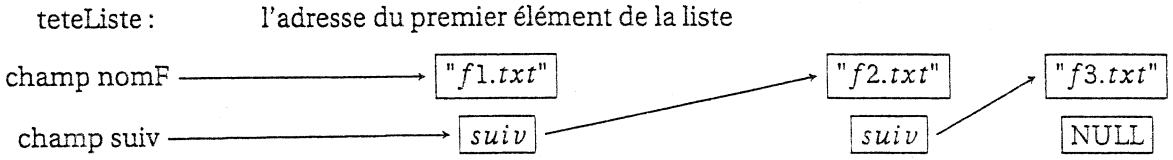

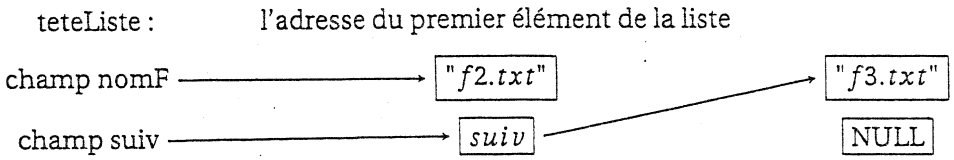

: Simulation de l'impression d'un fichier

Il s'agit de simuler l'impression du premier fichier se trouvant dans la file d'attente du serveur d'impression en **affichant sur l'écran son contenu**

✍Écrire la fonction **void imprimer()** qui **affiche sur l'écran** le contenu du fichier (supposé être un fichier texte) dont le nom se trouve dans le champ **nomF** du premier élément de la liste chaînée (le premier élément a pour adresse **teteListe**).

Après l'affichage du contenu du premier fichier de la liste, il faut supprimer son nom de la liste chaînée et mettre à jour l'adresse **teteListe** (voir exemple)

Exemple :

Soit **f1.txt** le nom du fichier texte dont le contenu est le suivant : **Épreuve d'informatique CNC 2014** Soit la file d'attente d'impression représentée par la liste chaînée suivante :

Après l'appel de la fonction **imprimer()**, on aura l'affichage suivant sur l'écran : Le contenu du fichier **f1.txt** est : **Épreuve d'informatique CNC 2014**

Et la file d'attente d'impression sera représentée ainsi :

Question 10

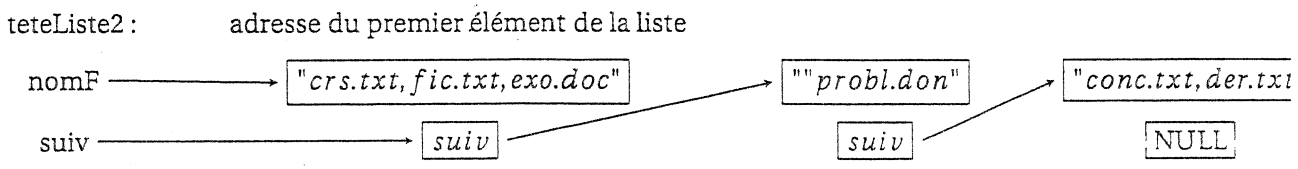

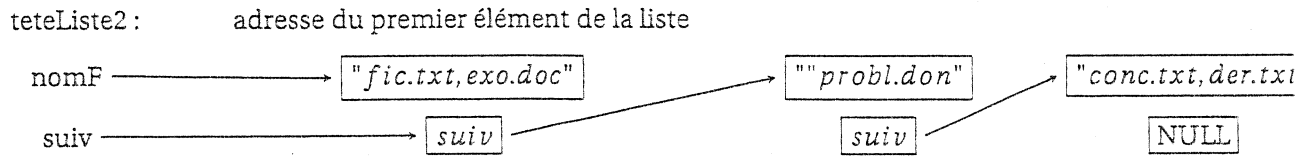

: Retrait d'un nom de fichier de la liste d'attente

http://al9ahira.com

On suppose dans ce qui suit que le champ **nomF** de la structure **struct fileAttente** contient un **nombre variable** (ce nombre est strictement positif) de noms de fichiers séparés par des virgules. Ces noms sont mis dans l'ordre de leurs demandes d'impression.

Remarque : Les noms de fichiers contenus dans cette file d'attente ne contiennent pas le caractère virgule (,) ce caractère est un séparateur entre les noms de fichiers.

On suppose avoir crée une telle liste chaînée non vide, dont l'adresse de son premier élément est la variable globale **teteListe2** et on souhaite retirer le premier fichier qui a été mis en attente d'impression dans cette liste.

✍Écrire la fonction d'entête : **void retirer(char nomR[ ])**, cette fonction supprime le premier nom de fichier se trouvant dans la liste chaînée (le premier élément de cette liste a pour adresse **teteListe2**). Le paramètre **nomR** de cette fonction contiendra le nom du fichier qui a été retiré de la liste chaînée. On suppose que le champ **nomF** du premier élément de la liste contient au moins 2 noms de fichiers (voir exemple).

Exemple : Soit la file d'attente représentée par la liste chaînée ainsi :

Soit **nomR** une chaîne de caractères déjà déclarée, après l'appel de la fonction **retirer(nomR)**, on aura **nomR="crs.txt"** et la liste chaînée sera représentée comme suit :

✧✧✧

FIN DE L'ÉPREUVE

http://al9ahira.com

Rien ne saurait remplacer un livre en papier

Des livres de prépas très joliment imprimés
à des prix très accessibles

Al9ahira

En 3 clics seulement, on livre, tu étudies

en ligne

CLICK HERE

La qualité est notre point fort.

Vos commentaires sont importants pour nous
Pour toute information, n'hésitez pas à nous contacter

mailto:al9ahira@gmail.com
http://al9ahira.com/
Tél : 0539/34 33 20
7, rue Égypte. Tanger