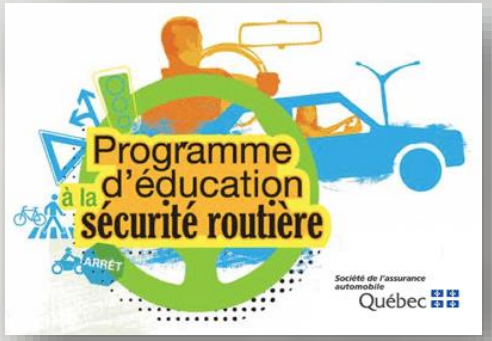

Examen préalable à l'obtention du permis de conduire d'apprenti conducteur (classe 5)

Module 5

N^{0} de l'examen : **F-201021-112002**

Important :

- Cette version de l'examen renferme une question par page permettant de proposer des illustrations de grand format. Ceci est uniquement dans le but de faire ressortir certains petits détails importants (ex. : feux de circulation).
- L'examen doit être fait de façon **individuelle**, sans possibilité d'obtenir des réponses via un appareil mobile ou une autre personne en classe ou à distance.

CONSIGNES

- Cet examen comporte 24 questions.
- Lisez attentivement chaque question avant d’y répondre.
- Il n’y a qu’une seule bonne réponse pour chaque question.
- En cas d’échec, un délai avant la reprise de l’examen sera exigé afin de permettre à l’apprenant de réviser les contenus du cours.

CONSIGNES

- Inscrivez les renseignements demandés.
- Pour chaque question, cochez un seul « X » à la réponse choisie.
- Notez que chaque question comporte 3 ou 4 choix de réponse.
- La note de passage est de 75 %.

Devez-vous utiliser les feux de croisement lorsque vous croisez un véhicules la nuit?

A. Par courtoisie, à 100 mètres du véhicule qui approche.

B. Oui, à 150 mètres ou plus du véhicule qui approche.

C. Non, il est toujours plus sécuritaire de circuler avec les feux de route.

Ce panneau indique...

A. l’obligation pour le conducteur dans la voie de droite de se déplacer dans la voie de gauche.

B. la fin de la circulation à double sens et le début de la circulation à sens unique.

C. le rétrécissement d’une voie.

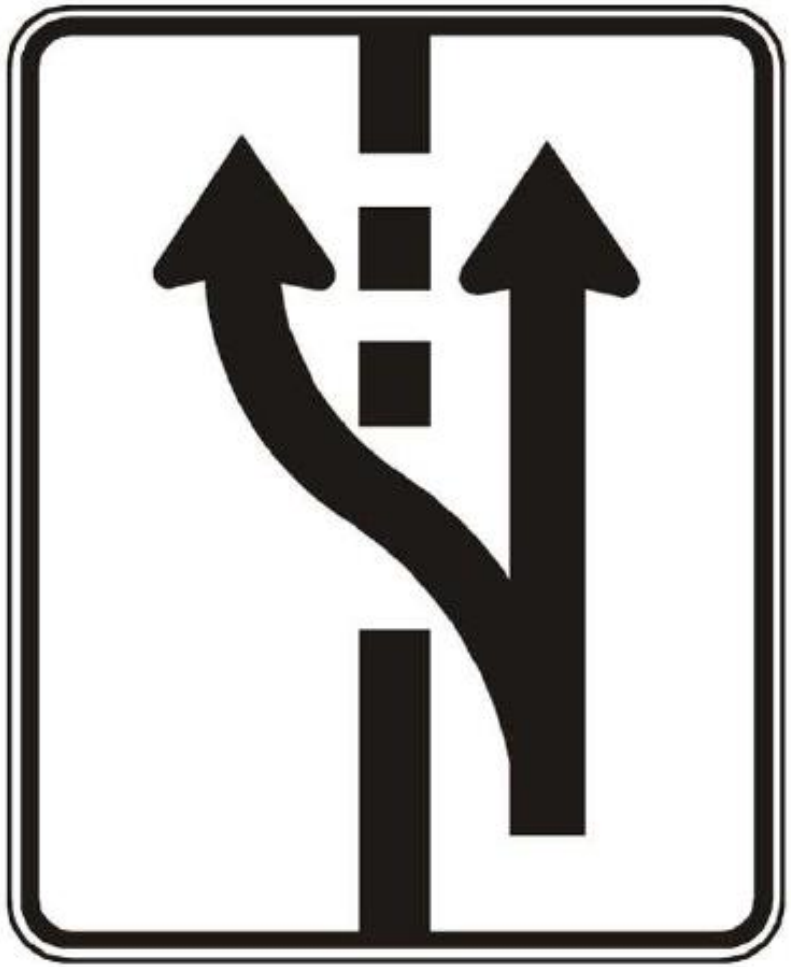

Dans la situation illustrée, le risque le plus important est dans quelle zone?

A. Zone 2

B. Zone 4

C. Zone 3

D. Zone 1

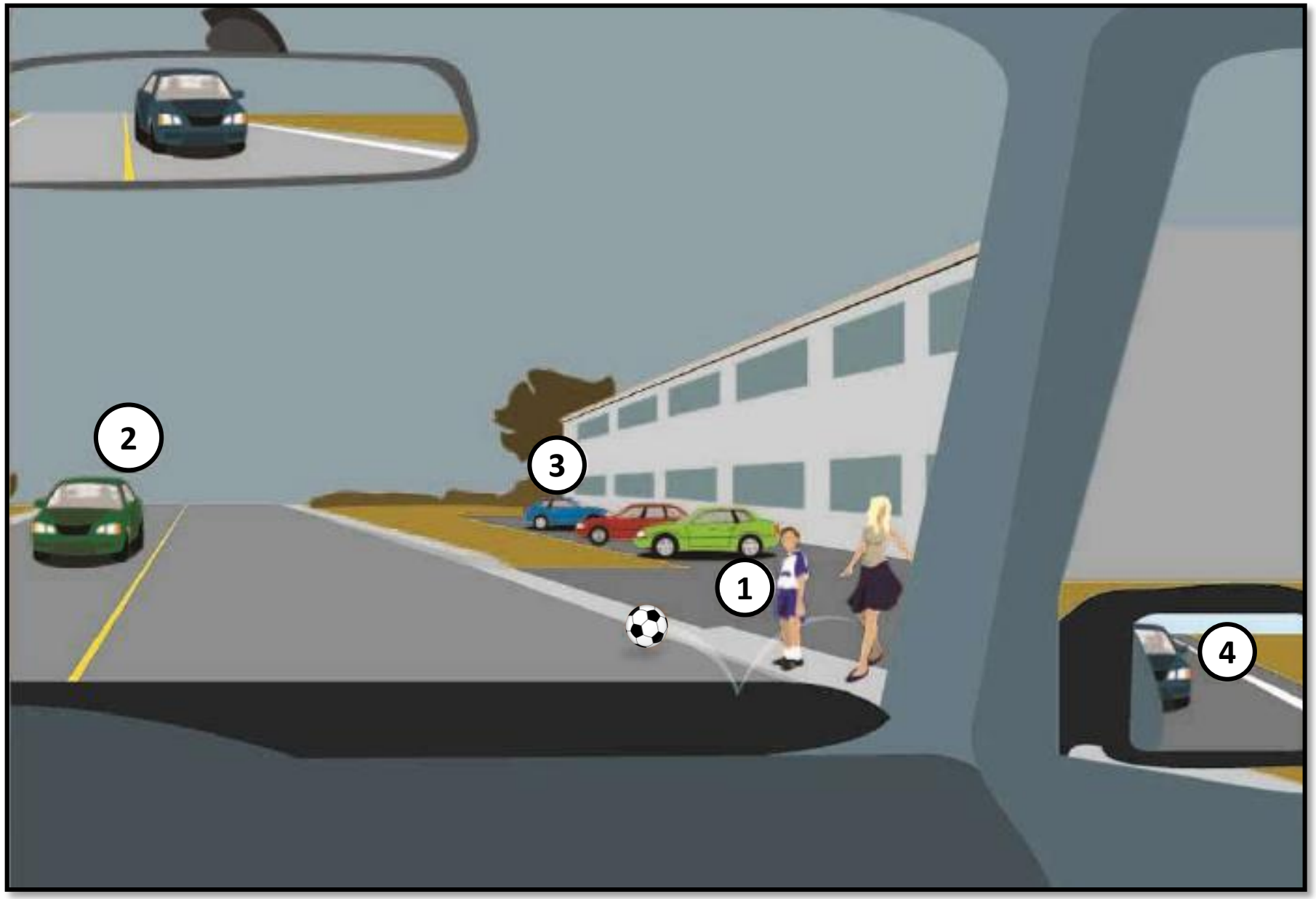

Dans la situation illustrée, le risque le plus important est dans quelle zone?

A. Zone 2

B. Zone 3

C. Zone 4

D. Zone 1

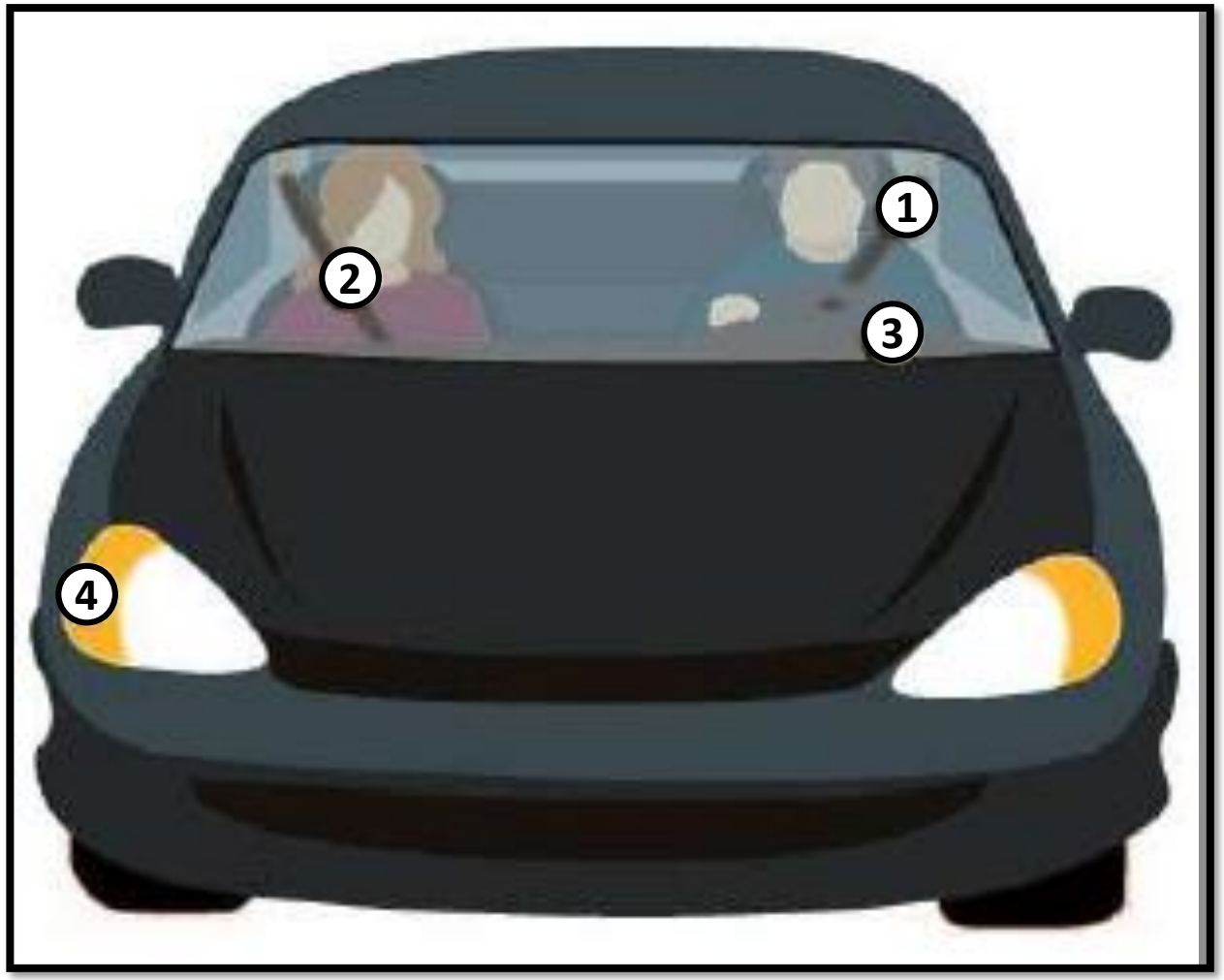

Indiquez toutes les action illégales parmi les comportements 1 à 4.

A. 2, 3, 4

B. Aucune

C. 1, 2

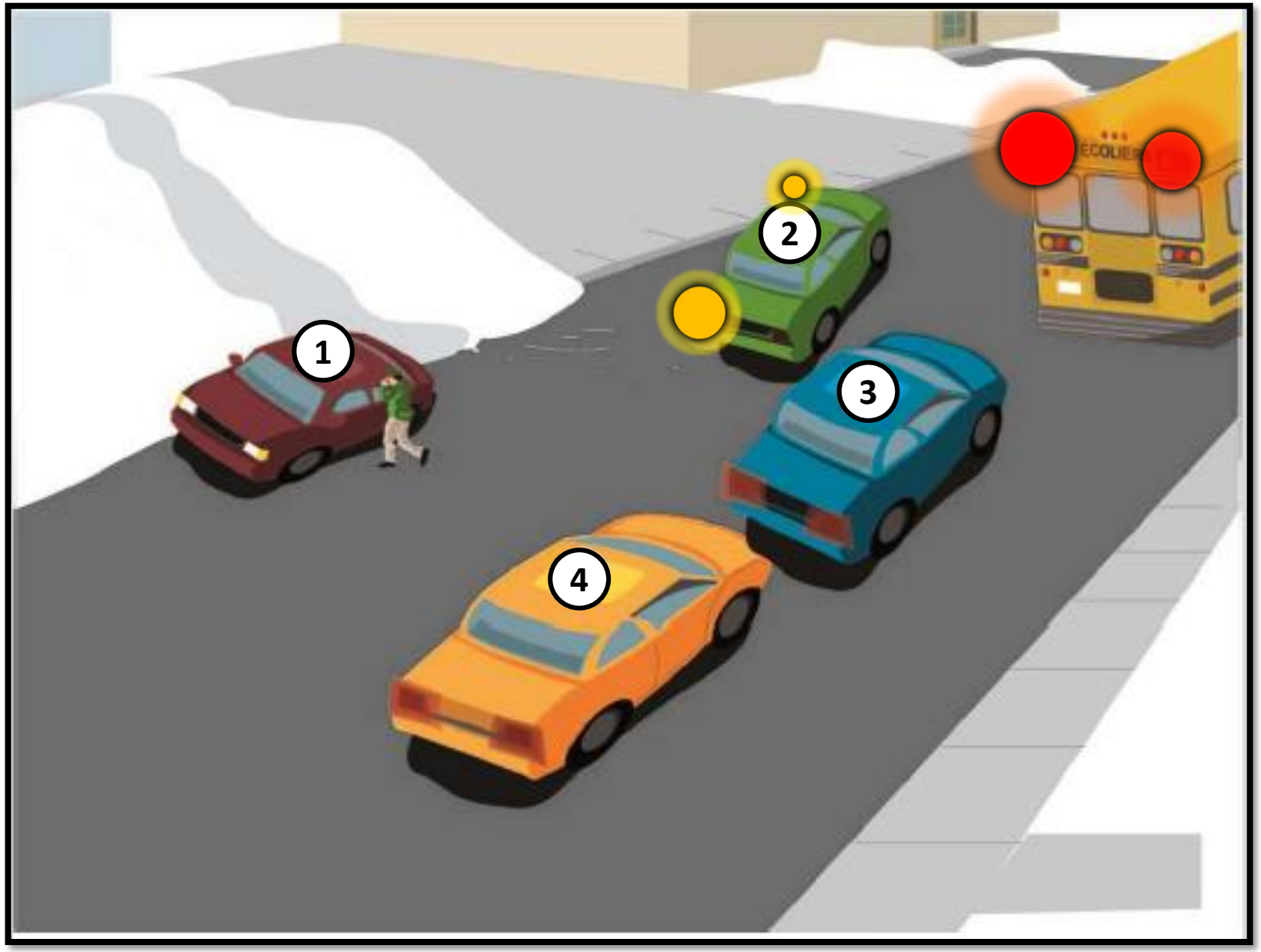

Indiquez toutes les actions illégales parmi les comportements 1 à 6.

A. 2, 3, 4

B. 2, 4

C. 1, 5, 6

D. 1, 3

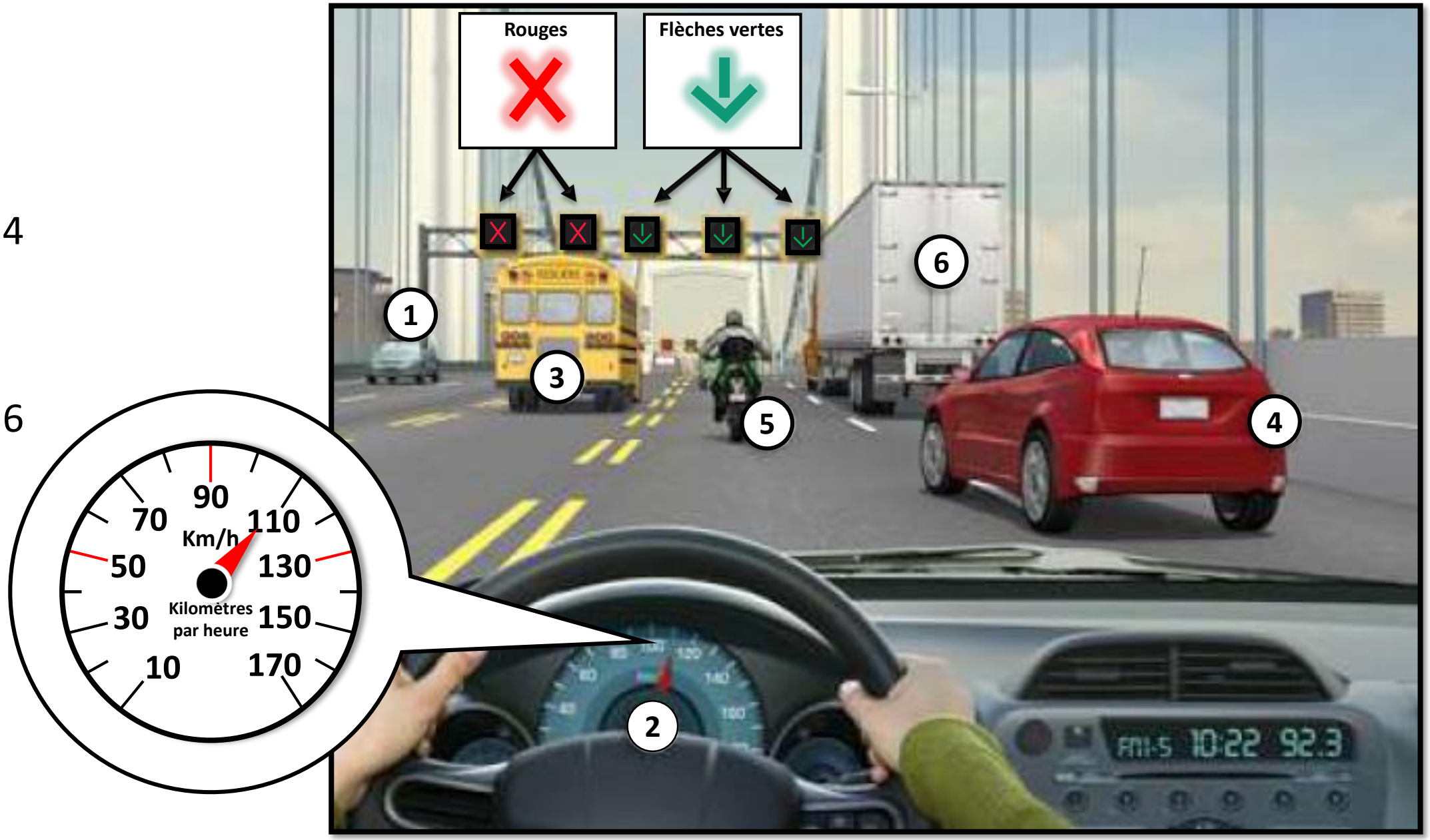

Dans la situation illustrée, que doit faire le véhicule 2?

A. S’immobiliser ou tourner à droite.

B. S’immobiliser.

C. S’immobiliser complètement avant de tourner à gauche.

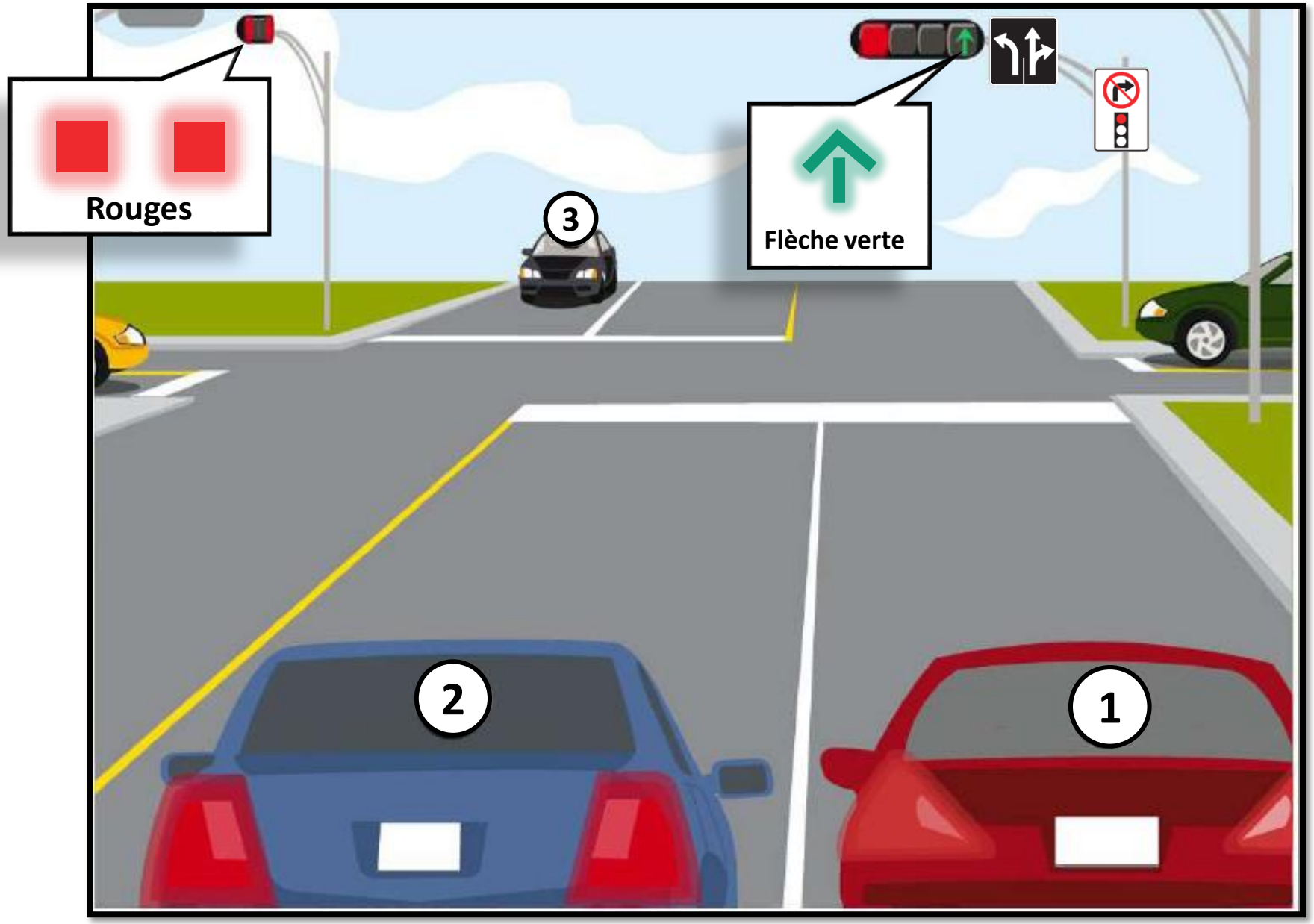

Dans la situation illustrée, le risque le plus important est dans quelle zone?

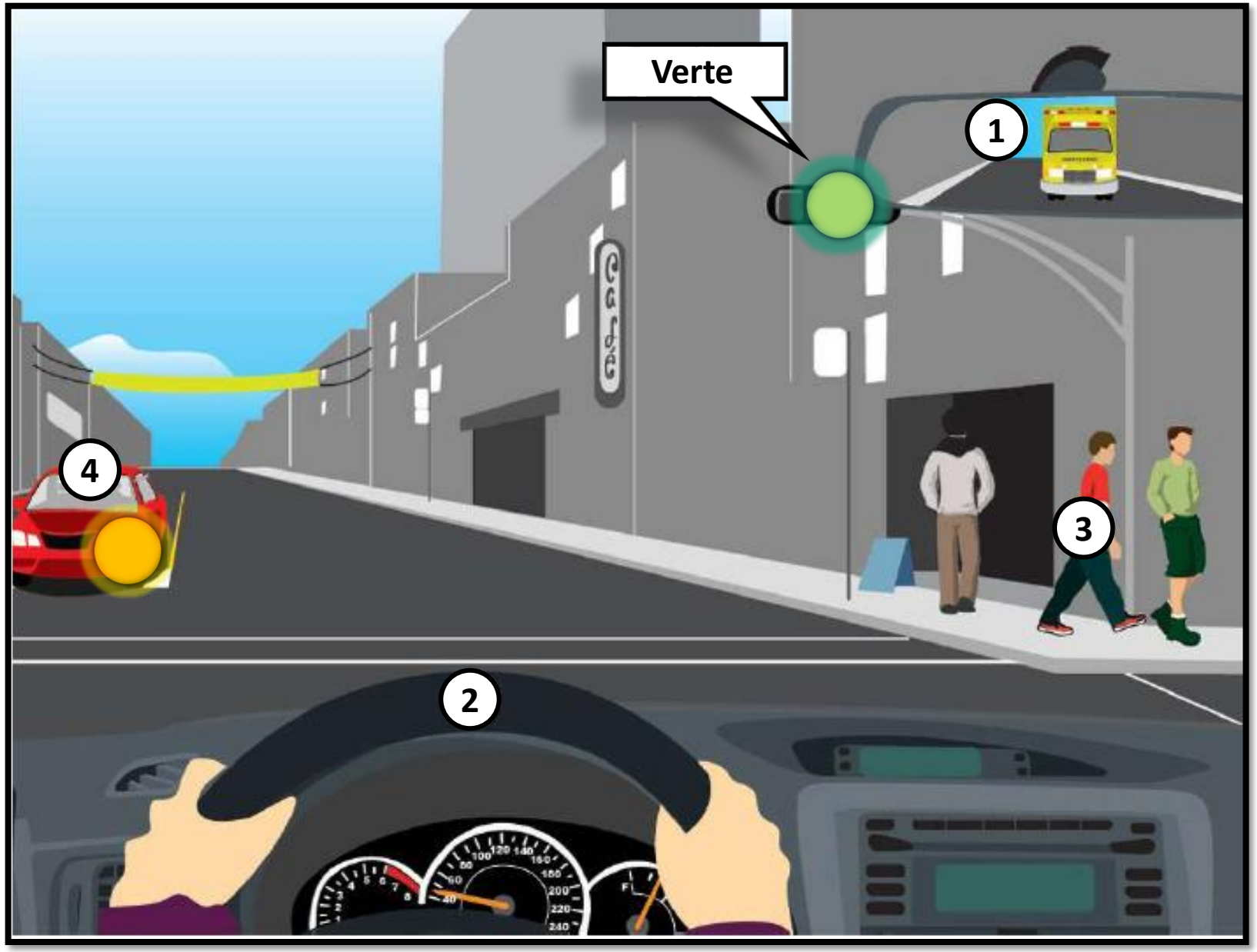

A. Zone 3

B. Zone 1

C. Zone 4

D. Zone 2

Dans la situation illustrée, le risque le plus important est dans quelle zone?

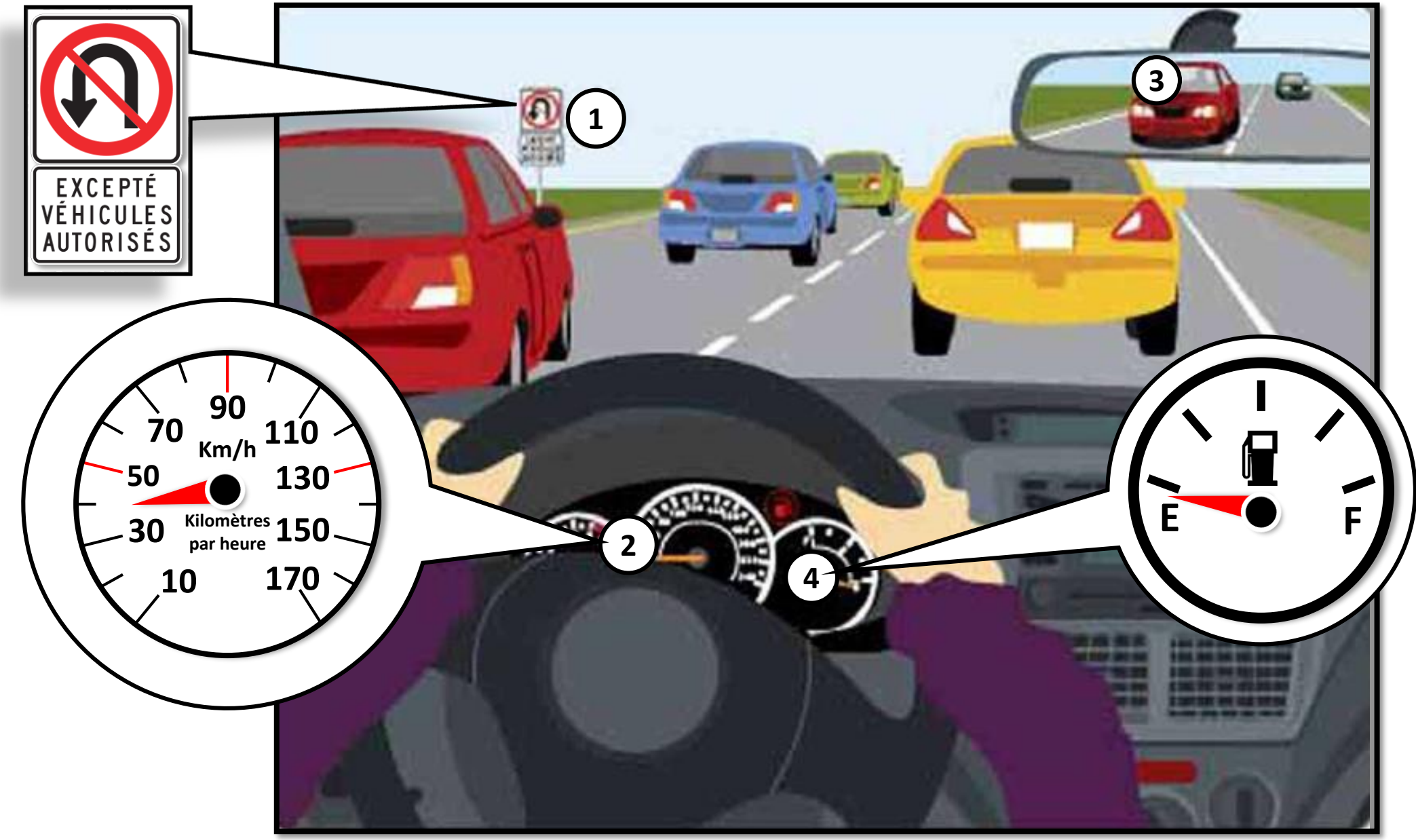

A. Zone 4

B. Zone 3

C. Zone 1

D. Zone 2

Indiquez toutes les actions illégales parmi les comportements 1 à 4.

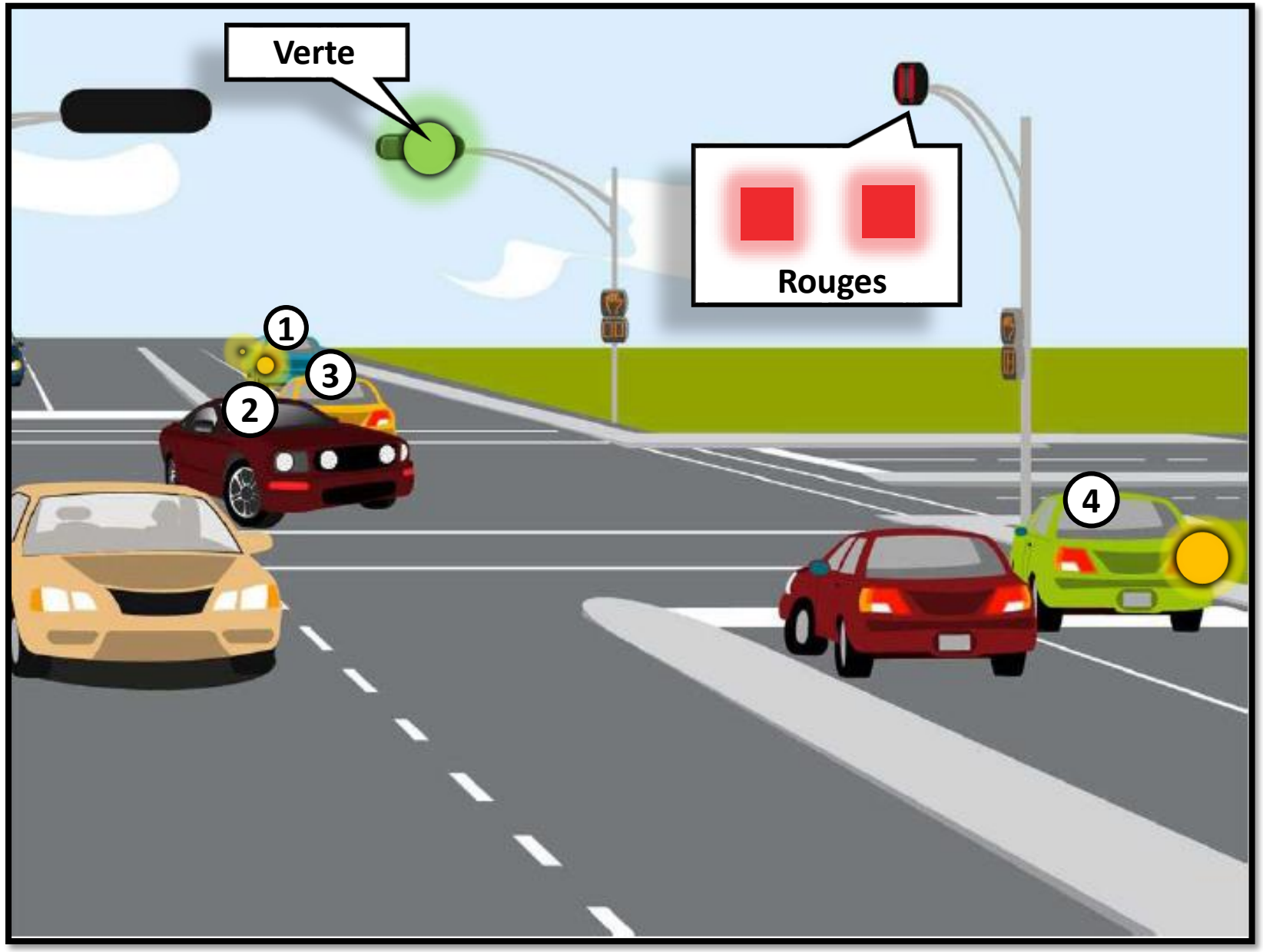

A. 2

B. 1, 2, 3

C. 1, 2

D. 1, 4

Ce panneau indique l’interdiction...

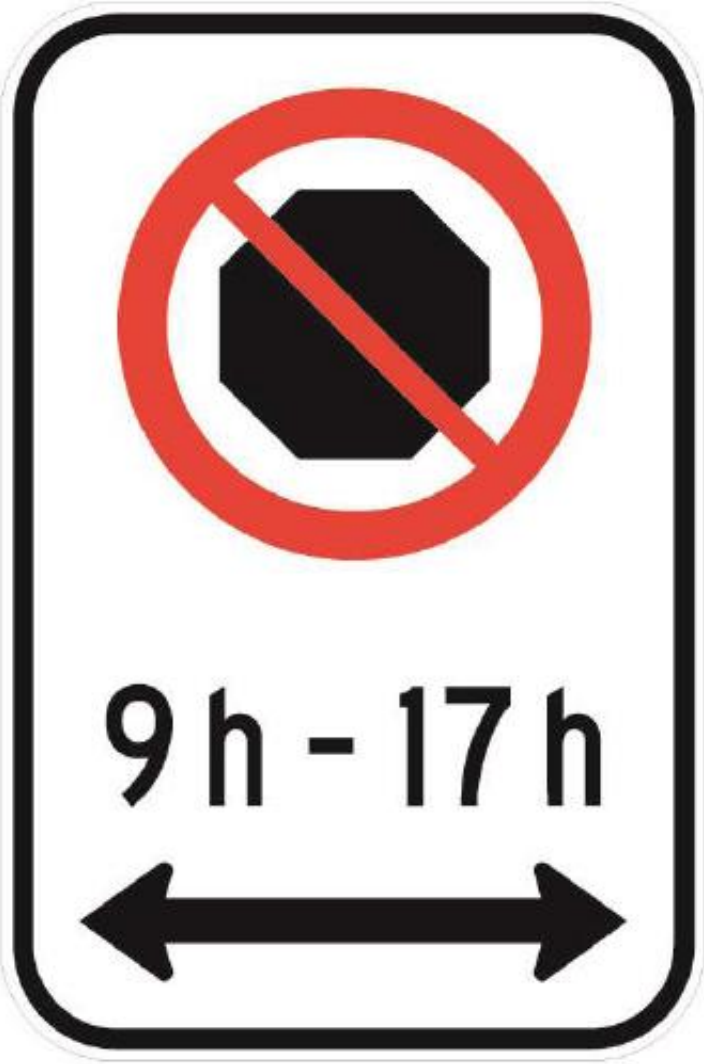

A. d’arrêter à l’endroit indiqué.

B. de se stationner à l’endroit indiqué.

C. de dépasser pendant les heures visées.

Dans la situation illustrée, le risque le plus important est dans quelle zone?

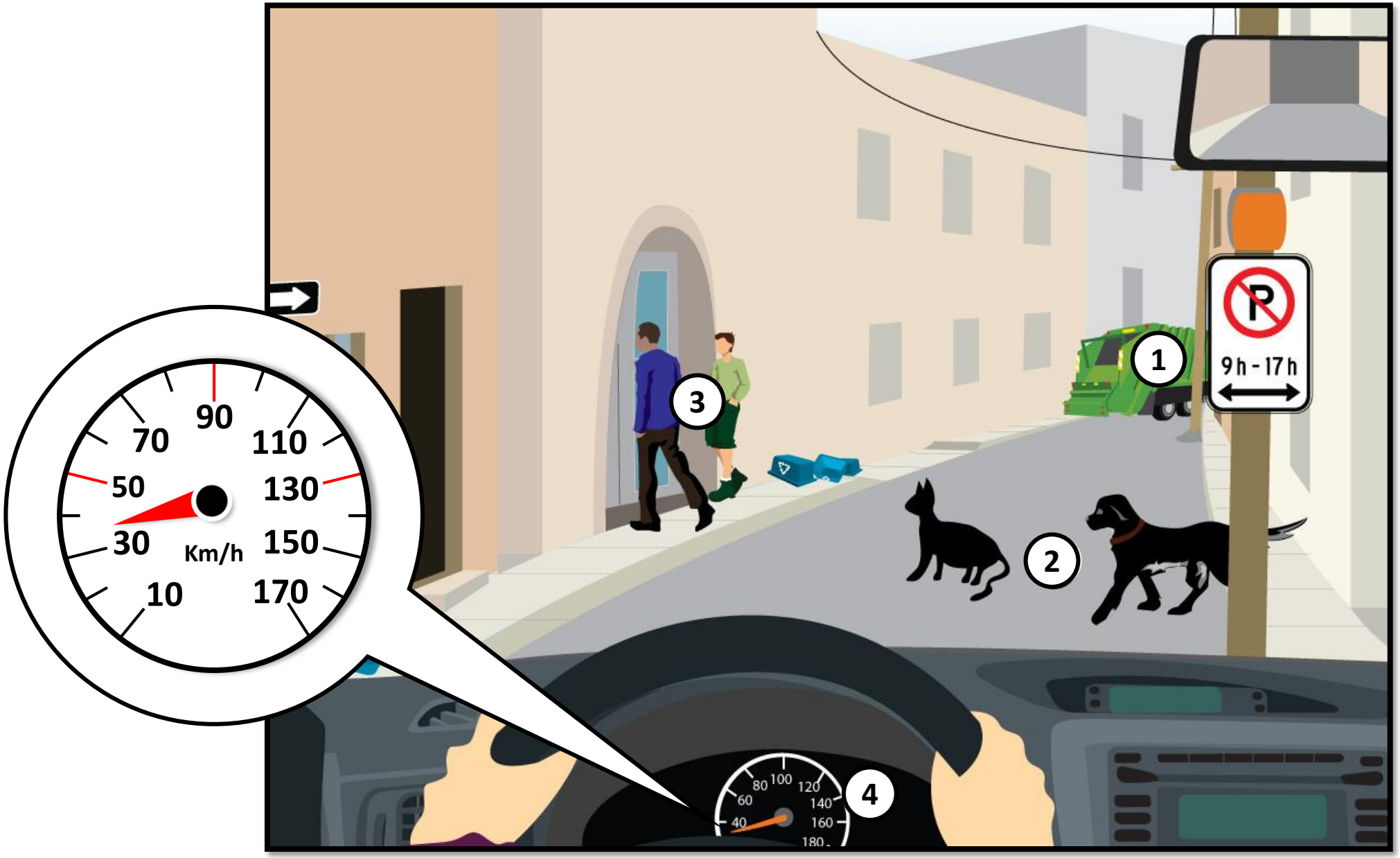

A. Zone 3

B. Zone 2

C. Zone 4

D. Zone 1

Une ligne continue peut être franchie...

A. pour dépasser un tracteur de ferme.

B. pour dépasser un autobus de la ville arrêté pour faire monter des passagers.

C. pour dépasser une voiture de livraison.

Quel véhicule pouvez-vous dépasser de façon réglementaire en demeurant dans la voie où vous circulez et en respectant la distance latérale prescrite?

A. Aucun.

B. Un cyclomoteur.

C. Une moto.

D. Une bicyclette.

Dans la situation illustrée, le risque le plus important est dans quelle zone?

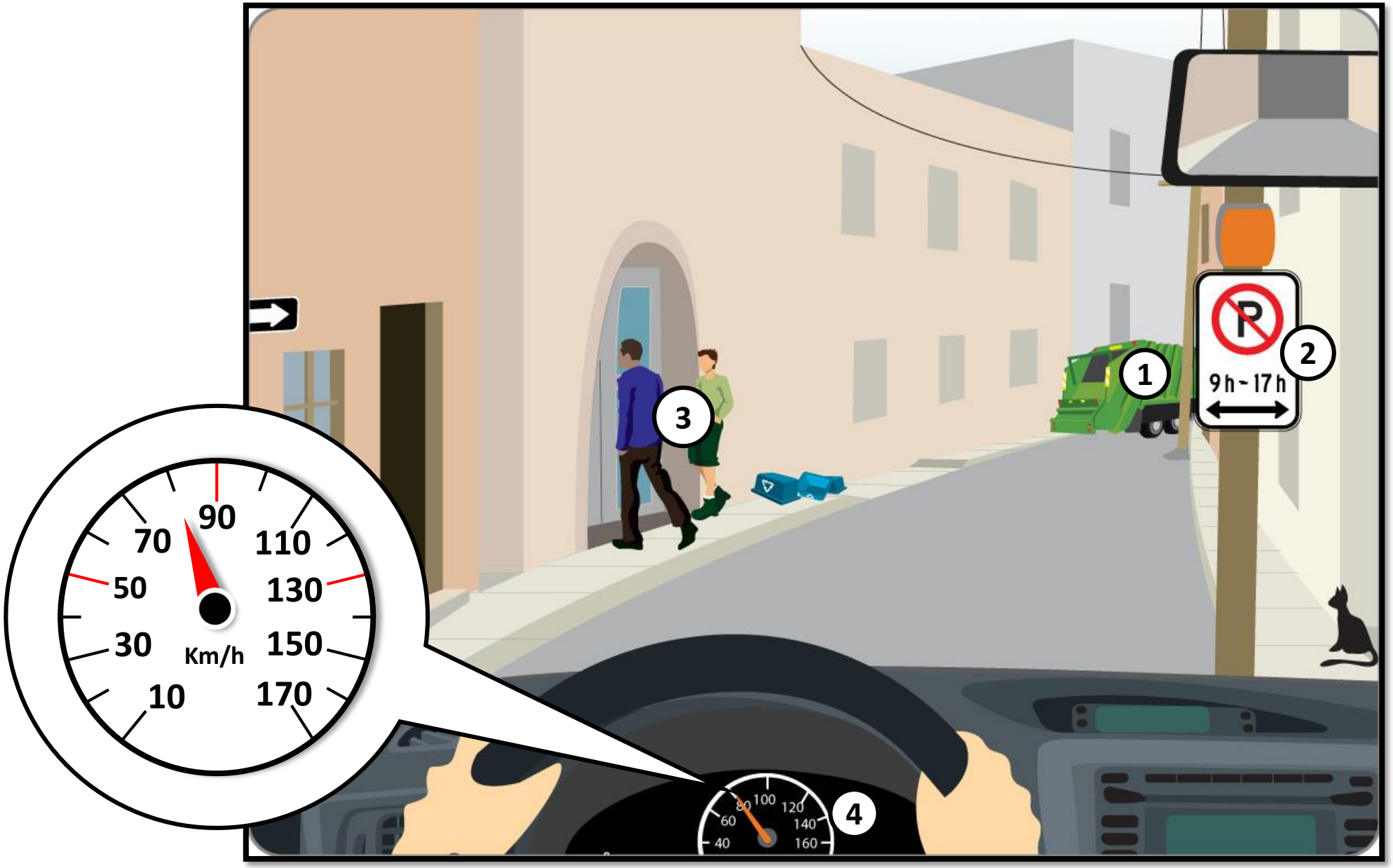

A. Zone 1

B. Zone 3

C. Zone 2

D. Zone 4

Dans la situation illustrée, les risques sont dans quelle zone?

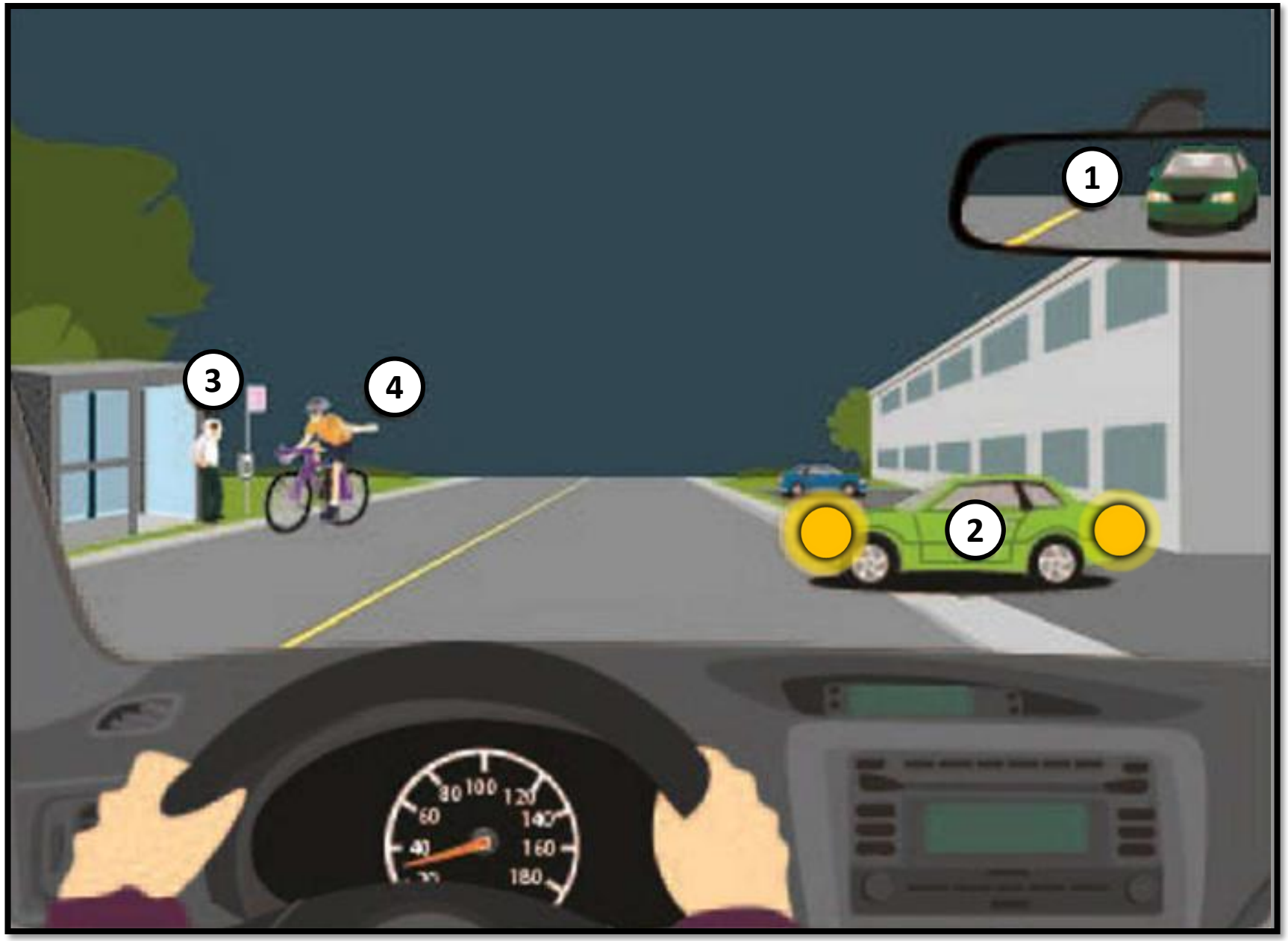

A. Zones 1 et 3

B. Zones 2 et 4

C. Zones 3 et 4

D. Zones 1 et 2

Ce panneau indique...

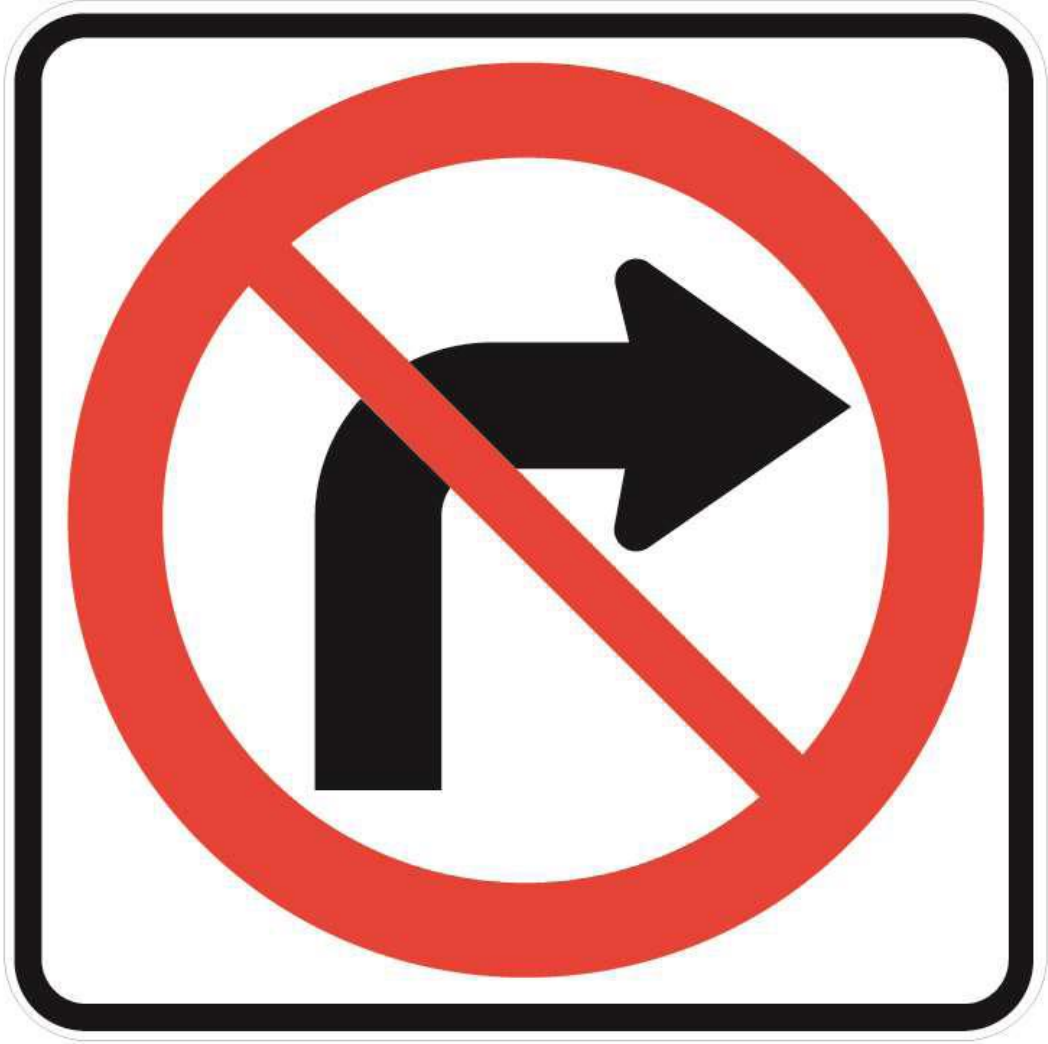

A. l’interdiction de tourner à droite lorsque le feu est rouge.

B. l’interdiction de tourner à droite.

C. l’obligation de faire un arrêt complet et de regarder avant de tourner à droite lorsque le feu est rouge.

Ce panneau indique...

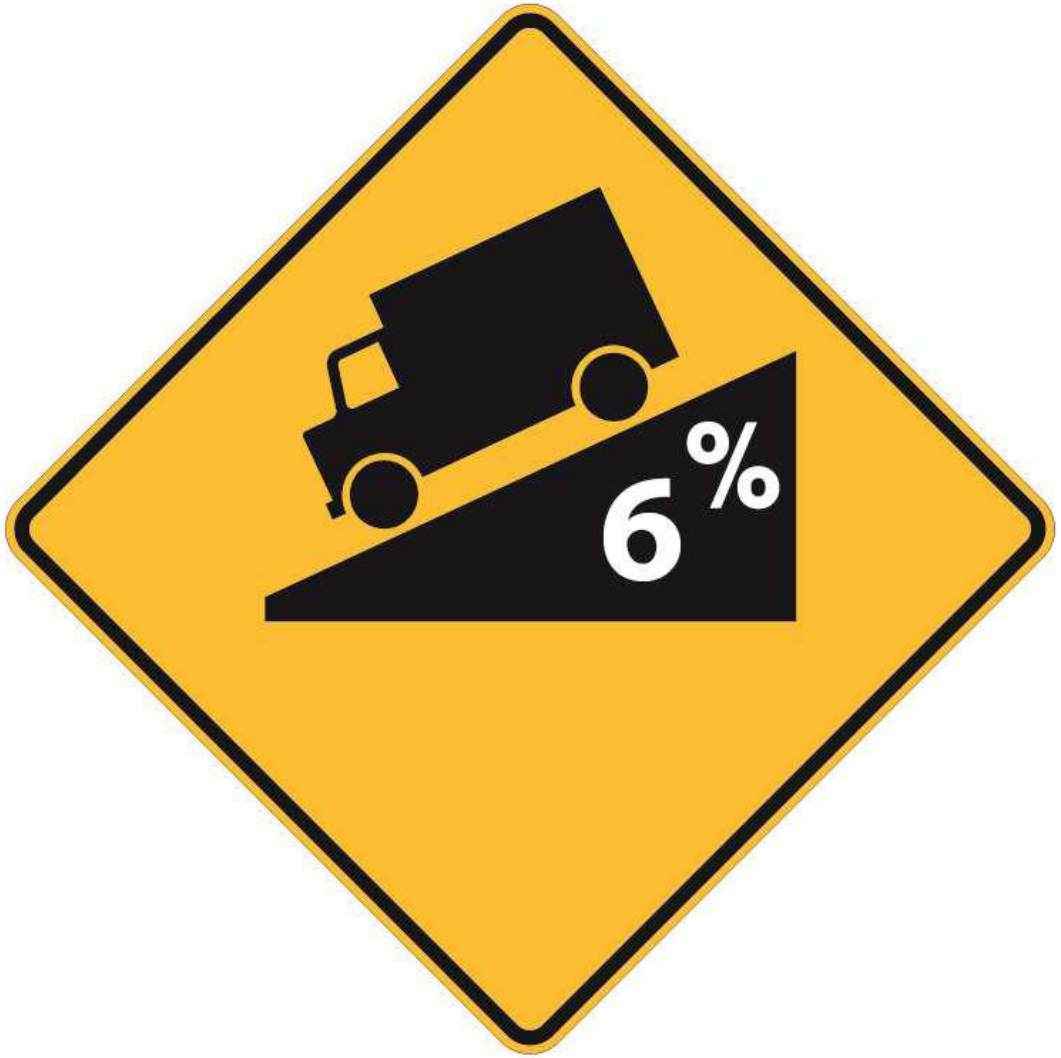

A. l’approche d’un centre de ski dont les pentes ont une dénivellation importante.

B. une pente dont l’inclinaison atteint au moins 6 % (dénivellation de 6 mètres tous les 100 mètres).

C. une pente dont l’inclinaison atteint au moins 60 % (dénivellation de 60 mètres tous les 100 mètres).

Indiquez toutes les actions illégales parmi les comportements 1 à 6.

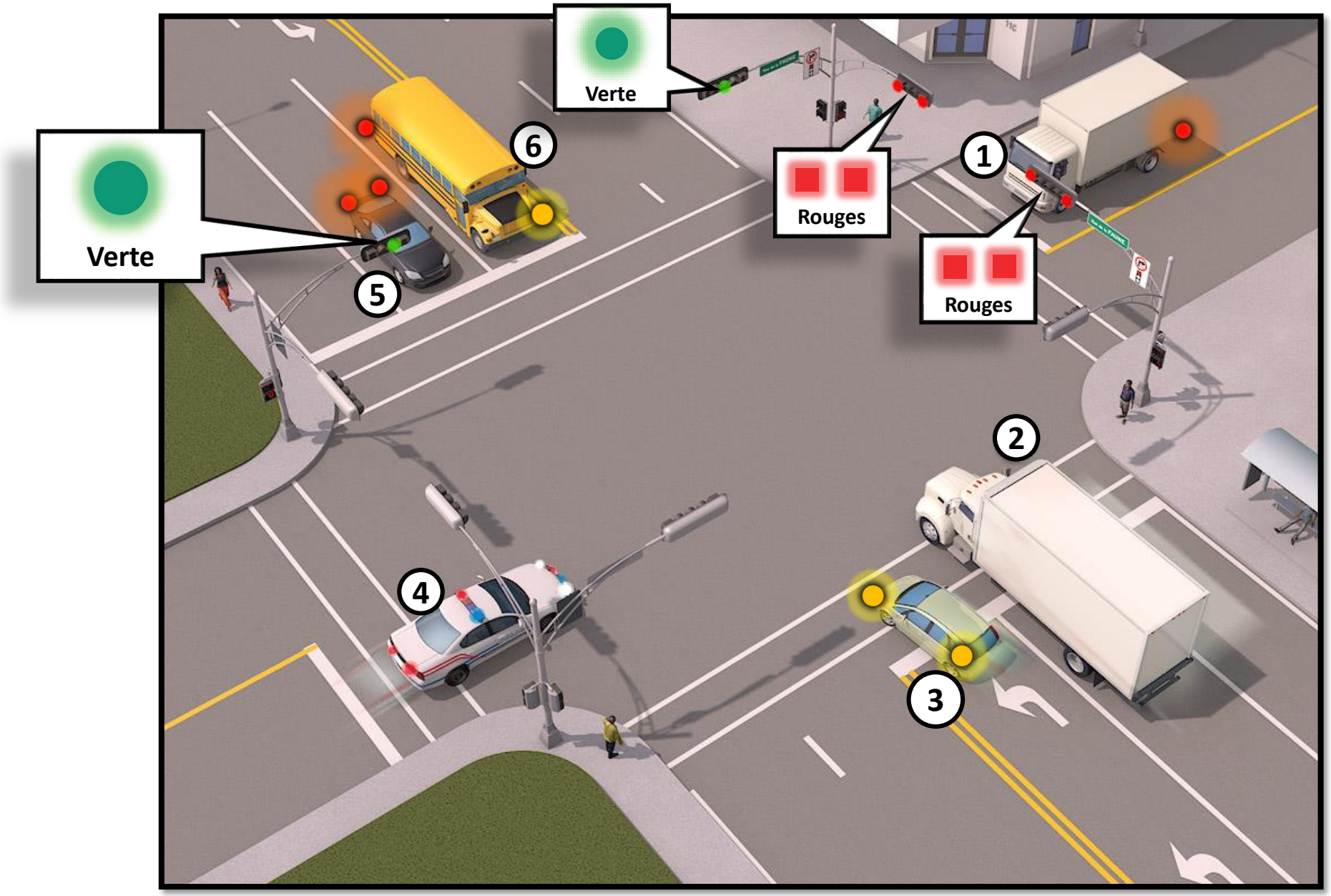

A. 5, 6

B. 4

C. 2, 3

D. 1, 4

Ce panneau indique que le conducteur...

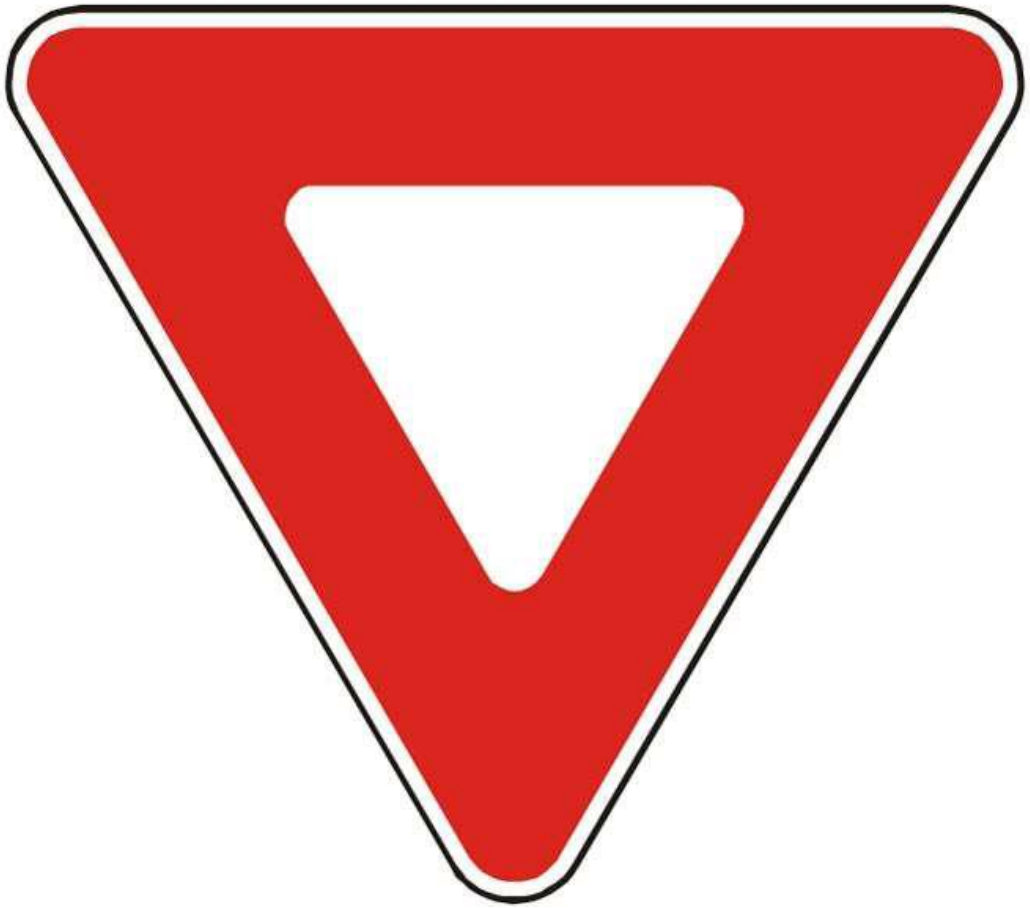

A. doit augmenter sa vitesse et qu'en aucun temps, il ne peut immobiliser son véhicule.

B. doit céder le passage aux véhicules qui circulent déjà sur la route où il désire s'engager.

C. a priorité de passage sur les véhicules qui circulent déjà sur la route où il désire s'engager.

Indiquez toutes les actions illégales parmi les comportements 1 à 4.

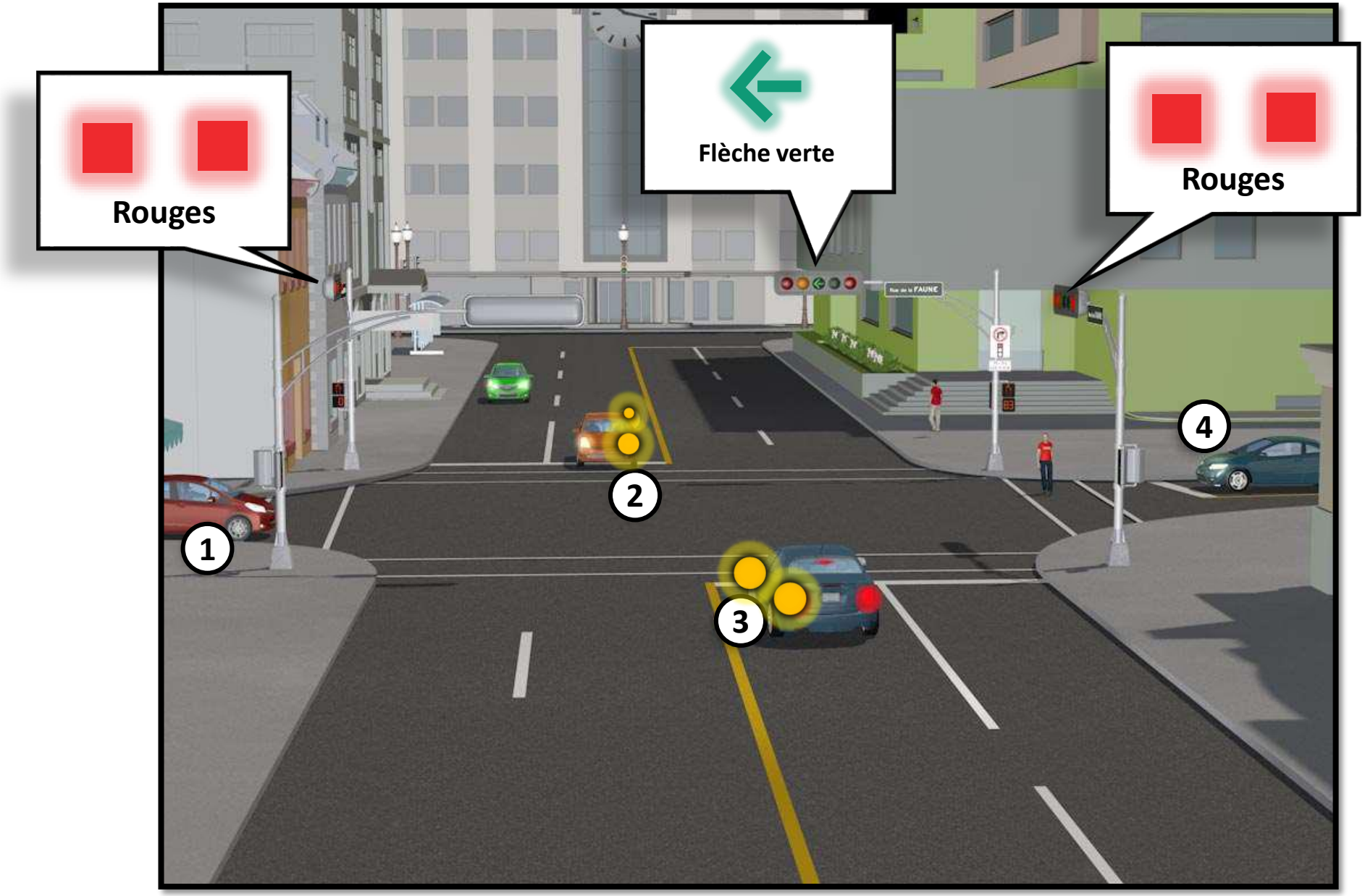

A. Aucune

B. 1, 2

C. 1, 3, 4

Dans la situation illustrée, que doit faire le véhicule 1?

A. S’immobiliser ou tourner à droite.

B. S’immobiliser complètement avant de tourner à droite.

C. Tourner à droite.

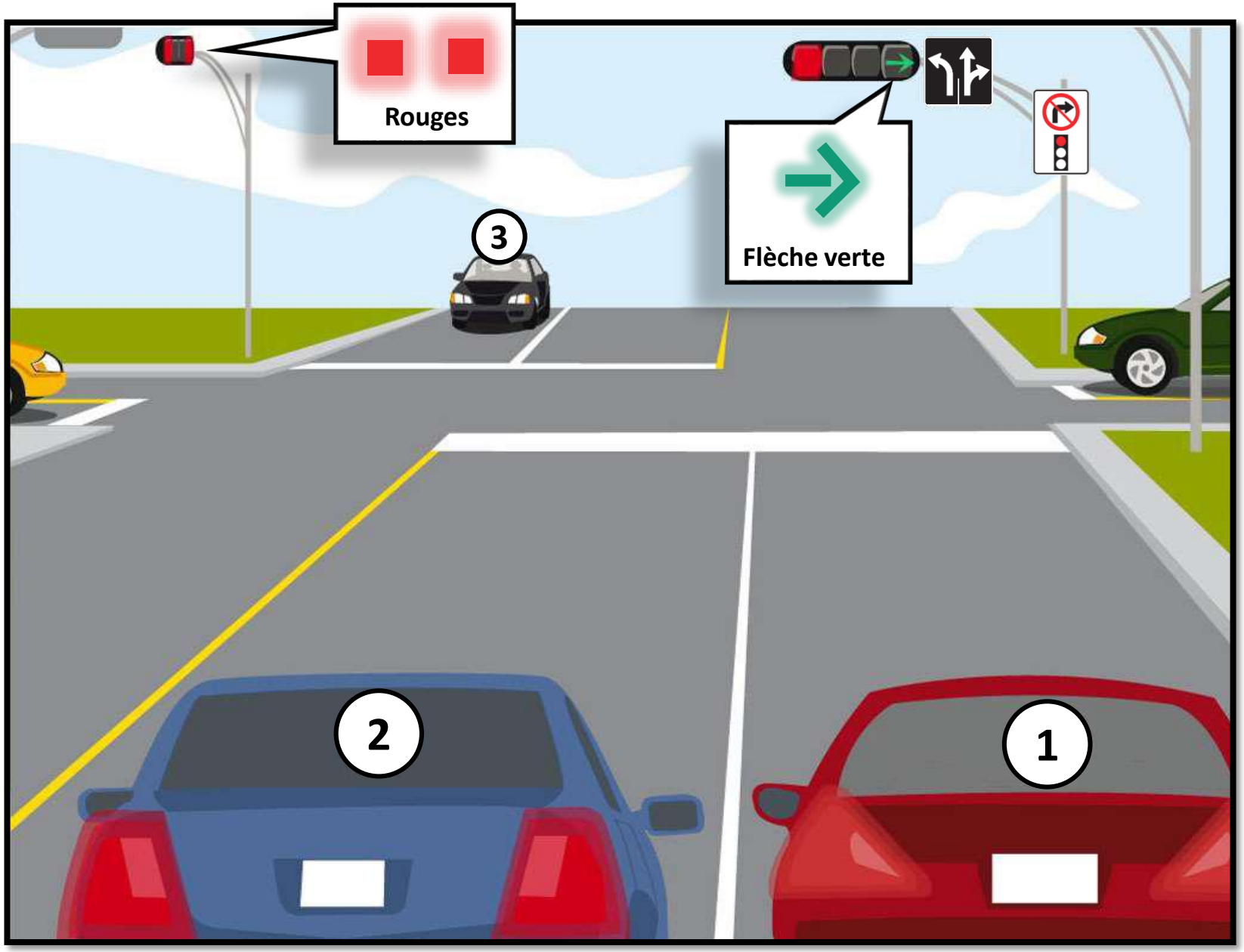

Indiquez toutes les actions illégales parmi les comportements 1 à 4.

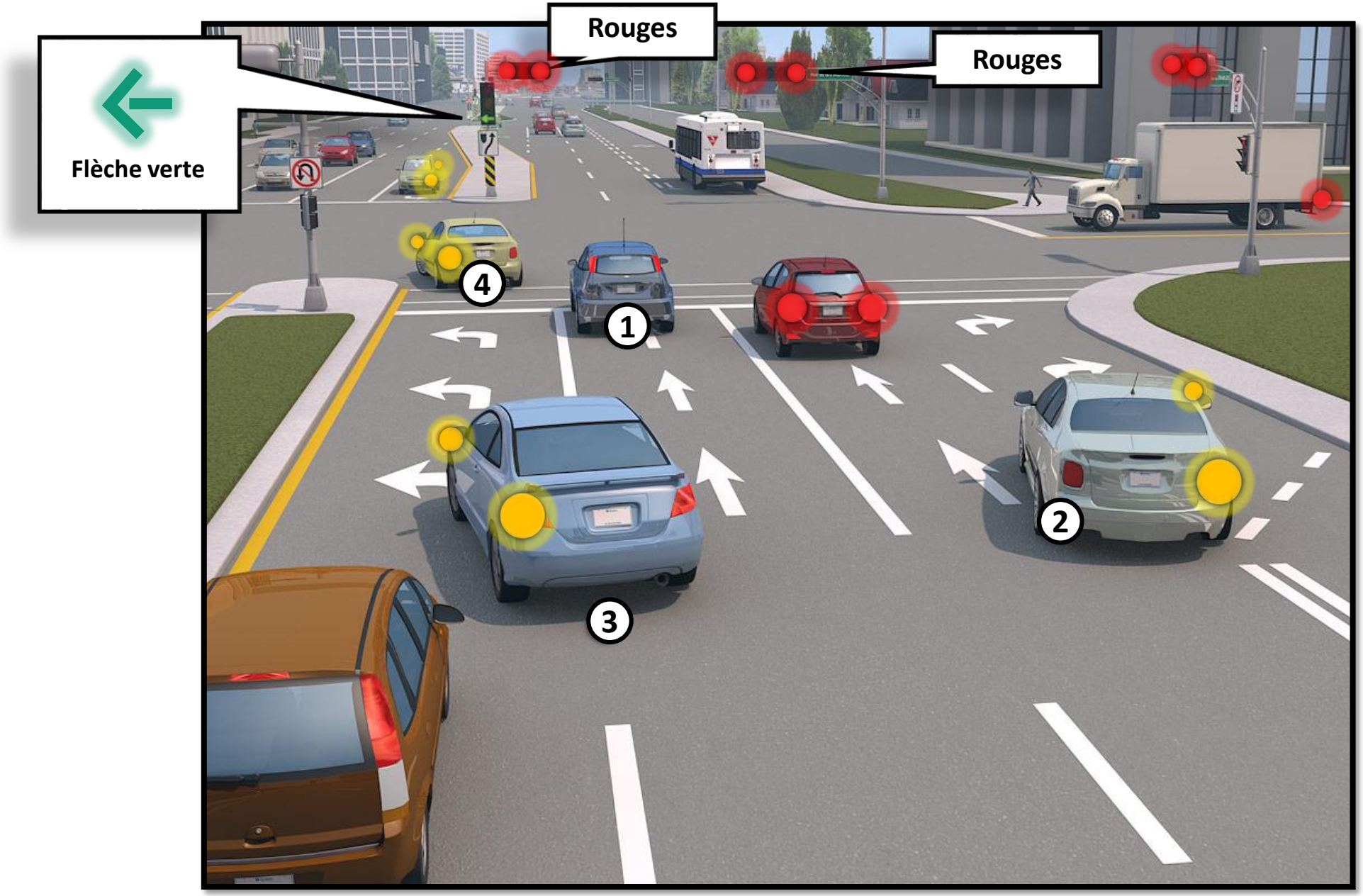

A. 1, 2, 3

B. 1, 3

C. Aucune

D. 3, 4

Une ligne continue peut être franchie...

A. pour dépasser un taxi.

B. pour dépasser une bicyclette.

C. pour dépasser une moto.

Réponses pour le formateur : page suivante

Évaluation pour obtenir le permis d'apprenti conducteur

RÉPONSES		
1 – B	9 – A	17 – B
2 – B	10 – C	18 – B
3 – D	11 – A	19 – C
4 – B	12 – B	20 – B
5 – A	13 – A	21 – B
6 – B	14 – D	22 – A
7 – B	15 – D	23 – B
8 – C	16 – B	24 – B