Etec de Peruíbe

Nome: _____ Menção:_____

Sala: **Data ___/___/2025 –** **Prof .LUIZ FERNANDO**

Disciplina: MATEMÁTICA - 2 ANO - Atividade do 1º bimestre

AS QUESTÕES SÓ SERÃO CONSIDERADAS COM A RESOLUÇÃO E OS CÁLCULOS

1)

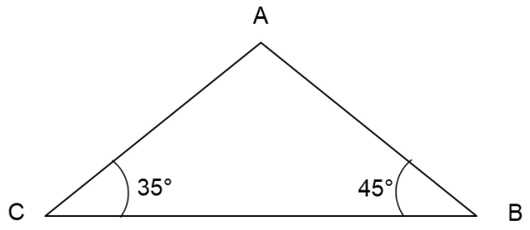

No triangulo ABC, encontre:

a) Medida do ângulo CAB.

b)Qual o menor lado? Explique como é possível encontrar.

2)

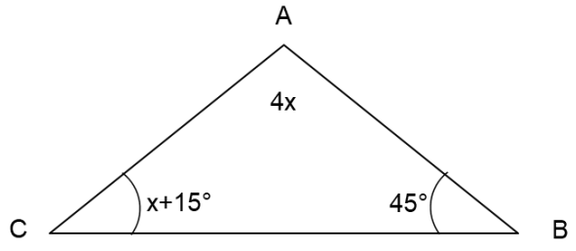

No triangulo ABC, qual a medida do ângulo BAC?

3)

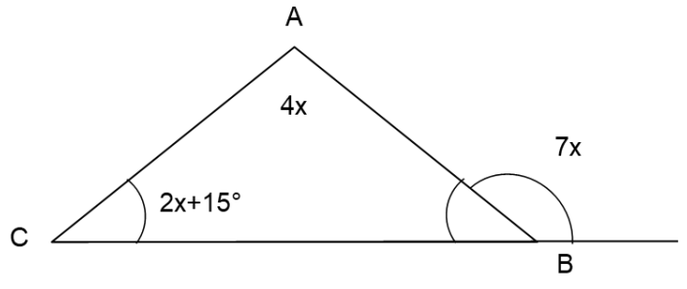

No triangulo ABC, qual a medida do ângulo BAC?

4)

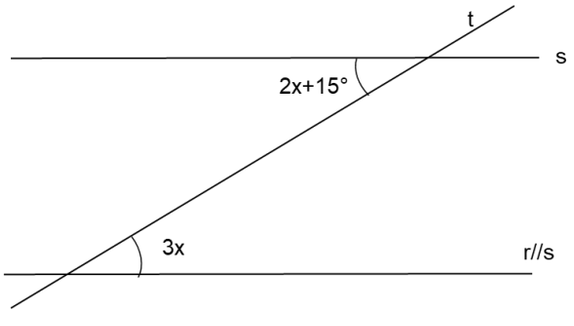

Qual o valor de x na figura?

5)

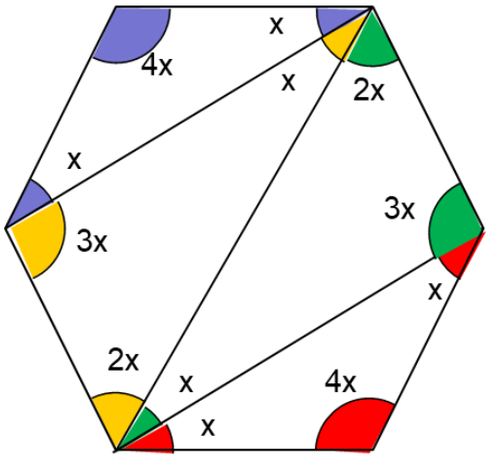

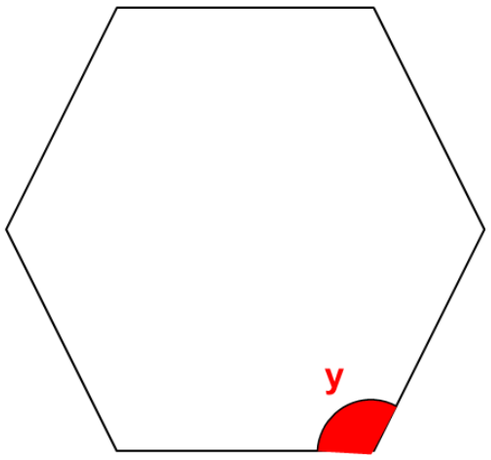

Na figura, encontre o valor de x e com esse valor, encontre o valor do ângulo interno y de um hexágono regular (polígono com 6 lados e os 6 ângulos internos congruentes)

6)Qual a medida de cada ângulo interno e cada ângulo externo de um octógono regular?