Exercícios: Modelo Entidade-Relacionamento

1 -

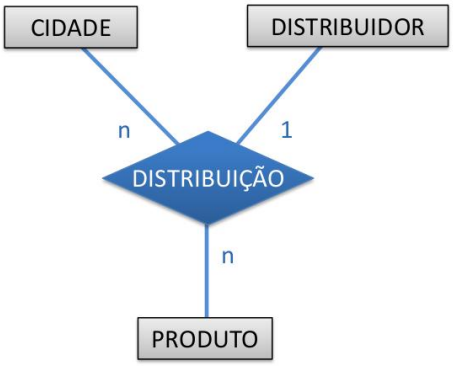

Recrie o DER abaixo removendo o relacionamento ternário. Pode ser necessária a utilização de entidades fracas:

2 -

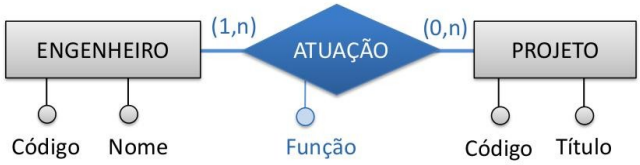

O DER abaixo apresenta um relacionamento n:n. Transforme o diagrama para conter apenas relacionamentos 1:n

3 -

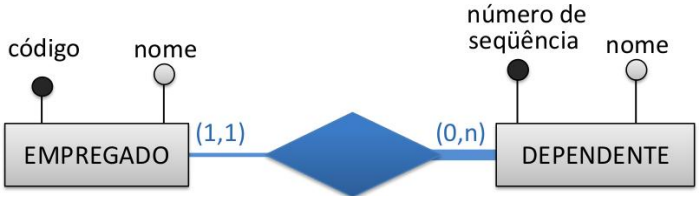

Altere o DER abaixo para permitir que um dependente de um empregado também seja um empregado. Encontre uma maneira de não repetir atributos em entidades distintas, como “nome”.

4 -

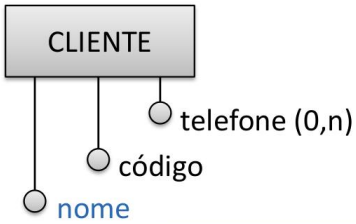

Sem utilizar atributos opcionais e/ou multivalorados, construa um DER que considere as mesmas informações do DER abaixo:

5 -

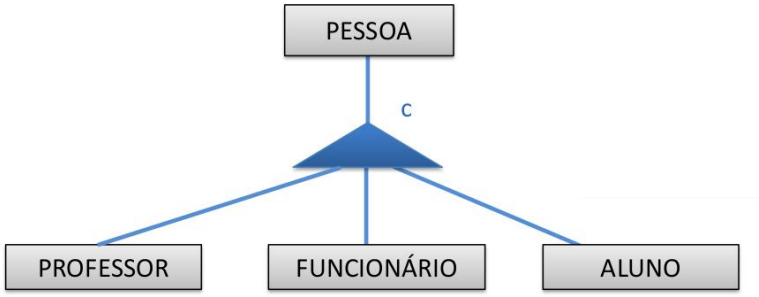

Reconstrua o DER abaixo sem utilizar generalização/especialização: