Помощь студентам, готовые работы для Вуза

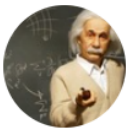

Andrey_Petrov PRO
сейчас онлайн
https://studwork.org/info/147162

1.

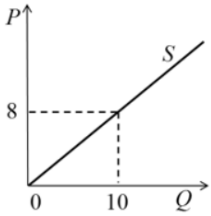

На рисунке представлена кривая предложения товара, где *Q* измеряется в тыс. ед.

2. Если цена повысится с 8 ден. ед. до 10 ден. ед., то объем предложения будет равен…
*15,0.
*10,5.
*12,5.
*11,5.

2. Функция общей полезности для потребителя имеет вид TU=40Q−4Q2, где Q– количество блага в штуках. Предельная полезность (в ютилах) пятой единицы блага будет…
*равна 1.
*больше, чем предельная полезность четвертой единицы блага.
*равна нулю.
*равна 2.

3.

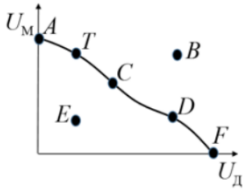

На рисунке представлена кривая потребительских возможностей, где по оси абсцисс располагается полезность Даши, а по оси ординат – полезность Маши.

Предельные нормы замещения одного блага другим у Маши и Даши равны в…
*точках *E* и *B*.
*точке *D*.
*точке *E*.
*точке *B*.

5. Стремление каждого субъекта получить выгоду исходя из его личных интересов выражает суть общего методологического принципа микроэкономической теории…
*экономического рационализма.
*равновесного подхода.
*при прочих равных условиях.
*экономического атомизма.

6. Производственная функция в длинном периоде имеет вид Q=L^0,5K^0,5, где L – количество машино-человеко-часов, K – количество машино-часов. Средняя производительность труда (APL) при использовании 9 машино-часов и 81 человеко-часа…
*равна 3.
*меньше 2.
*больше 1.

Помощь студентам, готовые работы для Вуза

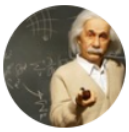

Andrey_Petrov PRO
сейчас онлайн
https://studwork.org/info/147162

Помощь студентам, готовые работы для Вуза

Andrey_Petrov PRO
сейчас онлайн

https://studwork.org/info/147162

*равна 1,33.

7.

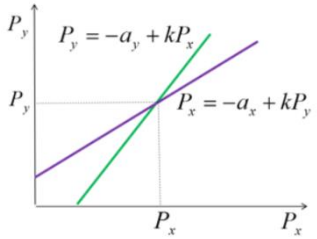

Общий рынок состоит из двух взаимозаменяемых товаров. Равновесие на каждом из рынков описано векторами цен P_x и P_y.

В этом случае наблюдается…
*пересечение линий векторов цен и устойчивость общего равновесия.
*устойчивость общего равновесия.
*пересечение линий векторов цен в первом квадранте и неустойчивость общего равновесия.
*отсутствие равновесия на рынках товара *x* и товара *y*.

8. Производственная функция в коротком периоде имеет вид Q=30K–2K2, где K – количество машино-часов. Средний продукт капитала при использовании 5 машино-часов будет…
*меньше, чем предельный продукт, на 6 ед.
*больше предельного продукта в 1,5 раза.
*больше предельного продукта в 2 раза.
*больше, чем предельный продукт на 6 ед.

9. Функция спроса покупателя имеет вид Qd=44–4P+0,001I, где P – цена товара, ден. ед.; I – доход, ден. ед. Если рыночная цена товара равна 10 ден. ед., то эластичность спроса по доходу при I=50000 ден. ед. составит…
*0,93.
*больше 1.
*–0,9.
*меньше 0,8.

10. Какой модели рыночной структуры присуще наличие идеальной информации?
*Монополистическая конкуренция.
*Совершенная конкуренция.
*Олигополия.
*Монополия.

11. Если ставка процента по альтернативным вложениям равна 12,5 %, то коэффициент дисконтирования для второго года равен…
*0,909.
*0,88.
*0,826.
*0,79.

Помощь студентам, готовые работы для Вуза

Andrey_Petrov PRO
сейчас онлайн

https://studwork.org/info/147162

Помощь студентам, готовые работы для Вуза

Andrey_Petrov PRO
сейчас онлайн

https://studwork.org/info/147162

12.Функция общих издержек имеет вид TC=200+4Q+1,5Q2, где Q – количество произведенной продукции. Линия средних переменных издержек…
*располагается круче линии предельных издержек.
*является более пологой, чем линия предельных издержек.
*параллельна линии предельных издержек и располагается ниже.
*параллельна линии предельных издержек и располагается выше.

13. Равенство MRTSXLK=MRTSYLK формулирует условие…
*достижения равновесия на рынке благ.
*достижения совместной Парето-эффективности в обмене и производстве.
*достижения Парето-эффективного состояния в производстве.
*достижения Парето-эффективного состояния в обмене.

14. Установите соответствия между разновидностями дохода и их содержанием.

Излишек, полученный владельцем рабочей силы сверх минимального размера оплаты, за который он готов продать труд.	Ответ 1: Экономическая рента
Цена услуг труда.	Ответ 2: Заработная плата
Минимальная цена, по которой владелец рабочей силы готов продать свой труд.	Ответ 3: Удерживающий доход
Доход, полученный от продажи труда.	Ответ 4: Факторный доход

15.

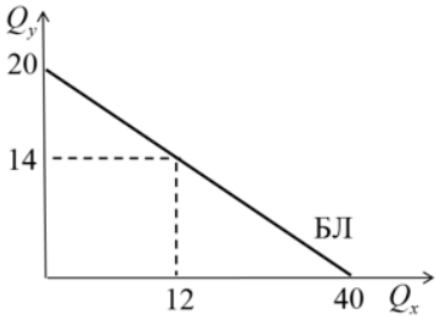

На рисунке представлена бюджетная линия (БЛ) и сочетание двух товаров в равновесном наборе.

Если цена товара *x* равна 5 ден. ед., то второй товар (*y*) будет стоить…
*столько же, сколько и товар *x*.
*в два раза дороже.
*2,5 ден. ед.
*в два раза дешевле

16.Кривая рыночного предложения на рынке, где продаются подержанные автомобили разного качества, формируется как…
*разность между прямыми функциями спроса на авто разного качества.

Помощь студентам, готовые работы для Вуза

Andrey_Petrov PRO
сейчас онлайн

https://studwork.org/info/147162

Помощь студентам, готовые работы для Вуза

Andrey_Petrov PRO
сейчас онлайн

https://studwork.org/info/147162

*сумма обратных функций предложения на авто разного качества.
*сумма прямых функций спроса на авто разного качества.
*сумма прямых функций предложения на авто разного качества.

17.Функция общей полезности набора, состоящего из двух благ, для потребителя имеет вид TU=3xy, где x – количество яблок, y – количество груш. Предельная норма замещения яблок грушами при потреблении 2 ед. яблок и 4 ед. груш равна…
*0,5.
*40.
*2.
*1.

18. Условие равновесия на рынке кефира представлено вектором цен Ркефир=3+0,2Рряженкакефир=3+0,2ряженка, а на рынке ряженки – Рряженка=1,25+0,8Ркефирряженка=1,25+0,8кефир. В этом случае…
*имеет место неустойчивость общего равновесия
*имеет место устойчивость общего равновесия
*общее равновесие не устанавливается
*пересечение линий векторов цен будет происходить в первом квадранте

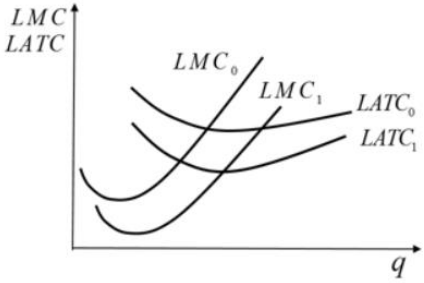

19. Снижение переменных издержек на выпуск продукции отразится на рисунке смещением кривой…
*LATC0 вверх.
*LMC0 вправо и LATC0 вниз.
*LMC1 влево.
*LATC1 вверх.

20. Для построения кривой потребительских возможностей необходимо…
*отложить по оси абсцисс благо *A*, а по оси ординат – благо *B*
*отложить по оси абсцисс благо *B*, а по оси ординат – благо *A*
*отложить по оси ординат полезность первого субъекта, а по оси абсцисс – полезность второго субъекта
*отложить по оси абсцисс полезность первого субъекта, а по оси ординат – полезность второго субъекта

Помощь студентам, готовые работы для Вуза

Andrey_Petrov PRO
сейчас онлайн

https://studwork.org/info/147162

Помощь студентам, готовые работы для Вуза

Andrey_Petrov PRO
сейчас онлайн

https://studwork.org/info/147162

21. Если эксперт сообщает своему клиенту о том, что при размещении денег в микрофинансовой организации «Кэшбери», он может потерять свои деньги с вероятностью 80 %, а клиент все-таки перечисляет на счет этой организации часть своих доходов, то…
*использован объективный метод определения вероятности
*клиент относится к группе лиц, стремящихся к риску
*использован субъективный метод определения вероятности
*клиент относится к группе лиц, нейтральных к риску

22. Повышение уровня реальной заработной платы при наличии отрицательного наклона кривой предложения труда…
*способствует увеличению объемов труда, предлагаемых работниками.
*способствует уменьшению объемов труда, предлагаемых работниками.
*не влияет на изменение объемов труда, предлагаемых работниками.

23.

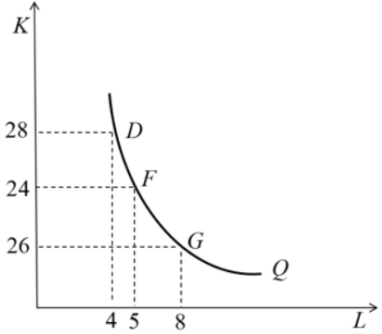

На рисунке представлена изокванта.

При переходе из точки *G* в точку *F* предельная норма технологического замещения…
*ниже, чем при переходе из точки *F* в точку *D*.
*выше, чем при переходе из точки *F* в точку *D*.
*будет такой же, как и при переходе из точки *F* в точку *D*.
*будет такой же, как и при переходе из точки *F* в точку *G*.

24. Если функция спроса на продукцию монополиста имеет вид Pd=400−0,5Q=400−0,5, а технология производства продукции описывается уравнением Q=8L, то функция предельной доходности труда будет иметь вид…
*800−4L
*3200−64L
*1400−4L
*1800−8L

25. Что позволяет метод познания «восхождение от абстрактного к конкретному»?
*Выявить логику развития на основе анализа конкретных событий.
*Выявить внутренние противоречия в исследуемых явлениях и отразить их в категориях или закономерностях.
*Ответить на вопрос: «Что лучше: пропорциональный налог на доходы наемных работников или прогрессивный?».

26. Установите соответствия между разновидностями дохода и их содержанием.

Помощь студентам, готовые работы для Вуза

Andrey_Petrov PRO
сейчас онлайн

https://studwork.org/info/147162

Помощь студентам, готовые работы для Вуза

Andrey_Petrov PRO
сейчас онлайн

https://studwork.org/info/147162

Минимальная цена, по которой владелец рабочей силы готов продать свой труд.

Ответ 1
Удерживающий доход

Доход, полученный от продажи труда.

Ответ 2
Факторный доход

Излишек, полученный владельцем рабочей силы сверх минимального размера оплаты, за который он готов продать труд.

Ответ 3
Экономическая рента

Цена услуг труда.

Ответ 4
Заработная плата

27. Установите соответствие между названием и содержанием каждой функции экономической теории.

Теоретический фундамент для многих прикладных экономических дисциплин

Ответ 1
Методологическая

Определение тенденций развития на основе познания текущей экономической ситуации

Ответ 2
Прогностическая

Изучение всего многообразия экономических процессов, связанных с деятельностью экономических субъектов

Ответ 3
Познавательная

Оценка экономических явлений с позиции «добра» и «зла»

Ответ 4
Идеологическая

Разработка научных рекомендаций по эффективному управлению хозяйственной деятельностью экономических субъектов

Ответ 5
Практическая

28.

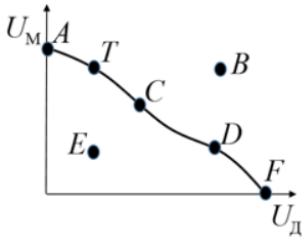

На рисунке представлена кривая потребительских возможностей, где по оси абсцисс располагается полезность Даши, а по оси ординат – полезность Маши.

Точкой исходного распределения двух благ между субъектами является…

Помощь студентам, готовые работы для Вуза

Andrey_Petrov PRO
сейчас онлайн

https://studwork.org/info/147162

Помощь студентам, готовые работы для Вуза

Andrey_Petrov PRO
сейчас онлайн

https://studwork.org/info/147162

*A.
*E.
*F.
*B.

29.

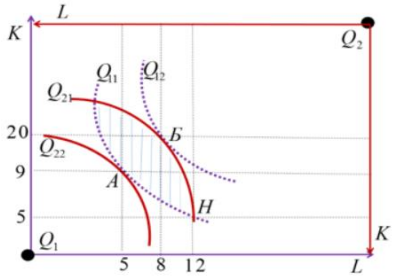

На рисунке представлена точка исходного распределения ресурсов *H*.

Чему равна предельная норма технологического замещения капитала трудом для изокванты Q_{21}, чтобы перейти из точки *H* в точку *Б*?
*4/15
*4/7
*11/4
*15/4

30. Петр купил 4 кг блага *x* и 5 кг блага *y*, причем четвертый килограмм блага *x* принес ему удовольствие, равное 6 ютилам, а пятый килограмм блага *y* – 5 ютилам. Цена каждого килограмма блага *x* равна 3 ден. ед., а блага *y* – 2 ден. ед. Чтобы достичь равновесия при ограниченном бюджете, Петру следовало купить…
*блага *x* меньше, а блага *y* столько же.
*оба блага в большем количестве
*оба блага в меньшем количестве.
*блага *x* больше, а блага *y* меньше.

31. Если происходит передача сигналов, заслуживающих доверия, между сторонами, участвующими в сделке, то…
*реализуется принцип полного раскрытия.
*реализуется принцип труднодоступной подделки.
*не реализуется принцип труднодоступной подделки.
*реализуются принципы труднодоступной подделки и полного раскрытия.

32. В таблице представлена динамика количества используемого ресурса (*F*) и объем выпуска (*Q*), а также предельный доход от продажи каждой единицы товара (*MR*), продаваемого на рынке совершенной конкуренции.

***F*, ч**	**0**	**1**	**2**	**3**	**4**	**5**	**6**
***Q*, кг**	**0**	**8**	**16**	**22**	**26**	**28**	**29**
***MR*, ден. ед.**		**8**	**8**	**8**	**8**	**8**	**8**

Предельная факторная выручка при увеличении ресурса с 1 часа до 2 часов работы составит…
*8.

Помощь студентам, готовые работы для Вуза

Andrey_Petrov PRO
сейчас онлайн

https://studwork.org/info/147162

Помощь студентам, готовые работы для Вуза

Andrey_Petrov PRO
сейчас онлайн

https://studwork.org/info/147162

*40.
*112.
*64.

33.

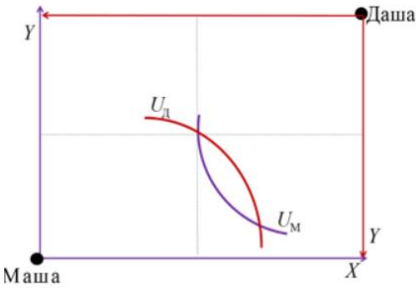

На рисунке представлена коробка Эджуорта и равное распределение двух благ между Машей и Дашей.

В этом случае состояние экономики…
*может считаться эффективным в обмене, поскольку невозможно перераспределить блага так, чтобы повысить благосостояние кого-либо без понижения благосостояния других.
*нельзя считать эффективным в обмене.
*может считаться эффективным в обмене, поскольку кривые безразличия двух субъектов пересекаются в точке их равного распределения благ.

34. Если микроэкономика служит теоретической основой для прикладных экономических наук, то она выполняет … функцию.
*практическую
*познавательную
*прогностическую
*методологическую

35. На основе данных таблицы определите средние постоянные издержки при производстве 4 ед. продукции.

Q, ед.	0	1	2	3	4	5	6	7
TC, ден. ед.	20	22	28	36	47	60	86	116

Ответ дайте в ден. ед. с точностью до целого значения.

Ответ:

36. Метод познания, основанный на движении умозаключения от общего к частному, характерен для…
*индукции.
*анализа.
*аналогии.
*синтеза.
*дедукции.
*сравнения.

Помощь студентам, готовые работы для Вуза

Andrey_Petrov PRO
сейчас онлайн

https://studwork.org/info/147162

Помощь студентам, готовые работы для Вуза

Andrey_Petrov PRO
сейчас онлайн

https://studwork.org/info/147162

37. Производственная функция в длинном периоде имеет вид Q=2L0,5K0,5, где L – количество труда, K – количество капитала. Предельная норма замещения капитала трудом при использовании 9 ед. капитала и 25 ед. труда равна…

*0,36.
*1,33.
*0,66.
*1,67.

38. Функция спроса покупателя имеет вид Qdx=10−2Px+0,5Py, где Px – цена яблок, ден. ед.; Py – цена груш, ден. ед. Если цена груш вырастет с 10 ден. ед. до 20 ден. ед., то эластичность спроса яблок при Px=4ден. ед. …

*будет равна –0,67.
*уменьшится.
*вырастет.
*останется без изменения.

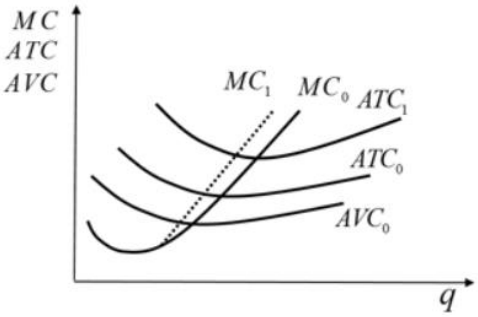

39. На смещение кривой предельных издержек в положение MC1 повлияет…

*снижение переменных издержек.
*снижение постоянных издержек.
*рост переменных издержек.
*рост постоянных издержек.

40. Первоначальная функция рыночного предложения товара имеет вид Qs=4+3P. После сокращения предложения на 25 % функция предложения примет вид:

*Qs=4+2,25P
*Qs=3+3P
*Qs=5,2+3,75P
*Qs=3+2,25P

41. Предприниматель для продажи товара в двух торговых точках арендовал помещение за 50000 ден. ед. в год и использовал собственное помещение, сдача которого в аренду принесла бы ему доход, равный 60000 ден. ед. в год. Для закупки товара и последующей продажи он снял с депозитного счета 500000 ден. ед. (годовая ставка процента = 10 %). Годовые расходы на содержание двух продавцов товара равны 36 тыс. ден. ед. Свою деятельность по управлению бизнесом он оценивает в 30000 ден. ед. в год. Явные издержки равны…

*550000 ден. ед.
*586000 ден. ед.

Помощь студентам, готовые работы для Вуза

Andrey_Petrov PRO
сейчас онлайн

https://studwork.org/info/147162

Помощь студентам, готовые работы для Вуза

Andrey_Petrov PRO
сейчас онлайн

https://studwork.org/info/147162

*566000 ден. ед.
*616000 ден. ед.

42. Как называется теория, которая объясняет появление прибавочной стоимости и исследует противоречивые экономические процессы и явления с позиции интересов рабочего класса?
*Институционализм.
*Марксизм.
*Меркантилизм.
*Маржинализм.

43. Рост общественного благосостояния, обусловленный увеличением доходов самой бедной группы при неизменных по величине доходах других групп, присущ…
*теории Н. Калдора и Дж. Хикса.
*рыночной трактовке справедливости.
*эгалитарной трактовке справедливости.
*подходу Дж. Роулза.

44.

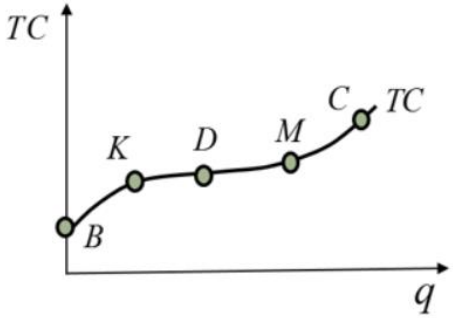

На рисунке представлена кривая общих издержек.

Какая из точек характеризует наличие аренды помещения при отсутствии других постоянных издержек?
*B
*K
*D
*M

45.Функция спроса на труд менеджеров на рынке совершенной конкуренции имеет вид Ld=202−2W, функция предложения – Ls=−2+2W, где W – цена услуг труда, ден. ед. Удерживающая заработная плата (трансфертный доход) будет равна…
*5000 ден. ед.
*2600 ден. ед.
*3200 ден. ед.
*2400 ден. ед.

46. Парето-эффективное состояние в производстве обеспечивается при равенстве…
*цен на два блага, представленных в коробке Эджуорта.
*MRSAXY=MRSBXY

Помощь студентам, готовые работы для Вуза

Andrey_Petrov PRO
сейчас онлайн

https://studwork.org/info/147162

Помощь студентам, готовые работы для Вуза

Andrey_Petrov PRO
сейчас онлайн

https://studwork.org/info/147162

*MRTSXLK=MRTSYLK
*предельной нормы замены благ для всех потребителей предельной норме продуктовой трансформации.

47.Установите соответствия между терминами и их содержанием.

Износ оборудования в процессе его использования, исчисленный в денежном выражении.

1(1+i)t1, где t – количество лет.

Расчет стоимости конкретного объекта на заданный момент времени.

1t1, где t – количество лет.

Ответ 1
Амортизация капитала

Ответ 2
Коэффициент дисконтирования

Ответ 3
Оценка капитала

Ответ 4
Норма амортизации

48.

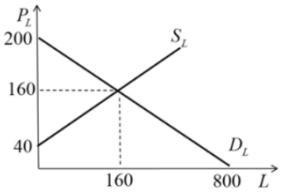

Чему будет равна величина факторного дохода?

*25600.
*Больше 16000, но меньше 25600.
*16000.
*9600.

49. Разделение экономических систем на доиндустриальную, индустриальную и постиндустриальную предложили:
*Д. Белл
*Г. Киссинджер
*К. Маркс и его сторонники
*К. Маркс и Г. Киссинджер
*У. Ростоу

50.

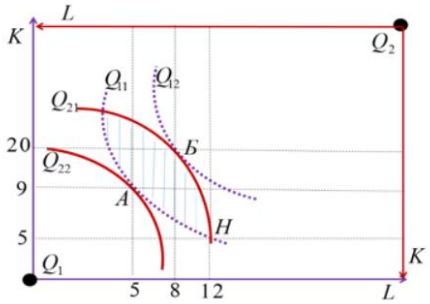

На рисунке представлена точка исходного распределения ресурсов *Н*.

Помощь студентам, готовые работы для Вуза

Andrey_Petrov PRO
сейчас онлайн

https://studwork.org/info/147162

Помощь студентам, готовые работы для Вуза

Andrey_Petrov PRO
сейчас онлайн

https://studwork.org/info/147162

На сколько ед. труда нужно уменьшить запас этого ресурса, чтобы увеличить объем капитала на 4 ед., произвести Q_{11} и находиться в точке *A*?

*4
*3
*7
*12

51. На основе данных таблицы определите, при каком количестве потребленных благ произойдет насыщение потребителя благом.

Q, ед.	0	1	2	3	4	5	6	7
TU, ютилы		2	8	13	17	20	22	21

Ответ дайте в ед. с точностью до целого значения.

Ответ:

52.

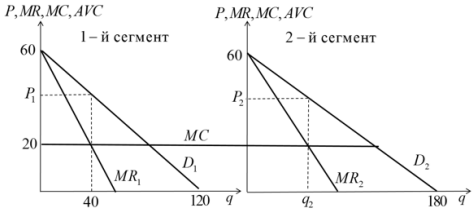

Фирма проводит ценовую дискриминацию третьей степени для двух групп покупателей.

На втором сегменте оптимальный выпуск…

*составит 60 ед.
*будет больше на 10 ед. по сравнению с выпуском на первом сегменте.
*составит 50 ед.
*будет больше на 15 ед. по сравнению с выпуском на первом сегменте.

53. Метод исследования объективно существующих предметов, процессов, явлений с использованием моделей на основе аналогии называется…

*синтез.
*моделирование.
*анализ.
*дедукция.

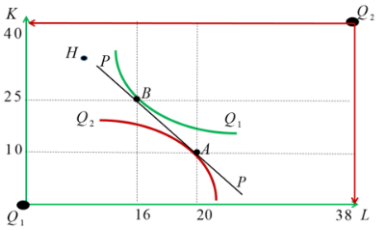

54. Касание линии относительных цен (*PP*) изоквант в точках *A* и *B* на рисунке указывает на…

*наличие общего равновесия при рассмотрении проблемы эффективности в производстве
*отсутствие общего равновесия при рассмотрении проблемы эффективности в производстве

Помощь студентам, готовые работы для Вуза

Andrey_Petrov PRO
сейчас онлайн

https://studwork.org/info/147162

Помощь студентам, готовые работы для Вуза

Andrey_Petrov PRO
сейчас онлайн

https://studwork.org/info/147162

*несоответствие предложения труда и его запаса
*установление одинаковых норм замены двух благ

55.О чем свидетельствует высокая положительная величина математического ожидания?
*Наличие среднего значения исхода.
*Наличие высокого риска вложения капитала в дело.
*Отсутствие риска субъекта при заключении рыночной сделки.

56.При увеличении цены груш на 15 % объем спроса на яблоки вырос с 5 кг до 8 кг в месяц. В этом случае эластичность спроса на один товар по цене другого товара будет равна

Ответ

57.Установите соответствия между терминами и их содержанием.

Обеспечение оптимального по издержкам и по структуре предпочтений потребителей выпуска.	Ответ 1: Совместная Парето-эффективность
Распределение благ, при котором не существует способов перераспределить их так, чтобы повысить благосостояние кого-либо без понижения благосостояния других.	Ответ 2: Эффективность в обмене
Распределение ресурсов, при котором не существует способов перераспределить их так, чтобы увеличить выпуск одного блага, не сократив выпуск другого.	Ответ 3: Эффективность в производстве

58. Предприниматель для продажи товара в двух торговых точках арендовал помещение за 50000 ден. ед. в год и использовал собственное помещение, сдача которого в аренду принесла бы ему доход, равный 60000 ден. ед. в год. Для закупки товара и последующей продажи он снял с депозитного счета 500000 ден. ед. (годовая ставка процента = 10 %). Годовые расходы на содержание двух продавцов товара равны 36 тыс. ден. ед. Свою деятельность по управлению бизнесом он оценивает в 30000 ден. ед. в год. Экономические издержки равны…
*726000 ден. ед.
*586000 ден. ед.
*666000 ден. ед.
*616000 ден. ед.

59. Выберите характеристики, присущие информации как ресурсу.
*Одна и та же информация, поступающая различным субъектам, воспринимается ими по-разному.
*Восприятие информации субъектом обусловлено особенностями человеческого мышления.
*Одно и то же сообщение может быть достоверным в одно время и недостоверным в другой период времени.
*Информация, поступающая субъекту, может быть полностью усвоена.

60. Установите соответствие между содержанием экономической науки и периодом ее существования.

Наука о богатстве	Ответ 1: Средневековый период и период до конца XIX в.

Помощь студентам, готовые работы для Вуза

Andrey_Petrov PRO
сейчас онлайн

https://studwork.org/info/147162

Помощь студентам, готовые работы для Вуза

Andrey_Petrov PRO
сейчас онлайн

https://studwork.org/info/147162

Наука об управлении домашним хозяйством

Наука о проблемах выбора ресурсов и экономическом поведении человека

Ответ 2
Античный период в развитии экономических отношений

Ответ 3
Êî í åö XIX â. – XXI â.

61.От чего зависит спрос на ресурс?
*От величины предельного продукта.
*От величины предельного дохода.
*От величины предельных издержек на ресурс.

62. В своей экономической теории благосостояния В. Парето предложил использовать…
*поведение субъектов в условиях несовершенной конкуренции
*основные положения порядковой теории полезности
*ранжирование индивидами собственных предпочтений
*межперсональные сравнения уровней полезности благ

63.

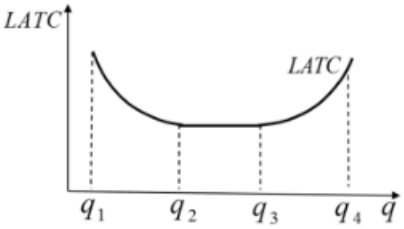

На рисунке представлена кривая средних общих издержек фирмы при увеличении выпуска в долгосрочном периоде.

Убывающий эффект от масштаба возникает на интервале выпуска…
*q0−q1
*q1−q2
*q2−q3
*q3−q4

64. Установите соответствие между методами исследования и их содержанием.

Система фиксации и регистрации свойств и связей изучаемого объекта в естественных либо создаваемых людьми условиях

Ответ 1
Наблюдение

Мысленное выделение каких-либо свойств, принадлежащих некоторому классу объектов и формулирование такого вывода, который распространяется на каждый отдельный предмет данного класса

Ответ 2
Генерализация

Установление сходства или различия явлений в целом или по каким-то признакам

Ответ 3
Сравнение

Изучение мысли со стороны ее структуры и формы

Ответ 4
Формализация

65.Выберите верные утверждения.

Помощь студентам, готовые работы для Вуза

Andrey_Petrov PRO
сейчас онлайн

https://studwork.org/info/147162

Помощь студентам, готовые работы для Вуза

Andrey_Petrov PRO
сейчас онлайн

https://studwork.org/info/147162

*Рыночная неопределенность препятствует принятию оптимальных решений.
*Неполнота информации существует всегда.
*Рыночная неопределенность является причиной неполноты информации.
*Рыночная неопределенность устранима.

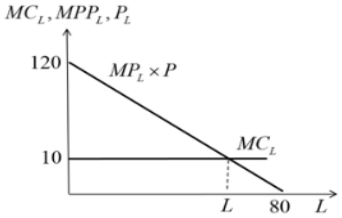

66. На рисунке представлена ситуация равновесия на рынке труда, для которой характерно формирование…
*спроса на ресурс в условиях рынка совершенной конкуренции и предложения труда на рынке несовершенной конкуренции.
*спроса на ресурс в условиях монополии и предложения ресурса в условиях монопсонии.
*спроса на ресурс и предложения труда на рынке несовершенной конкуренции.
*спроса на ресурс и предложения ресурса в условиях рынка совершенной конкуренции.

67. Кто написал научный труд «Принципы экономической науки»?
*К. Маркс.
*У. Петти.
*А. Маршалл.
*А. Смит.

68. Установите соответствие между именем ученого и его вкладом в развитие экономической мысли.

Заложил фундамент трудовой теории стоимости.	**Ответ 1** Петти
Объединил теорию трудовой стоимости и теорию ценности в единую теорию цены.	**Ответ 2** Маршалл
Создал теорию прибавочной стоимости.	**Ответ 3** Маркс
Нашел источник богатства в сфере промышленного производства.	**Ответ 4** Смит

69. Функция предложения первого продавца имеет вид Qs1=4+0,5P, где P – цена товара, ден. ед.; второго продавца – Qs2=−4+2P. Функция рыночного предложения (Qs) на интервале цен от нуля до 2 ден. ед. имеет вид:
*Qs=2,5P
*Qs=4+0,5P
*Qs=4+2,5P
*Qs=−4+2P

Помощь студентам, готовые работы для Вуза

Andrey_Petrov PRO
сейчас онлайн

https://studwork.org/info/147162

Помощь студентам, готовые работы для Вуза

Andrey_Petrov PRO
сейчас онлайн

https://studwork.org/info/147162

70. Если в отрасли монополисту–продавцу труда противостоит монополист–покупатель труда, то…

* уровень реальной заработной платы будет зависеть от того, кто из участников сделки сильнее
*будет нанято больше рабочих, чем в условиях совершенной конкуренции, и будет выплачиваться более высокая заработная плата.
*будет нанято больше рабочих, чем в условиях совершенной конкуренции, и будет выплачиваться неизменная заработная плата.
*будет нанято меньше рабочих, чем в условиях совершенной конкуренции, и будет выплачиваться более высокая заработная плата.
*будет нанято больше рабочих, чем в условиях совершенной конкуренции, и будет выплачиваться более низкая заработная плата.

71.

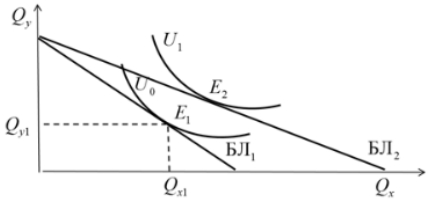

На рисунке представлены две бюджетные линии (БЛ$_1$ и БЛ$_2$) потребителя и кривые безразличия после изменения цен.

Предельная норма замещения в точке E_2 будет…
*неопределима из-за отсутствия цен двух товаров.
*выше, чем в точке E_1.
*ниже, чем в точке E_1.
*такой же по величине, как и в точке E_1.

72.

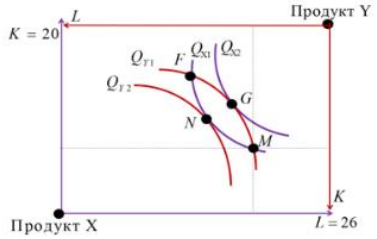

На рисунке представлены коробка Эджуорта и распределение труда и капитала между выпуском двух продуктов.

Какие изменения произошли в точке *N* после перехода из точки *F*?
*Увеличилось количество труда, но уменьшилось количество используемого капитала.
*Увеличилось количество ресурсов (труда и капитала), используемых в производстве продукта *Y*.
*Уход от равновесия, которое было характерно для точки *F* в точке пересечения двух изоквант.
*Уменьшилось количество труда, но выросло количество капитала, используемых в производстве продукта *Y*.

73. Функция предложения первого продавца имеет вид Qs1=2+0,5P, где P – цена товара, ден. ед.; второго продавца – Qs2=–2+0,5P. Эластичность предложения по цене при P=6ден. ед. у первого продавца…
*такая же, как у второго.

Помощь студентам, готовые работы для Вуза

Andrey_Petrov PRO
сейчас онлайн

https://studwork.org/info/147162

Помощь студентам, готовые работы для Вуза

Andrey_Petrov PRO
сейчас онлайн

https://studwork.org/info/147162

*выше, чем у второго.
*ниже, чем у второго.
*равна 3.

74. Какие из проблем изучаются в курсе микроэкономики?
*Почему роль государства в условиях рыночной экономики снижается?
*Чем объяснить роль сбережений домашних хозяйств с ростом дохода?
*Почему цены на нефть растут?
*Почему валовой внутренний продукт на душу велик в одной стране и является низким в другой?

75. Производственная функция в коротком периоде имеет вид Q=50L–2,5L2, где L – количество рабочего времени в часах.
Предельный продукт труда при использовании 4-го часа будет равен … ед
Ответ: 30

76. Функция спроса на продукцию монополиста на первом сегменте имеет вид Qd1=88−2P, на втором сегменте – Qd2=100−4P. Общие издержки фирмы представлены функцией TC=500+2Q, где Q измеряется в единицах. Производитель, стремящий к максимизации прибыли, будет выпускать…
*меньше продукции для первого сегмента, чем для второго.
*больше продукции для первого сегмента, чем для второго.
*одинаковое количество продукции для каждого сегмента.

77. Выберите пути снижения риска.
*Оставление риска на ответственности субъекта.
*Распределение риска между несколькими видами деятельности.
*Осуществление производственной деятельности.
*Перенесение ответственности на третьих лиц.

78. Суждение об эффективности рыночной экономики находит свое выражение…
*в первой теореме благосостояния
*в высказываниях сторонников утилитарного подхода к проблеме распределения благ в обществе
*в высказываниях Дж. Роулза
*во второй теореме благосостояния

79. Функция общих издержек имеет вид $TC=100+50Q+2,5Q^2$, где Q – количество произведенной продукции.
Предельные издержки при выпуске пятой единицы продукции равны 75 ден. ед.

80. Повышение цены товара с 10 ден. ед. до 12 ден. ед. способствовало росту объема предложения на 12 %.
В этом случае эластичность предложения по цене будет равна 0,6

81.

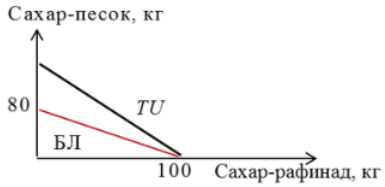

На рисунке представлена бюджетная линия (БЛ) и кривая безразличия.

Помощь студентам, готовые работы для Вуза

Andrey_Petrov PRO
сейчас онлайн

https://studwork.org/info/147162

Помощь студентам, готовые работы для Вуза

Andrey_Petrov PRO
сейчас онлайн

https://studwork.org/info/147162

В равновесном наборе у потребителя…
*будет находиться только один товар, расположенный по оси абсцисс.
*находятся оба товара.
*будет находиться только один товар, расположенный по оси ординат.
*находятся два товара, но в разных количествах.

82. Значительное неравенство в распределении дохода и богатства порождает … экономическая система.
*командная
*смешанная
*рыночная
*традиционная

83. В таблице представлена динамика количества используемого ресурса (F) и объем выпуска (Q), а также цена товара (P), продаваемого на рынке совершенной конкуренции.

F, ч	0	1	2	3	4	5	6
Q, кг	0	8	16	22	26	28	29
P, ден. ед.	10	10	10	10	10	10	10

Предельная факторная выручка при увеличении ресурса с 4 часов до 5 часов работы составит…
*280.
*260.
*20.
*10.

84. В таблице представлена динамика количества используемого ресурса (F), предельная факторная выручка (MRPF) и предельные издержки на ресурс (MCF), приобретаемый на рынке несовершенной конкуренции.

F, ч	0	1	2	3	4	5	6
MRP_F, ден. ед.		39	29	21	15	11	9
MC_F, ден. ед.		9	15	21	29	37	47

Количество часов используемого фактора производства в состоянии равновесия составит
3

Помощь студентам, готовые работы для Вуза

Andrey_Petrov PRO
сейчас онлайн

https://studwork.org/info/147162

Помощь студентам, готовые работы для Вуза

Andrey_Petrov PRO
сейчас онлайн

https://studwork.org/info/147162

85. Установите соответствие между содержанием экономической науки и периодом ее существования.

*Наука о проблемах выбора ресурсов и экономическом поведении человека

*Конец XIX в. – XXI в.

*Наука о богатстве

*Средневековый период и период до конца XIX в.

*Наука об управлении домашним хозяйством

*Античный период в развитии экономических отношений

86. Парето-эффективное состояние в производстве обеспечивается при равенстве…

$* \ MRS_{XY}^{A} = MRS_{XY}^{B}$.

*предельной нормы замены благ для всех потребителей предельной норме продуктовой трансформации.

*цен на два блага, представленных в коробке Эджуорта.

$* \ MRTS_{LK}^{X} = MRTS_{LK}^{Y}$.

87. Функция спроса покупателя имеет вид Qd=20−2P, функция предложения продавца – Qs=4+0,5P, где P – цена товара, ден. ед.

Эластичность спроса при равновесной цене по абсолютной величине будет…

*больше 1

*ниже, чем эластичность предложения

*выше, чем эластичность предложения

*равна эластичности предложения

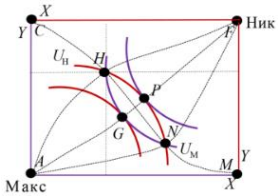

88. Кривая потребительских контрактов, представленная на рисунке, пройдет через точки…

*C, H, N и M.

*F, P, G и A.

*F, N и A.

*A, N и F.

89.Замещение факторов при переходе из одной точки кривой равного продукта на другую…

*предполагает сохранение объема выпуска

*предполагает изменение объема выпуска

*сопровождается снижением величины предельной нормы технологического замещения

Помощь студентам, готовые работы для Вуза

Andrey_Petrov PRO
сейчас онлайн

https://studwork.org/info/147162

Помощь студентам, готовые работы для Вуза

Andrey_Petrov PRO
сейчас онлайн

https://studwork.org/info/147162

*сопровождается ростом величины предельной нормы технологического замещения

90. Если бы покупатели обладали достоверной информацией о качестве стиральных машин, то кривая спроса на «хорошие» стиральные машины…

*располагалась бы ниже, чем кривая спроса на «плохие» стиральные машины

*располагалась бы выше, чем кривая спроса на «плохие» стиральные машины

*пересекалась бы с кривой рыночного предложения «хороших» и «плохих» стиральных машин и

*определяла справедливую равновесную цену

*пересекалась бы с кривой предложения «хороших» стиральных машин

91. Что произойдет при росте цены предложения труда в 2 раза?

*Равновесное количество работников уменьшится до 40.

*Равновесное количество работников уменьшится до 30.

*Равновесное количество работников уменьшится на 10.

*Равновесное количество работников уменьшится в 2 раза.

92.

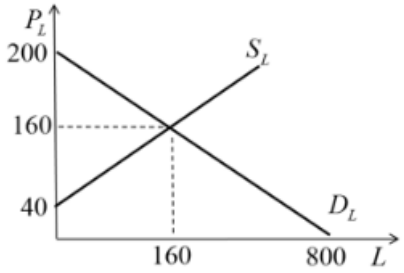

Чему будет равна величина экономической ренты?

*16000.

*Меньше 10000, но больше 9600.

*Меньше 16000, но больше 10000.

*9600.

93.

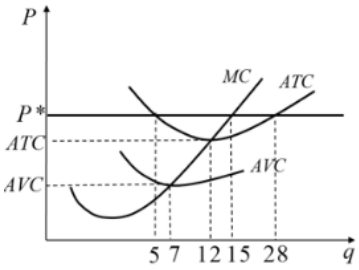

Установите соответствия между потребностями и их содержанием.

Физиологические, социальные, духовные потребности	Ответ 1 Личная
Потребность в самоутверждении	Ответ 2 Социальная
Потребность понять высший смысл своего существования	Ответ 3 Духовная

Помощь студентам, готовые работы для Вуза

Andrey_Petrov PRO
сейчас онлайн

https://studwork.org/info/147162

Помощь студентам, готовые работы для Вуза

Andrey_Petrov PRO
сейчас онлайн

https://studwork.org/info/147162

Потребность в станках, инструментах, сырье

Ответ 4
Производственная

94. Нулевые убытки конкурентная фирма имеет при q= …

*7 ед. и 12 ед.
*15 ед.
*5 ед. и 28 ед.
*12 ед.

95. Установите соответствия между видами информации и их содержанием.

Отражает истинное положение дел по конкретному вопросу.

Информация, которая не понадобится.

Одно и то же сообщение можно получить через все каналы информации.

В сжатой форме без несущественных деталей раскрывает суть происходящего.

Ответ 1
достоверная
Ответ 2
Бесполезная
Ответ 3
доступная
Ответ 4
краткая

96.

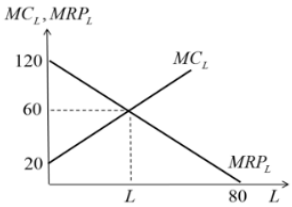

На рисунке представлена ситуация равновесия на рынке труда.

Равновесное количество работников будет равно…

*60.
*45.
*50.
*40.

Помощь студентам, готовые работы для Вуза

Andrey_Petrov PRO
сейчас онлайн

https://studwork.org/info/147162

Помощь студентам, готовые работы для Вуза

Andrey_Petrov PRO
сейчас онлайн

https://studwork.org/info/147162

97. Что такое земельная рента?
*Доход, получаемый от продажи земли как капитального актива.
*Цена, уплачиваемая за использование ограниченного количества земли.
*Доход, получаемый владельцем земли от арендаторов земельных участков.
*Доход, получаемый арендатором от использования земли как ресурса.

98. Если известно, что в 5 случаях из 100 можно получить прибыль в размере 20 тыс. руб., а в остальных случаях – 10 тыс. руб., то вероятность получения низкой прибыли…
*будет выше 0,8, но меньше 1.
*равна 1.
*будет небольшой по величине.
*колеблется от нуля до 0,5.

99. Установите соответствие между названием метода познания и его содержанием.

Учет взаимосвязи между системой и внешней средой	Ответ 1 Системный метод
Установить способ связи между зависимыми и независимыми переменными	Ответ 2 Функциональный анализ
Теоретическое построение, позволяющее наблюдать реальные взаимосвязи	Ответ 3 Экономическая модель
Установить изменение общей величины какой-либо переменной в ответ на единичное изменение другой переменной	Ответ 4 Предельный анализ

100. Изокванта выпукла к началу координат. Капитал замещают трудом. Если в равновесии предельный продукт труда равен 48 ед., а предельный продукт капитала – 12 ед., то цена труда…
*в два раза выше цены капитала.
*равна цене капитала.
*в три раза выше цены капитала.
*в четыре раза выше цены капитала.

101. Функция переменных издержек имеет вид VC=12Q+0,5Q2, где Q – количество произведенной продукции. Средние переменные издержки при выпуске 10 ед. продукции…
*выше предельных издержек на 4 ден. ед.
*выше предельных издержек на 5 ден. ед.

Помощь студентам, готовые работы для Вуза

Andrey_Petrov PRO
сейчас онлайн

https://studwork.org/info/147162

Помощь студентам, готовые работы для Вуза

Andrey_Petrov PRO
сейчас онлайн

https://studwork.org/info/147162

*ниже предельных издержек на 3 ден. ед.
*ниже предельных издержек на 5 ден. ед.

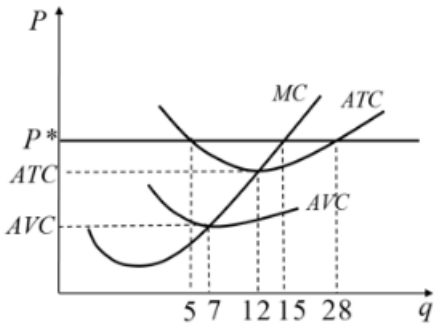

102.Наибольшую совокупную прибыль конкурентная фирма получает, выпуская q= …
*15 ед.
*12 ед.
*7 ед.
*5 ед.

103. На основе данных таблицы определите средние переменные издержки при производстве 6 ед. продукции.

Q, ед.	0	1	2	3	4	5	6	7
TC, ден. ед.	20	22	28	36	47	60	86	116

Ответ дайте в ден. ед. с точностью до целого значения.

Ответ: 11

104. Теория общеэкономического равновесия, представленная в коробках Эджуорта, рассматривает ситуации, совершаемые в условиях … конкуренции.
*совершенной
*совершенной и несовершенной
*совершенной и монополистической
*несовершенной

105. Установите соответствия между подходами к определению справедливости в распределении благ и их содержанием.

Справедливым является такое распределение благ, при котором максимизируется благосостояние наименее обеспеченных членов общества.	Ответ1 эгалитарный
Распределение, исключающее любую имущественную дифференциацию.	Ответ 2 Утилитарный
Всякое распределение доходов, устанавливаемое рынком, является справедливым.	Ответ 3 Рыночный

Помощь студентам, готовые работы для Вуза

Andrey_Petrov PRO
сейчас онлайн

https://studwork.org/info/147162

Помощь студентам, готовые работы для Вуза

Andrey_Petrov PRO
сейчас онлайн

https://studwork.org/info/147162

106. Функция спроса на продукцию монополиста имеет вид Pd=88−0,2Q. Технология производства продукции описывается уравнением Q=5L. Если цена труда равна 80 ден. ед., то сколько работников монополист привлечет к труду?
*меньше 20 работников.
*меньше 10 работников.
*20 работников.
*36 работников.

107. Рынок «лимонов» характеризуется…
*продажей товаров, стоимость которых выше 1 млн руб.
*продажей товаров, стоимость которых выше 10 тыс. руб.
*продажей товаров со скрытыми характеристиками.
*продажей товаров, стоимость которых выше 100 тыс. руб.

108. 120. Выберите способы снижения асимметрии информации для хозяйствующих субъектов.
*Приобретение сертификата.
*Неучастие в рыночных сделках.
*Получение лицензии.
*Страхование имущества.

109. Установите соответствия между способами расчета показателей риска и их содержанием.

Сумма вероятностей всех возможных исходов, умноженная на значение каждого исхода	Ответ 1 математическое ожидание
Нахождение квадратного корня из дисперсии.	Ответ 2 Стандартное отклонение
Сумма вероятностей всех возможных исходов B_i, умноженная на квадрат отклонения соответствующих исходов от ожидаемого значения.	Ответ 3 Дисперсия

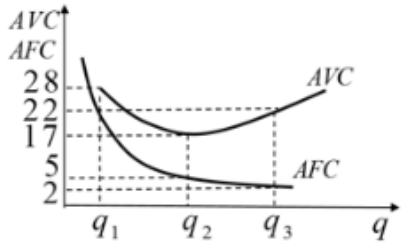

110.

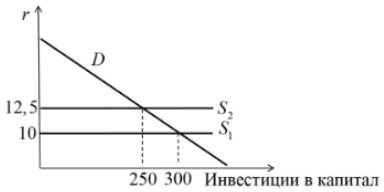

На рисунке представлен рынок инвестиций.

Помощь студентам, готовые работы для Вуза

Andrey_Petrov PRO
сейчас онлайн

https://studwork.org/info/147162

Помощь студентам, готовые работы для Вуза

Andrey_Petrov PRO
сейчас онлайн

https://studwork.org/info/147162

Повышение ставки процента…
*увеличивает объем инвестиций в средства производства
*снижает доходность инвестиций
*способствует росту доходности инвестиций
*снижает объем инвестиций в средства производства

111.

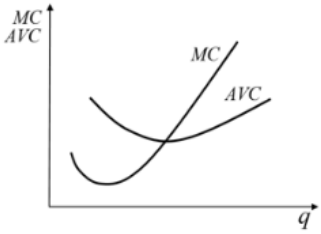

На рисунке представлены кривые предельных и средних переменных издержек с увеличением выпуска.

*Снижение AVC происходит…
*при росте постоянных издержек
*при росте предельных издержек
*до пересечения кривых предельных и средних переменных издержек
*после пересечения кривых предельных и средних переменных издержек

112.

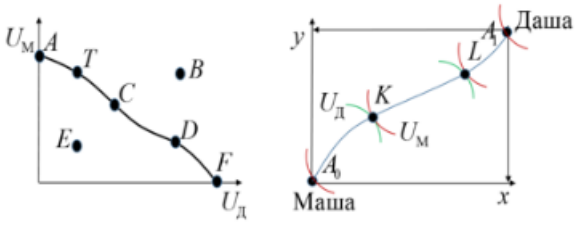

На двух рисунках представлена кривая потребительских контрактов в разном формате.

Точке L на правом рисунке для Маши соответствует точка на левом рисунке.

Ответ:A

113. Функция спроса покупателя имеет вид Qdx=20−2Px−0,5Py, где Px – цена товара X, ден. ед.; Py – цена товара Y, ден. ед. Если цена товара Y снизится с 10 ден. ед. до 8 ден. ед., то что произойдет с эластичностью спроса товара X при Px=4 ден. ед.?
*Останется без изменения.

Помощь студентам, готовые работы для Вуза

Andrey_Petrov PRO
сейчас онлайн

https://studwork.org/info/147162

Помощь студентам, готовые работы для Вуза

Andrey_Petrov PRO
сейчас онлайн

https://studwork.org/info/147162

*Вырастет.
*Будет равна –1.
*Уменьшится.

114. Установите соответствие между терминами и их содержанием.

Сокращение работников на предприятии снижает расходы на оплату сотрудников и уменьшает долю оплаты труда в общих расходах.	Ответ 1 Позитивная экономика
Уровень занятости в стране возрос с 90,2 % до 91,8 %.	Ответ 2 Позитивная экономика
Повышение возраста выхода женщин на пенсию потребует увеличения количества детских яслей и садов.	Ответ 3 Нормативная экономика
Наличие ежегодного дефицита государственного бюджета ухудшает состояние экономики страны.	Ответ 4 Нормативная экономика

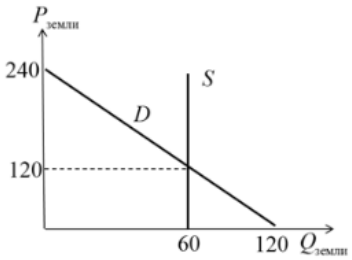

115. Если на рынке земли установилось равновесие, то земельная рента…
*будет равна факторному доходу
*равна нулю
*будет равна 7200
*отсутствует

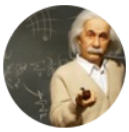

На основе данных таблицы определите общую полезность четырех единиц потребленного блага.

Q, ед.	0	1	2	3	4	5	6

Помощь студентам, готовые работы для Вуза

Andrey_Petrov PRO
сейчас онлайн

https://studwork.org/info/147162

Помощь студентам, готовые работы для Вуза

Andrey_Petrov PRO
сейчас онлайн
https://studwork.org/info/147162

***MU*, ютилы** | 8 6 5 3 1 –2 |

Ответ дайте в ютилах с точностью до целого значения.

3

116. Установите соответствия между экономическими терминами и их содержанием.

Сумма дисконтированных доходов за ряд лет.	Ответ 1 Современная стоимость будущих денег
Перенесение части балансовой стоимости средства труда на готовую продукцию в процессе его износа.	Ответ 2 Амортизация
Коэффициент, позволяющий рассчитать сегодняшнюю стоимость будущих доходов.	Ответ 3 Коэффициент дисконтирования
Отношение дохода, полученного при помещении определенной суммы денег в банк, к величине этих денег, выраженное в процентах.	Ответ 4 Ставка ссудного процента

117. Прибыль фирмы достигает максимального значения в условиях…

*равенства величины предельных затрат на труд и предельной факторной выручки
*равенства цены труда и предельной факторной выручки
*превышения величины предельной факторной выручкой над предельными затратами на труд
*превышения величины предельных затрат на труд над предельной факторной выручкой

118. Учение о прибавочной стоимости создал…

*Ф. Кенэ.
*Д. Рикардо
.*К. Маркс.
*А. Маршалл.
*Л. Вальрас.

Помощь студентам, готовые работы для Вуза

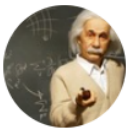

Andrey_Petrov PRO
сейчас онлайн
https://studwork.org/info/147162