TD	DISCIPLINA Matemática	2º ANO	ENSINO FUNDAMENTAL I	2ª ETAPA
	PROFESSOR (ES) Bruna Juliana e Luciana Gonçalves			

ALUNO(A)	Nº	TURMA	TURNO	DATA 24/ 08 / 2020

1-

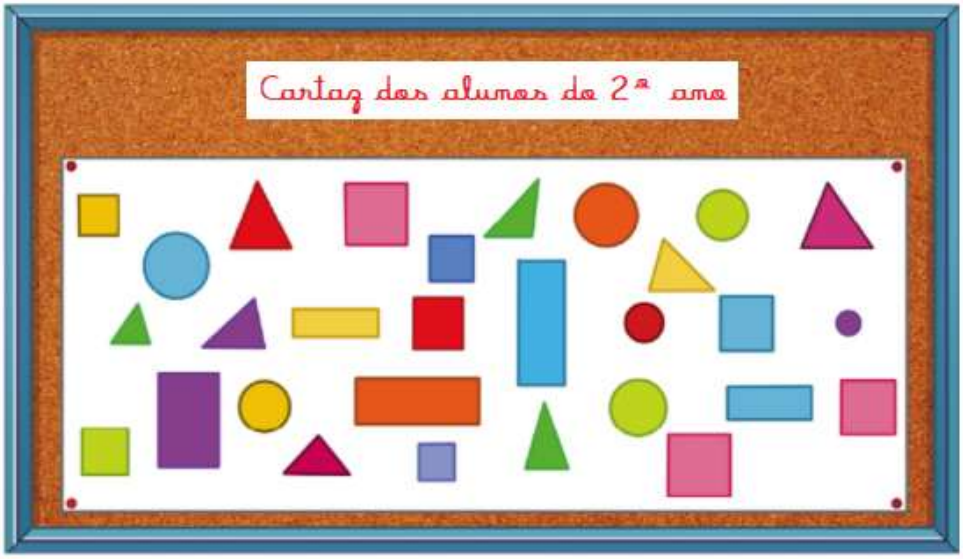

Uma professora pediu aos seus alunos que elaborassem um cartaz, colando algumas figuras geométricas em uma cartolina. Depois ela expôs esse cartaz no mural da escola. Veja.

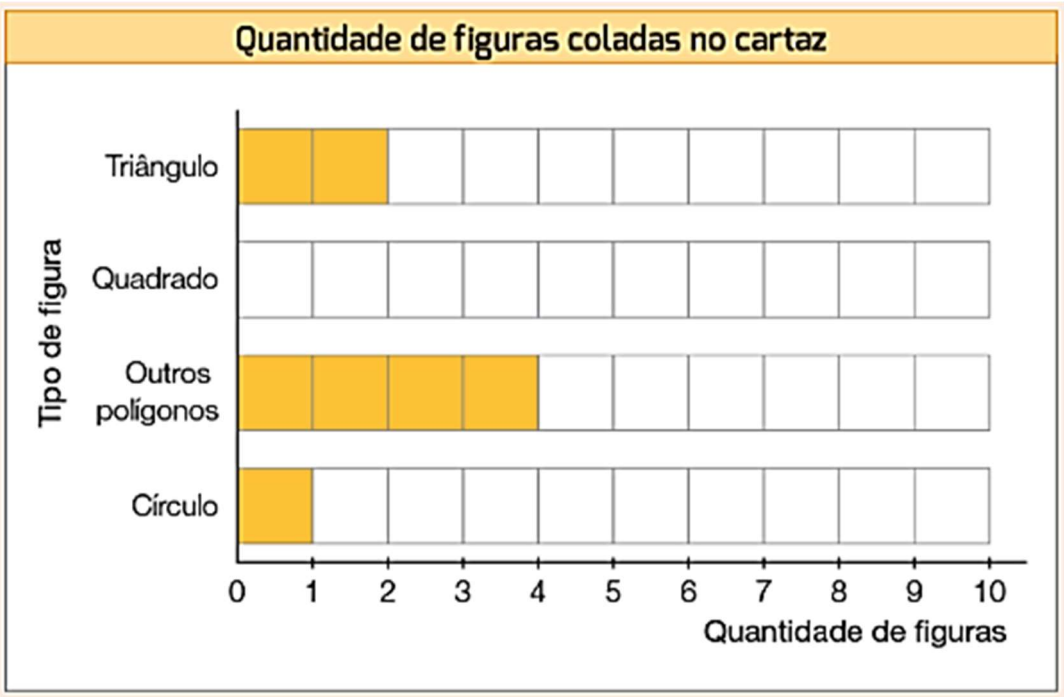

- **Complete o gráfico abaixo, pintando o número de quadradinhos correspondente à quantidade de cada tipo de figura do cartaz.**

2-

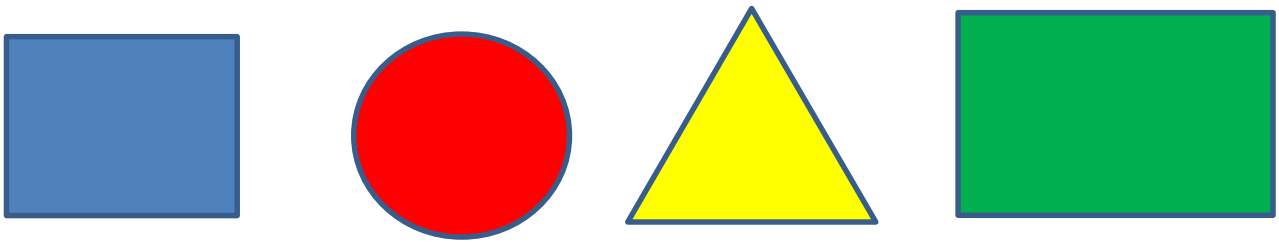

Observe as figuras geométricas planas e assinale (v) para as afirmações verdadeiras e (f) para as afirmações falsas.

a-( ) Todas são figuras geométricas não planas.
b-( ) As figuras acima são figuras geométricas planas.

3- Quais os nomes das figuras geométricas da questão anterior.

_____
_____
_____

4- Escreva a quantidade de lados e vértices de cada figura.

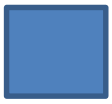

____lados _____ Vértices

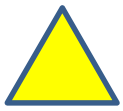

____lados _____ Vértices

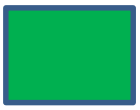

____lados _____ Vértices

Bom desempenho!

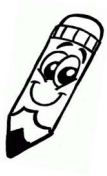