Teste 2

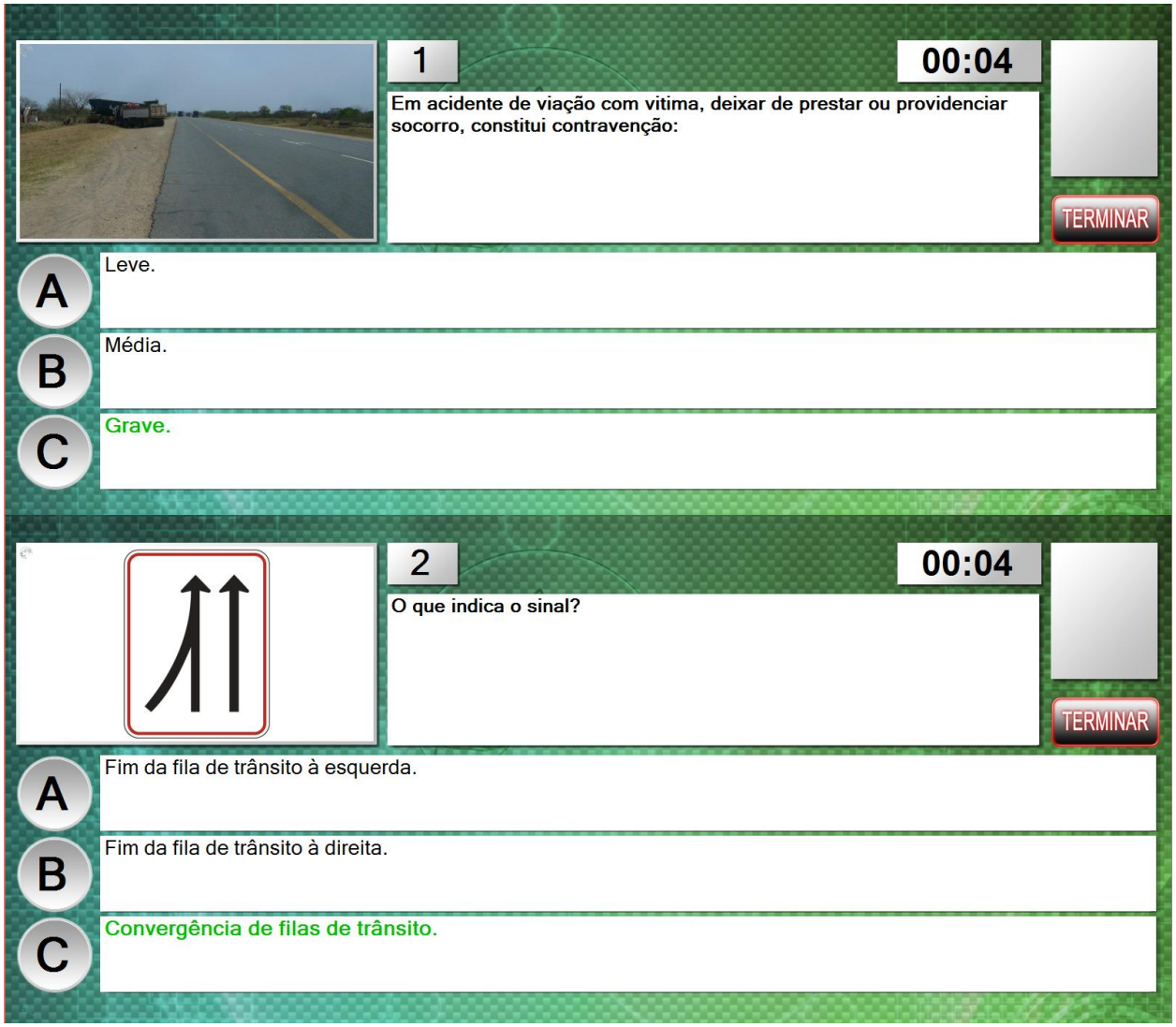
1
00:04
Em acidente de viação com vitima, deixar de prestar ou providenciar socorro, constitui contravenção:
TERMINAR
A
Leve.
B
Média.
C
Grave.

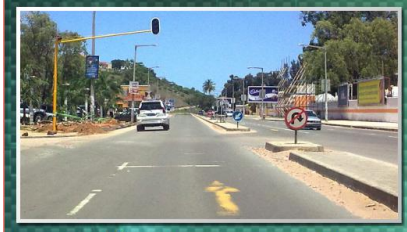

2
00:04
O que indica o sinal?
TERMINAR
A
Fim da fila de trânsito à esquerda.
B
Fim da fila de trânsito à direita.
C
Convergência de filas de trânsito.

3

00:04

Nos locais onde é proibido, a inversão do sentido de marcha:

TERMINAR

A. É contravenção punida com a multa de 1.000,00 Mt.

B. É contravenção punida com a multa de 500,00 Mt.

C. É contravenção punida com a multa de 2.000,00 Mt.

D. Não é considerada contravenção.

Activate Windows

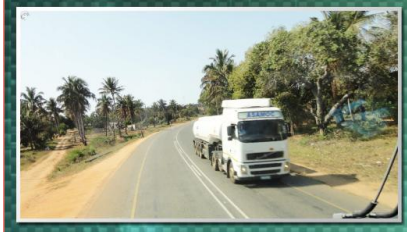

4

00:04

O que é a força centrífuga?

TERMINAR

A. É a força aparente que “empurra” os veículos para o interior das curvas;

B. É a força aparente que “empurra” os veículos para o exterior das curvas

C. É a força aparente que trava os veículos nas curvas

D. Uma força que só ocorre quando o veículo vai em linha recta.

Activate Windows

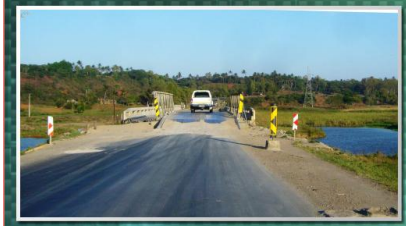

5

00:04

Para conduzir com segurança, deve moderar especialmente a velocidade...

TERMINAR

A só nas pontes, túneis e passagens de nível.

B nos cruzamentos e entroncamentos nos que tenha prioridade de passagem.

C **nas curvas, lombas e outros locais de visibilidade reduzida.**

D nos locais assinalados com sinais de obrigação.

Activate Windows

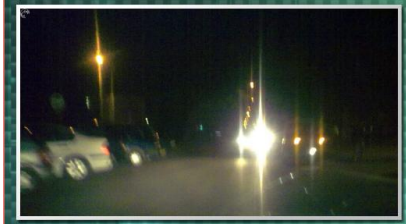

6

00:04

Na condução nocturna, os hábitos do condutor aumentam ou não a fadiga?

TERMINAR

A Factores como alimentação, seu tipo, quantidade e frequência não acentuam a fadiga.

B **Sim, factores como alimentação, seu tipo, quantidade e frequência.**

C Apenas a ingestão de bebidas alcoólicas acentuam a fadiga.

D Os hábitos do condutor não aumentam a fadiga.

Activate Windows

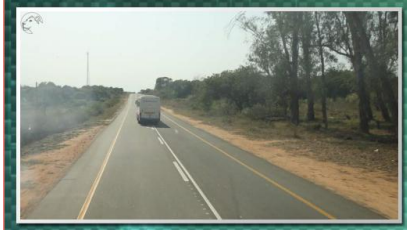

7

00:04

A definição de berma é:

TERMINAR

A Superfície de via pública especialmente destinada ao trânsito de veículos e que ladeia a faixa de rodagem;

B **Superfície de via pública não especialmente destinada ao trânsito de veículos e que ladeia a faixa de rodagem;**

C Superfície de via pública destinada ao trânsito de veículos e que ladeia a faixa de rodagem;

D Superfície de via pública não especialmente destinada ao trânsito de automóveis e que ladeia a faixa de rodagem;

Activate Windows

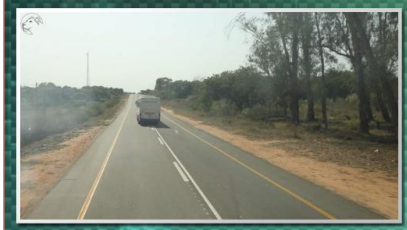

7

00:04

A definição de berma é:

TERMINAR

A Superfície de via pública especialmente destinada ao trânsito de veículos e que ladeia a faixa de rodagem;

B **Superfície de via pública não especialmente destinada ao trânsito de veículos e que ladeia a faixa de rodagem;**

C Superfície de via pública destinada ao trânsito de veículos e que ladeia a faixa de rodagem;

D Superfície de via pública não especialmente destinada ao trânsito de automóveis e que ladeia a faixa de rodagem;

Activate Windows

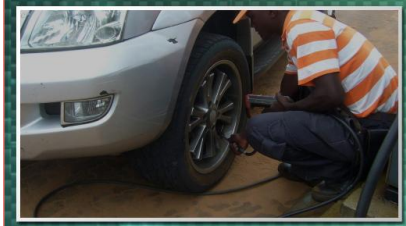

9

00:04

Quando os pneus têm uma pressão incorrecta:

TERMINAR

A. Desgastam-se mais e correm maior risco de rebentar.

B. Desgastam-se menos e têm menos risco de rebentar.

C. Consome-se menos combustível.

D. Melhora a estabilidade do veículo e o seu conforto.

Activate Windows

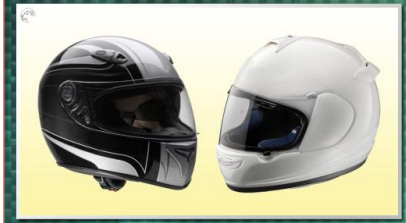

10

00:04

O uso do capacete para proteger a cabeça...

TERMINAR

A. é recomendável para os condutores e passageiros de motociclos, mas não é obrigatório.

B. é obrigatório para os condutores e passageiros de motociclos e ciclomotores.

C. só é obrigatório para os condutores e passageiros de motociclos.

D. não é eficaz em caso de acidente.

Activate Windows

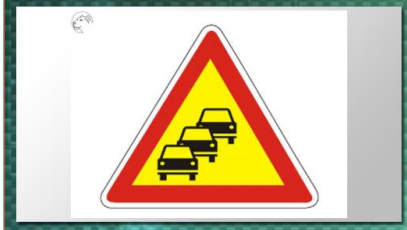

11 00:04

O significado deste sinal é:

TERMINAR

A Zona onde só podem passar três carros de cada vez.

B Zona de estacionamento em fila.

C **Congestionamento de tráfego.**

D Zona de paragem em fila.

Activate Windows

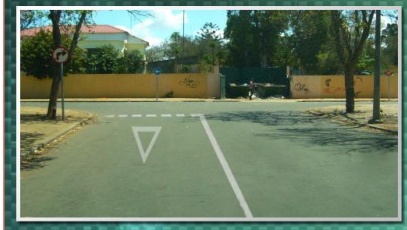

12 00:04

Que indica a marca rodoviária?

TERMINAR

A Linha de paragem obrigatória com stop.

B Linha de paragem obrigatória.

C **Linha de cedência de prioridade com símbolo triangular.**

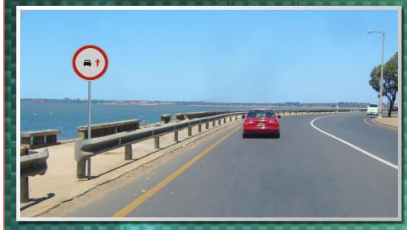

13 00:04

O que indica o sinal circular?

TERMINAR

A Trânsito proibido para todos os veículos automóveis.

B **Proibição de ultrapassagem para motociclos simples.**

C Proibição de ultrapassagem para automóveis ligeiros.

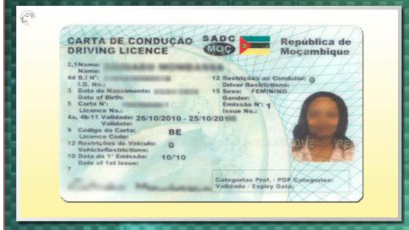

14

00:04

Qual é a validade que tem a carta de condução da categoria B?

TERMINAR

A. Cinco anos.

B. Dois anos.

C. Três anos.

D. Dez anos.

Activate Windows

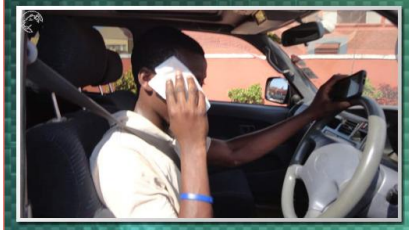

15

00:04

A recolha da informação é influenciada pela fadiga?

TERMINAR

A. Não.

B. Sim, mas apenas em condução urbana.

C. Sim, assim como influencía toda a tarefa da condução.

D. Não, a menos que o condutor esteja muito cansado.

Activate Windows

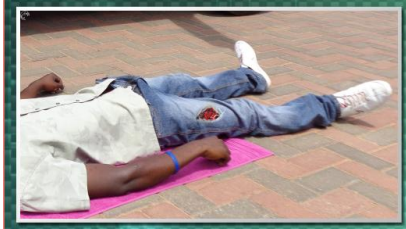

16

00:04

Que deve fazer perante um ferido que tenha uma forte hemorragia na perna?

TERMINAR

A Por pomada na ferida.

B Cobrir a ferida e levantar-lhe a perna para reduzir a hemorragia.

C Deve sempre fazer um torniquete na perna lesionada.

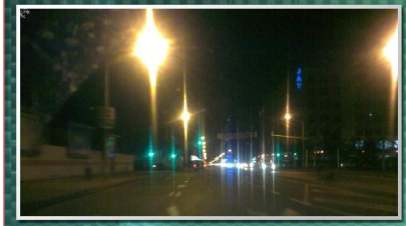

17

00:04

Factores de risco serão:

TERMINAR

A Todos os elementos exteriores a um veículo que possam provocar riscos na pintura.

B Todas as marcas rodoviárias que contenham riscos.

C Todos os factores que aumentem o risco de acidente.

D Todos os factores externos ao condutor.

Activate Windows

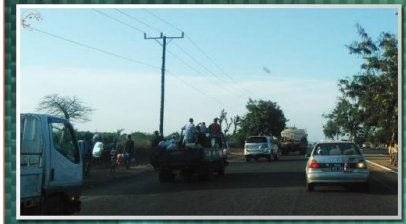

18

00:04

Sempre que no mesmo sentido sejam possíveis duas ou mais filas de trânsito:

TERMINAR

A. O condutor deve circular pela via de trânsito mais à direita, podendo utilizar-se outra se não houver lugar naquela, e para ultrapassar ou mudar de direcção.

B. **O condutor deve circular pela via de trânsito mais à esquerda, podendo utilizar-se outra se não houver lugar naquela, e para ultrapassar ou mudar de direcção.**

C. O condutor deve circular pela via de trânsito mais à esquerda, podendo utilizar-se outra se não houver lugar naquela, e para estacionar.

D. O condutor deve circular pela via de trânsito mais à direita, podendo utilizar-se outra, para ultrapassar ou mudar de direcção.

Activate Windows

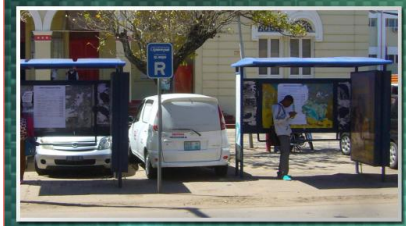

19

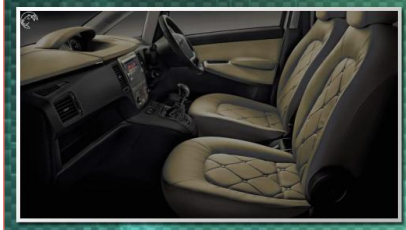

00:04

O que indica o sinal?

TERMINAR

A. **Área reservada para autocarros e autocarros médios.**

B. Parque de estacionamento para autocarros e autocarros médios.

C. Faixa reservada para qualquer tipo de autocarro do lado esquerdo.

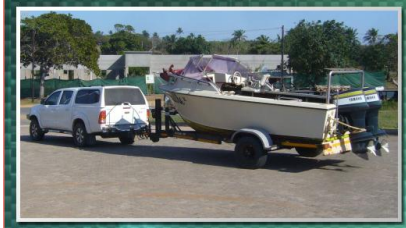

20

00:04

Pode uma criança com idade inferior a 3 anos viajar no banco da frente do automóvel?

TERMINAR

A Sim, sempre que utilize o cinto de segurança.

B Não, em nenhum caso.

C **Sim, utilizando um sistema de retenção virado para a retaguarda e com a almofada de ar frontal (airbag) do lado do passageiro desactivado.**

D Sim, quando o automóvel não tenha nenhum cinto de segurança.

Activate Windows

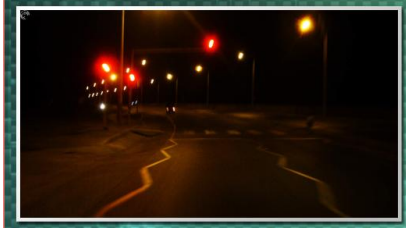

21

00:04

Pode conduzir um automóvel ligeiro com reboque com a carta de condução da categoria B?

TERMINAR

A **Sim, desde que o peso bruto do reboque não exceda 750 kg.**

B Não, é necessária a da categoria C1E.

C Sim, desde que o peso bruto do reboque não exceda 3500 kg.

D Não, é necessária a da categoria G.

Activate Windows

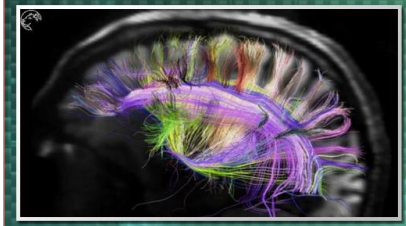

22

00:04

O facto de conduzir de noite, deve ter influência na velocidade a que segue?

TERMINAR

A Não, porque a utilização de luzes é obrigatória.

B Sim, mas apenas dentro das localidades.

C Sim.

D Não, se conheço bem a estrada.

Activate Windows

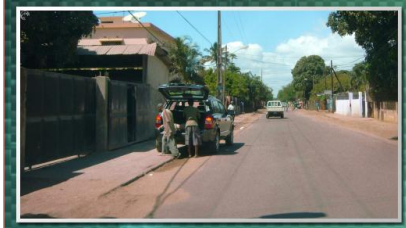

23

00:04

Exploração perceptiva é:

TERMINAR

A Procedimentos do condutor para manter a trajectória do veículo controlada.

B Procedimentos do condutor, para recolher do ambiente rodoviário, as informações importantes para a tarefa de condução.

C Procedimentos do condutor para realizar manobras mais rapidamente.

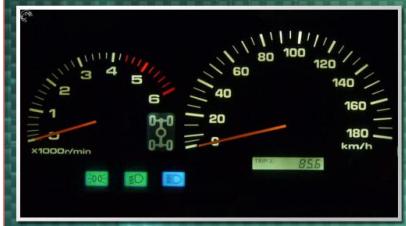

24

00:04

Como deve ser feita a carga e descarga de um veículo na via pública?

TERMINAR

A Sempre pela retaguarda.

B Sempre pela direita.

C Pela retaguarda ou pelo lado da faixa de rodagem junto da qual o veículo esteja parado ou estacionado.

25

00:04

Se estacionar o veículo na faixa de rodagem desde anoitecer até ao amanhecer, deve utilizar alguma luz?

TERMINAR

A Não, mesmo que seja num local sem iluminação.

B Sim, as de presença (mínimos), se a iluminação não permite reconhecer o veículo a 100 metros.

C Sim, as de estrada (máximos).

D Sim, as de cruzamento (médios), se a iluminação não permite reconhecer o veículo a 100 metros.

Activate Windows