SEKOLAH DASAR ABDI SISWA BINTARO
Komp. Perumahan Graha Raya Bintaro Jl. Graha Bunga Kav. M9/1,
Pondok Jagung Timur, Serpong Utara, Tangerang Selatan, Banten
(021)539-8412, sd.bintaro@absis.sch.id

==========

Nama/no : …… / …….

Hari, tanggal : ……

Tabel Kegemaran Siswa

Bersepeda	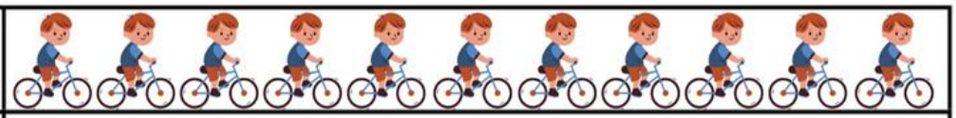
Berenang	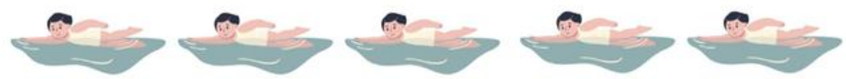
Membaca buku	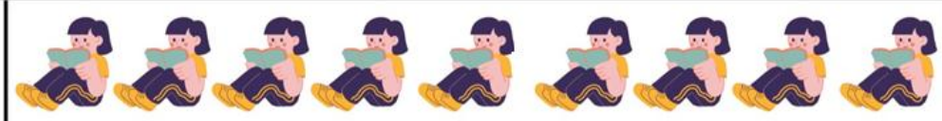
Berkebun	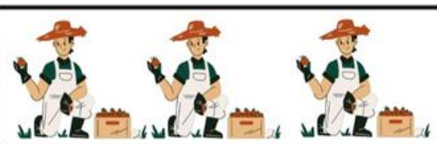
Menggambar	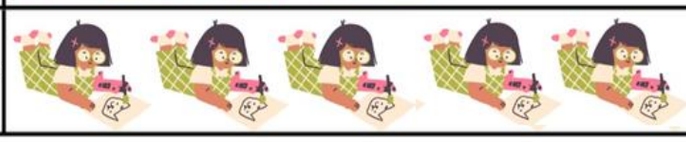

1. Anak yang gemar bersepeda ada ……orang
2. …… anak gemar menggambar.
3. Kegemaran yang paling sedikit disukai siswa adalah ……
4. Anak yang gemar berkebun lebih …… daripada anak yang gemar berenang.
5. Selisih anak yang gemar menggambar dan membaca adalah …….
6. Jumlah semua siswa di kelas 1 tersebut adalah …… anak.

Buatlah diagram turus untuk data di atas

Kegemaran	Turus	Jumlah Anak
Bersepeda		
Berenang		
Membaca buku		
Berkebun		
Menggambar		

Tabel Minuman Kesukaan Siswa

Es Coklat	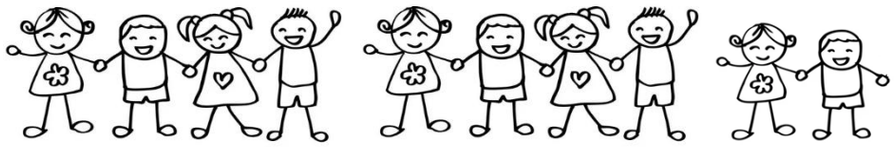
Matcha	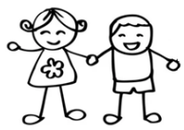
Es Krim	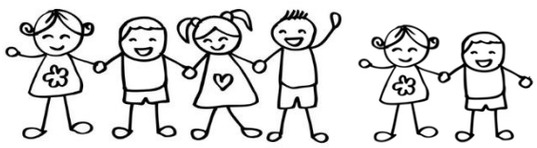
Susu	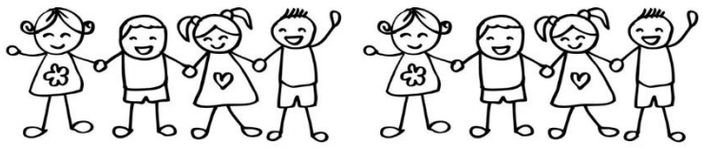
Thai Tea	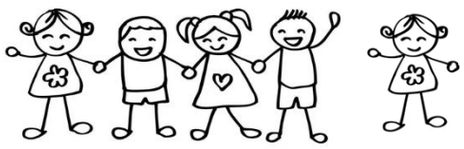

1. Tabel di atas adalah table yang menyajikan data tentang ……
   ……
2. Minuman yang paling banyak disukai siswa adalah ……
3. Minuman yang jumlah penggemarnya paling sedikit adalah ……
4. Jumlah siswa yang menyukai es krim lebih …… daripada siswa yang menyukai thai tea.
5. Jumlah siswa yang menyukai matcha lebih …… daripada siswa yang menyukai es krim.
6. Selisih jumlah siswa yang menyukai susu dan es coklat adalah ……
7. Selisih jumlah siswa yang menyukai susu dan thai tea adalah ……
8.

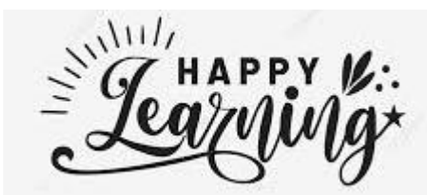

Jumlah semua siswa pada table di atas adalah .....