MINISTÉRIO DA EDUCAÇÃO
Universidade Federal de Alfenas. UNIFAL-MG
Rua Gabriel Monteiro da Silva, 700. Alfenas/MG
CEP 37130-000
Fone: (35) 3299-1000. Fax: (35) 3299-1063

Exercícios Unidades I e II – ICC

1) Qual é a importância da Computação e sua história no contexto da evolução da sociedade? Como o entendimento dos fatos da História da Computação facilita a compreensão dos avanços na sociedade? **Justifique a sua resposta.**

2) Qual é a origem e o significado do termo "Computação"? Qual é a sua relação com o termo "computador"? O termo computador era geralmente relacionado a que?

3) Descreva resumidamente a importância da máquina de Pascal para a história dos computadores?

4) Por que **Charles Babbage** é conhecido como o pai do computador?

5) Por que **Alan Turing** é conhecido como o pai da computação?

6) Descreva as limitações que o uso de válvulas provocava nos computadores de 1ª geração.

7) Qual foi marco histórico que possibilitou que os computadores no decorrer a sua evolução, fossem significativamente menores que seus antecessores?

8) Explique a origem da expressão "***bugs***", utilizada quando um programa tem algum defeito?

9) Caracterize as diferenças entre os computadores:
   - de 1ª para 2ª geração;
   - de 2ª para 3ª geração;
   - de 3ª para 4ª geração;
   - de 4ª para 5ª geração;

10) Defina sistemas operacionais (SO) apontando as suas funcionalidades e responsabilidades.

11) Normalmente, é possível gravar informações em diversos locais nas memórias secundárias. De forma clara e objetiva, explique quais as informações devem estar presentes na trilha/setor 0 no disco principal de um computador?

12) Como funcionam as chamadas de sistemas ou processos nos SOs?

13) Faça um paralelo entre as *Threads* e os processos.

14)

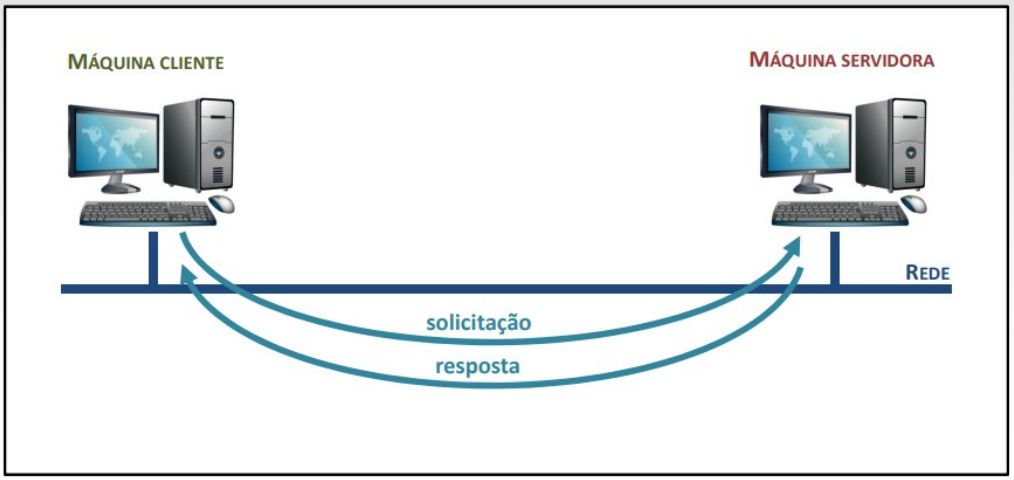

Explique o processo representado através da figura abaixo:

15) Explique a diferença entre IP real e IP Mascarado.

16) Verifique a veracidade das informações e justifique a sua resposta:
- **Todo programa é um arquivo;**
- **Todo o arquivo é um programa.**

17)

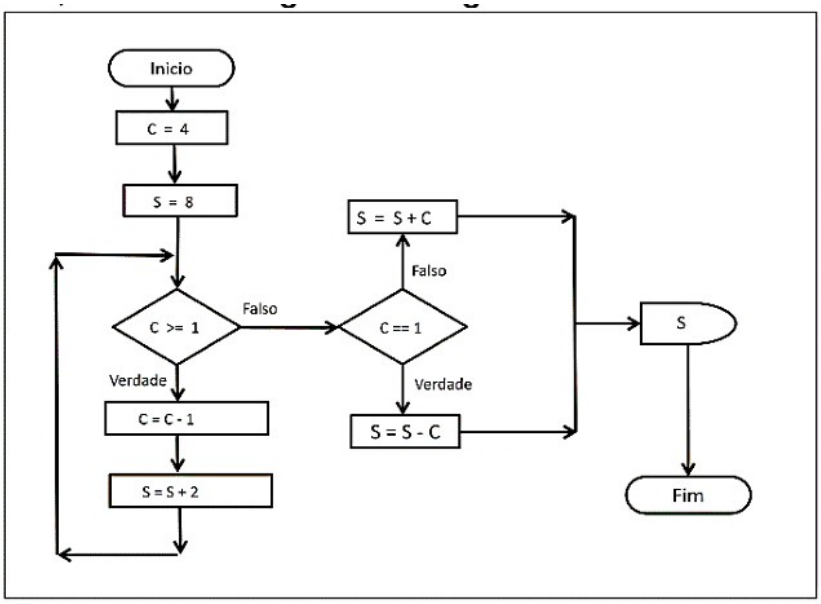

Analise o seguinte fluxograma:

Após a execução do algoritmo será exibido ao usuário o valor (**Justifique a sua resposta**):

a)14 **b)**15 **c)**16 **d)**17 **e)**18

18)

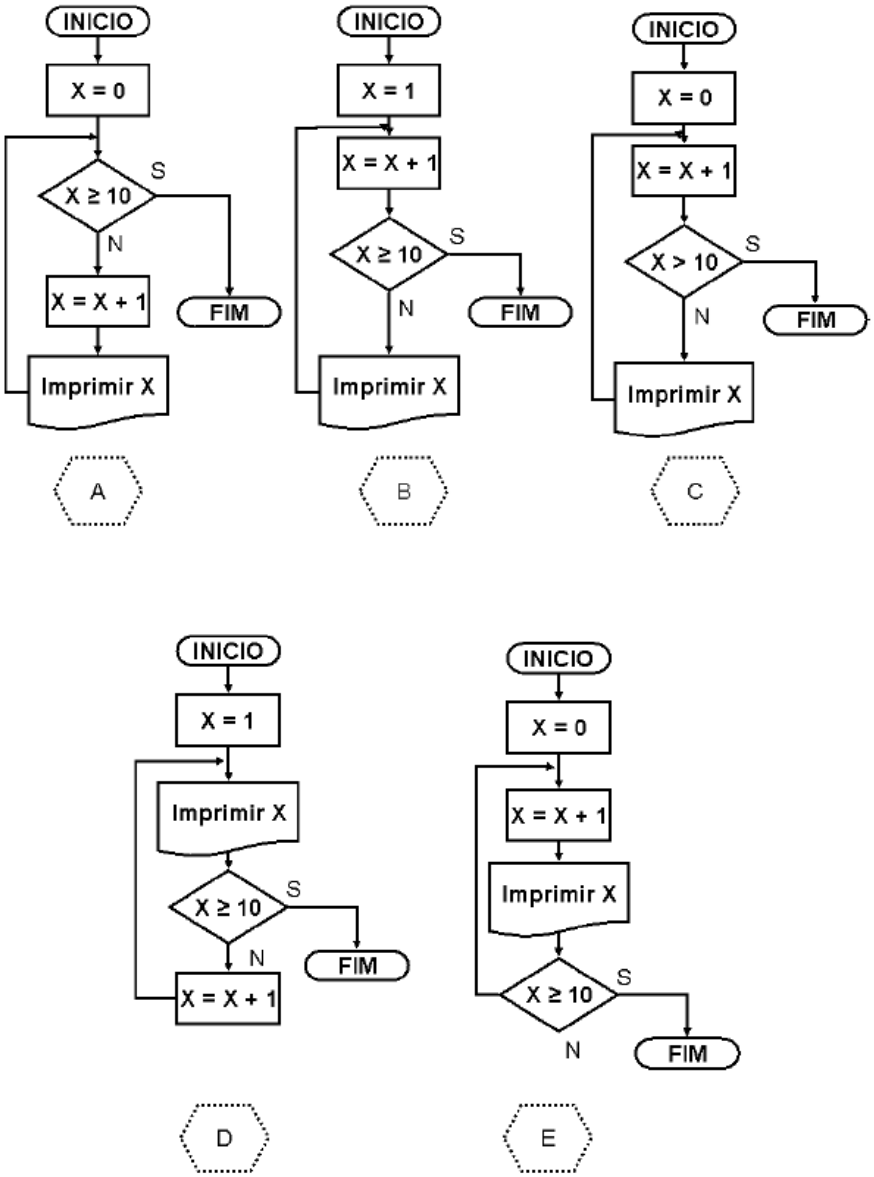

Considere os cinco fluxogramas abaixo, identificados pelas letras A, B, C, D e E, que geram valores da variável X e imprimem esses valores dentro de uma faixa controlada.

O objetivo dos fluxogramas é imprimir valores de X, no intervalo [1 a 10]. Porém um dos fluxogramas imprime valor(es) fora desta faixa. Qual é este fluxograma? **Justifique a sua resposta.**

a) Fluxograma A.

b) Fluxograma B.

c) Fluxograma C.

d) Fluxograma D.

e) Fluxograma E.

19)

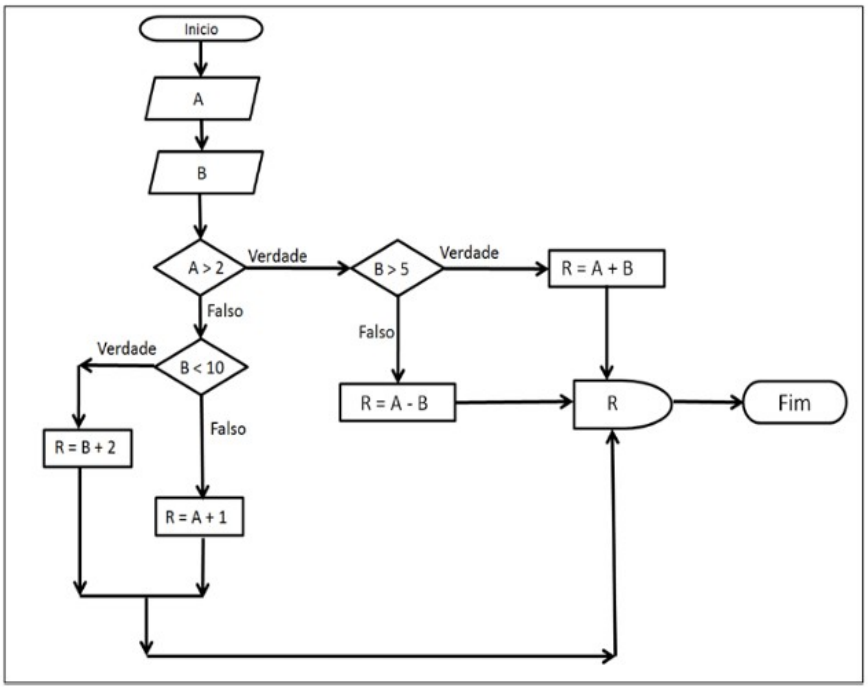

Analise o seguinte fluxograma:

Supondo-se que o usuário entrou com os dados 10 e 6 (primeiro 10 e depois 6), após execução do algoritmo será exibido ao usuário o valor (**Justifique a sua resposta**):

a)4 **b)**8 **c)**11 **d)**16 **e)**26

20)

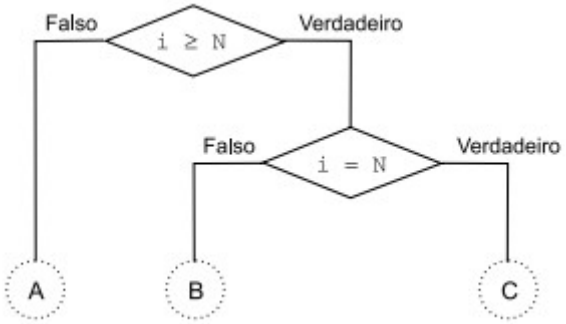

Analise o seguinte fluxograma:

Assinale a alternativa que apresenta, para as variáveis i e N, valores que ativam o caminho **B: (Justifique a sua resposta)**.

a) i=-1 e N=-1 **b)** i=-1 e N=1 **c)** i=0 e N=0 **d)** i=1 e N=-1 **e)** i=1 e N=1