AIBD Sprawozdanie 11

Wykonał: Dominik Korona

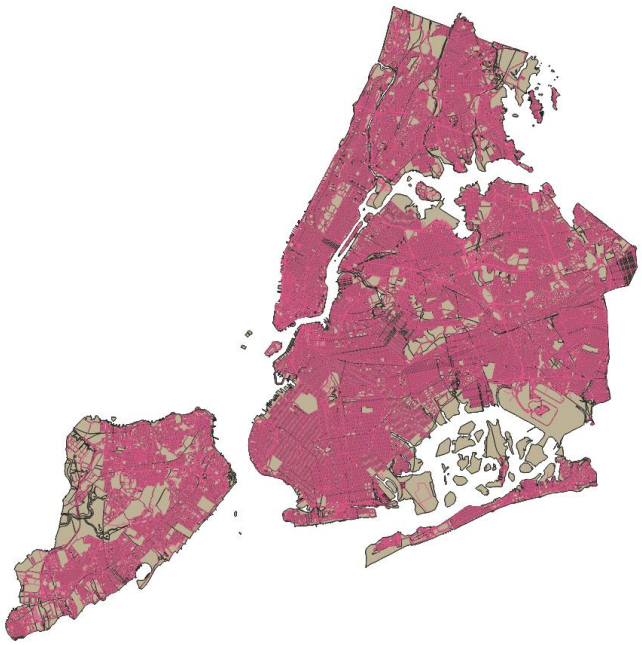

Wygląd warstwy:

```
1. Ile rekordów znajduje się w tabeli nyc_streets?
19091
2. Ile ulic w Nowym Jorku ma nazwy zaczynające się na „B”, „Q” i „M”?
2102
3. Jaka jest populacja miasta Nowy Jork?
38794
4. Jaka jest populacja Bronxu, Manhattanu i Queens?
24075
5. Ile dzielnic ("neighborhoods") znajduje się w każdej gminie (borough)?
Queens:30; Brooklyn:23; Staten Island:24; The Bronx:24; Manhattan:28
```

1.

```
SELECT count(*) FROM "public"."nyc_streets"
WHERE name LIKE 'B%' OR name like 'Q%' OR name like 'M%'
```

Wyczyść | Pobrane wiersze: 1/1 4 ms | Uruchom | Koniec

	count
1	2102

2.

nyc_census_blocks — Wykonaj SQL

```
SELECT count(popn_total) FROM "public"."nyc_census_blocks"
```

Wyczyść | Pobrane wiersze: 1/1 4 ms | Uruchom | Koniec

	count
1	38794

Wczytaj jako nową warstwę

Zamknij

3.

nyc_census_blocks — Wykonaj SQL

```
count(popn_total) FROM "public"."nyc_census_blocks"
boroname='Queens' OR boroname='The Bronx' OR boroname='Manhattan'
```

Wyczyść | Pobrane wiersze: 1/1 13 ms | Uruchom | Koniec

	count
1	24075

Wczytaj jako nową warstwę

Zamknij

4.

nyc_neighborhoods — Wykonaj SQL

```
SELECT count(gid),boroname FROM "public"."nyc_neighborhoods"
GROUP BY boroname
```

Wyczyść | Pobrane wiersze: 5/5 0 ms | Uruchom | Koniec

	count	boroname
1	30	Queens
2	23	Brooklyn
3	24	Staten Island
4	24	The Bronx
5	28	Manhattan

Wczytaj jako nową warstwę

Zamknij

5.

	count	boroname
1	30	Queens
2	23	Brooklyn
3	24	Staten Island
4	24	The Bronx
5	28	Manhattan