Centro Universitario Hidalguense

Visual QA Layout

La sabiduria es nuestra fuerza

Nombre del alumno: _____

Grupo: _____

1 Pregunta 1 de verificacion visual de layout

A) A
B) B
C) C
D) D
E) E

2 Pregunta 2 de verificacion visual de layout

A) A
B) B
C) C
D) D
E) E

3 Pregunta 3 de verificacion visual de layout

A) A
B) B
C) C
D) D
E) E

4 Pregunta 4 de verificacion visual de layout

A) A
B) B
C) C
D) D
E) E

5 Pregunta 5 de verificacion visual de layout

A) A
B) B
C) C
D) D
E) E

6 Pregunta 6 de verificacion visual de layout

A) A
B) B
C) C
D) D
E) E

7 Pregunta 7 de verificacion visual de layout

A) A
B) B
C) C
D) D
E) E

8

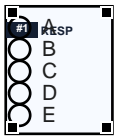

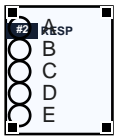

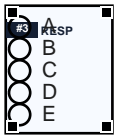

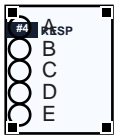

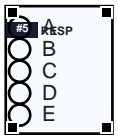

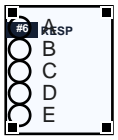

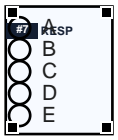

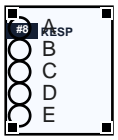

Pregunta 8 de verificacion visual de layout

A) A
B) B
C) C
D) D
E) E

9 Pregunta 9 de verificacion visual de layout

A) A
B) B
C) C
D) D
E) E

10 Pregunta 10 de verificacion visual de layout

A) A
B) B
C) C
D) D
E) E

11 Pregunta 11 de verificacion visual de layout

A) A
B) B
C) C
D) D
E) E

12 Pregunta 12 de verificacion visual de layout

A) A
B) B
C) C
D) D
E) E

13 Pregunta 13 de verificacion visual de layout

A) A
B) B
C) C
D) D
E) E

14 Pregunta 14 de verificacion visual de layout

A) A
B) B
C) C
D) D
E) E

15 Pregunta 15 de verificacion visual de layout

A) A
B) B
C) C
D) D
E) E

16 Pregunta 16 de verificacion visual de layout

A) A
B) B
C) C
D) D
E) E

17 Pregunta 17 de verificacion visual de layout

A) A
B) B
C) C
D) D
E) E

18 Pregunta 18 de verificacion visual de layout

A) A
B) B
C) C
D) D
E) E

19 Pregunta 19 de verificacion visual de layout

A) A
B) B
C) C
D) D
E) E

20 Pregunta 20 de verificacion visual de layout

A) A
B) B
C) C
D) D
E) E

21 Pregunta 21 de verificacion visual de layout

A) A
B) B
C) C
D) D
E) E

22 Pregunta 22 de verificacion visual de layout

A) A
B) B
C) C
D) D
E) E

23 Pregunta 23 de verificacion visual de layout

A) A
B) B
C) C
D) D
E) E

24 Pregunta 24 de verificacion visual de layout

A) A
B) B
C) C
D) D
E) E