12+17

25+32

34+25

Additionner des nombres

20+15

53+24

23+43

16+13

19+10

Additionner des nombres

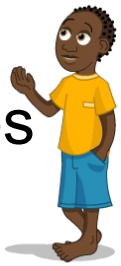

Calcule les dizaines avec les dizaines et les unités avec les unités.

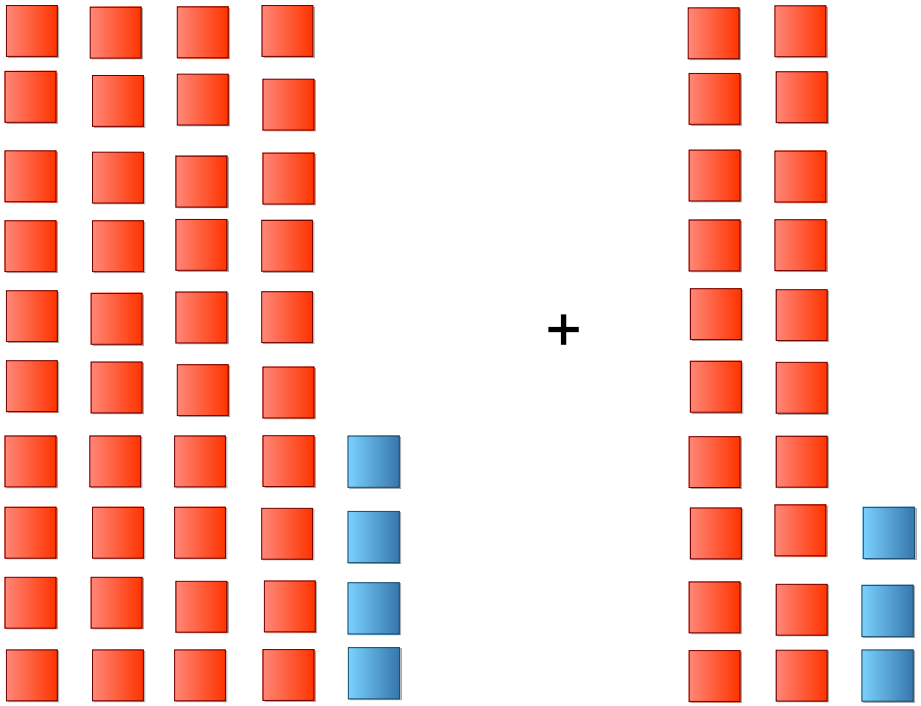

44+23= ..6..d ..7..u

Additionner des nombres

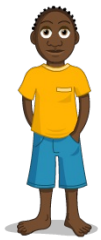

Calcule les dizaines avec les dizaines et les unités avec les unités.

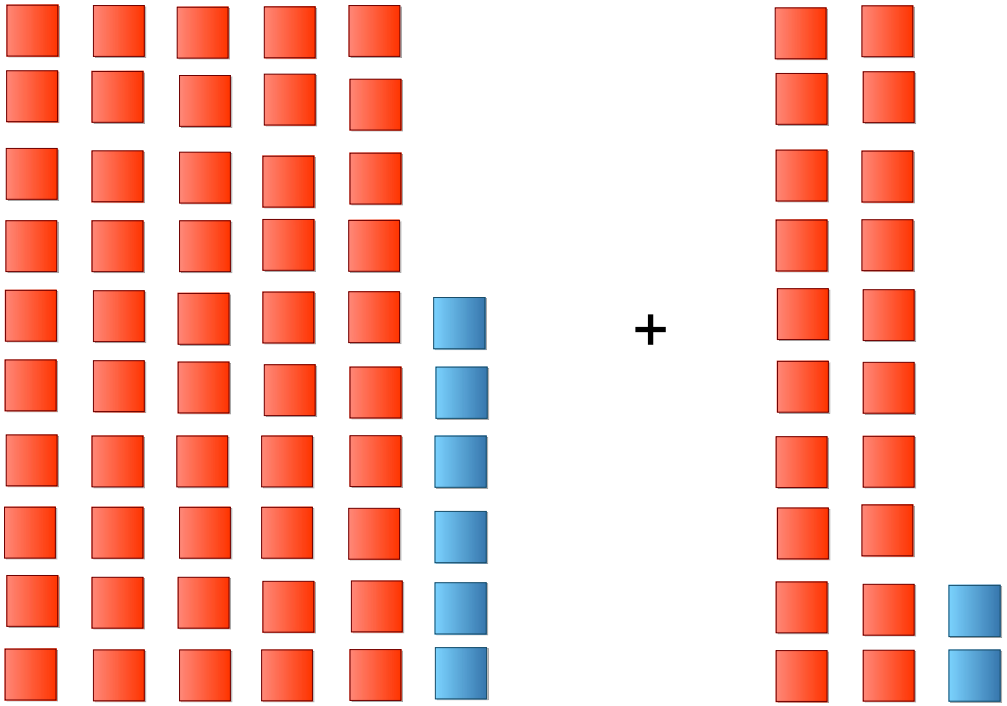

56+22= ....d .....u

Additionner des nombres

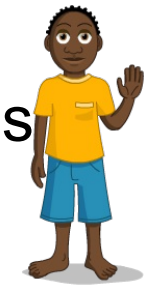

Calcule les dizaines avec les dizaines et les unités avec les unités.

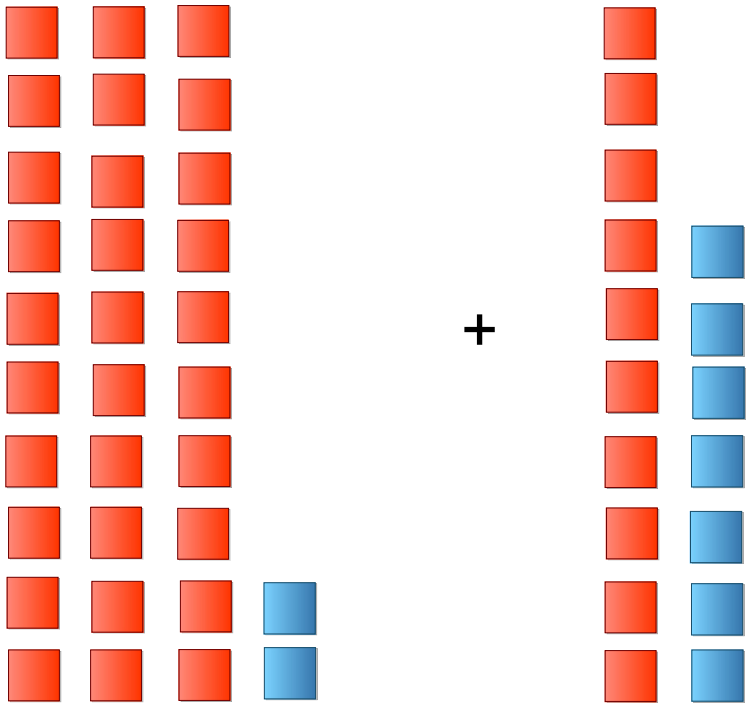

32+17= ....d .....u

Additionner des nombres

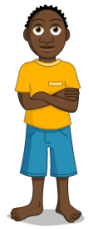

Calcule les dizaines avec les dizaines et les unités avec les unités.

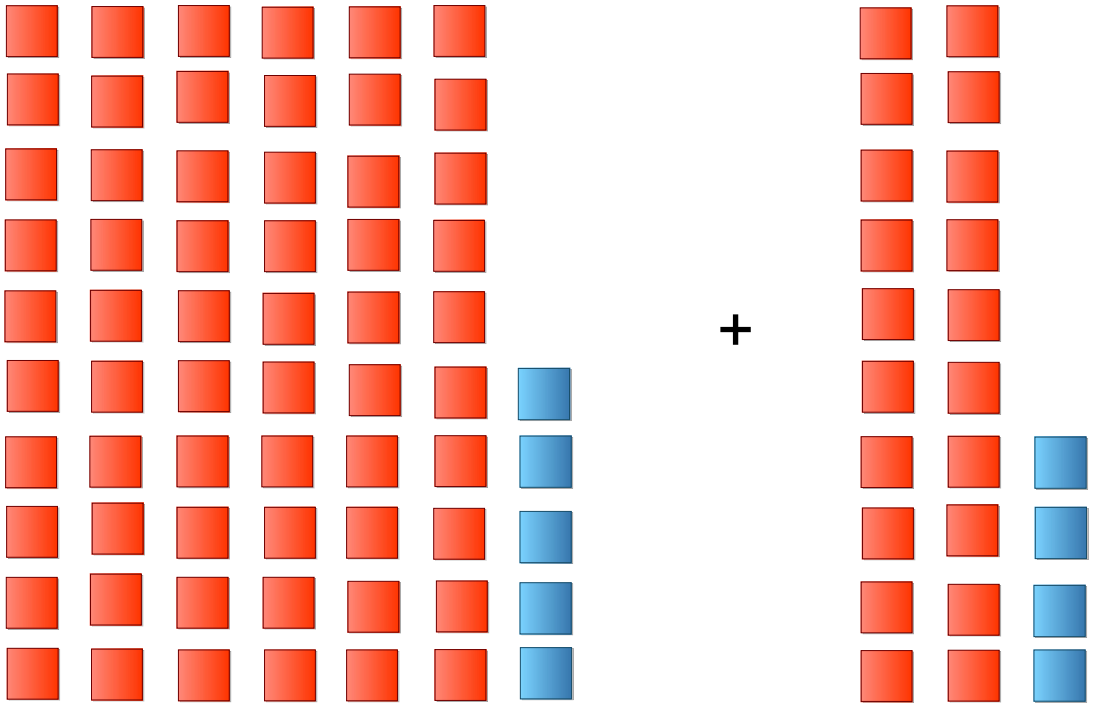

65+24= ....d .....u

Additionner des nombres

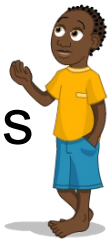

Calcule les dizaines avec les dizaines et les unités avec les unités.

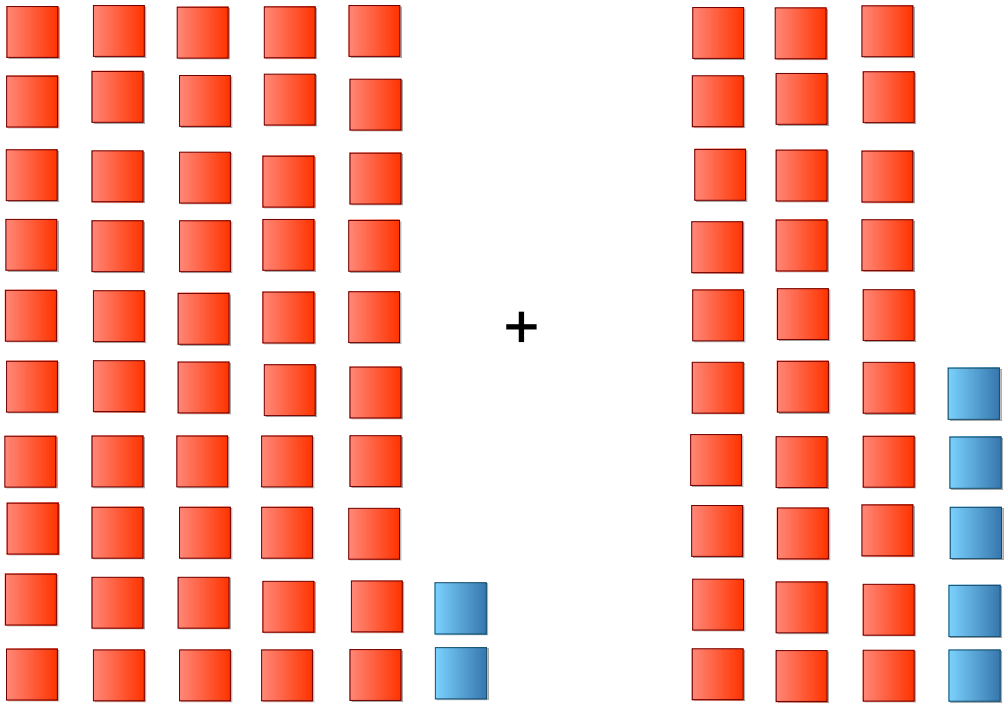

52+35= ....d .....u

Additionner des nombres

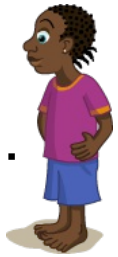

Entoure la dizaine et calcule, comme dans l'exemple.

- 21+35 = 56
- 12+45 = ...
- 16+23 =
- 12+52 = ...
- 31+25 = ...
- 41+26 = ...
- 10+56 = ...
- 42+31 = ...
- 38+31 = ...
- 52+36 = ...

Additionner des nombres

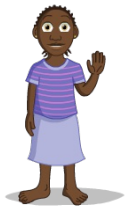

Entoure la dizaine et calcule.

- 62+17 = ...
- 81+18 = ...
- 47+32 = ...
- 67+20 = ...
- 12+14 = ...
- 33+42= .....
- 21+62 = ...
- 51+16 = ...
- 83+05 =
- 33+66 = ...

Additionner des nombres

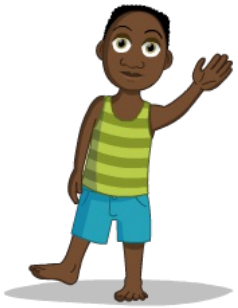

Complète la phrase.

Abdou a acheté 24 brocolis et 15 carottes.

..... + ... = ...

Il a acheté ..... légumes.

Additionner des nombres

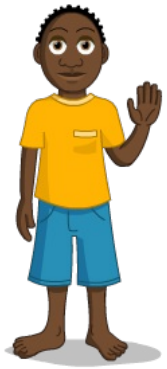

Complète la phrase.

Ali a 45 abricots et 22 bananes dans son panier.

..... + ... = ...

Il a .....fruits dans son

Additionner des nombres

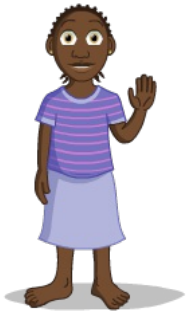

Complète la phrase.

Fatou a 66 billes rouges et 32 billes bleues.

..... + ... = ...

Fatou a ..... billes.

Additionner des nombres

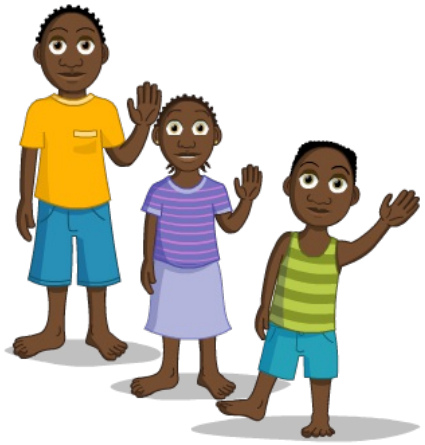

Observe ce tableau et complète les phrases.

Al	1
Fatou	21
Abdou	3

Si Ali et Abdou mettent toutes leurs billes ensemble: ils auront ..... + ... donc ..... billes en tout.

Si Ali et Fatou mettent toutes leurs billes ensemble: ils auront ..... + ... donc ..... billes en tout.

Si Abdou et Fatou mettent toutes leurs billes ensemble: ils auront ..... + ... donc ..... billes en tout.

Additionner des nombres

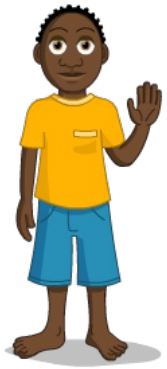

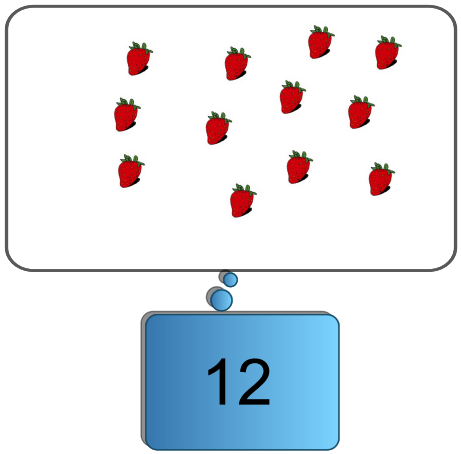

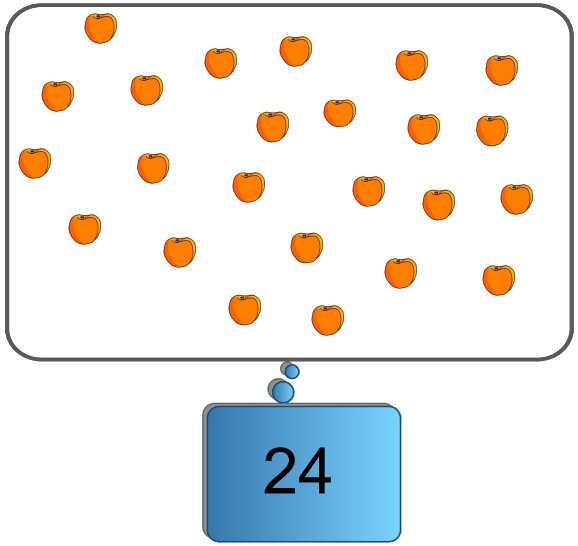

Combien Ali va-t-il avoir d'objets dans son panier?

Calcule en colonnes.

	1	2
+	2	4
=	.	.

Calcule en ligne.

12 + 24 = . .

Additionner des nombres

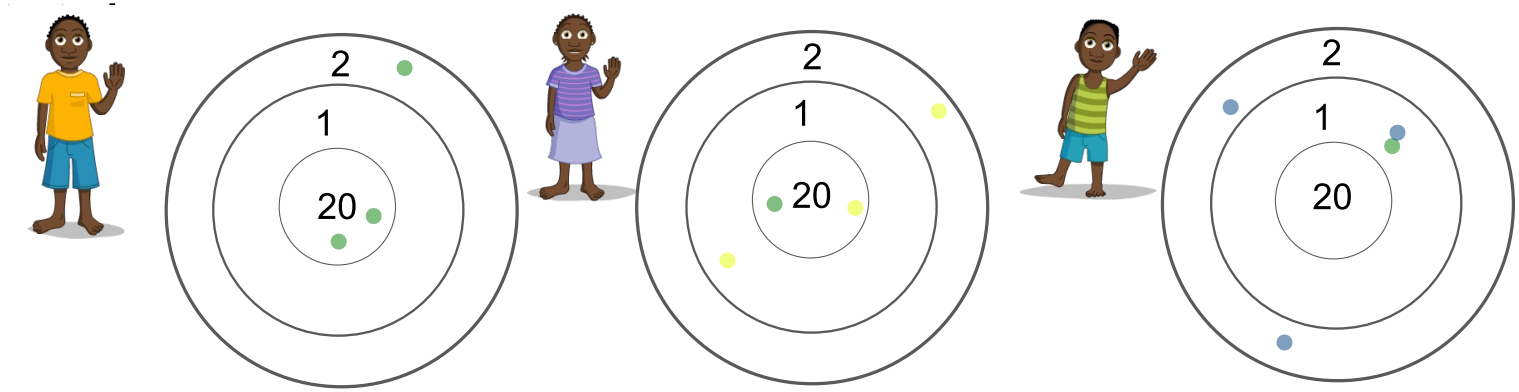

Complète et calcule le score

4 2 + . . + . .

	4	2
+	.	.
+	.	.
=	.	.

Je retiens!

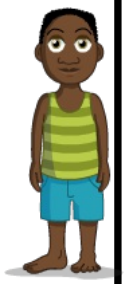

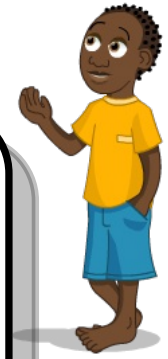

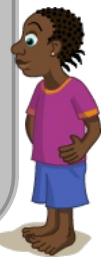

- Pour additionner des nombres, on calcule toujours les unités avec les unités et les dizaines avec les dizaines.

  23 + 13 = . .

- Pour faire un calcul plus difficile, on pose l'addition: on aligne les ..... avec les unités et les dizaines avec les ..... .

  4 7
  + 3 2
  ———
  . .