GRADE 6 OROMIA Science MINISTRY QUESTIONS.

1, Kanneen armaan gadii keessaa gochi hir'achaa adeemu albuudota baha Afrikaaf sababa ta'e kami?

A, Irra deddeebiin fayyadamuu
B, Wantoota biroon bakka buusuu
C, Gar-malee itti fayyadamuu
D, Qusannaan itti fayyadamuu

2, Qabeenya albuuda baha afrikaa keessatti argaman armaan gadii keessaa **Sibiila** kan ta'e kami?

A, Cilee dhagaa
B, Girafaayitii
C, Jipsamii
D, Warqii

3, Kanneen armaan gadii keessaa biyyi baha Afrikaa keessatti argamtu kami?

A, Morokoo
B, Aljeeriyaa
C, Taanzaaniyaa
D, Liibiyaa

4, Kanneen armaan gadii keessaa gogiinsa baha afrikaatti uumamuuf sababa kan ta'u kami?

A, Rooba gahaa argachuu
B, Hanqina roobaa qabaachuu
C, Bishaan boollaa gahaa qabaachuu
D, Haala qilleensa dhaabbataa qabaachuu

5, Biyyi baha Afrikaa naannoo gogiinsi hamaa itti raawwatu isa kami?

A, Jibuutii
B, Burundii
C, Ruwaandaa
D, Somaaliyaa

6, Biyyi ollaa naannoo baha Afrikaa taate kami?

© 2016-2024 OEB. LT Quiz not affiliated.

A, Naayijeeriyaa
B, Morookoo
C, Chaad
D, Angoolaa

7, Naannoo baha Afrikaatti kallattii fiixee bahaatiin biyyi argamtu kami?

A, Somaaliyaa
B, Ugaandaa
C, Suudaan kibbaa
D, Buruundii

8, Kanneen armaan gadii keessaa lubbu-qabeeyyii xixiqqoo dhukkuba fiduu danda'an qaama keenya irraa ittisuuf gargaaran kami?

A, Seelota dhiiga diimaa
B, Seelota dhiiga adii
C, Pilaazimaa dhiigaa
D, Pilaatileetota

9, Kanneen armaan gadii keessaa kutaalee qaama adda addaa irraa dhiiga gara onneetti kan geejjiban isaan kami?

A, Kaappilaroota
B, Huutuu
C, Ujummoolee dhiiga raabsituu
D, Ujummoolee dhiiga deebistuu

10, Wantoonni reeshoon isaanii murtaa'aa **hintaane** adda addaa lama yookiin lamaa ol ta'an yoo walitti dabalaman wanti uumamu maal jedhama?

A, Makaa
B, Jajjaboo
C, Koompaawundii
D, Wantoota qulqulluu

11, Kanneen armaan gadii keessa madda anniisaa kan **hintaane** kami?

© 2016-2024 OEB. LT Quiz not affiliated.

A, Aduu
B, Bubbee
C, Bishaan
D, Puulii

12, Ruqoolee qilleensa baramaa keessaa tokko kan ta’e kami?

A, Teessuma lafaa
B, Bosona
C, Rooba
D, Olka’iinsa lafaa

13, Akka baha Afrikaatti kanneen armaan gadii keessaa danqaa itti fayyadama bishaanii kan ta’e kami?

A, Ijaarsa hidhawwanii
B, Lafa qonnaa babal’isuu
C, Qurxummii horsiisuu
D, Haala teessuma lafaa

14, Tarkaanfilee bosonni akka hinciramne fudhatamuu qaban keessaa tokko kan ta’e kami?

A, Hubannoo hawaasaa cimsuu
B, Beeladotaan dheechisuu
C, Magaalota babal’isuu
D, Lafa qonnaa babal’isuu

15, Hambaalee beekamoo naannoo baha Afrikaa keessa kan uumamaa kan ta’e kami?

A, Masaraa Abbaa Jifaar
B, Dallaa Jagol
C, Dhagaa Koonsoo
D, Lafa dhooqaa Danakil

© 2016-2024 OEB. LT Quiz not affiliated.

16, Sochiin dinagdee meeshaalee dheedhii fayyadamuun omishni haaraafi dhumatan itti omishamu kami?

A, Qonna
B, Warshaa
C, Daldala
D, Turiizimii

17, Kanneen armaan gadii keessaa rakkoolee diinagdee dhukkubni HIV/AIDS qaqqabsiisuu danda'u kami?

A, Akka biyyaatti qusannaafi investimantii jiru ni xiqqeessa
B, Manguddoonni gargaarsa malee hafu
C, Ijoolleen guddistoota malee hafu
D, Maatiin bittinnaa'uu

18, Kanneen armaan gadii keessaa yeroo saalfattoo jijjiiramni dubara irratti uummamu kami?

A, Sagaleen furdachuu
B, Luqqeettuun bal'achuuu
C, Gateettiin bal'achuu
D, Rifeensi fuula irraatti biqiluu

19, Kutaalee sirna hargansuu armaan gadii keessaa miliyoonotaan kan lakkaa'amaniifi kaappilarootaan kan marfamanii argaman kami?

A, Ujummoo qilleensaa
B, Afuuffee qilleensaa
C, Saanduqa sagalee
D, Biroonkasii

© 2016-2024 OEB. LT Quiz not affiliated.

20, Kanneen armaan gadii keessaa faayidaa maashinii salphaa kan ta'e kami?

A, Saffisa hir'isuu
B, Anniisaa baay'isuu
C, Humna hir'isuu
D, Humna dabaluu

21, Gosoota qabeenya armaan gadii keessaa kan uumamaa kan **hintaane** kami?

A, Qabeenya hidha lageenii
B, Qabeenya bosonaa
C, Qabeenya albuudaa
D, Qabeenya biyyee

22, Qabeenyawwan uumamaa armaan gadii keessaa hamma argama isaatii ol yoo fayyadaman dhumatuu kan danda'u kami?

A, Petirooliyeemii
B, Bishaan
C, Qilleensa
D, Bosona

23, Kanneen armaan gadii keessaa faayidaa kallattii hambaaleen aadaa guddina dinagdee keessatti qaban kan ta'e kami?

A, Qonna babal'isuu
B, Baay'ina uummataa dabaluu
C, Kaka'umsa hojii uumuu
D, Warshaalee babal'isuu

24, Faayidaa turizimiin guddina dinagdee baha Afrikaa keessatti qabu kan ibsu kami?

A, Warshaalee babal'isuu
B, Galteewwan warshaa guutuu
C, Madda galii ta'uu
D, Hir'ina lakkoofsa uummataa sirreessuu

© 2016-2024 OEB. LT Quiz not affiliated.

25, Kanneen armaan gadii keessaa barmaatilee miidhaa geessisu keessatti kan **hin hammatamne** kami?

A, Dhaqna qabaa dhiiraa
B, Dhaqna qabaa dubaraa
C, Ilkaan aannanii buqqisuu
D, Huba qoonqoo muruu

26, Kutaalee onnee namaa armaan gadii keessaa ujummoo dhiiga deebistuu puulimonarii jedhamuun irraa dhiiga kan fudhatu isa kami?

A, Orikilii mirgaa
B, Orikilii bitaa
C, Ventirikilii mirgaa
D, Ventirikilii bitaa

27, Kanneen armaan gadii keessaa makaa gos-tokkee kan ta'e kami?

A, Makaa biyyeefi bishaanii
B, Bulbula sukkaaraa
C, Makaa qamadii fi xaafii
D, Makaa zayitii fi bishaanii

28, Baha Afrikaa keessatti biqiltoonni iddoo qilleensa baramaa jiidhaa fi gogaan waljijjiiran keessatti argaman kami?

A, Biqiloota lafa Mukkeenii fi miciree
B, Biqiltoota lafa caffa'aa
C, Biqiloota lafa margaa
D, Biqiloota qarqara lageenii

29, Biyyoota baha afrikaa keessaa baay'ina uummataa xiqqaa ta'e kan qabu kami?

A, Itoophiyaa
B, Keeniyaa
C, Jibuutii
D, Ruwaandaa

© 2016-2024 OEB. LT Quiz not affiliated.

30, Iddoon hawwata turistiii naannoo baha Afrikaa kan eegumsa yeroo dheeraa qabu kami?

A, Paarkii Masaay Maaraa
B, Sulula Laga Oomoo
C, Paarkii Zaanzibaar
D, Paarkii Volkaanoo

31, Biqiltoota arman gadii keessaa biqiltoota balaa geessisan jalatti kan **hinramadamne** kami?

A, Hashiishii
B, Baala tamboo
C, Jimaa
D, Buna

32, Makaa adda baasuun maaliif barbaachise?

A, Wanta qulqulluu argachuuf
B, Wanta haaraa uumuuf
C, Wantoota dhibee fidan dhabamsiisuuf
D, Maalummaa ruqoolee makaa jijjiiruuf

33, Kanneen armaan gadii keessaa faayidaa anniisaa kan **hintaane** isa kami?

A, Nyaata bilcheessuuf
B, Wantoota sochoosuuf
C, Anniisaa biraa uumuuf
D, Dalagaa dalaguuf

34, Makoota armaan gadii keessaa isa kamtu dhimbibbaa cirrachaatiin dhilamuu danda'a?

A, Bulbula ashaboo
B, Bishaan boora'e
C, Zayitaafi bishaan
D, Aannan

© 2016-2024 OEB. LT Quiz not affiliated.

35, Godinoota qilleensa baramaa baha afrikaa keessaa rooba waggaa guddaa kan argatu kami?

A, Jiidhaa tirooppikii
B, Moonsuunii tirooppikii
C, Gammoojjii gar-tokkee
D, Bosona roobaa

36, Makoota armaan gadii keessaa kan ruqooleen isaa ijaan ykn maayikirooskooppii salphaan adda bahee beekamuu danda'u kami?

A, Qilleensa
B, Biyyee
C, Alkoolii fi bishaan
D, Bulbula ashaboo

37, Mala calaluu caalaa malli saffisaan jajjaboo hin bulbulamne dhangala'oo irraa adda baasuuf gargaaru kami?

A, Hurkisiisuu
B, Funaanuu
C, Distileeshinii
D, Dhimbiibuu

© 2016-2024 OEB. LT Quiz not affiliated.

HUBACHIISA

GAAFFILEEN 38-40TTI KANATTI AANANII JIRAN BARATTOOTA QAROO QABEEYYII TA'AN QOFAAN HOJJETAMU. (BARATTOOTA QAROO DHABEEYYII HIN ILAALLATU.)

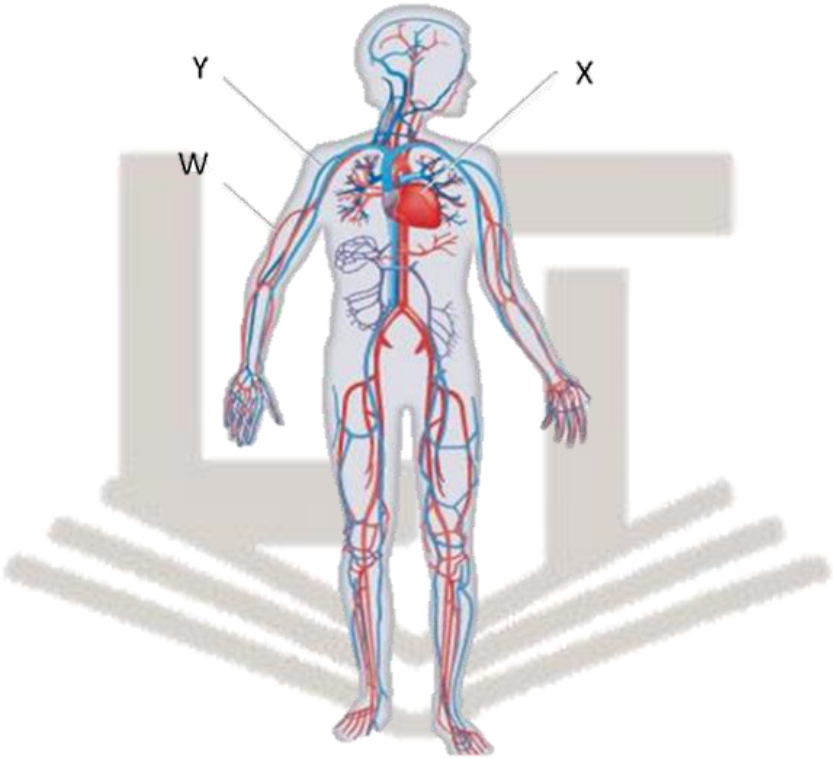

38, Fakkiin armaan gadii sirna marsaa dhiiga namaa agarsiisa.

Fakkii sirna marsaa dhiiga namaa armaan olii irratti qubeen "X" maal bakka bu'a?

A, Ujummoo dhiiga deebistuu
B, Ujummoo dhiiga raabsituu
C, Onnee
D, Seelota dhiigaa

© 2016-2024 OEB. LT Quiz not affiliated.

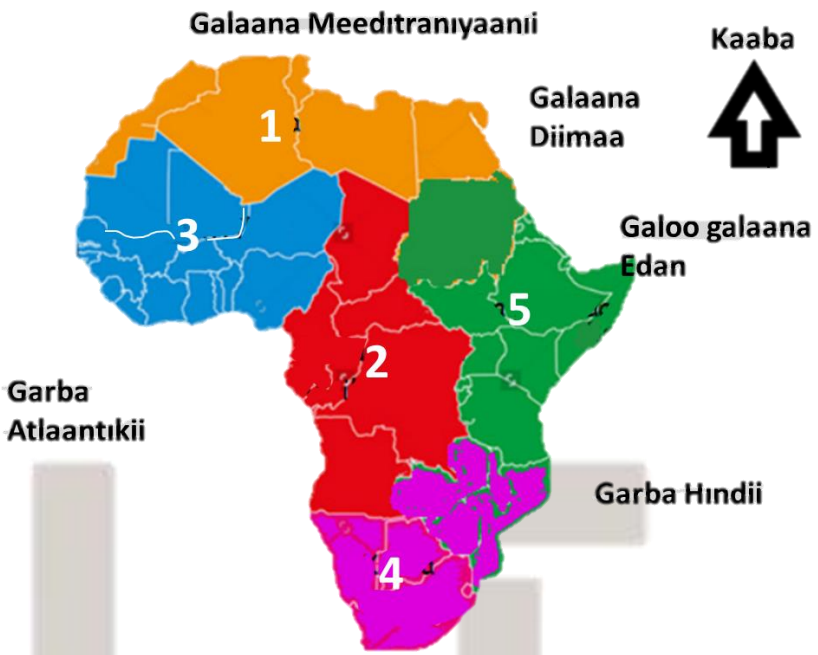

Kaartaa Ardii Afrikaa armaan gadii irratti hundaa'uun gaaffii 39-40 deebisi.

Fakkii Naannonlee Afrikaa

39, Naannoon baha Afrikaa kallattii dhihaatiin daangessu daangessu kan lakkoofsa **2** irratti agarsiifame maal jedhama?

A, Kaaba Afrikaa
B, Kibba Afrikaa
C, Dhiha Afrikaa
D, Giddugaleessa Afrikaa

40, Kaartaa armaan olii irratti naannoo baha Afrikaa kallattii kibba bahaatiin kan daangessu garba kami?

A, Garba Atilantikii
B, Garba Hindii
C, Garba Atilantikii Kaabaa
D, Garba Atilantikii Kibbaa

© 2016-2024 OEB. LT Quiz not affiliated.

HUBACHIISA

GAAFFILEEN 38-40 KANAA GADII BARATTOOTA QAROO DHABEEYYII TA'AN QOFAAN HOJJETAMU.

38, Sirna marsaa dhiigaa namaa keessatti qaamni maashawaa ta'eefi dhiiga dhiibuun akka marsamu taasisu kami?

A, Ujummoo dhiiga deebistuu
B, Ujummoo dhiiga raabsituu
C, Onnee
D, Seelota dhiigaa

39, Naannoon baha Afrikaa biyyoota meeqa qaba?

A, 13
B, 6
C, 11
D, 9

40, Kallattii Kibba bahaatiin qaamni bishaanii guddaan naannoo baha Afrikaa daangessu kami?

A, Meediteraniyaanii
B, Hindi
C, Atilaantikii
D, Paasifik

© 2016-2024 OEB. LT Quiz not affiliated.

Answers

1. C
2. D
3. C
4. B
5. D
6. C
7. A
8. B
9. D
10. A
11. D
12. C
13. D
14. A
15. D
16. B
17. A
18. B
19. B
20. D
21. A
22. A
23. C
24. A

© 2016-2024 OEB. LT Quiz not affiliated.

25. A
26. B
27. B
28. A
29. C
30. A
31. D
32. A
33. C
34. B
35. D
36. B
37. D
38. C
39. D
40. B

-

38. C
39. C
40. B

© 2016-2024 OEB. LT Quiz not affiliated.