cv

Área personal - Mis cursos - RR189-1700-2-2025-881984 - UNIDAD 3. FASES DE LA PARTIDA, REGLAMENTOS DE COMPETENCIA - Tarea 10. Quiz notacion algebraica

cv

Estado	Finalizado
Finalizado en	Monday, 4 de August de 2025, 21:48
Tiempo empleado	34 minutos 33 segundos
Puntos	1,50/5,00
Calificación	**3,00** de 10,00 (**30**%)

Pregunta 1

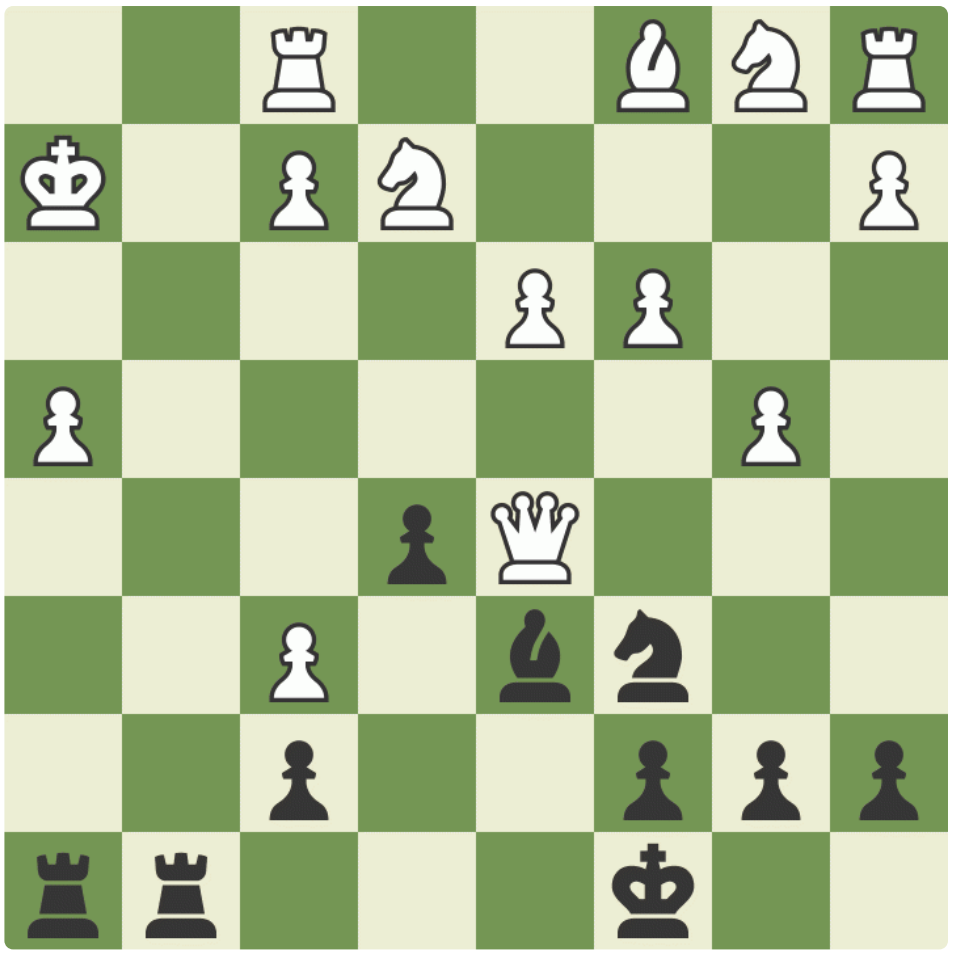

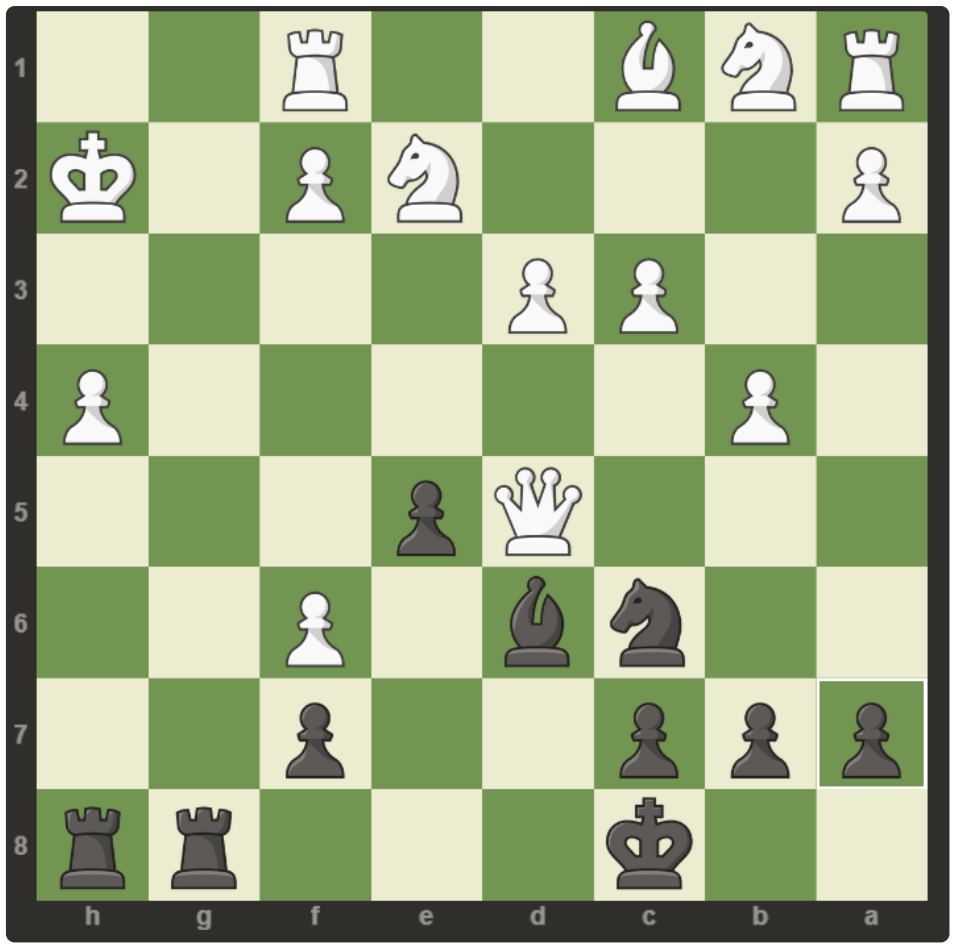

Incorrecta Se puntúa 0,00 sobre 0,50

Como se escribe este movimiento hecho por las negras?

- a. Txh4#
- b. Txph4#
- c. Txh4 ×
- d. Th3

Respuesta incorrecta.

Txh4#

La respuesta correcta es:
Txh4#

Pregunta 2

Incorrecta Se puntúa 0,00 sobre 0,50

Como se escribe este movimiento realizado por blancas?

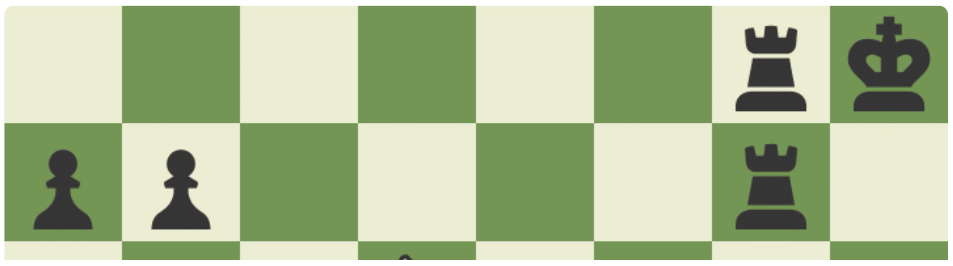

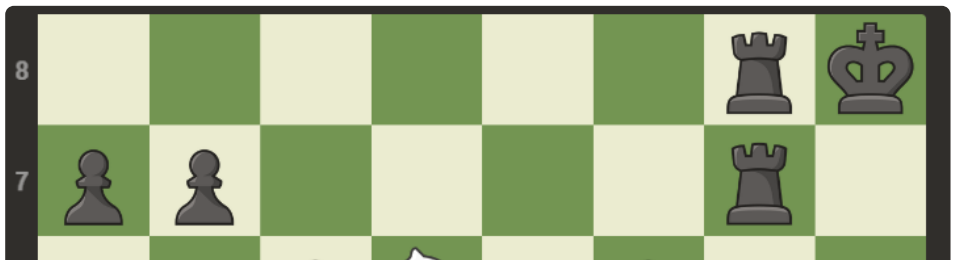

cv

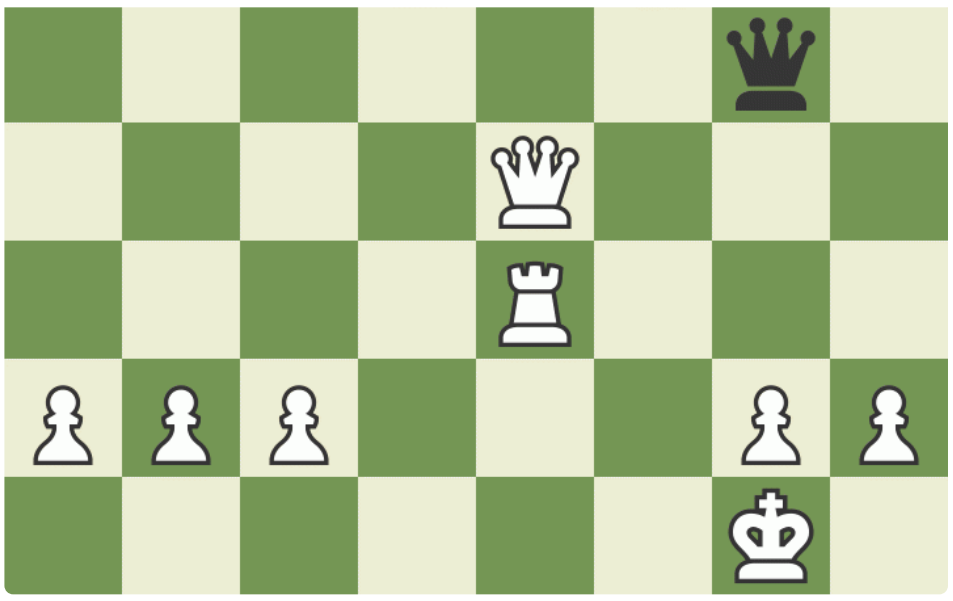

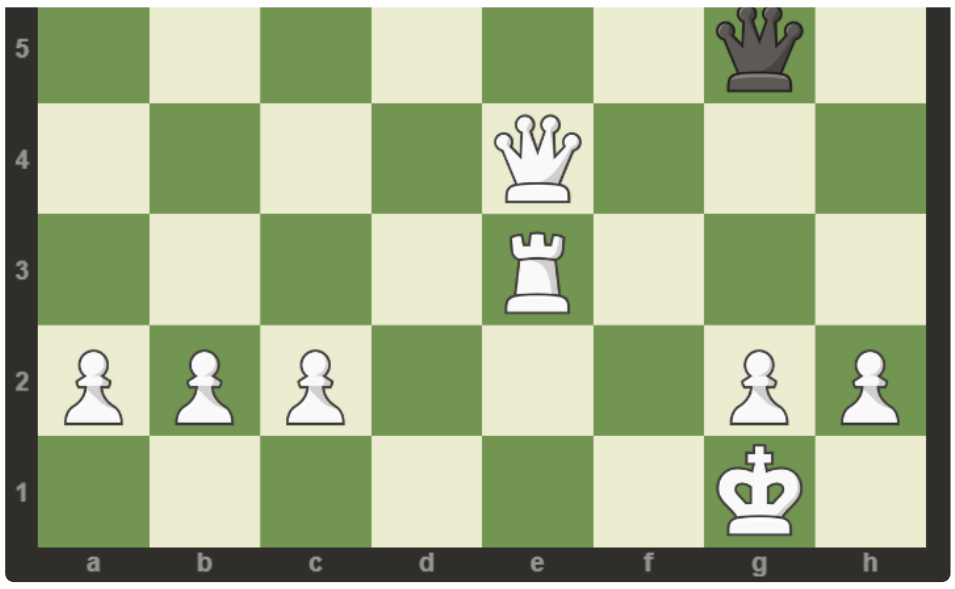

- a. Th3+
- b. Tg4
- c. Th3 ✖
- d. Th5

Respuesta incorrecta.

La respuesta correcta es:
Th3+

Pregunta 3

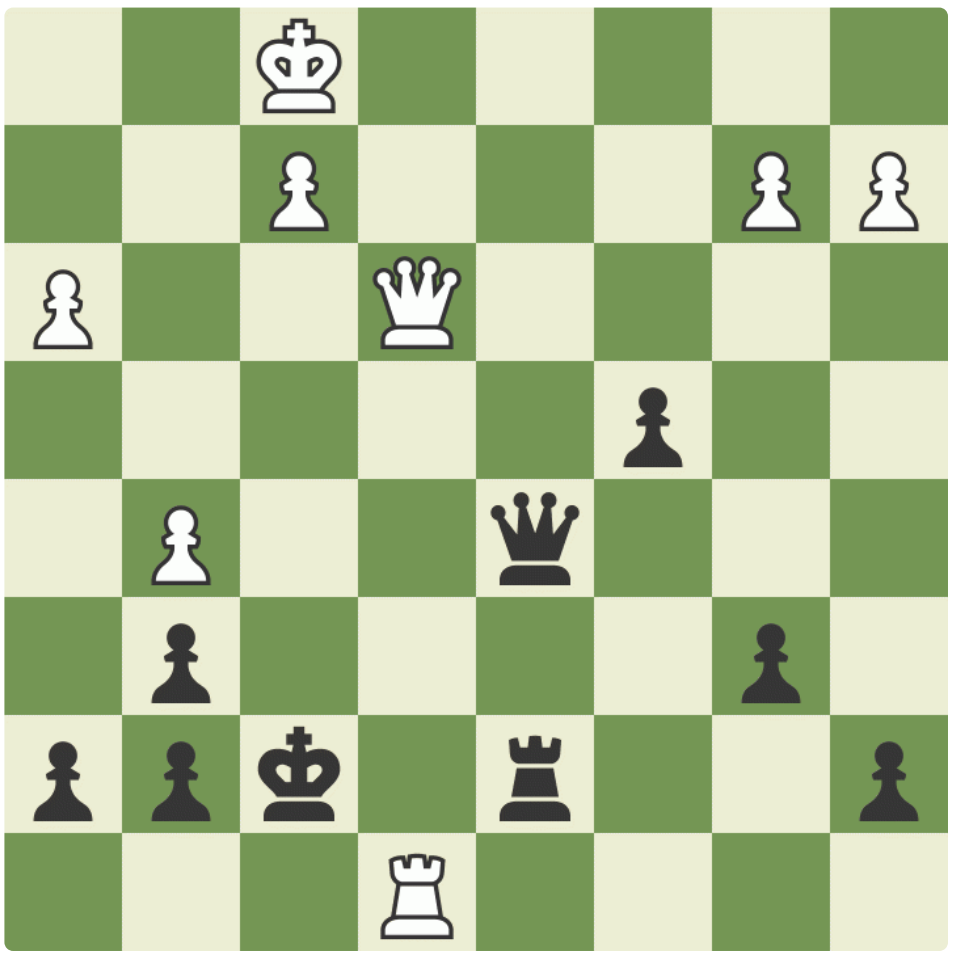

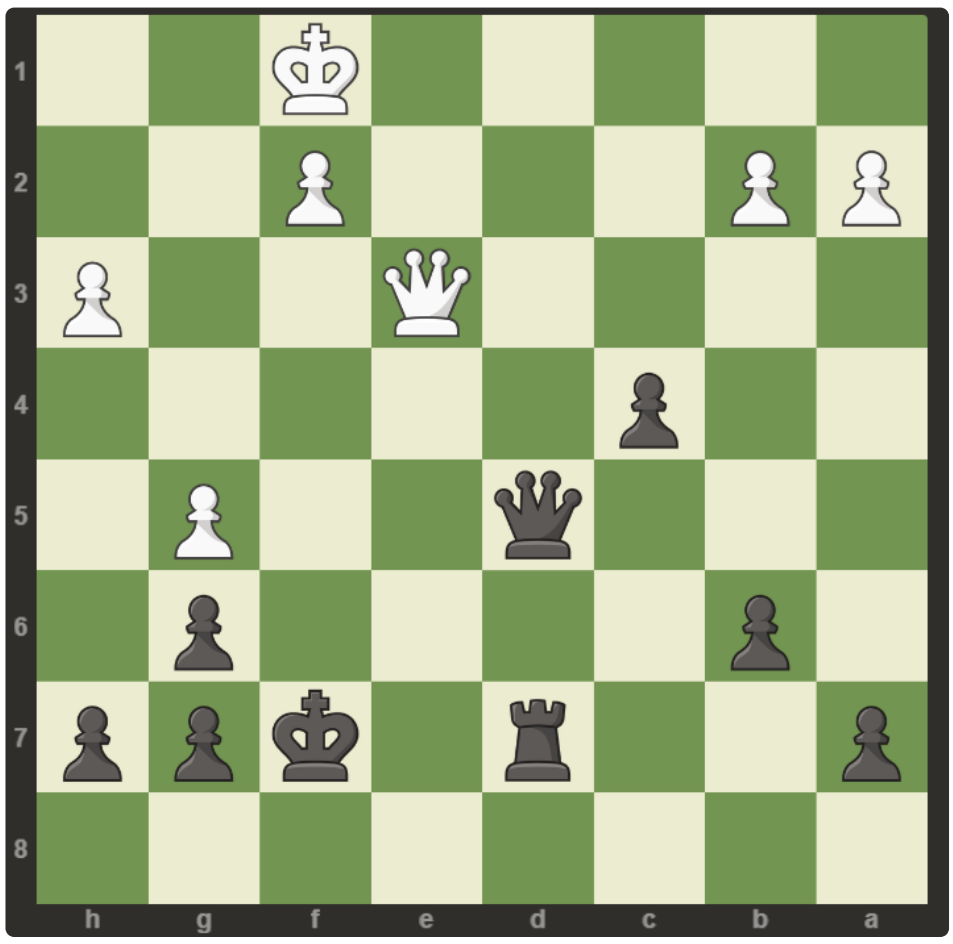

Incorrecta Se puntúa 0,00 sobre 0,50

Como se escribe esta secuencia de mate con las negras?

- a. 1. Dh1, Re2
  2 Dd1 ✖
- b. 1. Dh1+, Re2
  2. Dd1#
- c. 1. Dh1+, Re2
  2. Dd1
- d. 1. Dh1, Re2
  2. Dd1#

cv

Pregunta 4

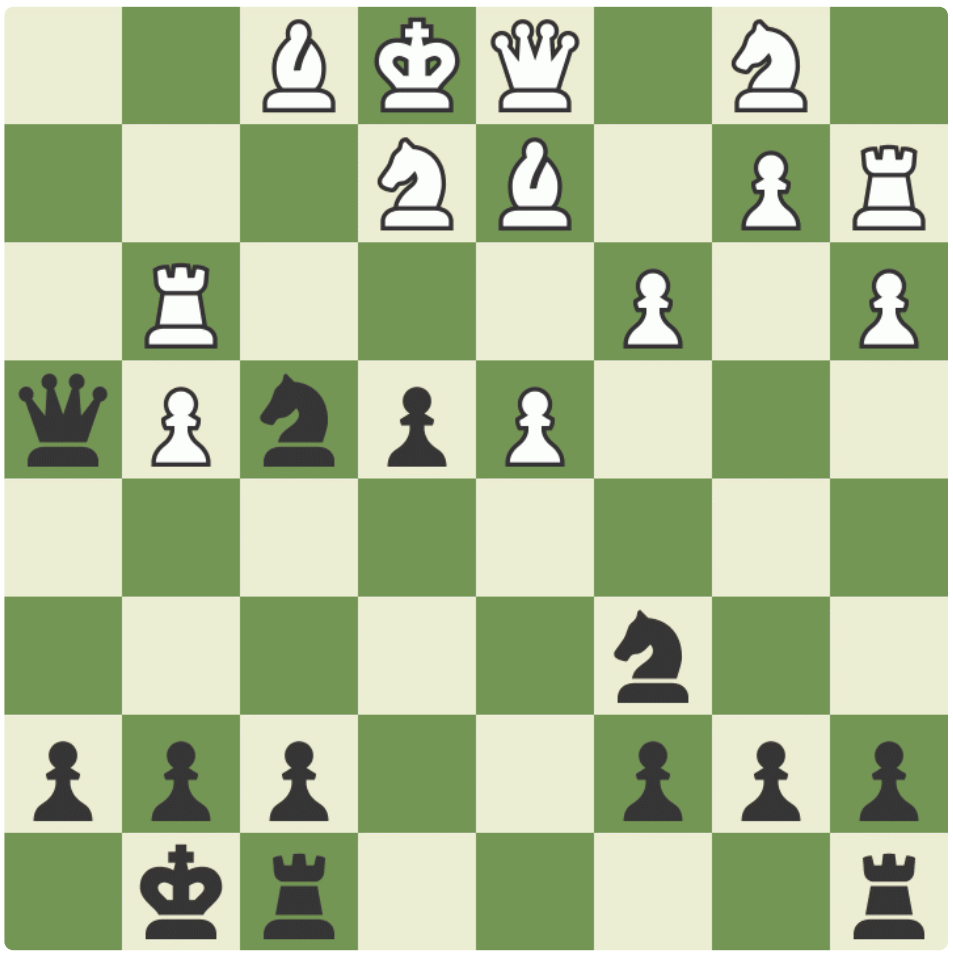

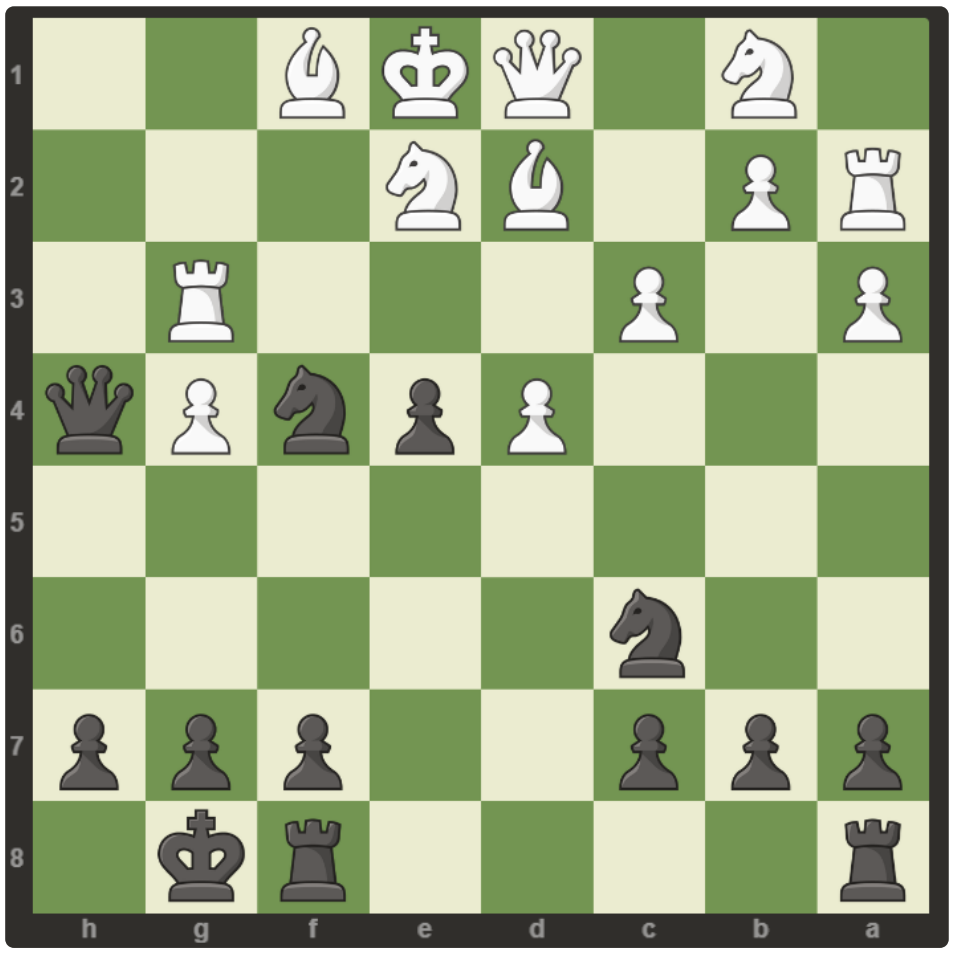

Incorrecta Se puntúa 0,00 sobre 0,50

Escribe el movimiento que realizan las piezas negras

- a. Cd3 ×
- b. Caballo a d3
- c. cd3
- d. Cd3#

Respuesta incorrecta.

Cd3#

La respuesta correcta es:

Cd3#

Pregunta 5

Correcta Se puntúa 0,50 sobre 0,50

Como se escribe el movimiento realizado por las negras?

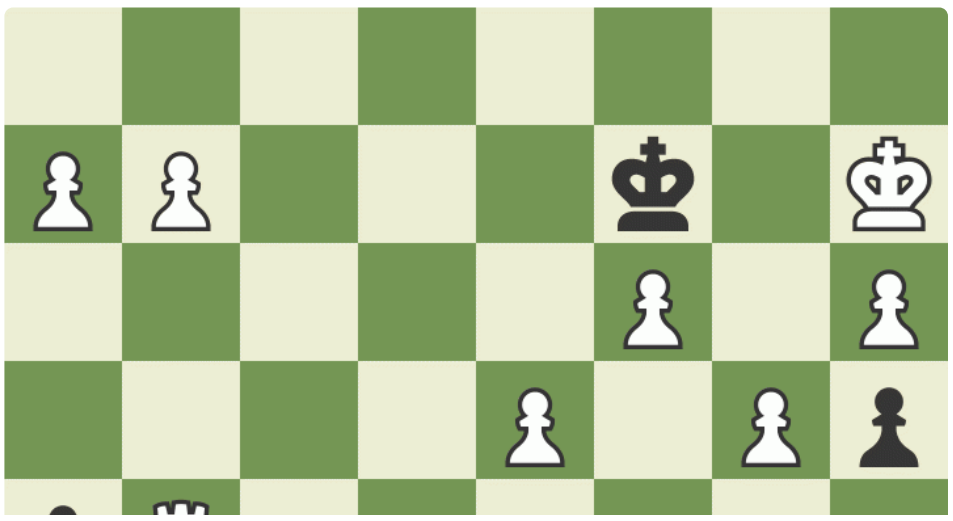

cv

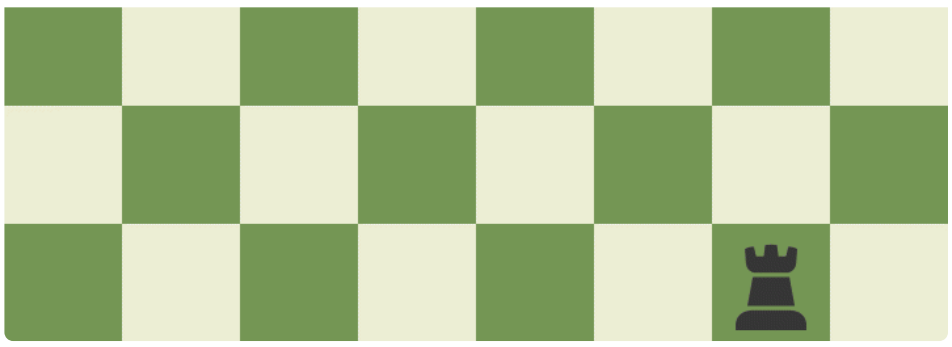

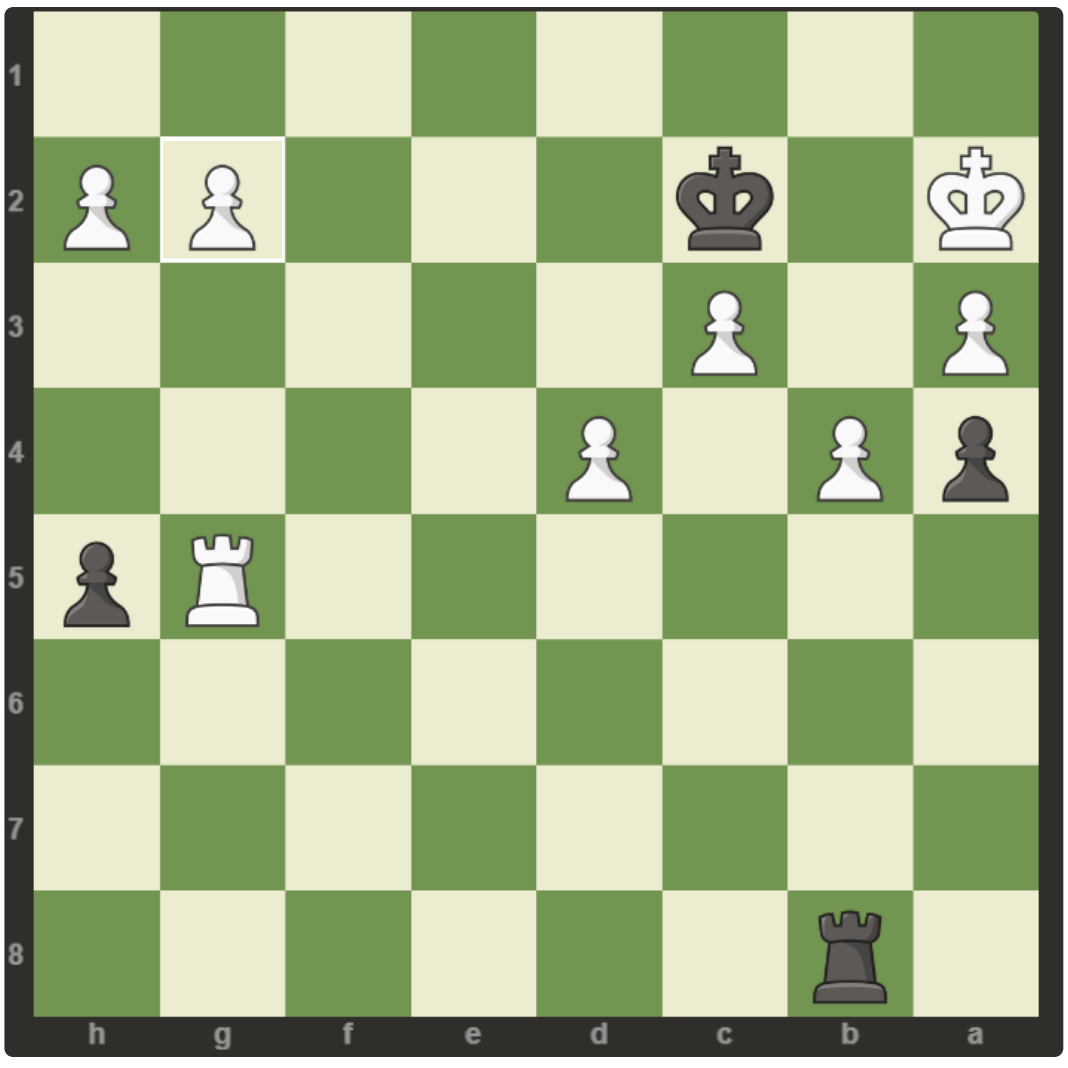

- a. axb3+ ✔
- b. Pxb3#
- c. Pxb3+
- d. axb3#

Respuesta correcta

La respuesta correcta es:
axb3+

Pregunta 6

Incorrecta Se puntúa 0,00 sobre 0,50

Como se escribe esta combinacion de mate con negras?

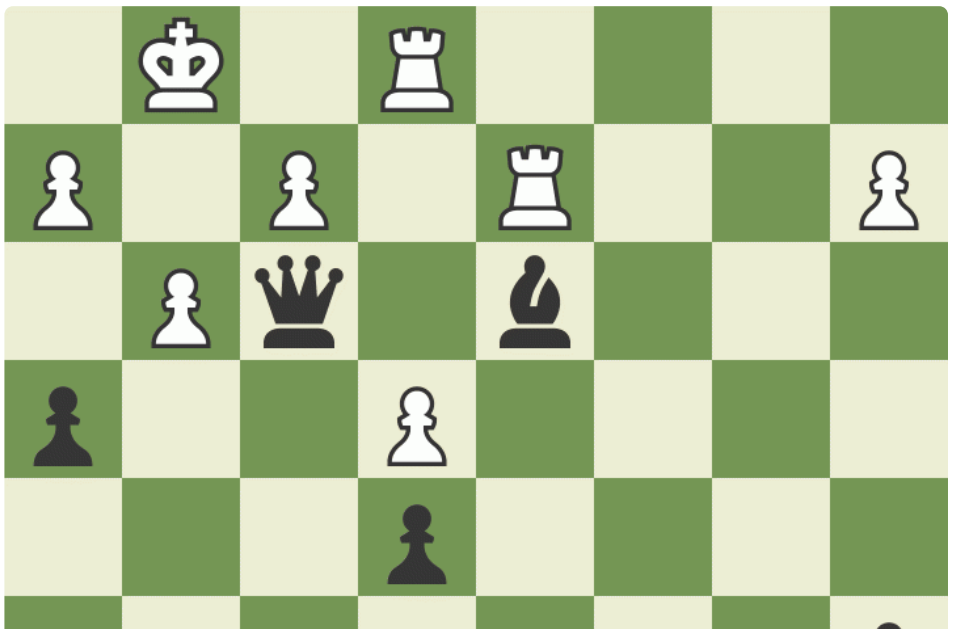

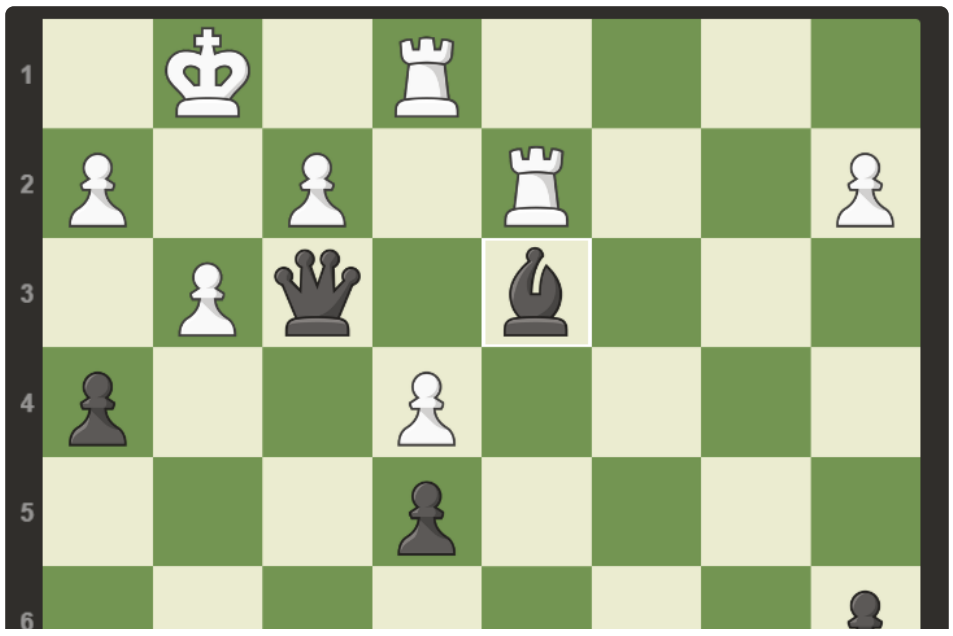

cv

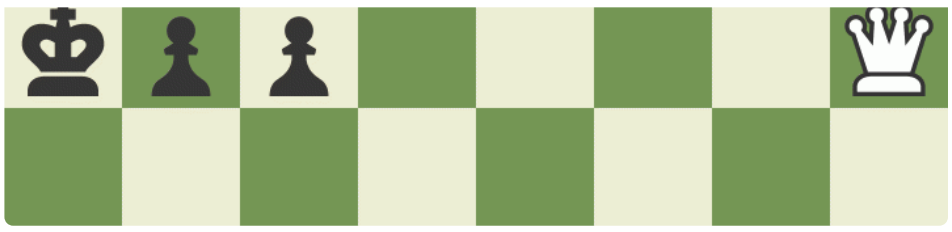

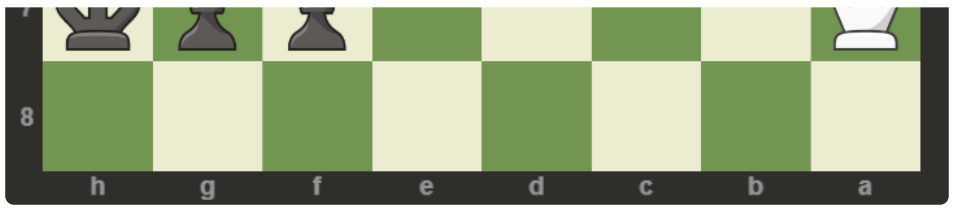

a. 1. Ph3, Te3
2. Dg2#

b. 1. h3, Te3
2. Dg2#

c. 1. h3, Te3
2. Dg2

d. 1. Ph3, Te3
2. Dg2#

Respuesta incorrecta.

La respuesta correcta es: 1. h3, Te3
2. Dg2#

Pregunta 7

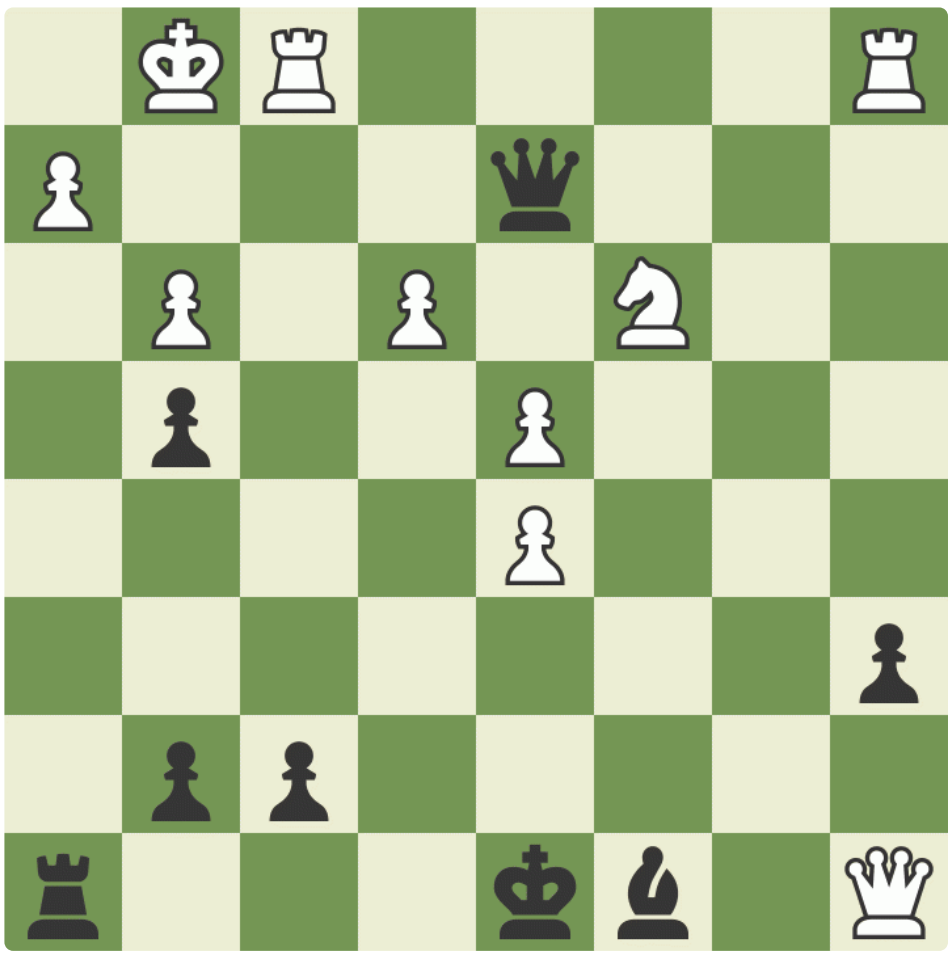

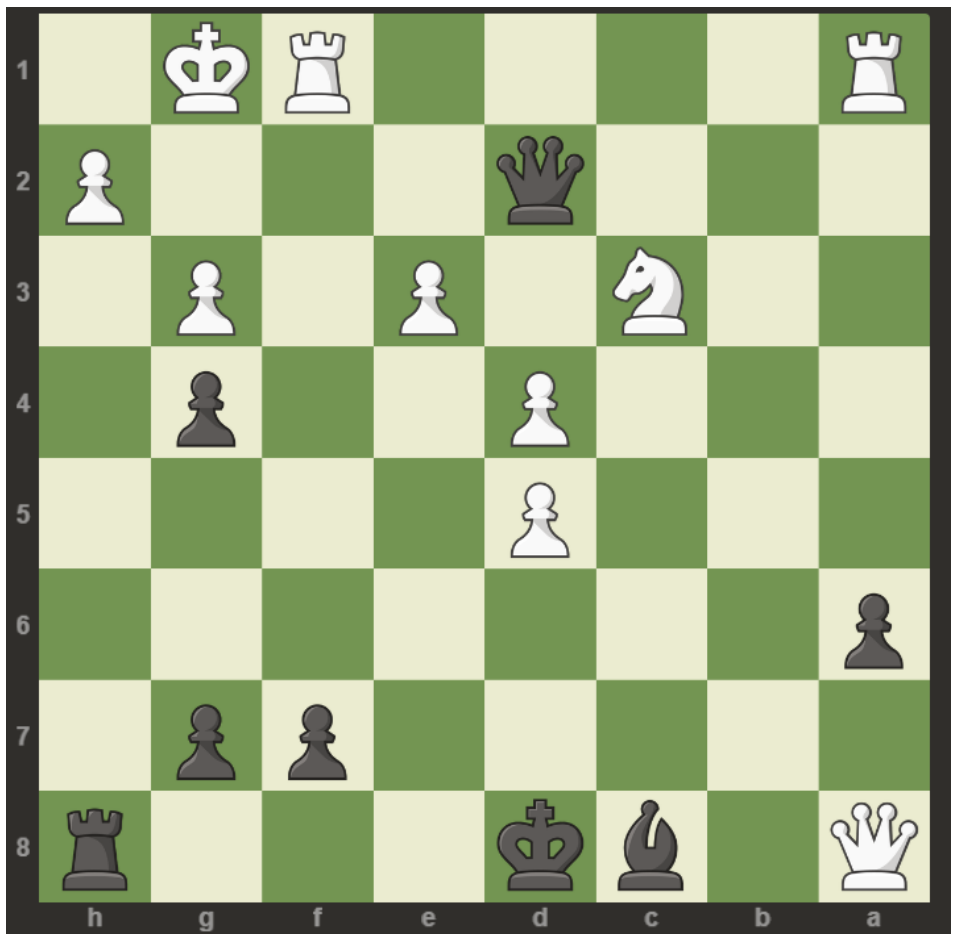

Correcta Se puntúa 0,50 sobre 0,50

Como se escribe este movimiento realizado por las negras?

a. Dh2#

b. Dxh2#

c. Dxh2+

d. Dxh2

Respuesta correcta

La respuesta correcta es:
Dxh2#

Pregunta 8

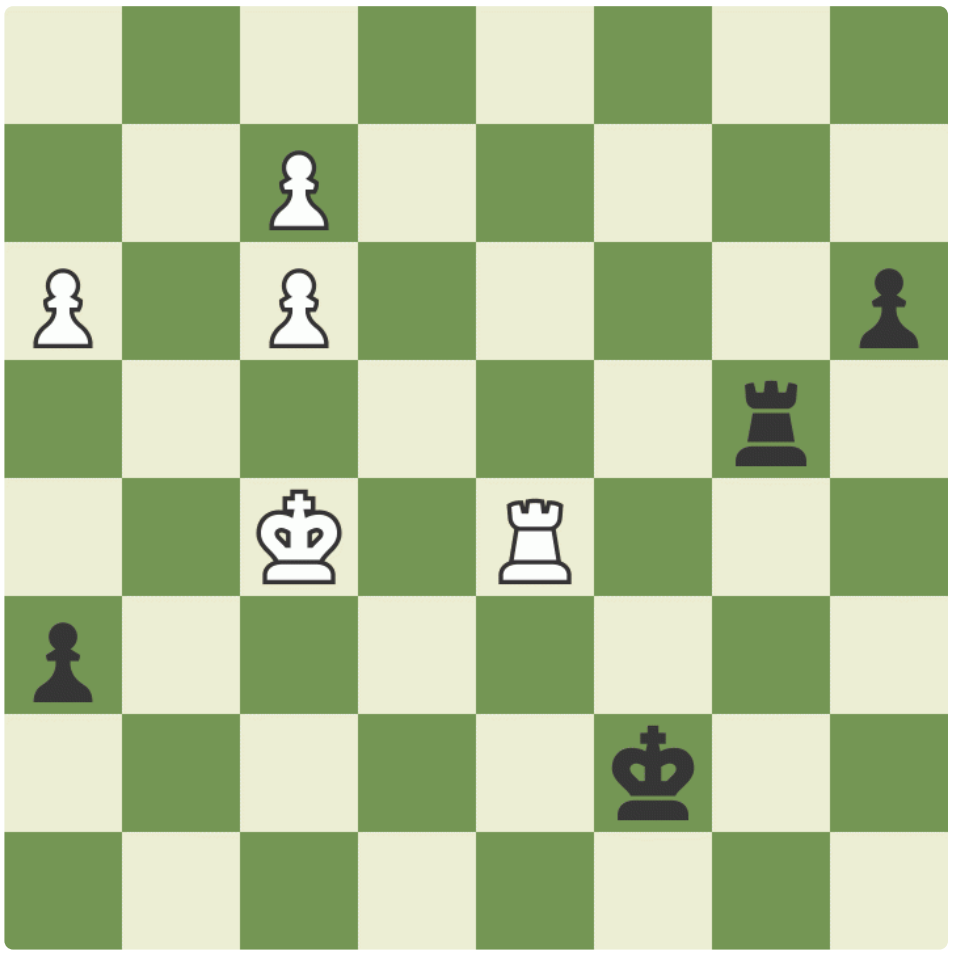

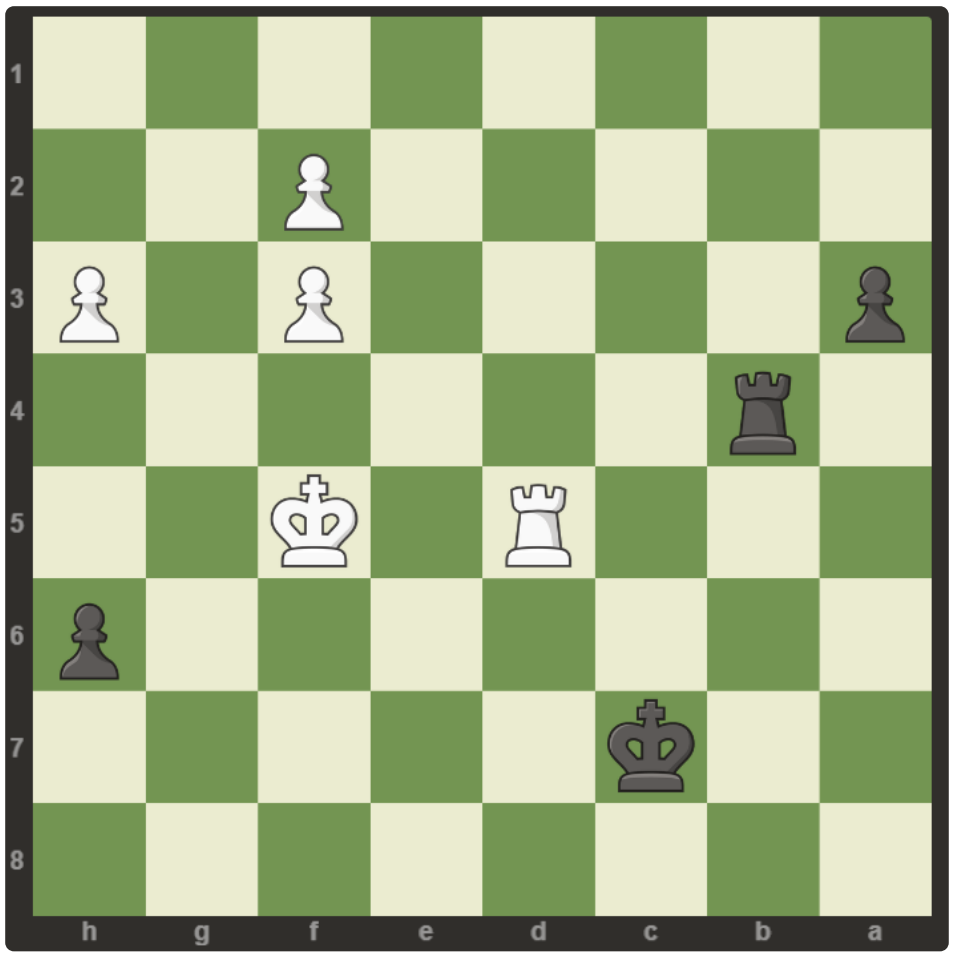

Correcta Se puntúa 0,50 sobre 0,50

cv

Como se escribe esta secuencia de movimientos de las piezas negras

a. 1. a2, Ta5
2. Tb5+ Txb5
3. a1 D

b. 1. a2, Ta5
2. Tb5+, Txb5 ✔
3 a1=D

c. 1. a2, Ta5
2.Tb5+, Txb5
3. a1=T

d. 1. Pa2, Ta5
2. Tb5+, Txb5
3. Pa1=D

Respuesta correcta

La respuesta correcta es:
1. a2, Ta5
2. Tb5+, Txb5
3 a1=D

Pregunta 9

Incorrecta Se puntúa 0,00 sobre 0,50

Como se escribe la combinación de movimientos realizados por las piezas blancas?

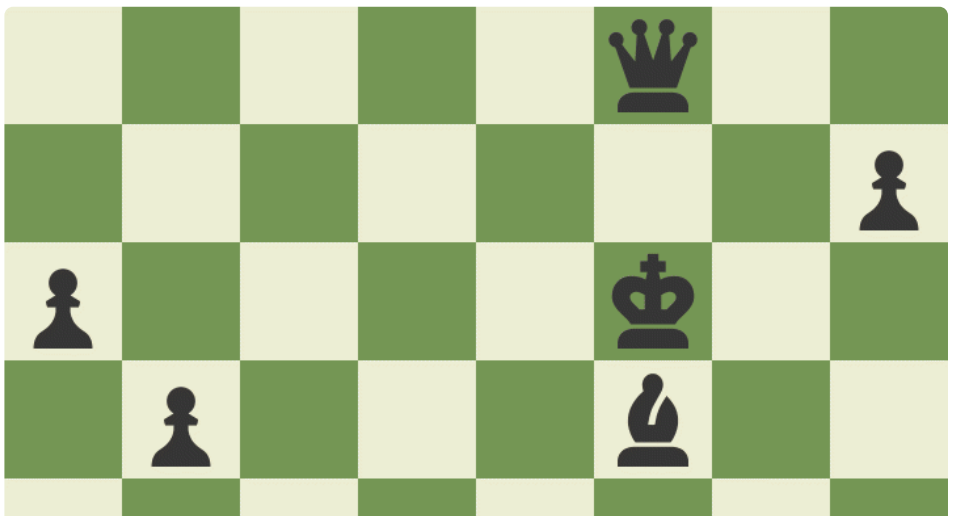

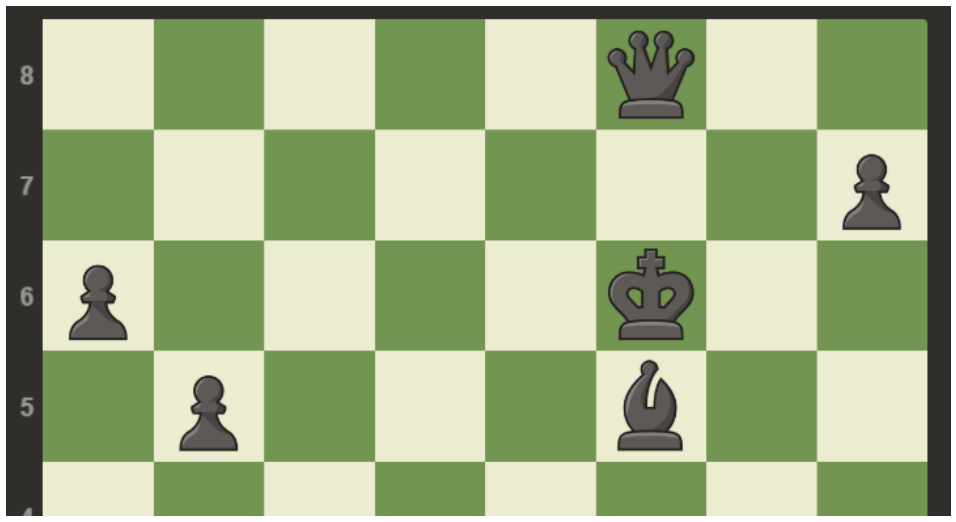

cv

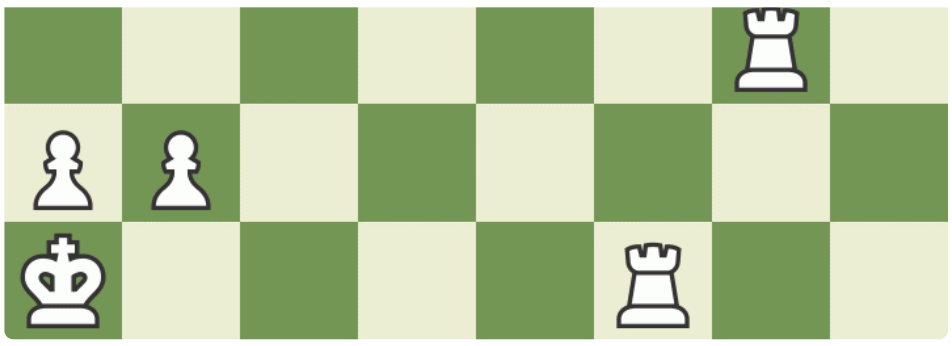

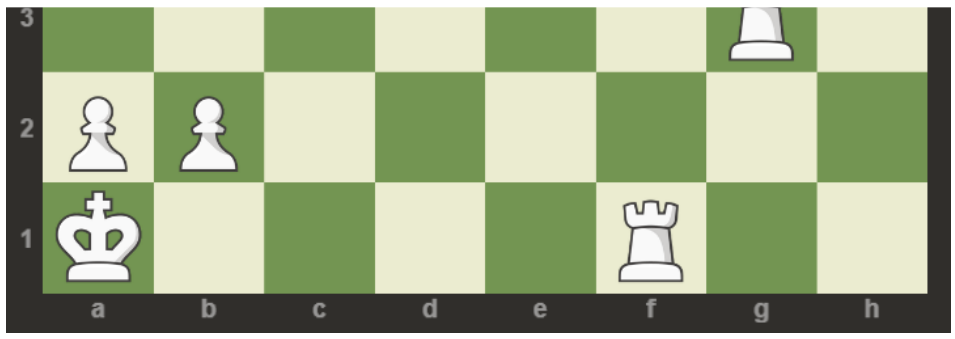

a. 1. Txf5#, Rxf5
2. Tf3#, Rg4
3. Txf8

b. 1. Txf5, Rxf5
2. Tf3, Rg4 ×
3. Txf8

c. 1. Tf5+, Rf5
2. Tf3+, Rg4
3. Tf8

d. 1. Txf5+, Rxf5
2. Tf3+, Rg4
3. Txf8

Respuesta incorrecta.

La respuesta correcta es:
1. Txf5+, Rxf5
2. Tf3+, Rg4
3. Txf8

Pregunta 10

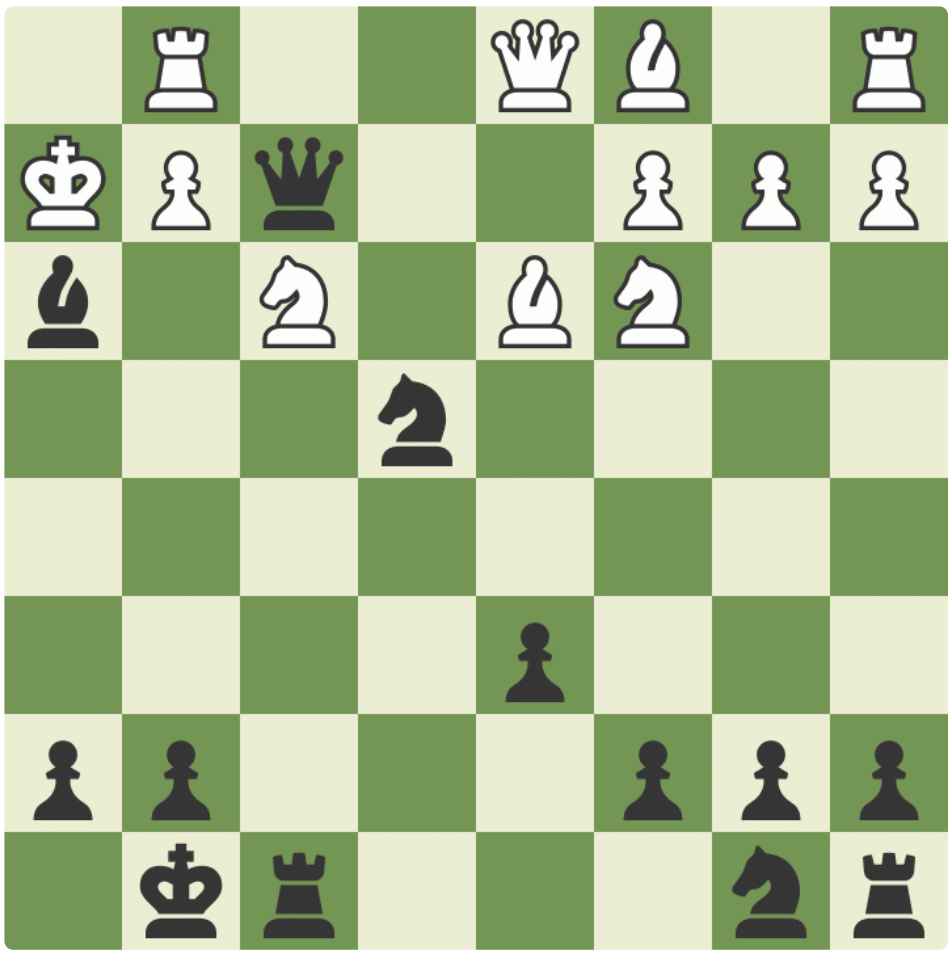

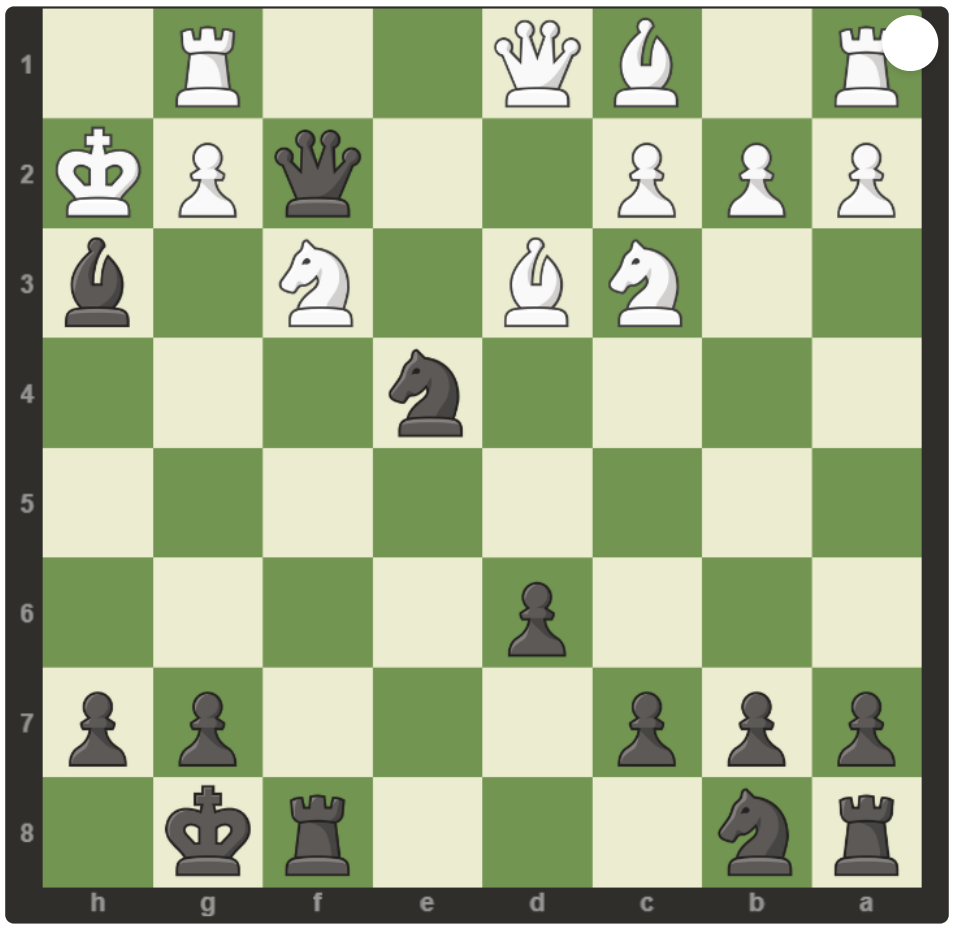

Incorrecta Se puntúa 0,00 sobre 0,50

Como se escribe esta serie de movimientos que realizan las negras?

a. 1. Dg3, Rh1
2. Cf2+

b. 1. Dg3+, Rh1 ×
2. Cf2

cv

d. 1. Dg3#, Rh1
2. Cf2+

Respuesta incorrecta.

La respuesta correcta es:
1. Dg3+, Rh1
2. Cf2#

Finalizar revisión

Aperturas mas utilizadas.

Ir a...

Ejercicios de mate en un movimiento