به نام ایزد منان

تمرین اول درس مبانی هوش محاسباتی، «مبانی شبکه‌های عصبی»

استاد درس: دکتر عبادزاده

بهار ۹۹ – دانشکده مهندسی کامپیوتر، دانشگاه صنعتی امیرکبیر

نکاتی در مورد این تمرین نیاز به توجه و دقت دوستان دارد.

۱- در جدول زیر نحوه اعمال جریمه تاخیر در ارسال تمرین‌ها ذکر شده است.

میزان تاخیر (روز)	میزان جریمه
۱ الی ۲ روز	هر روز ۵٪
۲ الی ۶ روز	هر روز ۱۰٪

در صورتی که بین ۷ تا ۱۴ روز تاخیر داشته باشید، نمره شما از ۵۰٪ محاسبه می‌شود و پس از این بازه با توجه به سایر تمرین‌ها و زمان تحویل، به تمرین ارسالی نمره‌ای تعلق نمی‌گیرد.

۲- هرگونه کپی کردن باعث عدم تعلق نمره به تمامی افراد مشارکت کننده در آن می‌شود.

۳- آخرین مهلت ارسال تمرین، ساعت **۲۳:۵۵** دقیقه روز **دوشنبه ۸ اردیبهشت** می‌باشد. این زمان با توجه به جمع‌بندی‌های صورت گرفته، شرایط و با توجه به سایر تمرین‌ها در نظر گرفته شده است و **قابل تمدید نمی‌باشد**.

۴- دوستان فایل ارسالی خود را به صورت فشرده و به صورت «شماره دانشجویی_HW01» مانند HW01_97131123 نام گذاری کنید. در این فایل باید مواردی نظیر کدها، فایل پی‌دی‌اف گزارش و سایر موارد مورد نیاز در هنگام بررسی وجود داشته باشد و صرفا این فایل در روز ارائه در نظر گرفته می‌شود.

۵- این تمرین دارای تحویل حضوری می‌باشد. زمان آن متعاقبا در مودل درس اعلام می‌شود.

۶- کدهای خود را به صورت مناسب کامنت گزاری کنید. به صورتی که بتوان حداقل روال اجرا و موارد مورد نیاز را درک کرد.

۷- سعی کنید ابتدا تمامی سوالات و بخش‌ها را مطالعه کنید.

۸- در صورت هرگونه سوال یا مشکل می‌توانید با تدریس‌یاران درس از طریق ایمیل در ارتباط باشید.

ci.spring2020@gmail.com

بخش اول – مباحث تئوری و مسائل تشریحی (۵۰ نمره)

۱-

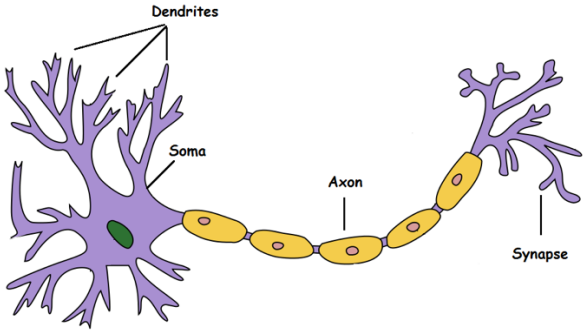

ساختار یک نورون (سلول) عصبی انسان همانند شکل ۱ می‌باشد.

- نقش هر یک از قسمت‌های مشخص شده را بیان کنید و توضیح دهید هر کدام در یک نورون مصنوعی چگونه مدل سازی می‌شود.
- سیگنال‌های بین نورون‌ها از چه جنسی هستند و چگونه منتقل می‌شوند؟

شکل ۱- ساختار و بخش‌های مختلف یک نورون عصبی

۲- در شبکه پرسپترون چند لایه[1]: **(در تمامی موارد پاسخ خود را توضیح دهید.)**

- یکی از پارامترهای موجود، نرخ یادگیری[2] می‌باشد. مقدار این پارامتر چه تاثیر در آموزش شبکه دارد؟ به نظر شما نحوه مقدار دهی مناسب این پارامتر چگونه باید باشد؟
- عمق[3] یا تعداد لایه‌های این شبکه‌ها نیز هایپر پارامتری[4] است که باید به آن توجه کرد. افزایش عمق شبکه چه تاثیری دارد؟
- تعداد نرون‌های یک لایه[5] چه تاثیری در کارایی شبکه دارد؟
- افزایش تعداد لایه‌ها و تعداد نرون‌های هر لایه یا به طور کلی افزایش تعداد وزن‌های[6] این شبکه می‌تواند مدل را دچار بیش‌برازش[7] کند. به نظر شما چطور می‌توان متوجه شد که مدل آموزش دیده دچار بیش‌برازش شده است؟ چه روشی برای جلوگیری بیش‌برازش در شبکه‌های عصبی عمیق وجود دارد و پیشنهاد می‌کنید؟

۳- برای هر مورد زیر، مدل پرسپترونی ارائه کنید که بتواند آن عمیات را به عنوان تابع فعالیت مدل پیاده کند. در هر حالت، وزن ها و بایاس‌ها را تعیین کرده و مرز تصمیم گیری را نمایش دهید.

- NOR
- NAND
- XNOR

---

[1] Multi-Layer Perceptron
[2] Learning Rate
[3] Depth
[4] Hyper Parameter
[5] Width of Layer
[6] Weights
[7] Overfitting

۴- یادگیری بانظارت، بدون نظارت و تقویتی یکی از روش‌های تقسیم بندی مسائل مختلف یادگیری ماشین می‌باشد. این سه دسته را شرح دهید و کارایی و نحوه استفاده شبکه‌های عصبی را در این مسائل توضیح دهید.

بخش دوم – مسائل برنامه‌نویسی و پیاده‌سازی (۵۰ نمره)

در این بخش علاوه بر کد و نمودارها، پاسخ تشریحی و **تحلیل** شما حائز اهمیت است.

۱- فایلی برای دادها همراه این تمرین اپلود شده است. داده ها را در یک نمودار scatter نشان دهید و داده‌های هر دسته را با رنگی جداگانه نشان دهید. آن را به دو دسته آموزش[8] و آزمایش[9] جدا کنید. داده‌ها نقاطی دو بعدی هستند که برچسب[10] 0 و 1 دارند.

۲-

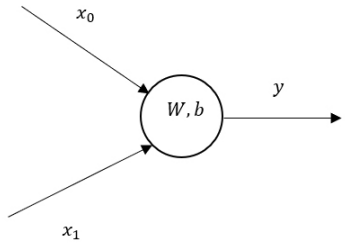

شبکه عصبی شکل ۲ را در نظر بگیرید.

$$y = S(W \cdot X + b), W = \begin{bmatrix} w_0 \\ w_1 \end{bmatrix}, b \in R, X = \begin{bmatrix} x_0 \\ x_1 \end{bmatrix}$$

$$cost = -\sum_{\forall x} [y_T * \log(y) + \mathbf{(1 - y_T) * \log(1 - y)})]$$

$$X, y_T \in data$$

$$S(x) = \frac{1}{1 + e^{-x}}, (Sigmoid\ function),$$

$$\frac{dS(x)}{dx} = S(x) * (1 - S(x))$$

شکل ۲- شبکه عصبی با یک نرون

- در این شبکه مقادیر زیر را محاسبه کنید.

$$\frac{dcost}{dW}, \frac{dcost}{db}$$

راهنمایی: از قاعده زنجیره ای مشتق استفاده کنید.

$$\frac{dcost}{dW} = \frac{dcost}{dy} * \frac{dy}{dW} = \cdots$$

۳- با استفاده از داده‌های آموزش و شبه کد شکل ۳، این شبکه را آموزش دهید. مقادیر نرخ یادگیری(lr) و تعداد گام[11] (n_epoch) مناسب را پیدا و گزارش کنید.

---

[8] Train
[9] Test
[10] Label
[11] Number of epochs

```
initialize W and b from N(0,1)
n_epoch = ؟
lr = ؟
n = number of train records
for i from 0 to n_epoch:
        for each W or b:
                grad[W] = 0 //  grad[b] for biases
                for x0,x1,y0 in train_data:
                        compute y
                        compute cost
                        grad[W] += dcost/dW // grad[b]  and db for biases
        for each W or b:
                W = W – (lr * grad[w])/n // b and grad[b] for biases
```

شکل۳- شبه کد آموزش وزن‌های شبکه عصبی

۴- حالا داده های آموزش را به شبکه بدهید و دقت[12] دسته بندی را ارزیابی کنید. نمودار scatter برای داده های آموزش رسم کنید (**رنگ هر نقطه بر اساس خروجی شبکه برای آن نقطه باشد**).

۵-

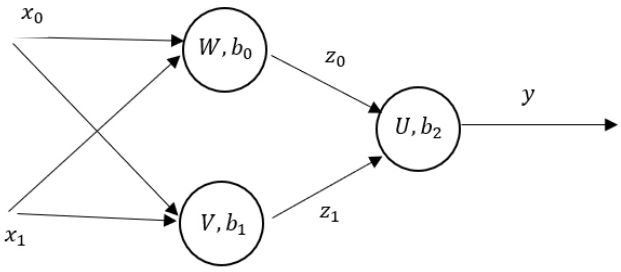

حال شبکه شکل ۴ را در نظر بگیرید.

$$z_0 = S(X \cdot W + b_0)$$
$$z_1 = S(X \cdot V + b_1)$$
$$y = S(Z \cdot U + b_2)$$
$$Z = \begin{bmatrix} z_0 \\ z_1 \end{bmatrix}, W = \begin{bmatrix} w_0 \\ w_1 \end{bmatrix}, V = \begin{bmatrix} v_0 \\ v_1 \end{bmatrix}, U = \begin{bmatrix} u_0 \\ u_1 \end{bmatrix}$$
$$cost = (y - y_T)^2$$
$$X, y_T \in data$$
$$S(x) = \frac{1}{1 + e^{-x}} \qquad (Sigmoid\ function)$$
$$\frac{dS(x)}{dx} = S(x) * (1 - S(x))$$

شکل ۴- شبکه عصبی با سه لایه ورودی، میانی و خروجی

- در این شبکه مقادیر زیر را محاسبه کنید.

$$\frac{dcost}{dW}, \frac{dcost}{dV}, \frac{dcost}{dU}, \frac{dcost}{db_0}, \frac{dcost}{db_1}, \frac{dcost}{db_2}$$

از همان راهنمایی بخش قبل استفاده کنید!

- قسمت ۳ و ۴ را برای این شبکه نیز انجام دهید.

۶- کارایی این شبکه نسبت به قبلی چه تفاوتی دارد؟ **چرا**؟

[12] Accuracy $= \frac{\#True\ Predict}{\#Samples}$ (تعداد پیش‌بینی‌های صحیح تقسیم بر کل پیش‌بینی‌های انجام شده)

۷-

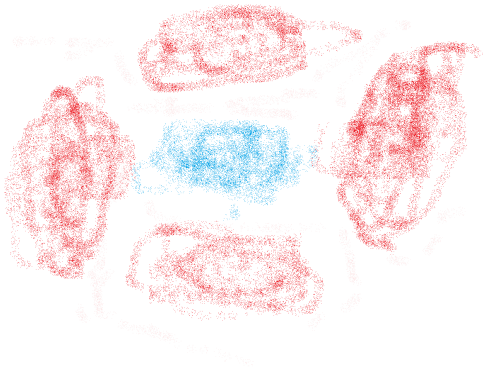

فرض کنید داده‌های مسئله همانند شکل ۵ باشد. آنگاه چه معماری یا معماری‌هایی برای شبکه مناسب بود. چرا؟

شکل۵- نمونه داده با دو برچسب به رنگ‌های آبی و قرمز در یک فضای دو بعدی

موفق باشید

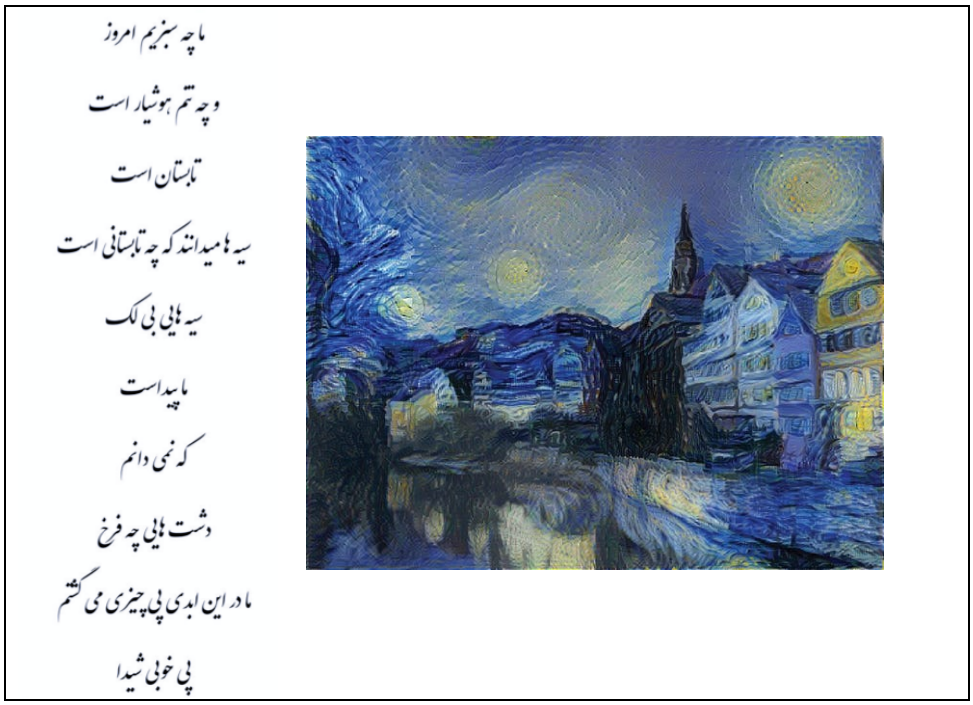

شاعر و نقاش آثار بالا: شبکه عصبی بازگشتی[13] و مولد متخاصم[14] !!!

[13] Recurrent Neural Network (RNN)
[14] Generative Adversarial Network (GAN)