Taller HTML

Fernando Cutire,
William Feng, Gabriel
Díaz

Los Continentes

A. Europa el viejo continente
B. América países con vastos territorios virgen
    1. Canadá
    2. Brasil
    3. Perú
C. Asia países con muchas tradiciones milenarias

© Fernando Cutire

Problema 1

Problema 2. Tabla n1

·ollo Orientado Objetos

le tablas y etiquetas en HTML5

ıanejo de tablas que incorpora imagenes, vinculos y descripciones.

TABLA B

OFERTAS	
Imagen	**Datos**
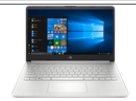	Portatil - 3Ghz - 4GB RAM Comprar ~~$2,990~~ $2,599
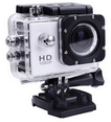	Video Camara - Alta definicion 1080p - 60 GB Comprar ~~$1,099~~ $999
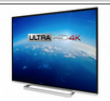	Televisor 46" - Full HD Comprar ~~$1,999~~ $1,799
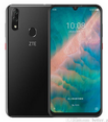	Movil - 4G - WIFI - 16GB Comprar ~~$399~~ $349

z

Problema 2. Tabla n2

Desarrollo Orientado Objetos

Manejo de tablas y etiquetas en HTML5

Ejemplo del manejo de tablas que muestra informacion.

TABLA A

JEFE DE DEPARTAMENTO	JEFE SECCION	EMPLEADOS
Hector Mendez	Laura Loo	Martha Sanchez
		Milagros Fuentes
	Juan Perez	Julio Galan
Roberto Trujillo	Karis Marck	Manuel Fernandez
Cesar Hernandez		Daniel Herrera

© Gabriel Diaz

Problema 3.

Completo en el html

Categorías e Imágenes

- **Frutas**

1.

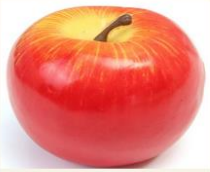

Manzana

Deliciosas manzanas rojas. Más información

2.

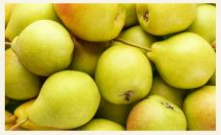

Pera

Date un capricho con estas frescas peras. Más información

3.

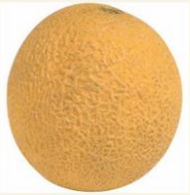

Melón

La pulpa suave de naranja es deliciosa a temperatura ambiente. Más información

4.

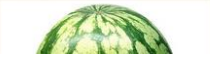

Sandía

La pulpa suave de naranja es deliciosa a temperatura ambiente. Más información

4.

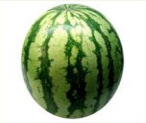

Sandía

Dulce y refrescante. Más información

5.

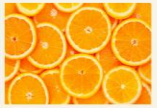

Naranja

Buena fuente de vitaminas A y C. Más información

- **Vegetales**

1.

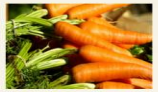

Zanahoria

Se cosechan en el pico de madurez, luego se limpian y se embolsan para brindarle la frescura y la cal

2.

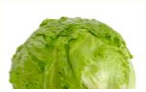

Lechuga

- **Vegetales**

1.

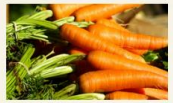

Zanahoria

Se cosechan en el pico de madurez, luego se limpian y se embolsan para brindarle la frescura y la calidad óptima. Más información

2.

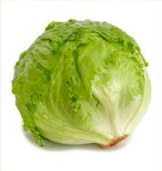

Lechuga

Contiene una gran dosis de fibra dietética y vitaminas K, C y A. Más información

3.

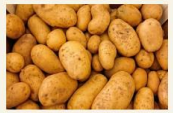

Papa

Ideal para machacar y hornear. Más información

4.

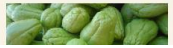

Chayote

Problema 4.

Completo en el html

Calculadora de Área de Figuras Geométricas

Encuentra el área del círculo

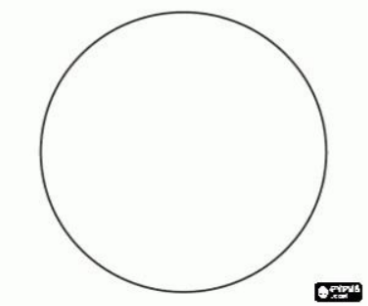

Escribe el radio del círculo

2

=

Mira tu respuesta

12.566370614359172

Encuentra el área del cuadrado

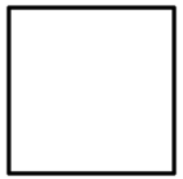

Escribe el valor de uno de los lados del cuadrado

2

=

Mira tu respuesta

4

Encuentra el área del Rectángulo

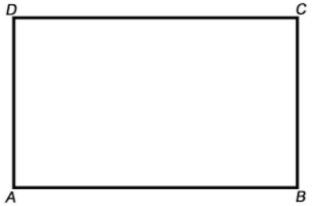

Escribe la base del rectángulo

0

Escribe la altura del rectángulo

0

=

Mira tu respuesta

0

Encuentra el área del Triángulo

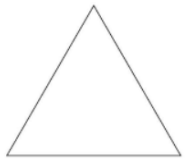

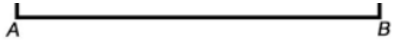

Escribe la base del rectángulo

0

Escribe la altura del rectángulo

0

=

Mira tu respuesta

0

Encuentra el área del Triángulo

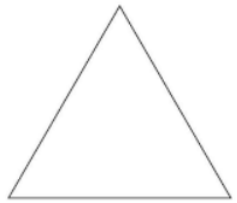

Escribe la base del triángulo

0

Escribe la altura del triángulo

0

=

Mira tu respuesta

0

© Fernando Cutire

Catálogo de Galeria de Arte

Busca tus obras

Problema 5

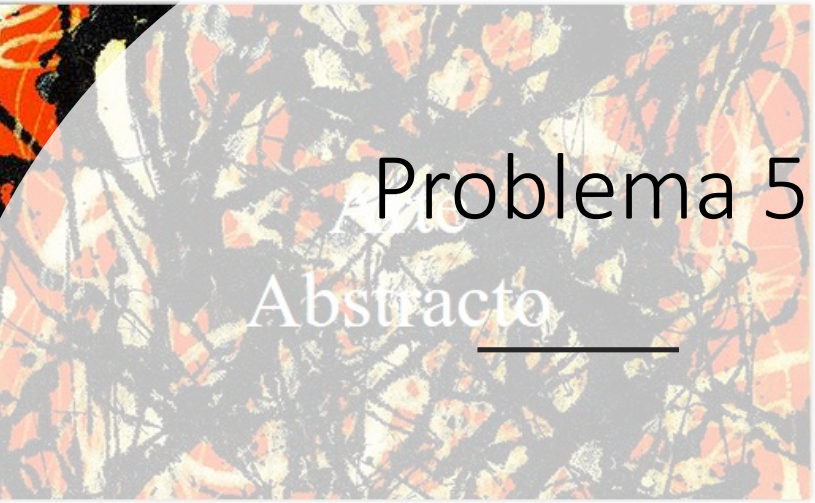

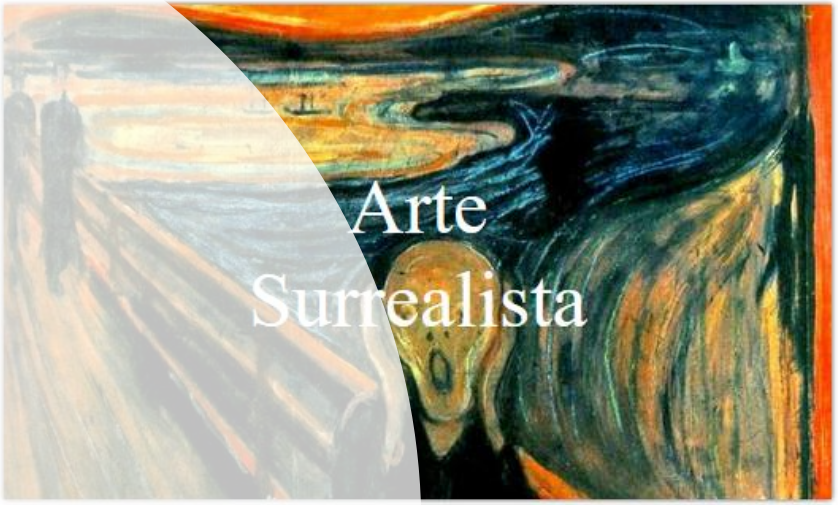

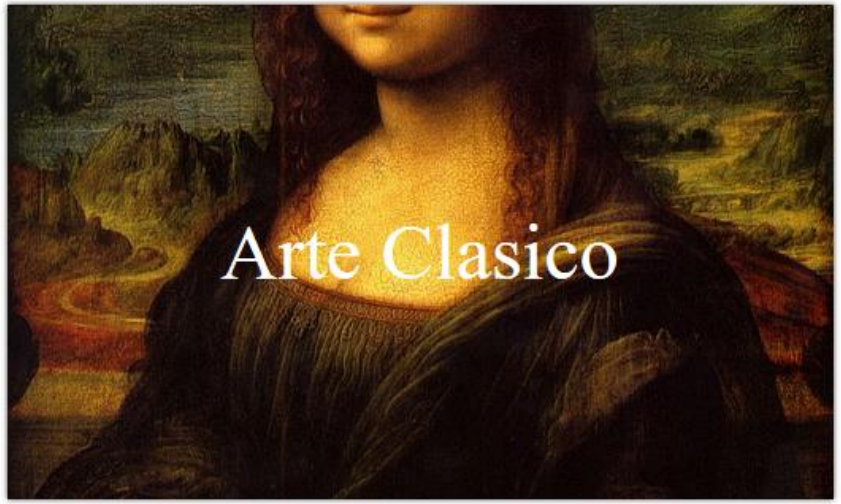

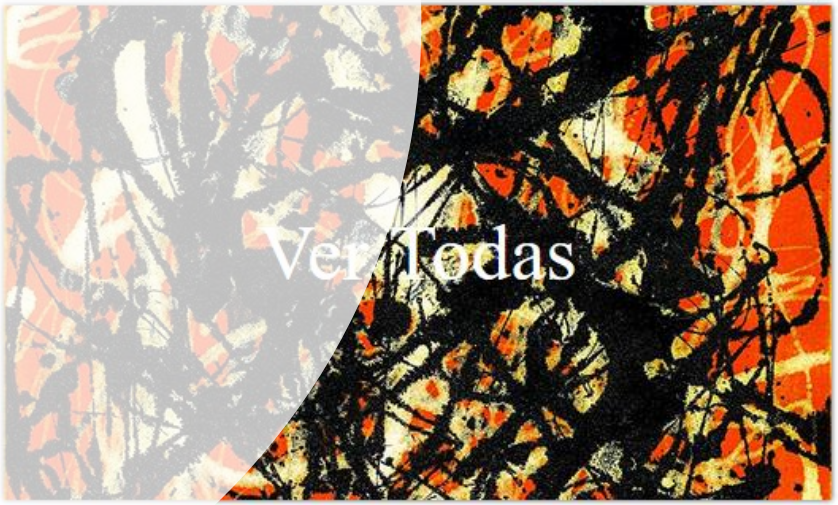

&Creado por:Gabriel Diaz