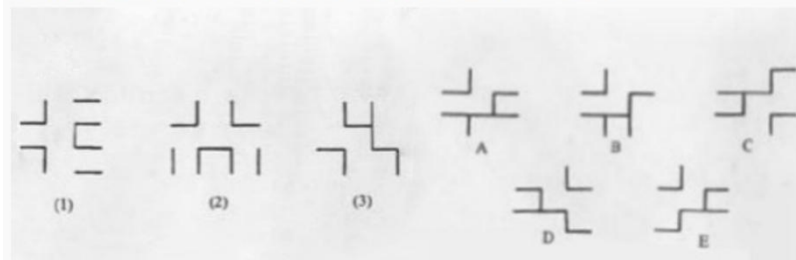
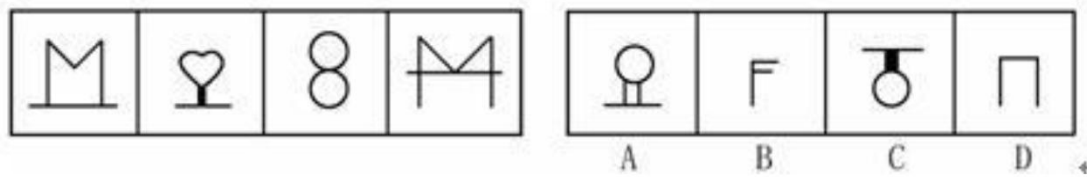


第 1 题

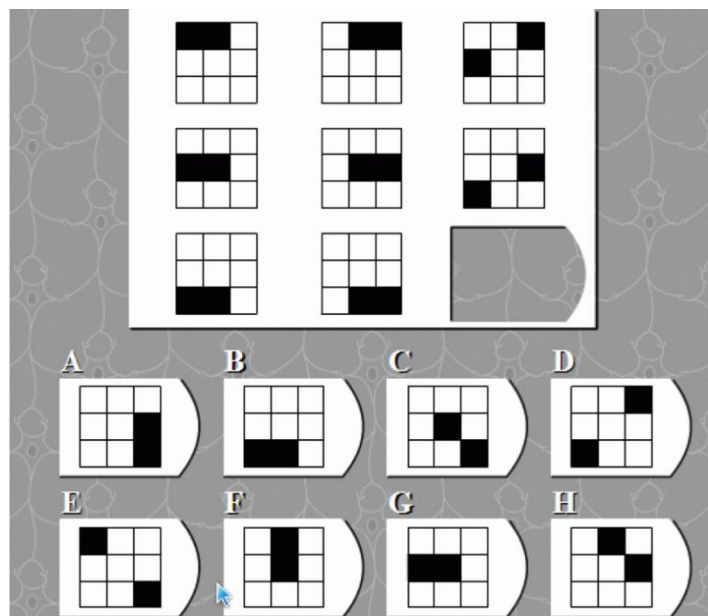
根据 (1) 和 (2) 的逻辑关系, (3) 和下面那一个图形相似?



第 2 题 根据左边 4 图的规律, 选择下一个图应是 A,B,C,D 中的哪一个图。

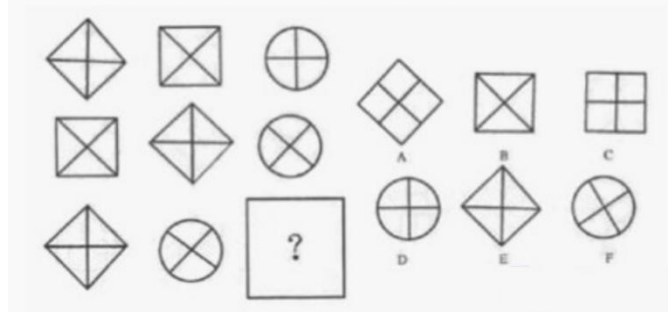


第 3 题 下图灰色区域应填入 A-H 中的哪一副图?



第 4 题

从给出的6个图形中，选出1个合适的填入空格



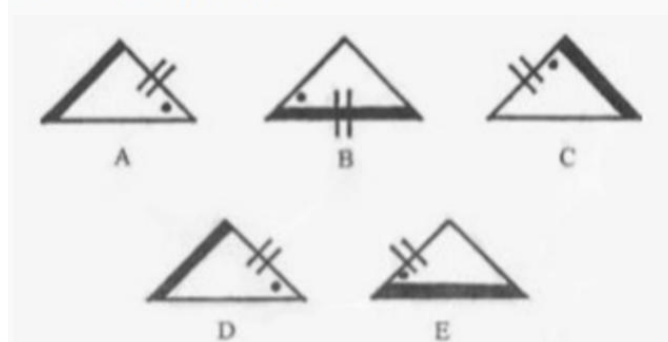
第 5 题

右面的五个图形中哪个最象左面的图形？



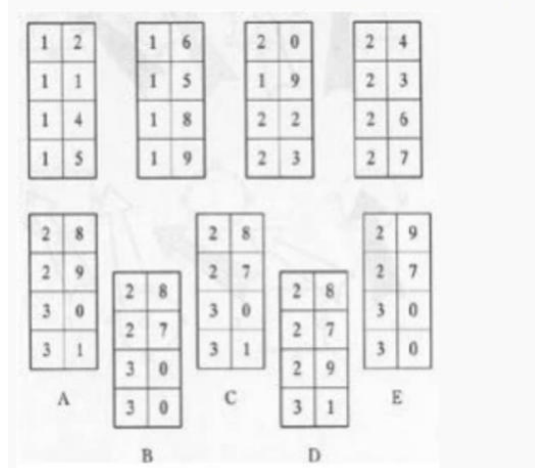
第 6 题

找出一个独特的图形。

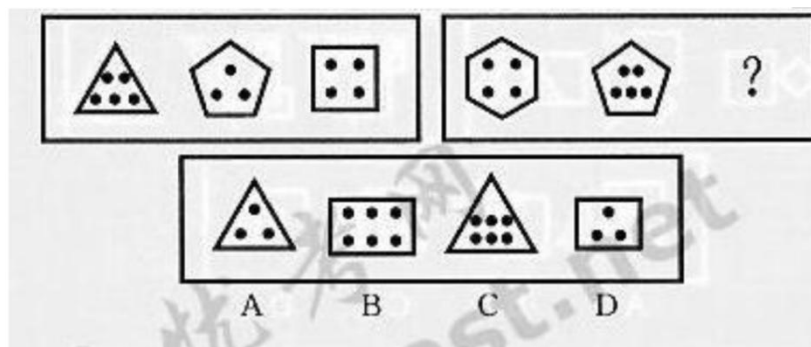


第 7 题

下列图形中哪一个表达了上列图形所表达的顺序？

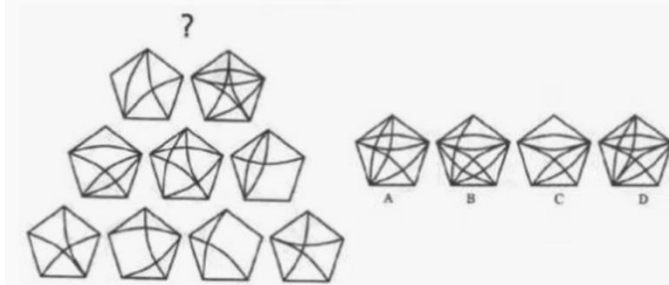


第 8 题 下面? 号处应填写 A-D 中的哪一幅图?



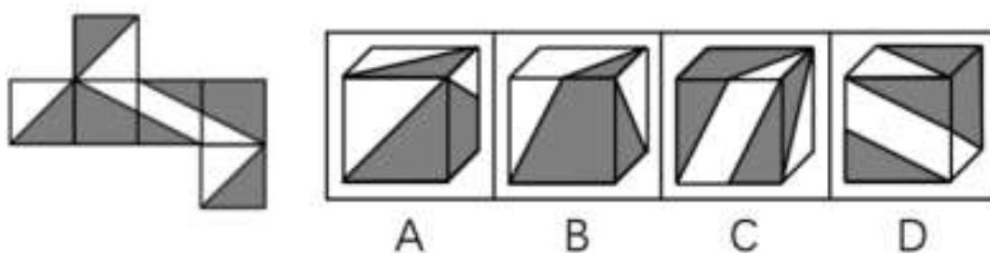
第 9 题

图中塔尖所缺的是哪个图形?



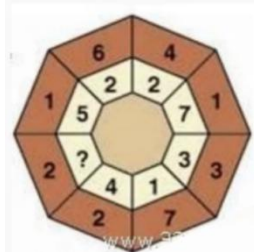
第 10 题

左图给定的是正方体纸盒的外表面，下面哪一项能由它折叠而成 ()



第 11 题

问号中所缺的数字是几?



第 12 题

下列数字按一定规律排序，问号表示的数字是几？

9	5	4	8	1
8	9	6	3	1
7	5	?	2	3

第 13 题

问号表示哪个数字？

τ	ψ	η	φ	63
φ	η	ψ	ψ	
τ	τ	τ	ψ	85
η	φ	η	η	?

58 63 61

第 14 题

从所给的四个选项中，选择最合适的一个填入问号处，使之呈现一定的规律性：

<