PROF. DR. NELSON JOSÉ FREITAS DA SILVEIRA - DCC

FUNDAMENTOS MATEMÁTICOS PARA CIÊNCIA DA COMPUTAÇÃO

24 de agosto de 2020

2

Transcrito com muito zelo por José Carlos Tobias da Silva.

Conteúdo

1 Conjuntos 11 1.1 Conceitos 11
1.1.1 Conjuntos . . . . . 11 1.1.2 Elementos . . . . . 11 1.1.3 Pertinência . . . . . 11 1.2 Representação de um conjunto . . . . . 11 1.2.1 Por enumeração . . . . . 12 1.2.2 Por propriedade . . . . . 12 1.2.3 Exemplos . . . . . 12 1.3 Diagrama de Venn . . . . . 13 1.4 Igualdade entre conjuntos . . . . . 14 1.5 Conjunto unitário . . . . . 14 1.6 Conjunto vazio . . . . . 14 1.7 Principais símbolos lógicos . . . . . 15 1.8 Subconjuntos . . . . . 15 1.9 Exercícios Propostos . . . . . 16 1.9.1 Solução dos Exercícios Propostos 17

2 Conjuntos 19 2.1 Conjunto Universo . . . . . 19 2.2 Conjunto das partes . . . . . 19 2.3 Reunião de conjuntos 20
2.3.1 Intersecção de conjuntos . . . . . 21 2.3.2 Diferença de conjuntos . . . . . 22 2.3.3 Complementar de B em A 22
2.4 Propriedades . . . . . 23 2.4.1 Inclusão (⊂) . . . . . 23 2.4.2 União (∪) . . . . . 23 2.4.3 Intersecção (∩) 23
2.5 Exercícios Propostos . . . . . 24 2.5.1 Solução dos Exercícios Propostos 24

3 Conjuntos Numéricos 25 3.1 Conjunto dos Números Naturais N . . . . . 25 3.2 Conjunto dos Números Inteiros Z . . . . . 25 3.3 Conjunto dos Números Racionais Q . . . . . 26 3.4 Números Irracionais R−Q . . . . . 27 3.5 Exercícios Resolvidos . . . . . 27 3.6 Números Reais R . . . . . 28 3.7 Relação de ordem no conjunto R 29

3.8 Exercícios Propostos . . . . . 29 3.8.1 Solução dos Exercícios Propostos 29

4 Intervalos 31 4.1 Exemplos . . . . . 32 4.2 Sistema Cartesiano 33
4.2.1 Par Ordenado . . . . . 34 4.3 Exercícios Propostos . . . . . 35 4.3.1 Solução dos Exercícios Propostos 35

5 Produto Cartesiano 37 5.0.1 Exemplos . . . . . 37 5.0.2 Exercícios Resolvidos . . . . . 39 5.0.3 Exercícios Propostos 39
5.1 Número de Elementos do Produto Cartesiano . . . . . 40 5.2 Relação Binária . . . . . 41 5.2.1 Exemplos 41

6 Domínio e Imagem 43 6.0.1 Exemplos . . . . . 43 6.0.2 Exercícios Resolvidos 44
6.1 Relação Inversa . . . . . 46 6.1.1 Exemplos . . . . . 46 6.1.2 Propriedades . . . . . 46 6.2 Funções 47

7 Polinômios 49 7.1 Nomenclatura . . . . . 49 7.2 Igualdade . . . . . 50 7.3 Exercícios Resolvidos . . . . . 50 7.4 Operações 51

7.4.1 Adição . . . . . 51 7.4.2 Substração . . . . . 52 7.4.3 Multiplicação 52

8 Polinômios - Continuação 55 8.1 Propriedades . . . . . 55 8.2 Divisão 55
8.2.1 Método da Chave . . . . . 56 8.2.2 Exercícios Resolvidos . . . . . 57 8.2.3 Exercícios Propostos 58
8.3 Produtos Notáveis . . . . . 58 8.3.1 Quadrado da soma de dois termos . . . . . 58 8.3.2 Quadrado da diferença de dois termos . . . . . 59 8.3.3 Cubo da soma de dois termos . . . . . 59 8.3.4 Cubo da diferença de dois termos .

. . . . . 59 8.3.5 Produto da soma pela diferença de dois termos . . . . . 59 8.3.6 Exemplos 59
8.4 Triângulo de Pascal . . . . . 60 8.4.1 Exemplos de uso 60

9 Funções e Não Funções 61 9.1 Exercícios Resolvidos . . . . . 62 9.2 Notação de Funções 65
9.2.1 Exemplos . . . . . 65 9.2.2 Exercícios Resolvidos . . . . . 66 9.2.3 Exercícios Propostos 67
9.3 Domínio e Imagem de Funções . . . . . 67 9.3.1 Exemplos . . . . . 68 9.3.2 Exercícios Propostos 69

10 Função do Primeiro Grau 71 10.1 Função Constante . . . . . 71 10.1.1 Exemplos . . . . . 71 10.2 Função Identidade . . . . . 72 10.3 Função Linear . . . . . 72 10.3.1 Exemplos . . . . . 73 10.3.2 Exercícios Resolvidos . . . . . 74 10.3.3 Exercícios Propostos . . . . . 74 10.4 Função Afim 75

10.4.1 Exemplos . . . . . 75 10.4.2 Exercícios Propostos 76

11 Função do Primeiro Grau 79 11.1 Coeficientes da Função Afim . . . . . 79 11.1.1 Exercícios Resolvidos . . . . . 79 11.2 Zero da Função Afim . . . . . 80 11.3 Funções Crescentes ou Decrescentes . . . . . 81 11.3.1 Exercícios Resolvidos . . . . . 82 11.3.2 Exercícios Propostos 83

12 Função do Primeiro Grau 85 12.1 Teorema . . . . . 85 12.2 Sinal da Função Afim 85
12.3 Exercícios Resolvidos . . . . . 88 12.4 Exercícios Propostos 89

13 Função Quadrática 91 13.0.1 Gráfico . . . . . 91 13.0.2 Exercícios Propostos 93
13.1 Concavidade . . . . . 93 13.2 Zero da

Função Quadrática . . . . . 94 13.2.1 Discussão quanto aos zeros da função quadrática . . . . . 94 13.2.2 Exercícios Resolvidos . . . . . 95 13.2.3 Exercícios Propostos 96

14 Função quadrática 97 14.1 Vértice da Parábola . . . . . 97 14.1.1 As coordenadas do vértice . . . . . 97 14.1.2 Demonstração . . . . . 99 14.1.3 Exemplos . . . . . 99 14.2 Conjunto Imagem da Função Quadrática . . . . . 101 14.2.1 Exemplos 101

15 Funções quadráticas crescentes e decrescentes 105 15.0.1 Exemplos . . . . . 105 15.0.2 Exercícios Propostos 108

16 Função Modular 109 16.1 Módulo de um número real . . . . . 109 16.1.1 Exercícios Resolvidos . . . . . 109 16.2 Equações que envolvem módulo . . . . . 110 16.2.1 Exemplos . . . . . 111 16.2.2 Exercícios Resolvidos . . . . . 112 16.2.3 Exercícios Propostos . . . . . 113 16.3 Função Modular . . . . . 114 16.3.1 Exemplos . . . . . 115 16.3.2 Exemplo 116

17 Função Modular 117 17.0.1 Exercícios Resolvidos . . . . . 117 17.0.2 Exercícios Propostos . . . . . 118 17.0.3 Exemplo . . . . . 119 17.0.4 Exercícios Resolvidos . . . . . 120 17.0.5 Exercícios Propostos 121

18 Função Exponencial 123 18.1 Potência de Expoente Natural . . . . . 123 18.1.1 Exercícios Resolvidos . . . . . 123 18.1.2 Propriedades . . . . . 124 18.2 Função Exponencial . . . . . 124 18.2.1 Exemplos . . . . . 124 18.3 Equação Exponencial . . . . . 124 18.3.1 Exemplos . . . . . 125 18.4 Método de Resolução de Equações Exponenciais . . . . . 125 18.4.1 Método de Redução a Uma Base Comum . . . . . 125 18.4.2 Exercícios Resolvidos . . . . . 125 18.4.3 Exercícios Propostos . . . . . 126 18.5 Gráficos de Funções Exponenciais . . . . . 126 18.5.1 Exercícios Propostos 127

19 Logaritmos 129 19.1 Símbolos . . . . . .
129 19.1.1 Exemplos 129 19.2
Consequências da Definição . . . . . 130 19.2.1 Exemplo . . .
. . . . . 130 19.2.2 Exercícios Propostos . . . . . .
. 130

19.3 sistemas de Logaritmos 131 19.4
Propriedades dos Logaritmos 131 19.4.1
Exercícios Propostos . . . . . 132 19.5 Mudança de Base
. . . . . 132 19.5.1 Propriedades . . . . . .
. . . . . 132 19.5.2 Exemplos . . . . . .
. . . . 132 19.6 Observações 133 19.7
Função Logarítmica . . . . . 133 19.7.1 Exemplos . .
. . . . . 133 19.7.2 Exercícios Propostos . . . . . .
. 133

20 Inequações Simultâneas 135 20.0.1 Exercícios Resolvidos . . . . . .
. . . . . 136 20.0.2 Exercícios Propostos . . . . . .
137
20.1 Inequação Produto 137 20.1.1
Exemplos . . . . . 138 20.2 Método Prático . . . .
. 138

21 Funções Trigonométricas 141 21.1 Unidades . . . . . .
. . . . . 141 21.1.1 Exemplo 142 21.1.2
Exercícios . . . . . 142 21.2 Círculo Trigonométrico .
. 143

22 Funções Circulares 147 22.1 Noções Gerais . . . . . .
. . . . . 147 22.1.1 Exemplo Preliminar 148 22.2
Função Seno . . . . . 150 22.2.1 Definição . . . . .
. . . . . 150 22.2.2 Propriedades . . . . . .
. . . . . 150 22.2.3 Gráfico 151
22.2.4 Exercícios Resolvidos . . . . . 152 22.2.5 Exercícios
Propostos . . . . . 155 22.2.6 Solução dos Exercícios
Propostos . . . . . 155 22.3 Função Cosseno . . . . . .
. . . . . 158 22.3.1 Definição 158
22.3.2 Propriedades . . . . . 158 22.3.3 Gráfico . . . . . .
. . . . . 159 22.3.4 Exercícios Resolvidos . . . . . .
. 159

22.3.5 Exercícios Propostos . . . . . 160 22.3.6 Solução dos Exercícios Propostos . . . . . 160 22.4 Função Tangente . . . . . 162 22.4.1 Definição . . . . . 162 22.4.2 Propriedades . . . . . 162 22.4.3 Gráfico . . . . . 163 22.4.4 Exercícios Resolvidos . . . . . 164 22.4.5 Exercícios Propostos . . . . . 165 22.4.6 Solução dos Exercícios Propostos . . . . . 165 22.5 Função Cotangente . . . . . 166 22.5.1 Definição . . . . . 166 22.5.2 Propriedades . . . . . 166 22.5.3 Gráfico . . . . . 167 22.6 Função Secante . . . . . 167 22.6.1 Definição . . . . . 167 22.6.2 Propriedades . . . . . 167 22.6.3 Gráfico . . . . . 168 22.7 Função Cossecante . . . . . 169 22.7.1 Definição . . . . . 169 22.7.2 Propriedades . . . . . 169 22.7.3 Gráfico . . . . . 170 22.8 Exercícios Propostos . . . . . 170 22.8.1 Solução dos Exercícios Propostos 171

23 Relações Fundamentais 173 23.1 Introdução . . . . . 173 23.2 Relações Fundamentais 174

23.2.1 Teorema . . . . . 174 23.2.2 Relações . . . . . 174 23.2.3 Teoremas . . . . . 175 23.2.4 Relações . . . . . 176 23.2.5 Corolários 176

23.3 Exercícios Resolvidos . . . . . 177 23.4 Exercícios Propostos . . . . . 178 23.4.1 Solução dos Exercícios Propostos 179

24 Triângulos Retângulos 181 24.1 Elementos Principais . . . . . 181 24.2 Propriedades Trigonométricas 182

24.2.1 Observações . . . . . 183 24.3 Exercícios Resolvidos . . . . . 184 24.4 Exercícios Propostos .

. . . . . 186 24.4.1 Solução dos Exercícios Propostos 186

25 Triângulos Quaisquer 189 25.1 Lei dos Cossenos . . . . . 189 25.1.1 Demonstração . . . . . 189 25.1.2 Exercícios Resolvidos . . . . . 190 25.2 Resolução de Triângulos Quaisquer . . . . . 191 25.3 Exercícios Propostos . . . . . 193 25.3.1 Solução dos Exercícios Propostos 194

Bibliografia 195

NOTAS DE AULA 1

Conjuntos

1.1 Conceitos

1.1.1 Conjuntos

Sinônimo de agrupamento, coleção, classe, etc. representado com letras maiúsculas.

Exemplo 1:

A,B,F

1.1.2 Elementos

Objetos que constituem determinado conjunto, são chamados de elementos do con junto e representados por letras minúsculas.

Exemplo 2:

a,*b*, *f*

1.1.3 Pertinência

Um elemento pode pertencer ou não a um conjunto. Para indicar pertinência, utiliza mos o símbolo $\in$, e quando não pertence utilizamos o $\notin$.

- X $\in$ A (Lê-se: X pertence a A)
- X *6*$\in$ B (Lê-se: X não pertence a B)

*Tais símbolos são usados para representar a relação de elemento com conjunto.

1.2 Representação de um conjunto

Um conjunto pode ser representado por 2 formas:

1.2.1 Por enumeração

Podemos representar um conjunto enumerando seus elementos.

Exemplo 1: Conjunto dos números positivos pares, menores que 10:

$$A = \{2, 4, 6, 8\}$$

1.2.2 Por propriedade

Podemos representar por meio de uma prioridade que caracteriza seus elementos.

Exemplo 2:

- $A = \{x \mid x \in \mathbb{N} \text{ e } x < 8\}$
- $B = \{x \mid x \text{ é vogal}\}$

A propriedade permite estabelecer se um dado elemento, pertence ou não a um conjunto.

1.2.3 Exemplos

Exemplo 1: Sendo $\mathbb{N} = \{0, 1, 2, 3,...\}$, dar por enumeração, os seguintes conjuntos:

a) $A = \{x \in \mathbb{N} \mid x = 3k, k \in \mathbb{N}\}$

- **Solução**: É determinado pela expressão $x = 3k$, com $k \in \mathbb{N}$, logo:

$$k = 0 \Longrightarrow x = 3 \cdot 0 = 0$$
$$k = 1 \Longrightarrow x = 3 \cdot 1 = 3$$
$$k = 2 \Longrightarrow x = 3 \cdot 2 = 6$$
$$...$$

Logo: $A = \{0, 3, 6,...\}$

b) $B = \{x \in \mathbb{N} \mid x = 2^k, k \in \mathbb{N}\}$

- **Solução**: Os elementos são determinados pela expressão $x = 2^k$, com $k \in \mathbb{N}$, logo:

$$k = 0 \Longrightarrow x = 2^0 = 1$$
$$k = 1 \Longrightarrow x = 2^1 = 2$$
$$k = 2 \Longrightarrow x = 2^2 = 4$$
$$\ldots$$

Logo: B = {1, 2, 4,...}

Exemplo 2: Representar o conjunto A = {0, 4, 8, 12,...} por meio de uma propriedade.

• **Solução**: Os elementos de A variam de 4 em 4, logo:

$$A = \{x \in N \mid x = 4k, k \in N\}$$

Exercício: Escrever por enumeração o conjunto:

$$A = \{x \in R \mid x^2 - 5x + 6 = 0\}$$

• **Solução**: Os elementos de A são raízes da equação:

$$x^2 - 5x + 6 = 0$$
$$\Delta = b^2 - 4ac = 25 - 24 = 1$$
$$x = \frac{5 \pm 1}{2}$$
$$x = 2 \text{ ou } x = 3$$

Logo, A = {2, 3}.

1.3 Diagrama de Venn

Toda figura utilizada para representar um conjunto é chamada diagrama de Venn.

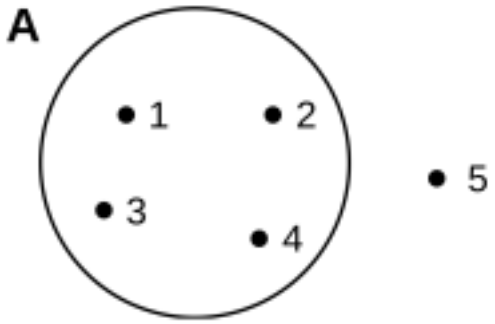

Figura 1.1: Demonstração de membros de um conjunto.

Exemplo 1: O conjunto A = {1, 2, 3, 4} pode ser representado por:

Observe que:

$$2 \in A \text{ (ponto interno a A)}$$
$$5 \notin A \text{ (ponto externo a A)}$$

1.4 Igualdade entre conjuntos

Sejam:

$$A = \{1, 2, 3, 4\} \text{ e}$$
$$B = \{4, 3, 2, 1\}$$

Nota-se que A e B possuem os mesmo elementos. Para:

$$A = \{x|x \text{ é par e menor que } 10\} \text{ e}$$
$$B = \{2, 4, 6, 8\}$$

Novamente A e B possuem os mesmo elementos.

Logo, A = B, pois possuem os mesmos elementos. A negação da igualdade é indi cada por A *6*= B.

Exemplo 1:

$$A = \{1, 3, 5\}$$
$$B = \{0, 1, 4, 8\}$$
$$A \; 6= B \quad (1.1)$$

1.5 Conjunto unitário

Definição: chama-se conjunto unitário aquele que possui um único elemento.

Exemplo 1:

1. Conjunto das soluções da equação: $3x + 1 = 10$
   - **Solução**: {3}
2. Conjunto dos estados brasileiros que fazem fronteira com o Uruguai: •

Solução: {Rio Grande do Sul}

1.6 Conjunto vazio

Definição: Conjunto que não possui elemento algum. O símbolo usual para o conjunto vazio é *;*. Um conjunto vazio é obtido quando descrevemos um conjunto através de uma propriedade P logicamente falsa.

Exemplo 1:

1. $\{x|x\ 6= x\} = ;$
2. $\{x|x$ é ímpar e múltiplo de 2 $\} = ;$
3. $\{x|x < 0$ e $x > 0\} = ;$

1.7 Principais símbolos lógicos

- |: tal que
- ∃ : existe ao menos um
- ∃ !: existe um único
- ∀ : qualquer que seja ou para todo
- ==⇒ : implicação ou então
- ⇐⇒ : equivalente ou se e somente se

1.8 Subconjuntos

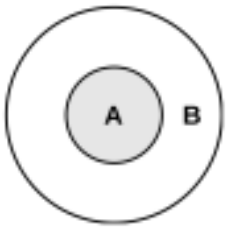

Figura 1.2: Demonstração de um conjunto A contido em um conjunto B.

Definição: Dados 2 conjuntos A e B, dizemos que A é subconjunto de B, se e somente se, cada elemento do conjunto A, é também um elemento do conjunto B. Indicamos por:

$$A \subset B \text{ (Lê-se A está contido em B)}$$

Em símbolos:

$$A \subset B \Leftrightarrow (\forall x)(x \in A \Longrightarrow x \in B)$$

Exemplo 1:

- $\{a,b\} \subset \{a,b\}$
- $\{a,b\} \subset \{a,b,c,d\}$
- $\{a\} \subset \{a,b\}$
- $\{x|x$ é inteiro e par$\} \subset \{x|x$ é inteiro$\}$

Também podemos escrever $B \supset A$ (Lê-se B contém A).

Com a notação $A \not\subset B$, indicamos que A não está contido em B, logo, existe ao menos 1 elemento de A que não pertence a B.

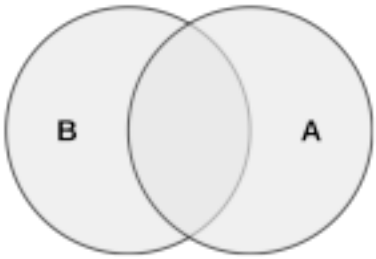

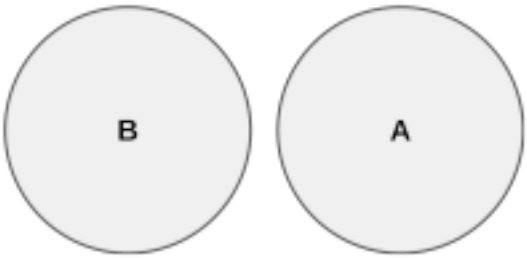

Figura 1.3: $A \not\subset B$ Figura 1.4: $A \not\subset B$

Com a igualdade de conjuntos podemos representar como:

$$A = B \Leftrightarrow (\forall x)(x \in A \Leftrightarrow x \in B)$$

Todo elemento de A é elemento de B e vice-versa, ou seja, $A \subset B$ e $B \subset A$,

logo: $A = B \Leftrightarrow (A \subset B$ e $B \subset A)$

1.9 Exercícios Propostos

1. Dados A = {1, 2, 3, 4} e B = {2, 4}, pede-se:

   a) Reescrever com os símbolos da teoria dos conjuntos as seguintes sentenças:

      1º) 3 é elemento de A

• **Solução**: $3 \in A$

2°) 1 não está em B

• **Solução**: $1 \notin B$

3°) B é parte de A

• **Solução**: $B \subset A$ ou $A \supset B$

4°) B é igual a A

• **Solução**: *;*

5°) 4 pertence a B

• **Solução**: $4 \in B$

b) Classificar as sentenças anteriores em V ou F

1°) (V)

2°) (V)

3°) (V)

4°) (F)

5°) (V)

2. Sendo A = {1,2}, B = {2,3}, C = {1,3,4} e D = {1,2,3,4}, classificar em V ou F cada sentença abaixo e justificar

a) $A \subset D$:

b) $A \subset B$:

c) $B \subset C$:

d) $D \supset B$:

e) $C = D$:

f) A *6*$\subset$ C:

1.9.1 Solução dos Exercícios Propostos

1. (V), pois $1 \in A$, $1 \in D$, $2 \in A$ e $2 \in D$.

2. (F), pois $1 \in A$ e $1 \notin B$.

3. (F), pois $2 \in B$ e $2 \notin C$.

4. (V), pois $2 \in B$ e $2 \in D$, $3 \in B$ e $3 \in D$.

5. (F), pois $2 \in D$ e $2 \notin C$.

6. (V), pois $2 \in A$ e $2 \notin C$.

NOTAS DE AULA 2

Conjuntos

2.1 Conjunto Universo

Definição: O conjunto que contém todos os outros conjuntos chama-se conjunto universo (U).

2.2 Conjunto das partes

Definição: O conjunto formado por todos os subconjuntos de um conjunto A é deno minado conjunto das partes de A, sendo indicado por P(A), onde:

$$P(A) = \{x \mid x \in A\}$$

Exemplo 1: Se A = {*a*} os elementos de P(A) são *;* e {*a*}, isto é:

$$P(A) = \{;, \{a\}\}$$

Se A = {*a*,*b*} os elementos de P(A) são *;*, {*a*}, {*b*} e {*a*,*b*} isto é:

$$P(A) = \{;, \{a\}, \{b\}, \{a,b\}\}$$

Se A = {1, 2, 3}, os elementos de P(A) são:

$$\{;, \{1\}, \{2\}, \{3\}, \{1, 2\}, \{1, 3\}, \{2, 3\}, \{1, 2, 3\}\} = P(A)$$

Logo, $|P(A)| = 2^n$ onde *n* é o número de elementos do conjunto.

 2.3 Reunião de conjuntos

Definição: Dados dois conjuntos A e B, chama-se reunião de A e B o conjunto formado pelos elementos que pertencem a A ou a B.

$$A \cup B = \{x \mid x \in A \text{ ou } x \in B\}$$

O conjunto A ∪ B (lê-se A união B) é formado pelos elementos que pertencem a pelos menos um dos conjuntos A ou B.

Exemplos 1:

- $\{a,b\} \cup \{c,d\} = \{a,b,c,d\}$
- $\{a,b\} \cup \{a,b,c,d\} = \{a,b,c,d\}$
- $\{a,b,c\} \cup \; ; = \{a,b,c\}$

Em diagrama:

a)

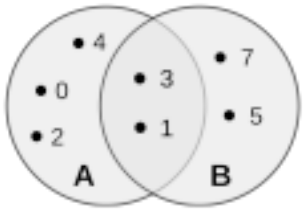

Figura 2.1: Diagrama de Venn para A ∪ B = {0, 1, 2, 3, 4, 5, 7}

A = {0, 1, 2, 3, 4}
B = {1, 3, 5, 7}
A ∪ B = {0, 1, 2, 3, 4, 5, 7}

b)

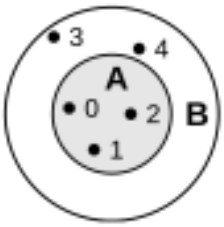

Figura 2.2: Diagrama de Venn para $A \cup B = \{0, 1, 2, 3, 4\} = B$

A = {0, 1, 2}
B = {0, 1, 2, 3, 4}
A ∪ B = {0, 1, 2, 3, 4} = B

2.3.1 Intersecção de conjuntos

Definição: Dados dois conjuntos A e B, chama-se intersecção de A e B o conjunto formado pelos elementos que pertençam a A e B.

$$A \cap B = \{x \mid x \in A \text{ e } x \in B\}$$

Exemplos:

Exemplo 1: $A = \{0, 1, 2, 3, 4\}$ $B = \{1, 3, 5, 7\}$

$A \cap B = \{1, 3\}$

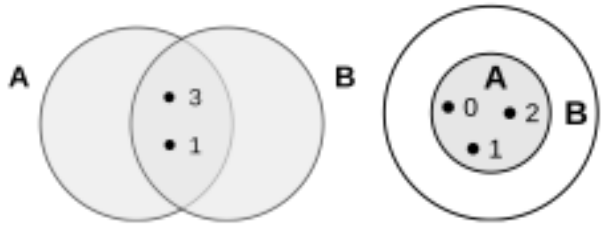

Exemplo 2: $A = \{0, 1, 2\}$ $B = \{0, 1, 2, 3, 4\}$

$A \cap B = \{0, 1, 2\} = A$

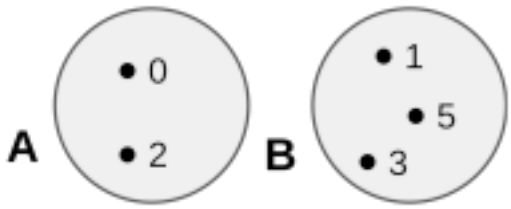

Exemplo 3: $A = \{0, 2\}$

$B = \{1, 3, 5\}$

$A \cap B = ;$

2.3.2 Diferença de conjuntos

Definição: Dados dois conjuntos A e B, chama-se diferença entre A e B o conjunto formado pelos elementos de A que não pertencem a B.

$$A - B = \{x \mid x \in A \text{ e } x \notin B\}$$

Exemplo 1:

a) $\{a,b,c\}-\{b,c,d,e\} = \{a\}$

b) $\{a,b,c\}-\{b,c\} = \{a\}$

c) $\{a,b\}-\{c,d,e,f\} = \{a,b\}$

d) $\{a,b\}-\{a,b,c,d,e\} = ;$

2.3.3 Complementar de B em A

Definição: Dados dois conjuntos A e B, tais que $B \subset A$, chama-se complementar de B em relação a A, o conjunto $A - B$, isto é, o conjunto dos elementos de A que não pertencem a B.

Símbolo:

$$C^B_A \text{ ou } A$$

Esta simbologia indica **"o complemento de B em relação a A"**. Notemos que C^B_A só é definido para $B \subset A$ e aí temos:

$$C^B_A = A-B$$

Exemplo 1::

a) Se $A = \{a,b,c,d,e\}$ e $B = \{c,d,e\}$, então:

$$C^B_A = A-B = \{a,b\}$$

b) Se $A = \{a,b,c,d\} = B$ então:

$$C^B_A = ;$$

Observação: O complementar de B em relação a A é o que falta para B ficar igual a A.

2.4. Propriedades 23 **2.4 Propriedades**

2.4.1 Inclusão ($\subset$)

Sendo A, B e C conjuntos quaisquer, valem as seguintes propriedades:

1. $; \subset A$

2. $A \subset A$ (reflexiva)

3. $A \subset B$ e $B \subset A \Longrightarrow A = B$ (anti-simétrica)

4. $A \subset B$ e $B \subset C \Longrightarrow A \subset C$ (transitiva)

2.4.2 União ($\cup$)

Sendo A, B e C conjuntos quaisquer, valem as seguintes propriedades:

1. $A \cup A = A$ (idempotente)

2. $A \cup ; = A$ (elemento neutro)

3. $A \cup B = B \cup A$ (comutativa)

4. $(A \cup B) \cup C = A \cup (B \cup C)$ (associativa)

2.4.3 Intersecção ($\cap$)

Sendo A, B e C conjuntos quaisquer, valem as seguintes propriedades:

1. $A \cap A = A$ (idempotente)

2. $A \cap U = A$ (elemento neutro)

3. $A \cap B = B \cap A$ (comutativa)

4. $A \cap (B \cap C) = (A \cap B) \cap C$ (associativa)

2.5 Exercícios Propostos

1. Construir o conjunto das partes do conjunto A = {*a*,*b*,*c*,*d*}
2. Dados os conjuntos A = {1,2,3}, B = {3,4} e C = {1,2,4} determinar o conjunto X tal que:

   a) $X \cup B = A \cup C$:

   b) $X \cap B = ;$:

2.5.1 Solução dos Exercícios Propostos

1. nP(A) = 2^4 = 16, logo:

$$P(A) = \{;, \{a\}, \{b\}, \{c\}, \{d\}, \{a,b\}, \{a,c\}, \{a,d\}, \{b,c\}, \{b,d\}, \{c,d\}, \{a,b,c\}, \{a,b,d\}, \{b,c,d\}, \{c,d,a\}, \{A\}\}$$

2. a) $X \cup B = \{1, 2, 3, 4\}$, então, os possíveis elementos de X são:

1, 2, 3 e 4

b) $X \cap B = ;$ $\Longrightarrow$ $3 \notin X$ e $4 \notin X$

Conclusão:

$$X = \{1, 2\}$$

NOTAS DE AULA 3

Conjuntos Numéricos

3.1 Conjunto dos Números Naturais N

$$N = \{0, 1, 2, 3, 4, 5,...\}$$

Um subconjunto importante de N é o conjunto N^*:

$$N = \{1, 2, 3, 4, 5, 6,...\} \Longrightarrow \text{zero foi excluído}$$

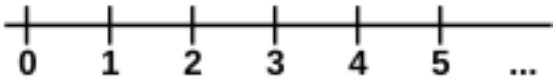

Figura 3.1: Demonstração de N sobre a reta real

Ordenando sobre uma reta, temos:

3.2 Conjunto dos Números Inteiros Z

$$Z = \{..., -3. -2, -1, 0, 1, 2, 3, ...\}$$

Além do N convém destacar os seguintes subconjuntos de Z:

- $Z^* = Z - \{0\}$
- Z_+ = Conjunto dos inteiros positivos
- Z_- = Conjunto dos inteiros negativos

Observe que $Z_+ = N$.

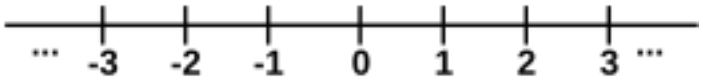

Figura 3.2: Demonstração de Z sobre a reta real

Ordenando Z sobre uma reta, temos:

3.3 Conjunto dos Números Racionais Q

Acrescentando as frações positivas e negativas aos números inteiros, teremos os núme ros racionais Q.

Então: $-2, -\frac{5}{4}, -1, -\frac{1}{3}, 0, \frac{3}{5}, 1, \frac{3}{2}$ por exemplo são números racionais. Todo número racional pode ser colocado na forma $\frac{a}{b}$, com $a \in Z$ e $b \in Z$ e b 6= 0.

Exemplo 1:

- $-2 = -\frac{2}{1} = -\frac{4}{2} = -\frac{6}{3}$
- $0 = \frac{0}{1} = \frac{0}{2} = \frac{0}{3}$
- $1 = \frac{1}{1} = \frac{2}{2} = \frac{3}{3}$

Assim podemos escrever:

$$Q = \left\{ x \mid x = \frac{a}{b}, \text{ com } a \in Z, b \in Z \text{ e } b \neq 0 \right\}$$

Consideremos a representação decimal de um número racional $\frac{a}{b}$, que se obtém dividindo-se *a* por *b*

1. $\frac{1}{2}$= 0, 5 $-\frac{5}{4}$= −1, 25 $\frac{75}{20}$ = 3, 75
   Estes exemplos referem-se aos decimais exatos ou finitos.

2. $\frac{1}{3}$= 0, 333... $\frac{7}{6}$= 1, 1666... $\frac{6}{7}$= 0, 857142857142...
   Estes exemplos referem-se aos decimais periódicos ou infinitos.

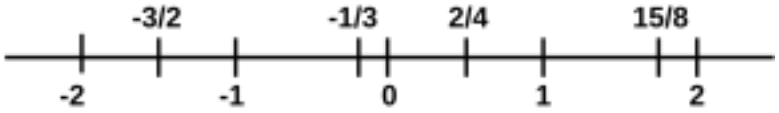

Figura 3.3: Reta real com números racionais Q.

Então todo decimal exato ou periódico pode ser representado na forma de um número racional $\frac{a}{b}$. Os números racionais podem ser expressos sobre a reta, como segue:

Observando o gráfico notamos que:

1. Entre dois inteiros nem sempre existe outro inteiro

2. Entre dois racionais sempre existe outro racional

3.4. Números Irracionais R−Q 27

3.4 Números Irracionais R−Q

Consideremos, por exemplo, os número $\sqrt{2}$ e $\sqrt{3}$, e vamos determinar sua representa ção decimal:

$$\sqrt{2} = 1,\ 14142135...$$

$$\sqrt{3} = 1,\ 73205080...$$

Observamos que existem decimais infinitos, não periódicos, as quais damos o nome de <u>números irracionais</u> que não podem ser escritos na forma $\frac{a}{b}$.

Um número irracional bastante conhecido é o número π = 3, 1415926535....

3.5 Exercícios Resolvidos

1. Assinale V ou F a cada uma das seguintes afirmações:

a) $-7 \in \mathbb{N}$:
• **Solução**: (F)

b) $\sqrt{2} \in \mathbb{Q}$:
• **Solução**: (F)

c) $4 \in \mathbb{Z}$:
• **Solução**:(V)

d) $-6 \in \mathbb{Q}$:
• **Solução**: (V)

e) $\sqrt{10} \in$ {irracionais}:
• **Solução**: (V)

f) $3\pi \in \mathbb{Q}$:
• **Solução**: (F)

g) $-\pi \in$ {irracionais}: • **Solução**: (V)

h) $\frac{1}{2} \in \mathbb{Z}$:
• **Solução**: (F)

i) $\sqrt{-5} \in \mathbb{R}-\mathbb{Q}$:
• **Solução**: (F)

j) $\sqrt{9} \in \mathbb{Q}$:
• **Solução**: (V)

k) $\sqrt[3]{8} \in \mathbb{N}$:
• **Solução**: (V)

l) 0, 16666... $\in \mathbb{Q}$: • **Solução**: (V)

m) 0, 202002000... $\in \mathbb{Q}$: • **Solução**: (V)

n) $\frac{q}{9} \in \mathbb{Q}$:
• **Solução**: (V)

o) 0, 010010001... $\in \mathbb{R}-\mathbb{Q}$: • **Solução**: (F)

p) $-2 \in \mathbb{Z}$:
• **Solução**: (V)

q) $\pi \in$ {irracionais}:
• **Solução**: (V)

r) $\pi^3 \in \mathbb{Q}$:
• **Solução**: (F)

3.6 Números Reais $\mathbb{R}$

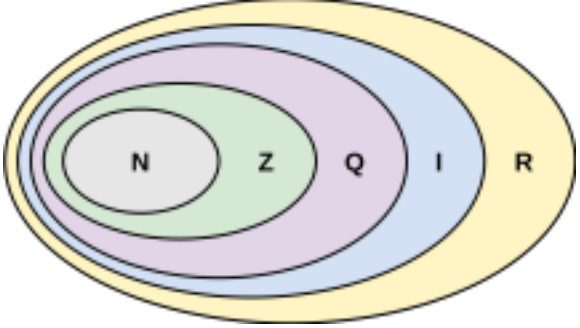

Dados $\mathbb{Q}$ e {irracionais}, define-se o conjunto dos números reais como: $\mathbb{R} = \mathbb{Q} \cup$ {irracionais} = {x | x é racional ou x é irracional} Assim, são números reais:

• Os N

• Os Z

• Os Q

• Os {irracionais} *indicados pela letra I no diagrama

Figura 3.4: Representação dos conjuntos numéricos

Como subconjuntos importantes de R temos: •

$R^* = R - \{0\}$

• R_+ = = Conjunto dos reais positivos • R_- = =

Conjunto dos reais negativos Logo

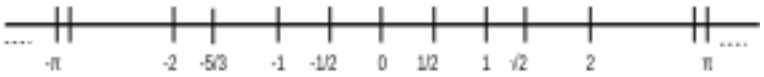

Figura 3.5: Representação da reta nos números reais

chegamos a representação da reta real:

3.7. Relação de ordem no conjunto R 29

3.7 Relação de ordem no conjunto R

Sejam dois números reais quaisquer *a* e *b*:

• Entre *a* e *b*, poderá ocorrer uma e somente uma das relações:

$$a = b \text{ ou } a > b \text{ ou } a < b$$

• $a \leq b$ (lê-se *a* menor ou igual a *b*)

• $a \geq b$ (lê-se *a* maior ou igual a *b*)

• Um número real c está entre a e b se e somente se $a < c$ e $c < b$. Podemos representar como: $a < c < b$.

3.8 Exercícios Propostos

1. Usando a notação de desigualdade, escreva as seguintes relações:

a) x está situado à direita de 10 na reta real:

b) y está situado entre −1 e 6 na reta real:

c) x está situado à esquerda de −2 na reta real:

d) z é um número positivo, ou seja, está situado à direita de 0 na reta real:

e) x está situado entre 2 e 7 na reta real:

f) x é um número negativo, ou seja, está situado à esquerda de 0 na reta real:

3.8.1 Solução dos Exercícios Propostos

1. a) $x > 10$ b) $-1 < y < 6$ c) $x < -2$ d) $z > 0$ e) $2 < x < 7$ f) $x < 0$

NOTAS DE AULA 4

Intervalos

Dados dois números reais a e b, com $a < b$, definimos:

a)

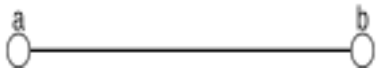

Figura 4.1: Representação gráfica para $]a,b[$

Intervalo aberto de extremos a,b é o conjunto:

$$]a,b[= \{x \in \mathbb{R} \mid a < x < b\}$$

b) Intervalo fechado de extremos a,b é o conjunto:

$$[a,b] = \{x \in \mathbb{R} \mid a \leq x \leq b\}$$

Figura 4.2: Representação gráfica para $[a,b]$

c) Intervalo fechado à esquerda (ou aberto à direita) de extremos a,b é o conjunto:

$$[a,b[= \{x \in \mathbb{R} \mid a \leq x < b\}$$

d) Intervalo fechado à direita (ou aberto à esquerda) de extremos a,b é o conjunto:

$$]a,b] = \{x \in \mathbb{R} \mid a < x \leq b\}$$

Figura 4.3: Representação gráfica para $[a,b[$

Figura 4.4: Representação gráfica para $]a,b]$

4.1 Exemplos

Exemplo 1: $]2, 5[= \{x \in \mathbb{R} \mid 2 < x < 5\}$, intervalo aberto

Exemplo 2: $[-1, 4] = \{x \in \mathbb{R} \mid -1 \leq x \leq 4\}$, intervalo fechado

Exemplo 3: $[\frac{2}{5}, 7[= \{x \in \mathbb{R} \mid \frac{2}{5} \leq x < 7\}$, intervalo fechado à esquerda

Exemplo 4: $]-\frac{1}{3}, \frac{p}{2}] = \{x \in \mathbb{R} \mid -\frac{1}{3} < x \leq \frac{p}{2}$, intervalo fechado à direita

Definimos como intervalos infinitos os seguintes subconjuntos de R, com sua re presentação na reta real:

1°. $\{x \in \mathrm{R} \mid x > a\} =]a, +\infty[$

Figura 4.5: Representação gráfica para $x > a$

2°. $\{x \in \mathrm{R} \mid x \geq a\} = [a, +\infty[$

Figura 4.6: Representação gráfica para $x \geq a$

3°. $\{x \in \mathrm{R} \mid x < a\} =]-\infty, a[$

Figura 4.7: Representação gráfica para $x < a$

4°. $\{x \in \mathrm{R} \mid x \leq a\} =]-\infty, a]$

Figura 4.8: Representação gráfica para $x \leq a$

5°. Logo, o intervalo $]-\infty, +\infty = \mathrm{R}$.

4.2 Sistema Cartesiano

Definição: É um sistema constituído por dois eixos, x e y, perpendiculares entre si. O

eixo x é denominado eixo das abscissas.
O eixo y é denominado eixo das ordenadas.
Estes eixos dividem o plano em quadrantes.

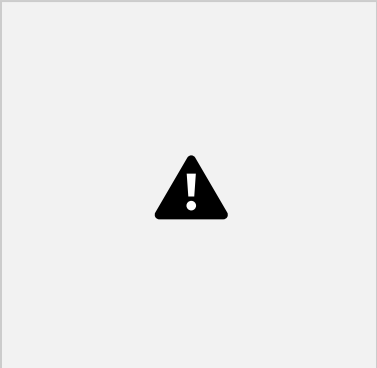

Figura 4.9: Demonstração do plano cartesiano com ponto P de coordenadas $(x, y) = (a,b)$

Exemplo 1: Localização no plano do ponto P com coordenadas $(x, y) = (a,b)$:

4.2.1 Par Ordenado

Definição: Para cada elemento a e cada elemento b, admitiremos a existência de um terceiro elemento (a,b) que denominamos par ordenado de modo que se tenha:

$$(a,b) = (c,d) \Leftrightarrow a = c \text{ e } b = d$$

Exemplos:

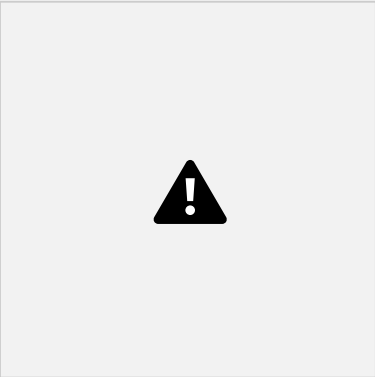

Figura 4.10: Localização dos pontos A, B, C e D no plano cartesiano

Exemplo 1: Localize os pontos no plano cartesiano:
$A(0, 2), B(0, -3), C(2, 5), D(-3, 4)$

Exemplo 2: Calcular x e y de modo que os pares ordenados $(x + y, x - y)$ e $(3, 5)$ sejam iguais:

Então:

$x + y = 3$ (I)

$x - y = 5$ (II) $2x = 8$ (I + II)

(4.1)

$x = 4$ (4.2)

Pela equação (I) ($x + y = 3$):

$4 + y = 3$

$y = 3 - 4$ (4.3)

$y = -1$

Então $(x + y, x - y) = (4-1, 4+1) = (3, 5)$.

4.3 Exercícios Propostos

1. Descrever, conforme a notação da teoria dos conjuntos, os seguintes intervalos:

   a) $[-1, 3]$

   b) $[0, 2[$

   c) $]-3, 4[$

   d) $]-\infty, 5[$

   e) $[1, +\infty[$

2. Utilizando a representação gráfica dos intervalos sobre a reta real, determinar $A \cap B$ e $A \cup B$, sendo $A = [0, 3]$ e $B = [1, 4]$

3. Descrever os seguintes conjuntos:

   a) $[0, 2] \cap [1, 3]$

   b) $[0, 2] \cap]1, 3[$

   c) $]-1, \frac{2}{3}[\cap]0, \frac{4}{3}[$

   d) $]-\infty, 2] \cap [0, +\infty[$

4. Determinar os seguintes conjuntos:

a) $[-1, 3] \cup [0, 4]$

b) $]-2, 1] \cup]0, 5[$

c) $[-1, 3] \cup [3, 5]$

d) $[-\frac{1}{2}, 0[\cup]-\frac{3}{2}, -\frac{1}{4}]$

5. Sendo A = [0, 5[e B =]1, 3[, determinar C^{B}_{A}

4.3.1 Solução dos Exercícios Propostos

1. a) $[-1, 3] = \{x \in R \mid -1 \leq x \leq 3\}$

b) $[0, 2[= \{x \in R \mid 0 \leq x < 2\}x$

c) $]-3, 4[= \{x \in R \mid -3 < x < 4\}$

d) $]-\infty, 5[= \{x \in R \mid x < 5\}$

e) $[1,+\infty[= \{x \in R \mid x \geq 1\}$

 2.

3. a)

b)

5.

Logo, $C^B_A = [0, 1] \cup [3, 5[$

NOTAS DE AULA 5

Produto Cartesiano

Definição: Sejam dois conjuntos <u>não vazios</u> A e B, denomina-se produto cartesiano de A por B o conjunto formado pelos pares ordenados nos quais o primeiro elemento pertence a A e o segundo elemento pertence a B.

$$A \times B = \{(x, y) \mid x \in A \text{ e } y \in B\}$$

Observações:

1. Se A = *;* ou B = *;* por definição: A×B = ;, isto é, A× *;* = *;* ou *;* ×B = *;*

2. Se A = B, podemos escrever o produto cartesiano A×A como A^2, isto é, A×A = A^2

3. Sendo A e B não vazios, temos A×B *6*= B× A. Ou seja, não há comutatividade

4. Se A e B são conjuntos finitos com *m* e *n* elementos respectivamente, então A×B é um conjunto finito com *m* ×*n* elementos

5. Se A ou B for infinito e nenhum deles for vazio, então A×B é um conjunto infinito

5.0.1 Exemplos

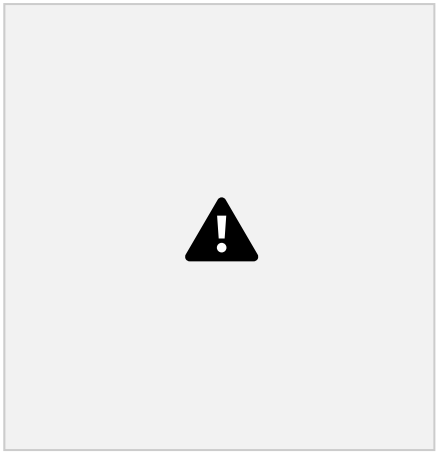

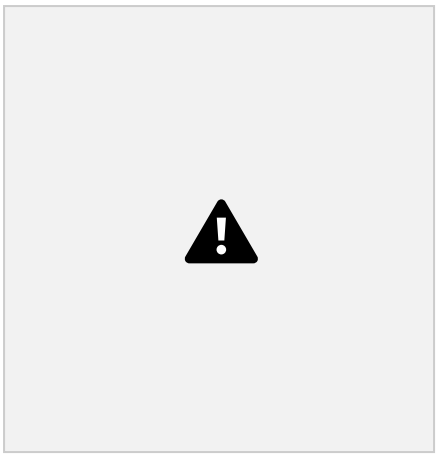

Exemplo 1: Se A = {1, 2, 3} e B = {1, 2} temos:
A×B = {1, 1, (1, 2), (2, 1), (2, 2), (3, 1), (3, 2)}

B× A = {(1, 1), (1, 2), (1, 3), (2, 1), (2, 2), (2, 3)}

As representações no plano cartesiano são as seguintes:

Figura 5.1: Representação de A×B Figura 5.2: Representação de B× A **Exemplo 2**: Se A = {x ∈ R | 1 ≤ x < 3 e B = {2}, logo A×B = {(x, 2)|x ∈ A e 2 ∈ B.

A representação gráfica de A×B dá como resultado o conjunto de pontos paralelo ao eixo x da figura abaixo:

Figura 5.3: Representação no plano cartesiano de $A \times B = \{(x, 2) \mid x \in A \text{ e } 2 \in B\}$

Exemplo 3: Se $A = \{x \in R \mid 1 \leq x \leq 3\}$ e $B = \{x \in R \mid 1 \leq x \leq 5\}$ temos $A \times B = \{(x, y) \in R^2 \mid 1 \leq x \leq 3 \text{ e } 1 \leq y \leq 5\}$.

Graficamente é representado por um retângulo, distinto do anterior:

Figura 5.4: Representação no plano cartesiano de $A \times B$

Observação: Como A e B são intervalos e produto cartesiano, neste caso será o conjunto dos pontos do plano hachurado na figura.

5.0.2 Exercícios Resolvidos

1. Dados $A = \{1,3,4\}$, $B = \{-2,1\}$ e $C = \{1,2\}$, determine e represente-os pelo gráfico cartesiano

   a) $A \times B$
      - **Solução**: $A \times B = \{(1,-2), (1, 1), (3,-2), (3, 1), (4,-2), (4, 1)\}$

   b) $B \times C$
      - **Solução**: $B \times C = \{(-2, 1), (-2, 2), (1, 1), (1, 2)\}$

   c) B^2
      - **Solução**: $B^2 = \{(-2,-2), (-2, 1), (1,-2), (1, 1)\}$

5.0.3 Exercícios Propostos

1. Dados os conjuntos $A = \{1, 2, 3\}$, $B = \{2, 4, 6\}$ e $C = \{1, 2\}$ determine:

   a) $A \times (B - C)$

   b) $B \times C^{C}{}_{A}$

   c) $(A - B) \times (A - C)$

 2. Dados os conjuntos:

$$A = \{x \in R \mid 1 \leq x \leq 3\}$$
$$B = \{x \in R \mid -2 \leq x \leq 2\}$$
$$C = \{x \in R \mid -4 \leq x \leq 1\}$$

Representar graficamente os produtos:

a) $A \times B$

b) $A \times C$

c) $B \times C$

d) $C \times B$

Solução dos Exercícios Propostos

1. a) {(1, 4), (1, 6), (2, 4), (2, 6), (3, 4), (3, 6)}

   b) {(2, 3), (4, 3), (6, 3)}

   c) {(1, 3), (3, 3)}

5.1 Número de Elementos do Produto Cartesiano

Observe:

- A = {0, 1, 2} ==⇒ n(A) = 3
- B = {2, 4} ==⇒ n(B) = 2
- A×B = {(0, 2), (0, 4), (1, 2), (1, 4), (2, 2), (2, 4)}

  ä A×B ==⇒ n(A×B) = 3.2 = 6

Logo:

$$n(A\times B) = n(A).n(B)$$

Exemplo 1: Sabendo que {(1,2),(4,2)} ⊂ A^2e $n(A^2)$ = 9, represente pelos elementos o conjunto A^2.

- **Solução**: A^2representa o quadrado do número de elementos de A, logo:

$$n(A^2) = [n(A)]^2 \Longrightarrow [n(A)]^2 = 9 \Longrightarrow n(A) = 3$$

Se A é um conjunto de 3 elementos, (1,2) ∈ A^2e (4,2) ∈ A^2, logo concluímos que A = {1, 2, 4}, sendo assim:

$$A^2 = A\times A = \{(1, 1), (1, 2), (1, 4), (2, 1), (2, 2), (2, 4), (4, 1), (4, 2), (4, 4)\}$$

Exercício: Se {(1,−2), (3, 0)} ⊂ A^2e $n(A^2)$ = 16, represente A^2 pelos seus elementos.

5.2 Relação Binária

Definição: Dados dois conjuntos A e B, chama-se relação binária de A em B todo sub

conjunto R de A×B:

$$R \text{ é uma relação binária de A em B} \Leftrightarrow R \subset A \times B$$

Se eventualmente os conjuntos A e B forem iguais, todo subconjunto de A × A é chamado de relação binária em A.

$$R \text{ é relação binária em A} \Leftrightarrow R \in A \times A$$

Nomenclatura:

- A, conjunto de partida da relação R
- B, conjunto de chegada ou contradomínio da relação R
- Quando o par $(x, y) \in R$, escrevemos xRy
- Quando o par $(x, y) \notin R$ escrevemos $x \not R y$.

5.2.1 Exemplos

Exemplo 1: Se A = {1,2,3,4,5} e B = {1,2,3,4} quais são os elementos da relação $R = \{(x, y) \mid x < y\}$ de A em B?

- **Solução**: Temos:

$$R = \{(1, 2), (1, 3), (1, 4), (2, 3), (2, 4), (3, 4)\}$$

Exemplo 2: Se A = {1,2,3,4,5} e B = {1,2,3,4,5,6} quais os elementos da relação binária R de A em B, assim definida: $xRy \Leftrightarrow y = x + 2$

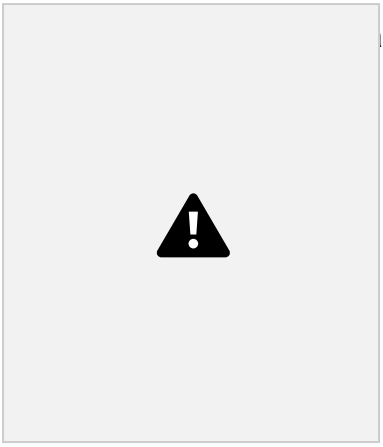

Figura 5.6: Domínio e imagem de R

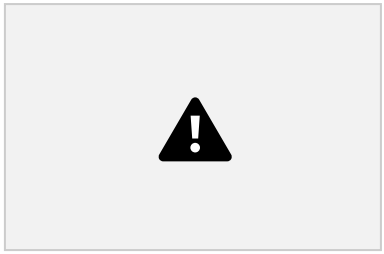

Figura 5.5: Representação de ARB

o: Fazem parte da relação todos os pares ordenados (x, y), tais que $x \in B$ tal que $y = x + 2$. Utilizando as representações gráficas, temos:

NOTAS DE AULA 6

Domínio e Imagem

Definição: Se R é uma relação de A em B

- Chama-se domínio de R o conjunto D de todos os primeiros elementos dos pares ordenados pertencentes a R.

$$x \in D \Leftrightarrow \exists\, y,\ y \in B \mid (x, y) \in R$$

- Chama-se imagem de R o conjunto I*m* de todos os segundo elementos dos pares ordenados pertencentes a R.

$$y \in Im \Leftrightarrow \exists\, x, x \in A \mid (x, y) \in R$$

Da definição, temos:

$$D \subset A \text{ e } Im \subset B$$

6.0.1 Exemplos

Exemplo 1: Se A = {0,2,3,4} e B = {1,2,3,4,5,6} qual é o domínio e imagem da relação R = $\{(x, y) \in A \times B \mid y \text{ é múltiplo de } x\}$

• **Solução**: Pelo esquema das flechas, notamos que D é o conjunto dos elementos de A, dos quais partem flechas e quem I*m* é o conjunto dos elementos de B aos quais chegam as flechas, logo:

R = {(2, 2), (2, 4), (2, 6), (3, 3), (3, 6), (4, 4)}

D = {2, 3, 4} e I*m* = {2, 3, 4, 6}

Exemplo 2: Se A = $\{x \in R \mid 1 \le x \le 3\}$ e B = $\{y \in R \mid 1 \le y \le 4\}$ qual o domínio e a imagem da relação R = $\{(x, y) \in A \times B \mid y = 2x\}$?

• **Solução**: Pela representação cartesiana temos:

$$D = \{x \in R \mid 1 \le x \le 2\} \text{ e}$$

$$Im = \{y \in R \mid 2 \le x \le 4\}$$

Figura 6.1: Representação de conjuntos para A×B

Figura 6.2: Representação cartesiana da relação R

6.0.2 Exercícios Resolvidos

1. Estabelecer o domínio(D) e a imagem(I*m*) das seguintes relações:

a) {(1, 1), (1, 3), (2, 4)}

D = {1, 2}
I*m* = {1, 3, 4}

b) © (2, 1), (1,−3), (5, p 2)ª

D = {1, 2, 5}
n
I*m* = 1, p 2º

−3,

c) © (1+ $\sqrt{2}$, 2), (1− $\sqrt{3}$, 1)ª

D = I*m* n n 1− $\sqrt{3}$º

= 1+ $\sqrt{2}$, 1, $\sqrt{2}$º

2. Sejam os conjuntos A = {−2,−1,0,1,2,3,4,5} e B = {−2,−1,0,1,2} e R a relação binária de A e B, definida por:

$$xRy \Leftrightarrow x = y^2$$

Pede-se:

a) Enumerar os pares ordenados de R

R = {(0, 0), (1,−1), (1, 1), (4,−2), (4, 2)}

b) Enumerar os elementos do domínio e imagem de R

D = {0, 1, 4}

Im = {−2,−1, 0, 1, 2}

c)

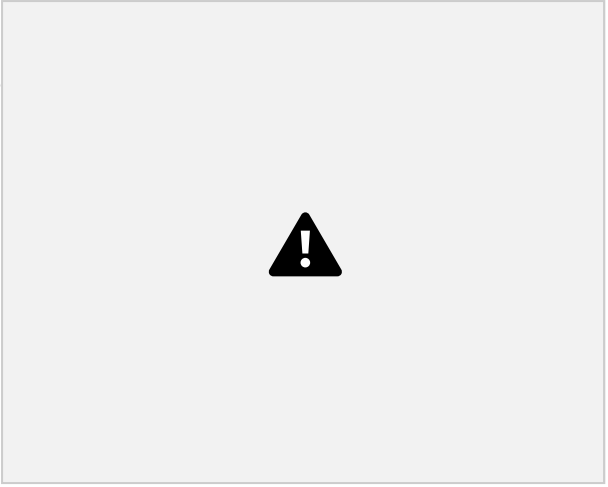

Fazer o gráfico cartes

y^2 x (x, y)

$(-2)^2$ 4 (4,−2)

$(-1)^2$ 1 (1,−1)

$(0)^2$ 0 (0, 0)

$(1)^2$ 1 (1, 1)

$(2)^2$ 4 (4, 2)

Figura 6.3: Representação gráfica da relação R entre os conjuntos A e B.

6.1 Relação Inversa

Definição: Seja uma relação binária R de A em B, consideramos o conjunto $R^{-1} = \{(y,x) \in B \times A \mid (x, y) \in R\}$

Como R^{-1}é um subconjunto de $B \times A$, então R^{-1}é uma relação binária de B em A a qual chamamos de relação inversa de R.

$$(y,x) \in R^{-1} \Leftrightarrow (x, y) \in R$$

Ou seja, da definição que R^{-1}é o conjunto dos pares ordenados obtidos à partir dos pares ordenados de R, invertendo-se a ordem dos termos em cada par.

6.1.1 Exemplos

Exemplo 1: Se A = {2,3,4,5} e B = {1,3,5,7}, quais são os elementos de R, sendo $R = \{(x, y) \in A \times B \mid x < y\}$ e de R^{-1}?

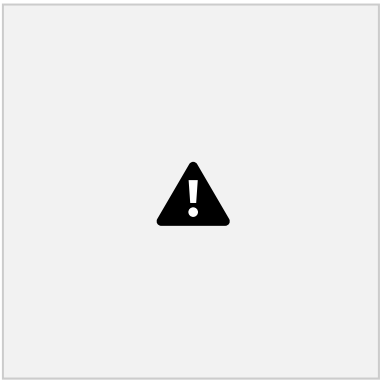

Figura 6.4: Esquema de flechas para ($x < y$)

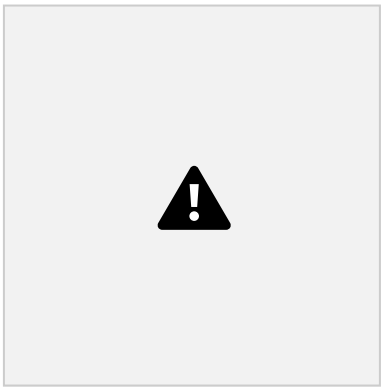

Figura 6.5: Esquema de flechas para ($y > x$)

- **Solução**:

$$R = \{(2, 3), (2, 5), (2, 7), (3, 5), (3, 7), (4, 5), (5, 7)\}$$
$$R^{-1} = \{(3, 2), (5, 2), (7, 2), (5, 3), (7, 3), (5, 4), (7, 5)\}$$

6.1.2 Propriedades

1. $D(R^{-1} = Im(R)$

2. $Im(R^{-1}) = D(R)$

3. $(R^{-1})^{-1} = R$

6.2 Funções

Definição: Dados dois conjuntos A e B não vazios, uma relação f de A em B recebe o nome de aplicação de A em B ou função definida em A com imagens em B, se e so mente se, para todo $x \in A$ existe um só $y \in B$, tal que $(x, y) \in f$.

$$f \text{ é aplicação de A em B} \Leftrightarrow (\forall x \in A, \exists y \in B \mid (x, y) \in f)$$

Com o auxílio do esquema de flechas, que condições deve satisfazer uma relação f de A em B para ser aplicação:

1. Todo $x \in A$ participe de pelo menos um par $(x, y) \in f$, isto é, todo elemento de A deve servir como ponto de partida de flecha

2. É necessário que cada elemento $x \in A$ participe de apenas um único par $(x, y) \in f$, isto é, cada elemento de A deve servir como ponto de partida de uma única flecha

1.

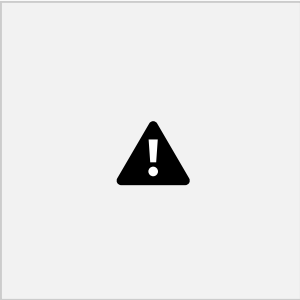

Se existir um elemento de A do qual não parta flecha alguma

2.

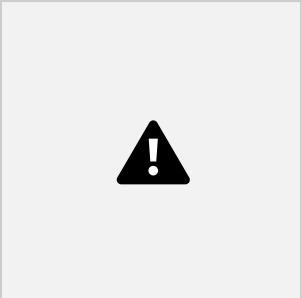

Se existir um elemento de A do qual partam 2 ou mais flechas

Observação: Uma relação *f* não é aplicação (ou função) se não satisfazer uma das condições acima.

NOTAS DE AULA 7

Polinômios

Definição: Um polinômio em *x* é qualquer expressão na forma

$$f(x) = a_0 + a_1x + a_2x^2 + ... + a_nx^n$$
$$f_1(x) = a_nx^n + a_{n-1}x^{n-1} + ... + a^x{}_1 + a_0$$

Onde *n* é um número inteiro não negativo e a_n *6*= 0. Os número $a_{n-1},...,a_1,a_0$ são números reais chamados <u>coeficientes</u>. O grau do polinômio é *n*. O coeficiente principal é a_n e a_0 é o termo independente.

7.1 Nomenclatura

Os polinômios com um, dois ou três termos são chamados monômios, binômios ou trinômios, respectivamente.

A forma padrão de um polinômio é com potências de *x* na <u>ordem crescente</u>.

Exemplo 1:

$$P(x) = x^4 - 3x^3 + 5x^2 - 3x + 2$$

Onde: $a_0 = 2$ (termo independente) ,$a_1 = 1$,$a_2 = 5$,
$a_3 = 3$ e $a_4 = 1$ tendo-se o grau do polinômio igual a 4.

Exemplo 2: Identifique os polinômios pelos termos que os compõe:

a) $3x$ = monômio

b) $5abc$ = monômio

c) $3x + y$ = binômio

d) $5ab + 3cd^2$ = binômio

e) $x^2 + 3x + 7$ = trinômio

f) $3ab + 4xy - 10y$ = trinômio

Observações: Os trinômios são compostos por três monômios (3 termos), separa dos por operação de soma ou subtração.

Chama-se valor numérico de f em x a imagem de x pela função f, assim como por exemplo, dado o polinômio:

$$f(x) = 2 + x + x^2 + 3x^3$$

Onde o valor de $x = 2$, então:

$$f(2) = 2+(2)+(2)^2 + 3(2)^3$$
$$f(2) = 2+2+4+24$$
$$f(2) = 32$$

Logo, a imagem de f no ponto $x = 2$ é 32.

Em particular, se x é um número real e f é um polinômio, tal que $f(x) = 0$ dizemos que x é "uma raiz"ou "um zero"de f. Por exemplo, os número -2 e -1 são raízes de:

$$f(x) = 2x + 3x^2 + x^3$$

pois:

$$f(-2) = 2(-2)+3(-2)^2 + (-2)^3 = 0$$
$$f(-1) = 2(-1)+3(-1)^2 + (-1)^3 = 0$$

7.2 Igualdade

Definição: Dizemos que dois polinômios f e g são igual (ou idênticos) quando assu mem valores numéricos iguais para todo $x \in \mathbb{R}$, ou seja:

$$f = g \Longrightarrow f(x) = g(x), \forall x \in \mathbb{R}$$

7.3 Exercícios Resolvidos

1. Quais das expressões abaixo representam um polinômio na variável x?

   a) $x^5 + x^3 + 2$, Sim

   b) $0x^4 + 0x^2$, Sim

c) 3, Sim

d) $x^{52} + 3x^2$, Não

e) $(\sqrt{x})^4 + x + 2$, Sim

f) $x^{\sqrt{x}} + x^2$, Não

g) x^{15}, Sim

h) $x + 2$, Sim

i) $x^2 + 2x + 3$, Sim

2. Dada a função polinomial

$$f(x) = x^3 + x^2 + x + 1$$

pede-se para calcular: $f(-3)$, $f(2x)$ e $f(f(-1))$

• **Solução**:
Temos que:

$$f(-3) = (-3)^3 + (-3)^2 + (-3) + 1 = -20$$

$$f(2x) = (2x)^3 + (2x)^2 + (2x) + 1 = 8x^3 + 4x^2 + 2x + 1$$

$$f(f(-1)) \Longrightarrow$$

$$f(-1) = (-1)^3 + (-1)^2 + (-1) + 1 = 0 \Longrightarrow$$

$$f(f(-1)) = f(0) = 1$$

7.4 Operações

7.4.1 Adição

Dados dois polinômios f e g , onde:

$$f = a_0 + a_1x + a_2x^2 + \ldots + a_nx^n = \sum_{i=0}^{n} X^n$$

$$g = b_0 + b_1x + b_2x^2 + \ldots + b_nx^n = \sum_{i=0}^{n} X^n$$

Chama-se soma de f com g o polinômio:

$a_i x^i$ $b_i x^j$

$$(f + g)(x) = (a_0 + b_0) + (a_1 + b_1)x + \ldots + (a_n + b_n)x^n$$

isto é: $(f + g)(x) = \sum_{i=0}^{n} (a_i + b_i)x^i$

Exemplo 1: Somar $f(x) = 4 + 3x + x^2$ e $g(x) = 5 + 3x^2 + x^4$:

$$f(x) = 0x^4 + 0x^3 + 1x^2 + 3x + 4$$
$$g(x) = 1x^4 + 0x^3 + 3x^2 + 0x + 5$$

$$(f + g)(x) = 1x^4 + 0x^3 + 4x^2 + 3x + 9$$

7.4.2 Substração

Dados dois polinômios f e g, segue pela definição anterior de adição, que: $(f - g)(x) = (a_0 - b_0) + (a_1 - b_1)x + \ldots + (a_n - b_n)x^n$

isto é: $(f - g)(x) = \sum_{i=0}^{n} (a_i - b_i)x^i$

7.4.3 Multiplicação

Dados dois polinômios f e g, onde:

$f = a_0 + a_1x + a_2x^2 + \ldots + a_nx^n = \sum^{n}$

$g = b_0 + b_1x + b_2x^2 + \ldots + b_nx^n = \sum^{n}$

polinômio:

$$a_i x^j b_i x^j$$

i=0

Chama-se produto $f.g$ o

$$(f.g)(x) = a_0b_0 + (a_0b_1 + a_1b_1)x + (a_2b_0 + a_1b_0 + a_0b_2)x^2 + ... + a_mb_nx^{m+n}$$

Exemplo 1:

1. Multiplicar $f(x) = 3x^3 + 2x + x$ e $g(x) = 6x^2 + 5x + 4$, temos:

$$(f.g)(x) = (3x^3 + 2x + x)(6x^2 + 5x + 4)$$
$$(f.g)(x) = 3x^3(6xš+5x + 4) + 2x(6x^2 + 5x + 4) + x(6x^2 + 5x + 4)$$
$$= 18x^5 + 15x^4 + 12x^3 + 12x^3 + 10x^2 + 8x + 6x^3 + 5x^2 + 4x$$
$$= 18x^5 + 15x^4 + 30x^3 + 15x^2 + 12x$$

NOTAS DE AULA 8

Polinômios - Continuação

Aviso: Estudar os dispositivos práticos 1 e 2 página 55F do livro Fundamentos de matemática elementar: Polinômios.

8.1 Propriedades

as operações seguem as propriedades:

1. Associativa: $f(g\,h) = (f\,g)h, \forall f, g, h \in \mathrm{P}$

2. Comutativa: $f\,g = g\,f, \forall f, g \in \mathrm{P}$

3. Elemento Neutro: $\exists\, en \in \mathrm{P} \mid f.en = f, \forall f \in \mathrm{P}$

4. Distributiva: $f(g + h) = f\,g + f\,h, \forall f, g, h \in \mathrm{P}$

8.2 Divisão

Definição: Dados dois polinômios f (dividendo) e g $6=$ 0 (divisor), dividir f por g é determinar dois outros polinômios q (quociente) e r (resto), de modo que se atenda as seguintes condições:

i) $q.g + r = f$

ii) $\delta r < \delta g$ (ou $r = 0$ para divisão exata)

Dividendo Divisor

Resto Quociente

Tabela 8.1: Método da chave para divisão de números reais e para polinômios

8.2.1 Método da Chave

O método da chave descreve o procedimento usado para divisões de números reais, ou seja:

Logo, para divisão de polinômios usando tal método, temos:

$$f(x) = 2x^3 - 7x^2 + 4x - 1 \text{ dividendo}$$

$$g(x) = x - 4 \text{ divisor}$$

Logo:

$$
\begin{array}{l}
\dagger\, 2x^{\dagger\, 3} - 7x^2 + 4x - 1 \;\; x - 4 \\
\qquad \times\, \times^{\times} \; -2x^3 + 8x^2 \; 2x^2 + x + 8 \\
x^2 + 4x - 1 \\
\dagger\, -x^{\dagger\, 2} + 4x \\
+\, 8^{+}\, x - 1 \\
\times\, -8^{\times}\, x + 32 \\
31
\end{array}
$$

Tabela 8.2: Divisão de polinômios f por g utilizando método da chave

Logo, a divisão de f por g nos dá $2x^2 + x + 8$ como coeficiente e resto $r = 31$. Neste tipo de divisão, r é um polinômio constante, pois:

$$\delta g = 1 \Longrightarrow \delta r = 0 \text{ ou } r = 0$$

Notemos, finalmente que:

$$
\begin{aligned}
f(4) &= 2(4)^3 - 7(4)^2 + 4(4) - 1 \\
&= 128 - 112 + 16 - 1 \\
&= 31 = r
\end{aligned}
$$

8.2.2 Exercícios Resolvidos

1. Dividir $f(x) = 3x^5 - 6x^4 + 13x^3 - 9x^2 + 11x - 1$ por $g(x) = x^2 - 2x + 3$. •
   Solução:
   Temos a operação dada por:

$$\dagger\ 3x^{\dagger 5} - 6x^4 + 13x^3 - 9x^2 + 11x - 1 \quad x^2 - 2x + 3$$

$$\times\ \times^{\times} \quad -3x^5 + 6x^4 - 9x^3 \quad 3x^3 + 4x - 1$$

$$\dagger\ 4x^{\dagger 3} - 9x^2 + 11x - 1$$

$$\times\ \times^{\times} \quad -4x^3 + 8x^2 - 12x$$

$$\dagger\ -x^{\dagger 2} - x - 1$$

$$x^2 - 2x + 3$$

$$-3x + 2$$

Com resultado:

$$\begin{array}{l} f(x) \\ g(x) = 3x^3 + 4x - 1 + \begin{array}{r} -3x + 2 \\ x^2 - 2x + 3 \end{array} \end{array}$$

2. Determinar a de modo que a divisão de $f(x) = x^4 - 2ax^3 + (a+2)x^2 + 3a + 1$ por $g(x) = x - 2$ apresente resto igual a 7.

• **Solução**:

Quando temos a divisão de um polinômio f com $\delta f \geq 1$, por um outro polinômio g com $\delta g = 1$, notamos que f aplicada à raiz de g, nos dá o resto da divisão de f po g. Assim:

$$\begin{aligned} g(x) &= x - 2 \\ 0 &= x - 2 \\ x &= 2 \Longrightarrow f(2) = 7 \end{aligned}$$

E assim:

$$\begin{aligned} (2)^4 - 2a(2)^3 + (a+2)(2)^2 + 3a + 1 &= 7 \\ 16 - 16a + 4a + 8 + 3a + 1 &= 7 \\ -9a + 25 &= 7 \end{aligned}$$

$$-9a = -18$$
$$a = \frac{18}{9}$$
$$a = 2$$

8.2.3 Exercícios Propostos

1. Dividir $f(x) = 2x^5 - 3x^4 + 4x^3 - 6x + 7$ por $g(x) = x^3 - x^2 + x - 1$

Solução dos Exercícios Propostos

1.

8.3 Produtos Notáveis

Os produtos notáveis obedecem a leis especiais de formação, e por isso sua utilização permite agilizar determinados tipos de cálculos que, pelas regras normais da multipli cação de expressões, ficariam mais longos. Os produtos notáveis apresentam-se em grande número e dão origem a um conjunto de identidades de grande aplicação.

8.3.1 Quadrado da soma de dois termos

Seja $a,b \in \mathbb{R}$, tais que:

$$(a+b)^2 = (a+b)(a+b) = a^2 + 2ab + b^2$$

8.3.2 Quadrado da diferença de dois termos

Seja $a,b \in \mathbb{R}$, tais que:

$$(a-b)^2 = (a-b)(a-b) = a^2 - 2ab + b^2$$

8.3.3 Cubo da soma de dois termos

Seja $a,b,c \in \mathbb{R}$, tais que:

$$(a+b)^3 = a^3 + 3a^2b + 3ab^2 + b^3$$

notemos que o número de termos é 4, pois obedecemos $n+1$, com $n = 3$ neste caso. O sinal de positivo se mantém e decrescemos a potência a partir do primeiro elemento a e

a partir do primeiro elemento b.

8.3.4 Cubo da diferença de dois termos

Seja $a,b \in \mathbb{R}$, tais que:

$$(a - b)^3 = a^3 - 3a^2b + 3ab^2 - b^3$$

8.3.5 Produto da soma pela diferença de dois termos

O produto da soma pela diferença dos mesmos dois termos é igual ao quadrado do primeiro termo menos o quadrado do segundo termo, ou seja:

$$(a + b)(a - b) = a^2 - b^2$$

8.3.6 Exemplos

Exemplo 1: $(x + 7)^2 = x^2 + 2x7 + 7^2 = x^2 + 14x + 49$

Exemplo 2: $(x - 4)^2 = x^2 + 2x4 + 4^2 = x^2 + 8x + 16$

Exemplo 3: $(x + 7)^3 = x^3 + 3x^2 7 + 3x7^2 + 7^3 = x^3 + 21x^2 + 147x + 343$

Exemplo 4: $(x - 4)^3 = x^3 - 3x^2 4 + 3x4^2 + 4^2 = x^3 - 12x^2 + 48x + 16$

Exemplo 5: $(x + 7)(x - 7) = x^2 - 7^2 = x^2 - 49$

8.4 Triângulo de Pascal

Para se obter a soma ou diferença de dois termos elevados à potências superiores, utilizamos um método prático chamado de triângulo de Pascal. Logo, segue:

Figura 8.1: Triângulo de Pascal

8.4.1 Exemplos de uso

Exemplo 1: $(a + b)^4 = a^4 + 4a^3b + 6a^2b^2 + 4ab^3 + b^4$

Exemplo 2: $(a - b)^5 = a^5 - 5a^4b + 10a^3b^2 - 10a^2b^3 + 5ab^4 + b^5$

Os produtos notáveis têm aplicação direta na fatoração para cálculo usando funções polinomiais.

NOTAS DE AULA 9

Funções e Não Funções

1. A relação de f de A em R, com $A = \{x \in R \mid -1 \leq x \leq 3\}$ é função pois toda reta vertical conduzida pelos pontos $x \in A$ encontra o gráfica de f num só ponto.

Figura 9.1: Demonstração de função *f*

2.

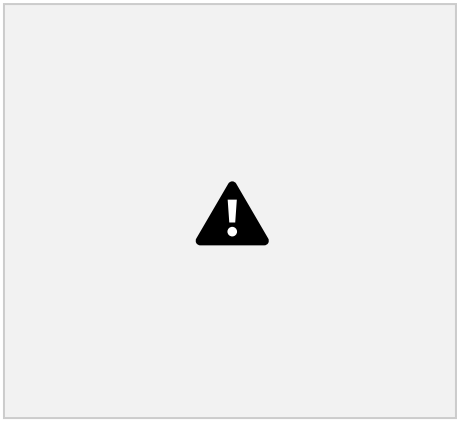

Figura 9.2: A = $\{x \in R \mid -2 \leq x \leq 2\}$

A relação *f* de A em R, onde A = $\{x \in R \mid -2 \leq x \leq 2\}$ não é função, pois há retas verticais que encontra o gráfico de *f* em 2 pontos.

3.

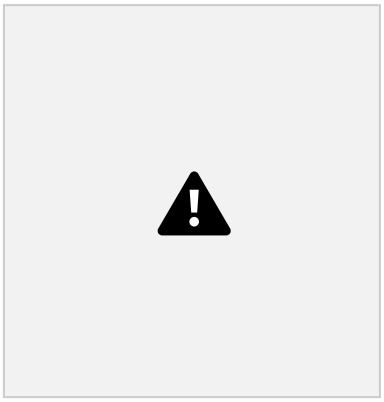

Figura 9.3: Função f de A em R

A função f de A em R, com A = $\{x \in R \mid 0 \leq x \leq 4\}$ não é função de A em R, pois a reta vertical conduzida pelo ponto (1,0) não encontra o gráfico de f. Se f fosse função de B em R, onde B = $\{x \in R \mid 2 \leq x \leq 4\}$ poderíamos observar uma função f.

9.1 Exercícios Resolvidos

1. Quais dos esquemas abaixo definem uma função de A = {0,1,2} em B = {−1,0,1,2}?

 a)

b)

c)

d)

• **Solução**: Esta é a alternativa cor reta, pois o conjunto de partida é A = {0,1,2} e o conjunto de che gada é B = {−1, 0, 1, 2}.

2. Quais das relações de R em R, cujos gráficos aparecem abaixo, são funções? Justifique.

 a) • **Solução**: É função. b) • **Solução**: Não é função. c) • **Solução**: Não é função. d) • **Solução**: É função.

 e) • **Solução**: É função. f)

• **Solução**: Não é função.

9.2 Notação de Funções

Existe uma sentença aberta $y = f(x)$ que expressa a lei mediante a qual dado $x \in A$ determina-se $y \in B$ tal que $(x, y) \in f$, então $f = \{(x, y) \mid x \in A, y \in B \text{ e } f(x) = y$ e significa que dados ons conjuntos A e B a função f tem a lei de correspondência $y = f(x)$. Indicando tal correspondência $y = f(x)$, temos:

$$f : A \mapsto B$$
$$x \mapsto f(x)$$

ou $f : A \xrightarrow{f} B$ $x \mapsto f(x)$

9.2.1 Exemplos

Exemplo 1: Associa $x \in A$ e $y \in B$ tal que $y = 2x$: • **Solução**:

$$f : A \mapsto B$$
$$x \mapsto 2x$$

Exemplo 2: A cada $x \in R$ e $y \in R$, associa $y = x^2$:

• **Solução**:

$$f : R \mapsto R$$
$$x \mapsto x^2$$

Exemplo 3: A cada $x \in R_+$ e $y \in R$ associa $y = \sqrt{x}$:
• **Solução**:

$$f : R_+ \mapsto R$$
$$x \mapsto \sqrt{x}$$

9.2.2 Exercícios Resolvidos

1. Seja a função:

$$f : \mathrm{R} \mathrel{7\!\!\rightarrow} \mathrm{R}$$
$$x \mathrel{7\!\!\rightarrow} 2x + 1$$

então calcule a imagem de 0 pela aplicação f.

$$f(0) = 2(0)+1$$
$$f(0) = 1$$

2. Qual a notação das seguintes funções de R em R:

a) f associa a cada número real ao seu oposto:

- **Solução**:

$$f : \mathrm{R} \mathrel{7\!\!\rightarrow} \mathrm{R}$$
$$x \mathrel{7\!\!\rightarrow} -x$$

b) g associa cada úmero real ao seu cubo:

- **Solução**:

$$g : \mathrm{R} \mathrel{7\!\!\rightarrow} \mathrm{R}$$
$$x \mathrel{7\!\!\rightarrow} x^3$$

9.2.3 Exercícios Propostos

1. Seja a função:

$$f : \mathrm{R} \mathrel{7\!\!\rightarrow} \mathrm{R}$$
$$x \mathrel{7\!\!\rightarrow} 2x + 1$$

então calcule a imagem de -2 pela aplicação de f.

2. Qual a notação das seguintes funções de R em R:

a) h associa a cada número real ao seu quadrado menos -1:

b) k associa a cada número real ao número 2:

Solução dos Exercícios Propostos

1.

$$\begin{aligned} f(-2) &= 2(-2)+1 \\ &= -4+1 \\ f(-2) &= -3 \end{aligned}$$

2. a)

$$\begin{aligned} h : \mathrm{R} &\mapsto \mathrm{R} \\ x &\mapsto x^2 - 1 \end{aligned}$$

b)

$$\begin{aligned} k : \mathrm{R} &\mapsto \mathrm{R} \\ x &\mapsto 2 \end{aligned}$$

9.3 Domínio e Imagem de Funções

Definição: Domínio é o conjunto D dos elementos $x \in$ A, para os quais $\exists\, y \in$ B | $(x, y) \in f$. Domínio é o conjunto de partida, D = A.

Imagem é o conjunto Im dos elementos $y \in$ B, para os quais $\exists\, x \in$ A | $(x, y) \in f$. Imagem é o subconjunto do contradomínio, logo notado por I$m \subset$ B.

Pela representação cartesiana, temos:

- D é o conjunto dos pontos da abscissa, tais que as retas verticais conduzidas por estes pontos interceptam o gráfico de f .

- Im é o conjunto dos pontos da ordenada, tais que as retas horizontais conduzidas por esses pontos interceptam o gráfico de f .

9.3.1 Exemplos

Exemplo 1: $D = \{x \in R \mid -2 \leq x \leq 1\}$ $Im = \{y \in R \mid 0 \leq y \leq 4\}$

Exemplo 2: D ∈ R | $-1 \leq y \leq 4$}

Exemplo 3: D = {$x \in$ R | x 6= 0}

Im = {$y \in$ R | $-2 < y < 0$ ou $1 < y < 2$}

Exemplo 4: D = {$x \in$ R | $-2 < x < 2$} Im = {1, 2}

9.3.2 Exercícios Propostos

1. Dar o domínio da seguintes funções reais:

a) $f(x) = 3x + 2$:

b) $f(x) = \frac{x-1}{x^2-4}$:

d) $f(x) = \sqrt[3]{2x-1}$:

e) $f(x) = \sqrt[3]{\frac{x+2}{x-3}}$:

c) $f(x) = \frac{1}{x+1}$

Solução dos Exercícios Propostos

1. a) $D(f) = \mathbb{R}$

b) $D(f) = \{x \in \mathbb{R} \mid x \neq 2\}$

c) $D(f) = \{x \in \mathbb{R} \mid x \geq 1\}$

f) $f(x) = \frac{1}{x+2}$

d) $D(f) = \mathbb{R}$

e) $D(f) = \mathbb{R} - \{3\}$ f) $D(f) = \mathbb{R} - \{-2\}$

NOTAS DE AULA 10

Função do Primeiro Grau

10.1 Função Constante

Definição: Uma aplicação de f de $\mathbb{R}$ em $\mathbb{R}$ recebe o nome de função constante, quando a cada elemento $x \in \mathbb{R}$ associa sempre o elemento $k \in \mathbb{R}$:

$$f : \mathbb{R} \mapsto \mathbb{R}$$
$$x \mapsto k$$

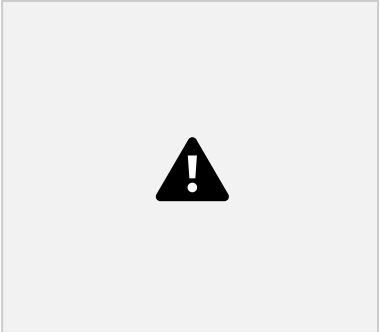

Figura 10.1: $Im = \{k\}$

O gráfico da função constante é uma reta passando pelo ponto $(0,k)$

10.1.1 Exemplos

Construir os gráficos das aplicações de R em R definida por:

Exemplo 1: $y = 3$

- **Solução**:

Exemplo 2: $y = -1$

- **Solução**:

10.2 Função Identidade

Definição: $f : \mathrm{R} \mapsto \mathrm{R}$ recebe o nome de função identidade quando cada elemento $x \in \mathrm{R}$, associa o próprio x, isto é:

$$f : \mathrm{R} \mapsto \mathrm{R}$$
$$x \mapsto x$$

O gráfico é uma reta que contém as bissetrizes de 1^oe 3° quadrantes:

10.3 Função Linear

Definição: $f : \mathrm{B} \mapsto \mathrm{R}$ recebe o nome de função linear quando a cada elemento $x \in \mathrm{R}$ associa o elemento de $ax \in \mathrm{R}$ dado:

$f : \mathbb{R} \mapsto \mathbb{R}$

$x \mapsto ax, a \neq 0$

Figura 10.2: $Im = \mathbb{R}$

10.3.1 Exemplos

Exemplo 1: Construir o gráfico da função $y = 2x$ considerando que dois pontos destintos determinam uma reta e, no caso da função linear, um dos pontos é a origem, logo basta atribuir a x u pondente $y = 2x$.

• **Solução**:

x	$2x$
0	0
1	2

Pelos pontos P(0, 0 e Q(1, 2), traçamos a reta PQ que é o gráfico da

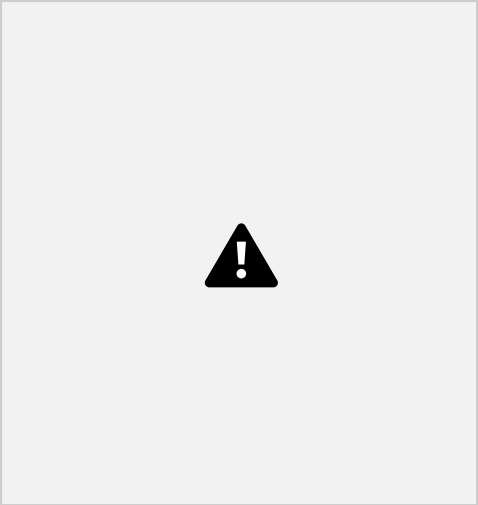

função. **Exemplo 2**: Construir o gráfico da função $y = -2x$. Logo, temos:

• **Solução**:

x	$2x$
0	0
1	−2

10.3.2 Exercícios Resolvidos

1. Construir o gráfico das funções de R em R

a)

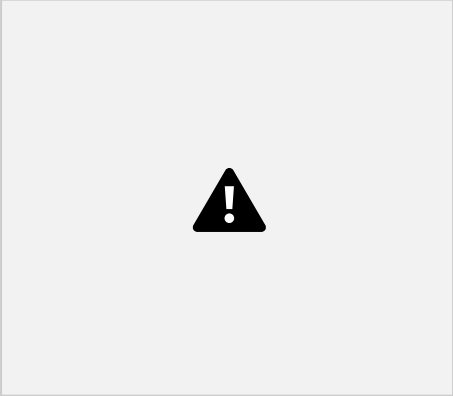

$y = 2$

• **Solução**:

b)

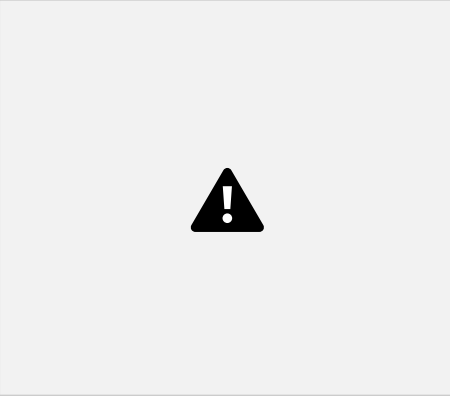

$y = \sqrt{2}$

• **Solução**:

10.3.3 Exercícios Propostos

1. Construir, num mesmo sistema cartesiano, so gráficos das funções

(a) $y = x$

(b) $b = 3x$

Solução dos Exercícios Propostos 1.

10.4 Função Afim

(c) $y = -x$ (d) $y = -3x$

Definição: $f : \mathbb{R} \mapsto \mathbb{R}$ recebe o nbome de função afim quando cada $x \in \mathbb{R}$ estiver a ssociado a um elemento $(ax + b) \in \mathbb{R}$, com $a \neq 0$, ou seja:

$$f : \mathbb{R} \mapsto \mathbb{R}$$
$$x \mapsto ax + b, a \neq 0$$

10.4.1 Exemplos

Exemplo 1: $y = 3x + 2$

- **Solução**: $a = 3$ e $b = 2$

Exemplo 2: $-2x + 1$

- **Solução**: $a = -2$ e $b = 1$

Exemplo 3: $y = x - 3$

- **Solução**: $a = 1$ e $b = -3$

Exemplo 4: $y = 4x$

- **Solução**: $a = 4$ e $b = 0$

10.4.2 Exercícios Propostos

1. Construir o gráfico cartesiano das funções de R em R:

a) $y = 2x - 1$

b) $y = x + 2$

c) $y = 3x + 2$

d) $y = \frac{2x-3}{2}$

2. Resolver analiticamente e graficamente o sistema de equações:

$$\begin{cases} x - y = -3 \text{ (I)} \\ 2x + 3y = 4 \text{ (II)} \end{cases}$$

Solução dos Exercícios Propostos

1. a) b)

c) d)

2. Temos duas maneiras distintas para resolução: a) por substituição e b) por adição. a) $x - y = -3 \Longrightarrow x = y - 3$. Substituindo em (II), temos:

$$2(y - 3) + 3y = 4$$

$$2y - 6 + 3y = 4$$

$$5y = 10$$
$$y = 2$$

Logo, substituindo $y = 2$ em (I), temos:

$$x - 2 = -3$$
$$x = -1$$

Assim $(x, y) = (-1, 2)$

b) Multiplicando-se (I) por 3 e somando-se as duas expressões termo a termo, obtemos:

$$\begin{cases} 3x - 3y = -9 \text{ (I)} \\ 2x + 3y = 4 \text{ (II)} \end{cases} \Longrightarrow 5x = -5$$

Então, substituindo-se $x = -1$ em (I) e/ou (II) temos:

$$\text{(I) } -1 - y = -3 \Longrightarrow -y = -2 \Longrightarrow y = 2$$
$$\text{(II) } 2(-1)+3y = 4 \Longrightarrow -2+3y = 4 \Longrightarrow 3y = 6 \Longrightarrow y = 2$$

Assim $(x, y) = (-1, 2)$

NOTAS DE AULA 11

Função do Primeiro Grau

11.1 Coeficientes da Função Afim

O coeficiente a da função $f(x) = ax+b$, é denominado coeficiente angular ou declividade da reta representada no plano cartesiano.

O coeficiente b da função $f(x) = ax + b$ é denominado coeficiente linear.

11.1.1 Exercícios Resolvidos

1. Obter a equação da reta que passa pelo ponto (1,3) e tem coeficiente angular igual a 2.

• **Solução**

A equação de interesse é $f(x) = ax + b$ ou $y = ax + b$. Se o coeficiente angular é 2, temos $a = 2$.

Substituindo-se $x = 1$, $y = 3$ e $a = 2$ em $y = ax + b$, temos:

$$3 = (2)(1)+b$$

$$b = 1$$

Logo, a equação procurada é:

$$y = 2x + 1$$

2. Obter a equação da reta que passa pelo ponto $(-2,4)$ e tem coeficiente angular ingual a -3.

• **Solução**

Se $x = -2$, $y = 4$ e $a = -3$, logo $f(x) = ax + b$ ou $y = ax + b$ é gual a: 4

$$= (-3)(-2)+b$$

$$b = -2$$

Logo, a equação procurada é:

$$y = -3x - 2$$

3. Obter a equação da reta que passa pelo ponto $(-2,1)$ e tem coeficiente linear igual a 4.

• **Solução**

Tendo-se $y = ax + b$, logo $x = -2$, $y = 1$ e $b = 4$ nos dando:

$$1 = a(-2)-4$$

$$a = \frac{3}{2}$$

E assim:

Função Afim

$$y = \frac{3}{2}x + 4$$

11.2 Zero da

O zero de uma função é todo ponto x, onde a função é nula, ou seja, a imagem no ponto x é igual a zero.

$$x \text{ é zero de } y = f(x) \Leftrightarrow f(x) = 0$$

Logo, para determinarmos o zero da função afim, basta resolver a equação do primeiro grau:

$$ax + b = 0$$

Que apresenta uma única solução dada por:

$$x = -\frac{b}{a}$$

De fato, resolvendo a equação, temos:

$$ax + b = 0 \overset{a6=0}{\longleftrightarrow} ax = -b$$

$$x = -\frac{b}{a}$$

Exemplo 1