班级：_____ 学号：_____ 姓名：_____

封 线 内 不 要 答 题

九年级上册达标检测卷

（时间：90 分钟　分数：80 分）

一、单项选择题（本大题共 40 小题，每小题 1 分，共 40 分。在每小题给出的四个选项中，只有一项是符合题目要求的）

1. 在小组合作学习中，各小组选出的“解说员”向全班同学介绍本组所选专题的相关资料。有一组的解说员展示搜集的材料如下面方框所示。请你判断其所选的专题是（　　）

> 1. 位于非洲东北部的尼罗河流域。
> 2. 有著名的狮身人面像、金字塔。
> 3. 其最高统治者称“法老”。

A. 古代印度　B. 古代埃及　C. 古巴比伦　D. 古代希腊

2. 文明的发祥总是和河流密切相关。西亚的中心地带荒凉而干旱，这片漫无边际的沙漠，如今看来毫无生气，可它却拥有多个“世界之最”：最早建立的城市、最早的成文法典、最早的文字甚至最早的药典等。苏美尔人、阿卡德人、巴比伦人、亚述人及迦勒底人共同创造了这一古老、辉煌的文明。孕育这一文明的是（　　）

A. 尼罗河流域　　B. 两河流域
C. 印度河流域　　D. 黄河流域

3.

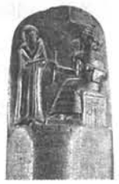

右图所示石碑（局部）刻有“此为确立真正福祉及仁政于国内的常胜之王汉谟拉比所制定的公正的法律”等文字。下列有关该石碑文字内容的叙述正确的是（　　）

A. 反映了古代埃及建造金字塔的情况
B. 反映了公元前 18 世纪古巴比伦王国的社会面貌
C. 反映了古代印度严格的等级制度
D. 证明了古代雅典城邦民主政治发展到顶峰

4. 它有曲折的海岸线，商品经济发达，海外贸易繁荣，拥有众多小国寡民的城邦，被誉为“西方文明的摇篮”。它是（　　）

A. 古巴比伦　　B. 古代希腊
C. 古代罗马　　D. 古代印度

5. 假如你穿越时空隧道，来到公元前 5 世纪的希腊雅典，可能遇到的场景是（　　）

A. 观看用楔形文字刻制的法典
B. 国王任命陪审法庭官员
C. 妇女参与公民大会的表决
D. 公民大会决策重大事务

6. 成年男性公民格瓦达和妹妹玛利亚住在伯里克利时代雅典一小村庄，他们最有可能的经历是（　　）

A. 格瓦达因家庭贫困被禁止参加公民大会
B. 玛利亚参加公民大会期间，格瓦达独自处理农活
C. 格瓦达因担任政府公职获得津贴
D. 两人一起参与国家议事

7. 他是西方有史以来最伟大的领袖人物之一，曾经统一了战乱不断的希腊诸邦，并征服了埃及、波斯和许多其他王国，足迹远达印度。在他统治下，诞生了一种混合着希腊和东方因素的新文明。他的传奇故事多次被搬上银幕。他是（　　）

A. 伯里克利　　B. 屋大维
C. 亚历山大　　D. 凯撒

8. 暴力冲突是不同地区文明交流的形式之一。公元前 4 世纪，通过这种方式，希腊文化传播到东方。这一时期，担当希腊文化传播“使者”的是（　　）

A. 罗马帝国　　B. 罗马共和国
C. 波斯帝国　　D. 亚历山大帝国

9. 下列有关《十二铜表法》的叙述不正确的是（　　）

A. 颁布于公元前 450 年左右
B. 因这部法律刻在十二块青铜板上，所以被称为《十二铜表法》
C. 内容涉及诉讼程序、所有权和债务权、宗教法等
D. 是迄今已知世界上第一部较为完整的成文法典

10. 从“征服意大利半岛”“布匿战争”“称霸地中海地区”“凯撒夺取政权”这些关键词中提炼出的学习主题是（　　）

A. 希腊文明的繁荣
B. 罗马共和国的统治
C. 两河流域古老文明的兴起
D. 雅典的奴隶制民主政治

11. 西罗马帝国灭亡前后，日耳曼人在西欧建立了“蛮族王国”，其中最为强大的是（　　）

A. 马其顿王国　　B. 法兰克王国
C. 波斯帝国　　D. 孔雀王朝

12. 克洛维保留了原来罗马大地主的土地，把原属罗马国有的土地和无主土地赐给教会和部下。从而取得的支持有（　　）

①罗马教会　②信基督教的高卢罗马人　③所有日耳曼人　④部下

A. ①②③　B. ①②④　C. ①③④　D. ②③④

13. 克洛维统治时期，法兰克王国不断扩张。到他去世时，法兰克王国的版图已经延伸至（　　）

①高卢南部地区　②不列颠　③莱茵河以东至多瑙河之间的大部分地区　④北部意大利

A. ①②　B. ①④　C. ①③　D. ②④

14. 有关西欧封建制度中封君、封臣间权利与义务的叙述不正确的是（　　）

A. 封臣对封君要忠诚，在封君需要的时候，无偿地为封君服兵役、提供金钱等
B. 封君对封臣无义务，封君能任意侵害封臣的荣誉、人身和财产安全
C. 当封臣受到外来攻击时，封君必须提供保护
D. 封君与封臣的关系有着严格的等级性，而且权利、义务交织在一起，带有一定的契约意义

15. 7 世纪法兰克王国一份文件中这样写道：“我，某某，委身于尊贵的领主某某……你应该用食物或衣物帮助我或救助我，相应地，我服侍你并当之无愧地获得你的帮助。”以上材料显示出中世纪西欧封建制度下“我”与“领主”的关系（　　）

A. 以土地的封赐为纽带　　B. 有一定的契约意义
C. 建立在道德的基础上　　D. 受法律保护

16. 假如你是生活在 10 世纪某个时期的一家庄园的农奴，那么下面叙述的生活场景中，你最不可能遇到的是（　　）

A. 在领主的“直领地”上每周无偿劳动 3 天
B. 庄园周围的“共用地”，全体佃户都可以放牧，按照规定共同使用
C. 自己需要的生活物品均可以自己在家里生产，如磨面粉
D. 和庄园领主或其他农奴发生诉讼纠纷，经庄园法庭审理

17. 中古西欧城市的兴起，不仅表现在经济上的繁荣，更重要的还在于政治权利的获得，富庶城市的居民要求当地领主允许他们自己管理城市的事务。这里的“政治权利”是指（　　）

A. 城市自治权　　B. 人身自由权
C. 特许经营权　　D. 男女平等权

18. 从 7 世纪起，为了抵御外族的入侵，拜占庭帝国皇帝采取的措施不包括（　　）

A. 把帝国的行省改为军区
B. 把自由农民编入军队
C. 军事将领成为地方的行政长官
D. 求助于奥斯曼土耳其人的军事援助

19. 1453 年 4 月，一支外族军队向君士坦丁堡发起猛攻，守城军民腹背受敌，终因寡不敌众，城市陷落，千年古都惨遭洗劫。这支外族军队是（　　）

A. 蒙古骑兵
B. 奥斯曼帝国军队
C. 西欧封建主组建的十字军
D. 亚历山大东征军队

20. 自 645 年孝德天皇使用“大化”年号以来，日本天皇使用过的年号有 200 多个，出自中国 100 多部典籍，如《尚书》《周易》《诗经》等，也有从其他著作中选用的与儒家政治思想有关的字样。以上内容最能说明的是（　　）

A. 中国隋唐制度对日本有重大的影响
B. 中国传统文化对日本有着重大的影响
C. 日本天皇年号的确定完全出自中国的典籍
D. 中国传统文化对世界各国的影响极大

21. 645 年 6 月，在日本皇宫里上演了刀光剑影、血溅宫廷的一幕，正是这次改革派发动的宫廷政变，掀开了日本历史新的一页。“改革派”掀开“新的一页”指的是（　　）

A.《汉谟拉比法典》的制定
B. 大化改新的实行
C. 奴隶主民主政治的建立
D. 种姓制度的建立

22. 有几位日本学生围绕大化改新的时间发生了争论，请你告诉学生，大化改新开始的时间是（　　）

A.1 世纪前后　　B.6 世纪末

C.646 年　　D.1192 年

23. 宗教是人类社会发展到一定历史阶段的文化现象，属于社会意识形态范畴。根据以下信息判断，它是哪一宗教（　　）

①创立者是穆罕默德　②它对阿拉伯半岛的统一起了促进作用

A. 佛教　B. 道教　C. 基督教　D. 伊斯兰教

24. 列表比较同类知识是学习历史的重要方法。观察下表，符合表格中空白处的正确选项是（　　）

姓名	国籍	作品
但丁	意大利	
莎士比亚	英国	《罗密欧与朱丽叶》

A.《蒙娜丽莎》　B.《神曲》

C.《哈姆雷特》　D.《最后的晚餐》

25.

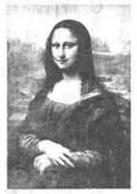

右图是英国著名画家达·芬奇的代表作《蒙娜丽莎》，他创作的这一人物形象充分体现了人文主义精神。以上对这幅世界名画的介绍，错误的一项是（　　）

A. 名画的作者

B. 作者的国籍

C. 画作的名称

D. 画作所体现的核心思想

26. 有学者认为，在 15、16 世纪人类对世界的认识空前扩展之前，当时历史学家所知道的世界，远非 16 世纪以后人们所知道的世界。据此推断，人们对世界认识的变化主要得益于（　　）

A. 郑和下西洋　B. 文艺复兴

C. 新航路开辟　D. 三角贸易

27. 在 16 世纪和 17 世纪，由于地理上的发现而在商业上发生的并迅速促进了商人资本发展的大革命，是促进封建生产方式向资本主义生产方式过渡的一个主要因素。材料主要强调新航路开辟（　　）

A. 促进资本主义的发展

B. 推动欧洲思想文化的繁荣

C. 成功探寻前往东方的航路

D. 使世界开始连成一个整体

28. 联合国教科文组织曾宣布，每年 8 月 23 日为“废除奴隶贸易国际纪念日”。15 世纪起，欧洲殖民者就在进行着罪恶的奴隶贸易。下列表述正确的是（　　）

A. 最早进行这一贸易的是英国人

B. 它使非洲丧失了大量精壮劳力

C. 它为非洲输送了大量劳动力

D. 它给印第安人带来了巨大的财富

29.

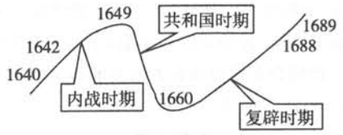

下图反映了近代某一国家资产阶级革命的发展状况。这一革命使该国（　　）

A. 成为了亚洲强国　B. 取得了民族独立

C. 走上了殖民道路　D. 确立了君主立宪制

30.“对于中国来说，这场战争是一块界碑。它铭刻了中世纪古老的社会在炮口逼迫下走入近代的最初一步。”而早在“这场战争”发生前的 200 年，此时的西方国家（　　）

A. 第一次工业革命完成　B. 启蒙运动达到高潮

C. 美国确立了共和体制　D. 英国开始资产阶级革命

31.“人人生而平等，他们都从他们的‘造物主’那边被赋予了某些不可转让的权利，其中包括生命权、自由权和追求幸福的权利。为了保障这些权利，所以才在人们中间成立政府。”以上材料出自（　　）

A.《独立宣言》　B.《权利法案》

C.《人权宣言》　D.《共产党宣言》

32.“正是这个设计……使这个稚嫩的国家在草莽中崛起，迅速成为也许你不喜欢但却不能轻视的超级大国。这样一个精巧的设计，在 200 多年前由一群蛮荒大陆上的‘乡巴佬’创造出来，实在是令人惊叹不已。”材料中的精巧设计是指（　　）

A. 英国的《权利法案》　B. 美国 1787 年宪法

C. 法国的《人权宣言》　D. 英国的《大宪章》

33.《人权宣言》强调“财产权是人神圣不可侵犯的权利”。其中的“人”主要指（　　）

A. 资产阶级　B. 工人阶级

C. 农民阶级　D. 奴隶

34. 在英国、美国、法国早期资产阶级革命的过程中出现过一些法律性质的文献，其中标志着资产阶级民主政治体制在本国正式确立的是（　　）

①英国《权利法案》　②美国《独立宣言》　③美国 1787 年宪法　④法国《人权宣言》

A. ①③　B. ②④　C. ①④　D. ③④

35.《马赛曲》（法国国歌）是法国资产阶级革命期间，面对欧洲国家的侵略谱写的一首歌曲。结合有关史实，你认为下列属于其歌词的是（　　）

A. 祝她万寿无疆，神佑女王！

B. 把我们的血肉，筑成我们新的长城！

C. 这就是星条旗，愿它永远飘扬！

D. 专制在压迫……公民们，武装起来！

36.

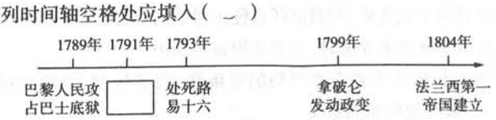

下列时间轴空格处应填入（　　）

A. 召开三级会议　B. 制定宪法

C. 通过《人权宣言》　D. 制定法典

37. 马克思说：“市场总是在扩大，需求总是在增加。甚至工场手工业也不能满足需要了。于是，蒸汽和机器引起了工业生产的革命。”以上材料说的是工业革命的（　　）

A. 条件　B. 进程

C. 影响　D. 局限性

38. 广义的“革命”是用暴力使一个时代向另一个时代巨变的方式。下列改变了社会性质并取得成功的革命有（　　）

①英国资产阶级革命　②美国独立战争　③法国大革命　④工业革命

A. ①②③④　B. ①②③

C. ②③④　D. ①③④

39. 加里斯特·琼斯教授指出，《共产党宣言》虽然出版于 1848 年，但我们现在经常谈到的全球化、裁员、跨国公司……这些内容在书中都能找到，它有令人惊讶的现实意义，任何其他文献都没有这个力量。1848 年《共产党宣言》的发表（　　）

A. 标志着马克思主义的诞生

B. 标志着第一国际的成立

C. 标志着巴黎公社的成立

D. 标志着正义者同盟的成立

40. 第一国际是在欧洲工人运动和民主运动重新高涨的形势下产生的，有关第一国际的叙述正确的是（　　）

① 1864 年，英国、法国、德国等国的工人代表联合起来成立　②成立后，在各国建立支部，努力把各国工人阶级的斗争联合起来　③第一国际支持巴黎公社运动

A. ①②　B. ②③

C. ①③　D. ①②③

二、材料解析题（本大题共 4 小题，共 40 分）

41.（10 分）卢梭说：“法律既不是铭刻在大理石上，也不是铭刻在铜表上，而是铭刻在公民们的内心里。”法律信仰是人类走向法治和秩序的必由之路。阅读材料，回答问题。

材料一　法典严格保护奴隶主的利益，规定：奴隶打自由民的嘴巴或不承认自己的主人，要处以割耳之刑。法典中有许多关于租赁、雇佣、交换、借贷等方面的规定。

材料二　伯里克利时期雅典相关人群及人数统计表

人群	自由民（含妇女和儿童）	奴隶	梅迪克（外邦人）	公民（成年男子）	出席公民大会的公民
人数	168 000 人	200 000 人	32 000 人	约 40 000 人	约 3 000 人

材料三　公元前 450 年左右，罗马颁布了成文法。该法使量刑定罪有了文字依据，在一定程度上遏制了贵族对法律的曲解和滥用。

材料四　查士丁尼认为旧有法典过于庞杂，必须整理完善，才能成为臣民永久恪守的行为规范。在新法典的编纂过程中，他自始至终十分关注，还亲自参加讨论，裁断分歧。后世以他的名字命名这部法典，他当之无愧。

弥封线

班级：_____ 学号：_____ 姓名：_____

封 线 内 不 要 答 题

(1)材料一是对哪部法律的描述？（1分）该法典在法制史上有何地位？（1分）

(2)依据材料二，指出雅典民主政治的主要特点是什么？（2分）

(3)材料三是对哪部法律的描述？（1分）该法律的地位如何？（1分）

(4)根据材料四并结合所学知识回答，查士丁尼命人编写法典的目的是什么？（2分）

(5)结合上述材料，你认为上述法典在本质上的共同之处是什么？（2分）

42.（10分）阅读材料，回答问题。

材料一 马克思说："租地农场主成了这种农业工人的实际指挥官，成了他们剩余劳动力的实际剥削者，而土地所有者现在只和这种资本主义租地农场主发生直接关系，而是单纯的货币关系和契约关系。"

材料二 手工工场可分为分散的手工工场（即简单协作）和集中的手工工场（即工场手工业）两个阶段。简单协作没有改变手工业的劳动工具和操作方法，仅是在同一资本家指挥下协同劳动，工场手工业是资本主义生产，它是手工业生产向资本主义机器大工业过渡的准备阶段。

(1)根据材料一并结合所学知识，指出租地农场是如何出现的？（2分）租地农场主和农业工人之间是一种什么关系？（2分）

(2)材料二中，集中的手工工场里雇主和工人之间形成的是哪种关系？（2分）这种生产方式有何进步性？（2分）

(3)综合上述材料并结合所学知识，谈谈西欧资本主义的产生有何影响。（2分）

中考档案 初中同步学案导学 历史 九年级

43.（9分）阅读材料，回答问题。

材料 19世纪的一个英国人，18世纪的一个美国人和法国人，在进入天堂后回忆自己生前的经历。

A：你们知道吗？我的国家那时候存在着许多不公平的现象，整个国家的人被分成三个等级，前两个等级享有特权，我被分到第三等级，后来还是我们第三等级的人经过斗争取得了自由。

B：你们国家比我们国家好多了，我们国家根本就是一个典型的君主专制国家，国王说他是代表上帝来统治我们的，最后我们把他送上了断头台。

C：我比你们幸运一些，我们国家没有国王，但你们中间一个国家的国王却在我们国家发号施令，还企图镇压我们的反抗，结果在我们总司令的领导下通过斗争，赶走了发号施令者，取得了国家的独立，建立起了立法、行政、司法三权分立的国家。

（1）A是哪国人？（1分）该国人民在争取自由的革命中颁布了什么文献以维护自身的权益？（1分）

（2）B所在国家人民发动革命的标志是什么？（1分）该国在革命后建立起什么政治制度？（1分）

（3）C所说的"总司令"是谁？（1分）立法、行政、司法三权分立学说是哪一启蒙思想家提出的？（1分）

（4）A、B、C三人所在国家进行的斗争有何共同点？（3分）

44.（11分）思想、制度、器物的变革是西方近代社会的主旋律。14世纪至20世纪初，是世界各国向近代化迈进的时期，那也是一个群星璀璨、风起云涌的时期。阅读下列材料，回答问题。

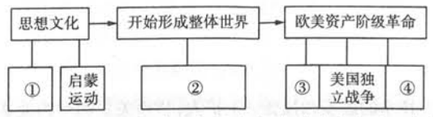

材料一 如下图

材料二 如果把1688年前后的历史变化联系起来看，谁也无法否认它是英国政治制度史上的一次以政变为形式的革命，而且视野拉的越长，其革命性就越明显。

材料三 在北美独立战争中，著名的资产阶级革命家、杰出的军事统帅华盛顿指挥大陆军与英军进行了艰苦的战斗，为独立战争的胜利作出了重要的贡献。

（1）构建知识结构是我们学习历史的一项基本技能。材料一是某同学根据14—19世纪西方世界所发生的重大历史事件所做的有关西方近代化历程的示意图，请你帮助他完成未填写的内容。（2分）

（2）材料二中"一次以政变为形式的革命"后英国确立了什么政治制度？（1分）这个制度是通过哪一部法律文献加以确立的？（1分）

（3）据材料三及所学知识，指出北美独立战争的性质。（1分）

（4）结合上述材料及所学知识，请你围绕"社会变革与国家发展"，自拟标题，自定主题，写一篇小论文。要求：史论结合，主题鲜明，条理清楚，语言流畅，富有历史特色和时代信息，不少于200字。（6分）

答：要点提示：社会变革是社会发展的前提；社会发展反过来促进社会变革。（符合题意即可）

弥封线