Evoluzione della popolazione straniera a Milano

Gatti Gabriele 01597A Amighetti Lorenzo MATRICOLA LORE

April 18, 2025

1 Introduzione

Attraverso i seguenti grafici è possibile avere una migliore comprensione dell'andamento demografico della popolazione straniera nella città di Milano.

2 Quanti sono gli stranieri in assoluto?

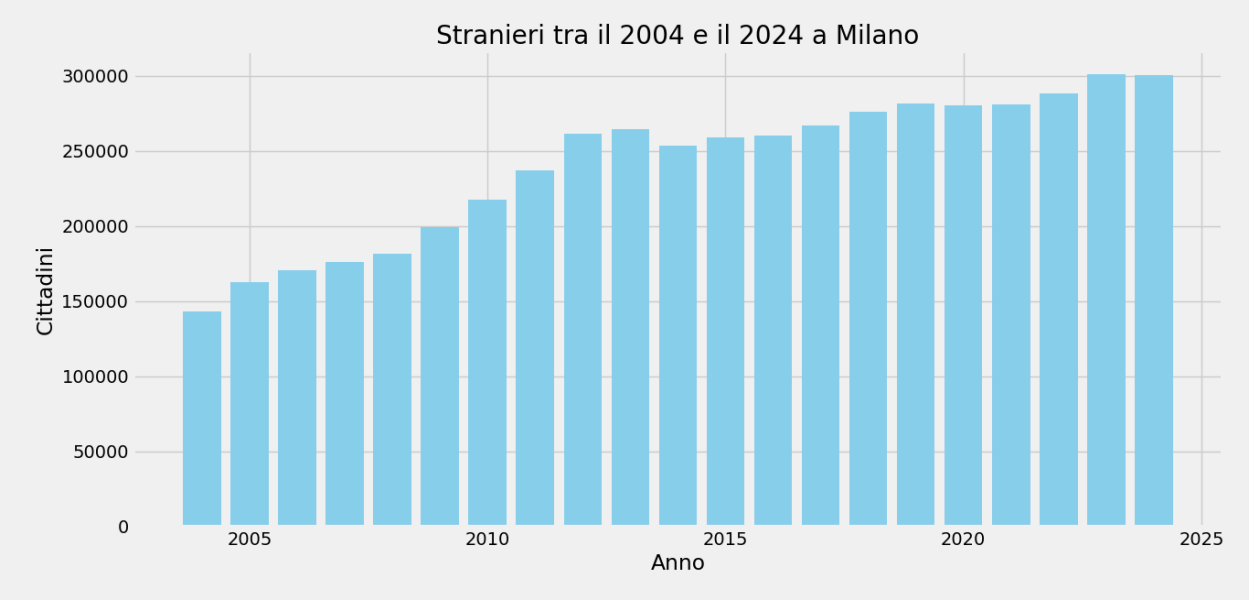

Figure 1: Crescita della popolazione straniera negli ultimi 20 anni (2004-2024).

Come si può notare dal grafico, la popolazione straniera è praticamente raddoppiata rispetto a 20 anni fa, arrivando a contare circa 300 mila unità. Si noti però come la sua crescita non sia costante, infatti nei primi dieci anni si è avuto un incremento di circa 100 mila persone, mentre negli ultimi 10 di circa 50 mila.

3 E rispetto a tutta la popolazione?

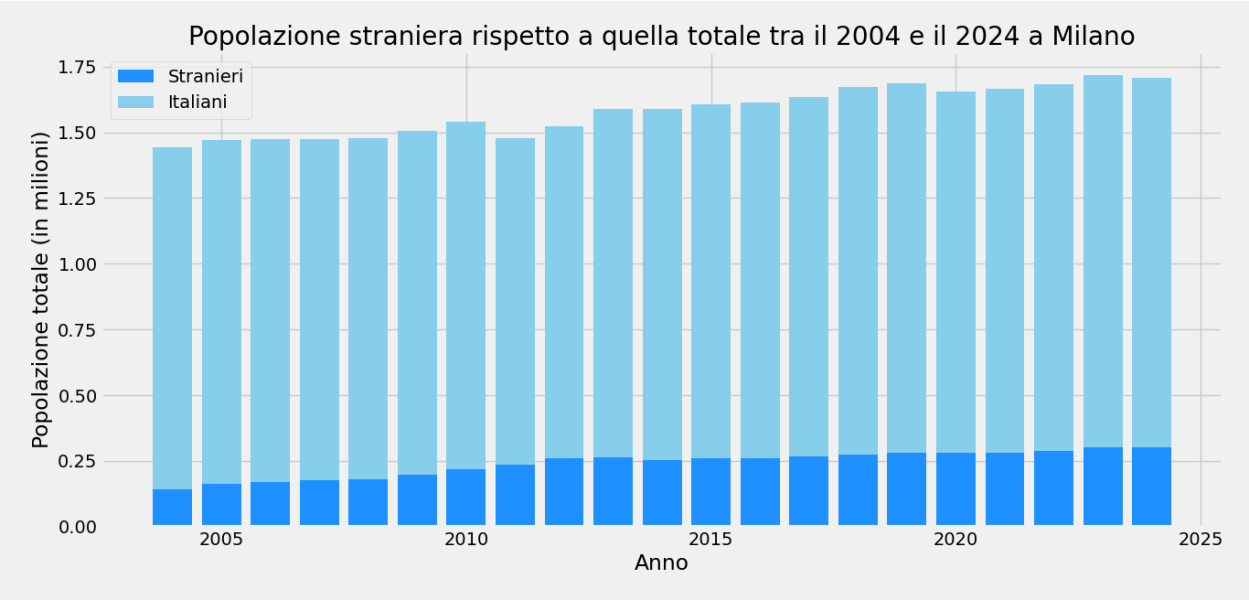

Figure 2: In blu la porzione di popolazione straniera, in azzurro quella italiana.

Probabilmente è un grafico ancora più esplicativo dell'effettivo peso della popolazione straniera a Milano.

4 Ma da dove vengono?

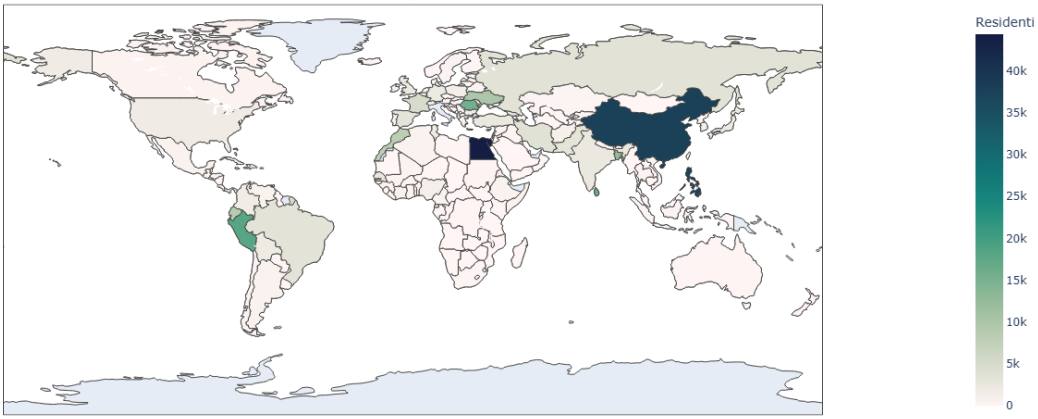

Figure 3: Distribuzione globale della popolazione straniera milanese (2024).

La maggior parte della popolazione straniera proviene da relativamente pochi paesi, come Egitto, Cina, Filippine, Perù e Sri Lanka.

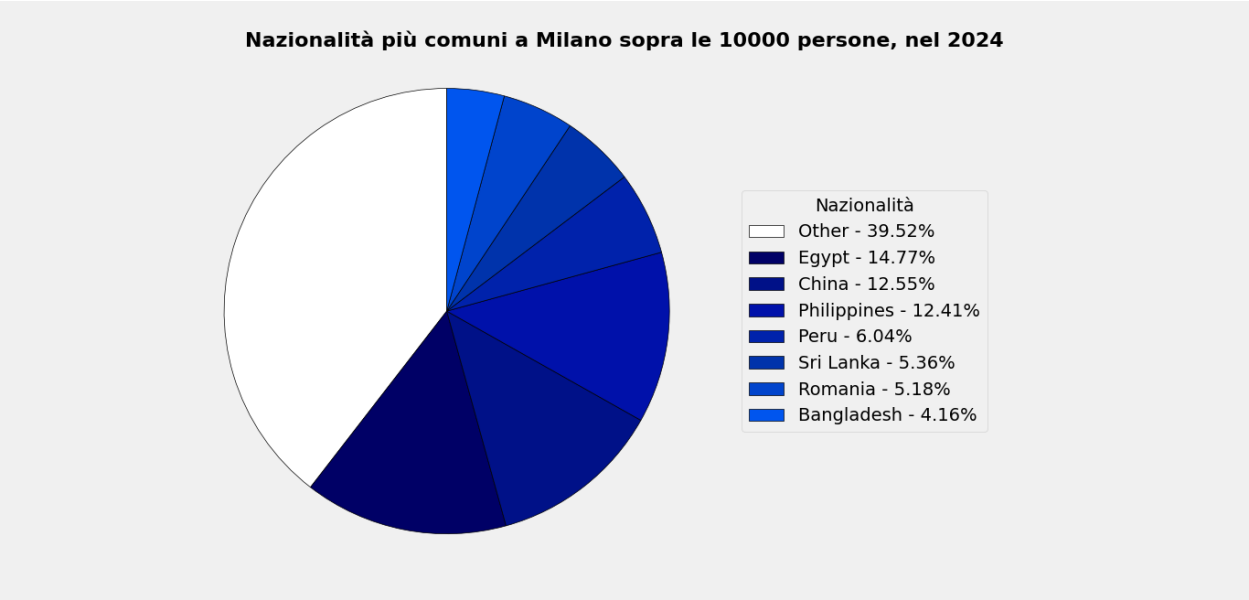

Figure 4: Grafico a torta delle nazionalità più comuni (2024).

In quest'altro grafico si può meglio osservare la presenza nettamente più forte delle nazionalità sopra citate. Infatti si può notare come questi costituiscano più della metà di tutti gli stranieri.

5 Conclusion

Summarize your findings or thoughts here. Keep it clear and concise.