Una lata de refresco tiene una altura de 15 cm y el diámetro de la base es de 8 cm. ¿Cuál es el volumen de la lata?

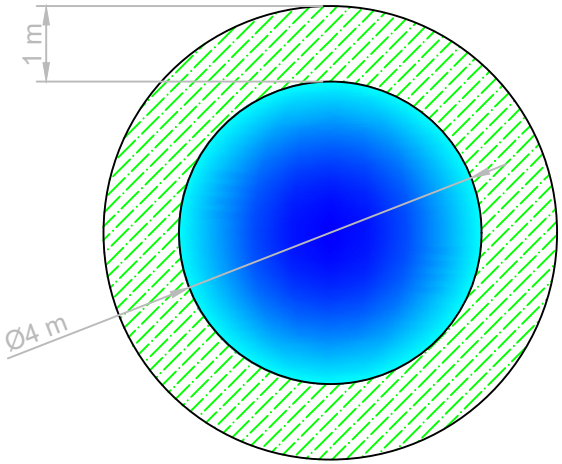

Si queremos envasar 1000 l de refresco, ¿cuántas latas necesitamos?

Escala 1:100

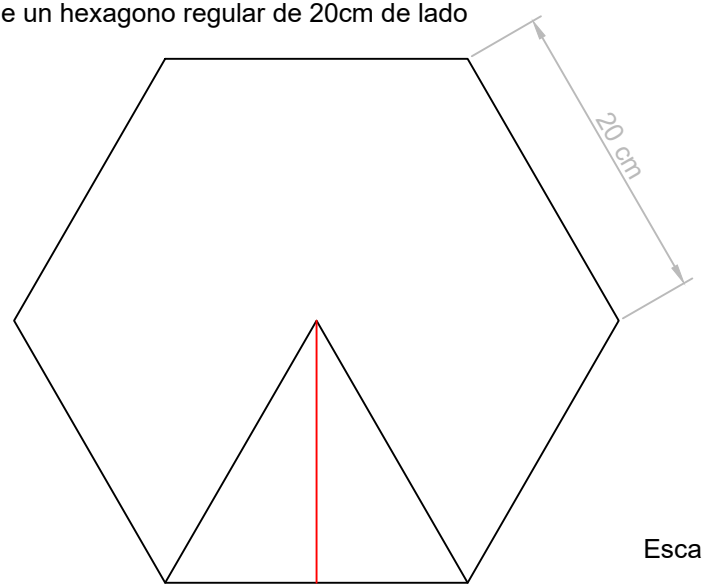

Halla la apotema de un hexagono regular de 20cm de lado

Escala 1:5

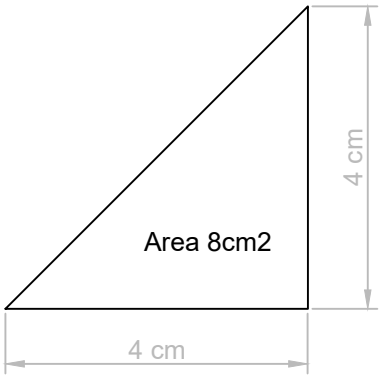

De entre todos los triánculos rectángulos de área 8 cm2, determina las dimensiones del que tiene la hipotenusa de menor longitud

Escala 1:1

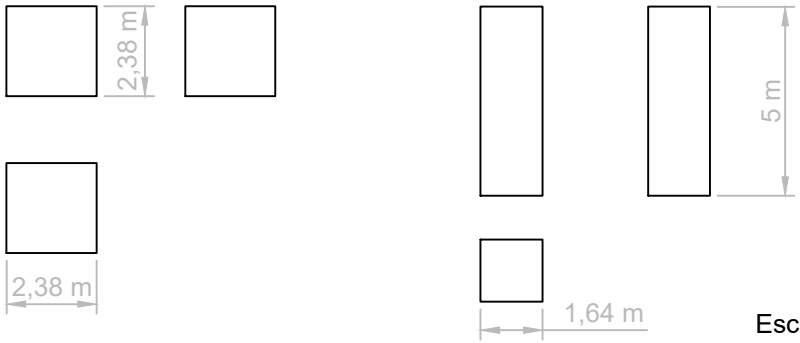

Se quiere construir un depósito abierto de base cuadrada y paredes verticales con capacidad para 13.5 m3. Para ello se dispone de una chapa de acero de grosor uniforme. Calcula las dimensiones del depósito para que el gasto en chapa sea el mínimo posible

Escala 1:200