🏆 C1.2 Reto en clase

Conceptos de electrónica básica y circuitos

📘 Instrucciones

- De acuerdo con la información presentada por el asesor referente al tema electrónica básica, contestar las preguntas indicadas dentro del apartado desarrollo.
- Toda actividad o reto se deberá realizar utilizando el estilo **MarkDown con extension .md** y el entorno de desarrollo VSCode, debiendo ser elaborado como un documento **single page**, es decir si el documento cuanta con imágenes, enlaces o cualquier documento externo debe ser accedido desde etiquetas y enlaces.
- Es requisito que el archivo .md contenga una etiqueta del enlace al repositorio de su documento en Github, por ejemplo **Enlace a mi GitHub**
- Al concluir el reto el reto se deberá subir a github el archivo .md creado.
- Desde el archivo **.md** se debe exportar un archivo **.pdf** con la nomenclatura **C1.2_NombreAlumno_Equipo.pdf**, el cual deberá subirse a classroom dentro de su apartado correspondiente, para que sirva como evidencia de su entrega; siendo esta plataforma **oficial** aquí se recibirá la calificación de su actividad por individual.
- Considerando que el archivo .pdf, fue obtenido desde archivo .md, ambos deben ser idénticos y mostrar el mismo contenido.
- Su repositorio ademas de que debe contar con un archivo **readme**.md dentro de su directorio raíz, con la información como datos del estudiante, equipo de trabajo, materia, carrera, datos del asesor, e incluso logotipo o imágenes, debe tener un apartado de contenidos o indice, los cuales realmente son ligas o **enlaces a sus documentos .md**, *evite utilizar texto* para indicar enlaces internos o externo.
- Se propone una estructura tal como esta indicada abajo, sin embargo puede utilizarse cualquier otra que le apoye para organizar su repositorio.

```
| readme.md
| | blog
| | | C0.1_x.md
| | | C0.2_x.md
| | | C0.3_x.md
| | img
| | docs
| | | A0.1_x.md
| | | A0.2_x.md
```

✏️ Desarrollo

---

1. Analizar los tres siguientes circuitos y responder a lo que se pregunta en cada uno de ellos, **explicando** como se obtuvo el resultado.

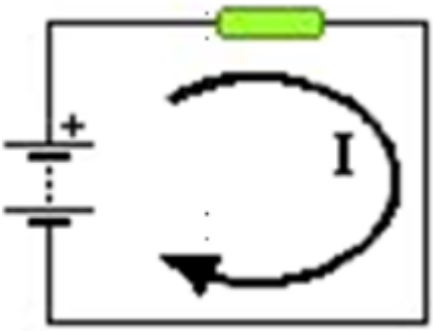

- Un circuito que tiene una pila de 6 voltios genera una corriente que atraviesa una resistencia eléctrica de 2 ohmios. Cual es el valor de la intensidad de la corriente que pasa por la resistencia?

Elemento	Valor
R	2 ohms
V	6 v
IR	3A

I = V / R

I = 6V / 2ohm = 3A

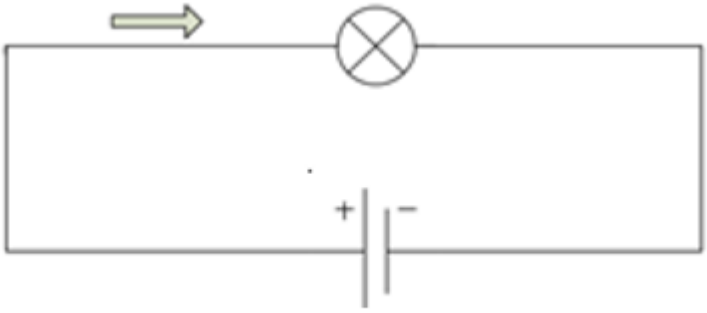

- Hallar la tension de la pila que necesitas para que pase una corriente cuya intensidad es de 3 amperes por una bombilla que tiene 2 ohmios de resistencia.

Elemento	Valor
V	6V
I	3 amp
R	2 ohms

V = R * I

I = 2 ohms * 3A = 6V

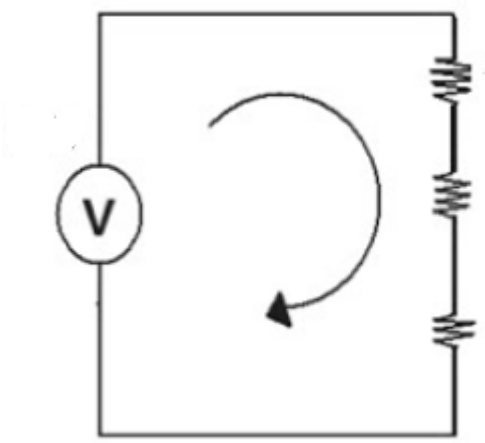

- Calcular la corriente eléctrica total y el voltaje en cada resistencia

Elemento	Valor
R1	80 ohms
R2	120 ohms
R3	12 ohms
VT	60 volts
VR1	22.4V
VR2	33.6V
VR3	3.36V
IT	0.28A

RT = R1 + R2 + R3 = 80 + 120 + 12 = 212ohm

IT = Vt / Rt = 60v / 212ohm = 0.28A

IT = IR1 = IR2 = IR3 = 0.28A

VR1 = R1 * IR1 = 80ohm * 0.28A = 22.4V

VR2 = R2 * IR2 = 120ohm * 0.28A = 33.6V

VR3 = R3 * IR3 = 12ohm * 0.28A = 3.36V

💣 Rubrica

Criterios	Descripción	Puntaje
Instrucciones	Se cumple con cada uno de los puntos indicados dentro del apartado Instrucciones?	20
Desarrollo	Se respondió a cada uno de los puntos solicitados dentro del desarrollo de la actividad?	80

🏠 Ir a github