Project3 Logisim 完成单周期处理器开发

一、 设计说明

1. 处理器应支持的指令集 MIPS-Lite2：addu，subu，ori，lw，sw，beq，lui。
   a) addu，subu 可以不支持实现溢出。
2. 处理器为单周期设计。

二、 设计要求

3.

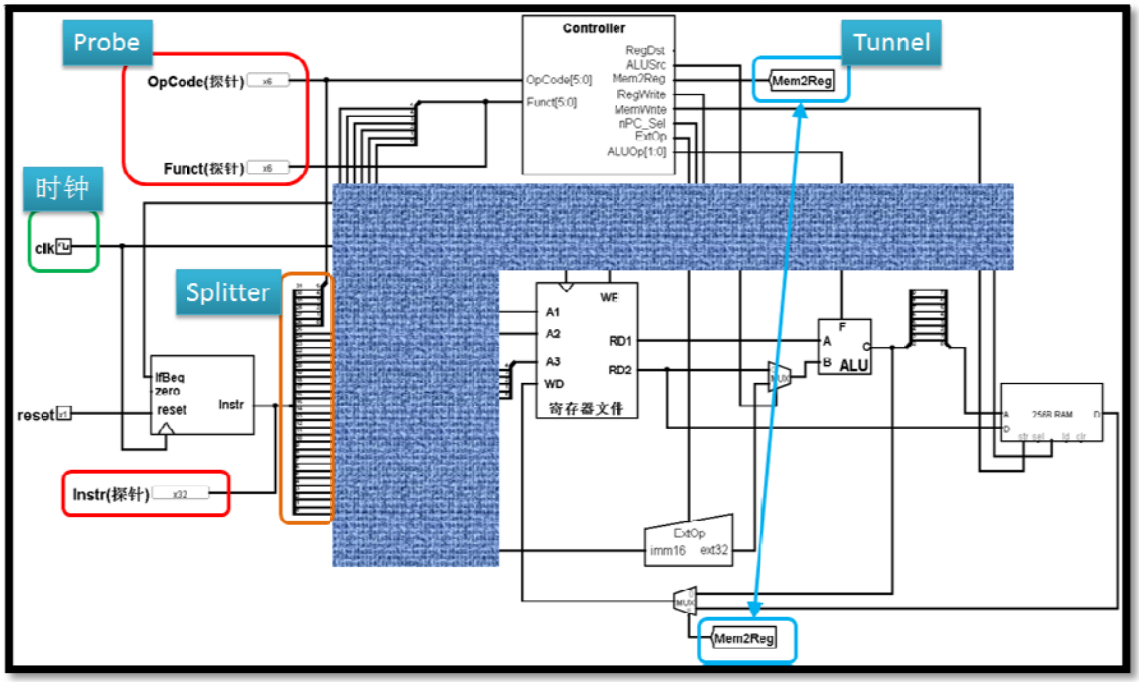

Figure1 顶层设计

顶层设计视图包括如 Figure1 所示的部件，即 Controller(控制器)、IFU(取指令单元)、GPR(通用寄存器组，也称为寄存器文件、寄存器堆)、ALU(算术逻辑单元)、DM(数据存储器)、EXT(扩展单元)、多路选择器及 splitter。
   a) 顶层设计视图的顶层有效驱动信号包括且仅包括：clk、reset。
   b) 提示：图中的其他字符均不是端口信号。

   c)

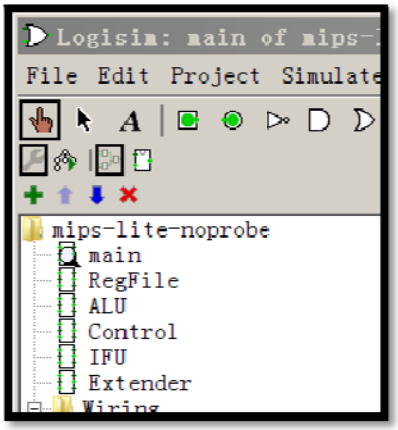

Figure2 设计层次(仅供参考)

必须采用模块化和层次化设计。整个设计文件目录结构应类似于 Figure2。

4. IFU：内部包括 PC、IM(指令存储器)及相关逻辑。
   a) PC：用寄存器实现，宽度为 30 位。PC 应具有复位功能。
   b) IM：容量为 32bit×32 字，用 ROM 实现。
   c) 说明：由于 IM 地址仅为 5 位，因此请用 2 个对接的 Splitter 实现将 PC 低位地址与 IM 地址连接。
5. GPR：以 32 个 32 位具有写使能的寄存器为基础，辅以多路选择器。
6. ALU：实现加法及减法时，不允许使用 logisim 内置的 Adder 及 Subtractor！加法、减法实现必须以门电路为基础。
7. EXT：可以使用 logisim 内置的 Bit Extender。
8. DM：容量为 32bit×32 字，用 RAM 实现。
   a) DM 应采用双端口模式，即设置 RAM 的“Data Interface”属性为“Separate load and store ports”。
9. 必须有时钟源，即如 Figure1 中绿圈所示。
   a) 只有设置了时钟源，系统才能自动运行，从而让程序连续运行。

三、 模块定义【WORD】

10. 仿照下面给出的 IFU 模块定义，给出所有功能部件的模块定义。
    a) IFU、GPR、ALU、EXT、DM、Controller。

a）IFU

模块接口

信号名	方向	描述
IfBeq	I	当前指令是否为 beq 指令标志 1：当前指令为 beq 0：当前指令非 beq

Zero	I	ALU 计算结果为 0 标志 1：计算结果为 0 0：计算结果非 0
Clk	I	时钟信号
Reset	I	复位信号 1：复位 0：无效
Instr[31:0]	O	32 位 MIPS 指令

功能定义

序号	功能名称	描述
1	复位	当复位信号有效时，PC 被设置为 0x00000000
2	取指令	根据 PC 从 IM 中取出指令
3	计算下一条指令地址	如果当前指令不是 beq 指令，则 PC<-PC+1 如果当前指令是 beq 指令，并且 zero 为 1，则，PC<-PC+sign_ext

b）GPR

模块接口

信号名	方向	描述
Wd[31:0]	I	写入数据的输入
Regwrite	I	读写控制信号 1：写操作 0：读操作
Clk	I	时钟信号
Reset	I	复位信号 1：复位 0：无效
A1[4:0]	I	读寄存器地址 1
A2[4:0]	I	读寄存器地址 2
A3[4:0]	I	写寄存器地址
Rd1[31:0]	O	32 位数据输出 1
Rd2[31:0]	O	32 位数据输出 2

功能定义

序号	功能名称	描述
1	复位	当复位信号有效时，所有寄存器被设置为 0x00000000
2	读寄存器	根据输入的寄存器地址读出数据
3	写寄存器	根据输入的地址，把输入的数据写进选中的寄存器

c）ALU

模块接口

信号名	方向	描述
A[31:0]	I	32 位输入数据 1
B[31:0]	I	32 位输入数据 2
F[1:0]	I	控制信号 01：或运算 10：减法

		11：加法
C[31:0]	O	32 位数据输出

功能定义

序号	功能名称	描述
1	或	A|B
2	减	A-B
3	加	A+B

d）EXT

模块接口

信号名	方向	描述
A[15:0]	I	16 位数据输入
Extop	I	控制信号 0：高位补 0 1：低位补 0
B[31:0]	O	32 位数据输出

功能定义

序号	功能名称	描述
1	高位补 0	高 16 位补 0
2	低位补 0	低 16 位补 0

e）DM

模块接口

信号名	方向	描述
D[31:0]	I	写入数据的输入
Memtoreg	I	读写控制信号 1：读操作
Memwrite	I	读写控制信号 1：写操作
Clk	I	时钟信号
Reset	I	复位信号 1：复位 0：无效
A[4:0]	I	操作寄存器地址
out[31:0]	O	32 位数据输出

功能定义

序号	功能名称	描述
1	复位	当复位信号有效时，所有数据被设置为 0x00000000
2	读	根据输入的寄存器地址读出数据
3	写	根据输入的地址，把输入的数据写入

f）controller

模块接口

信号名	方向	描述
op[5:0]	I	六位 op
func[5:0]	I	六位 function

Regdst	0	写地址控制
Alusrc	0	cpu 第二操作数选择控制
Memtoreg	0	DM 读控制
Regwrite	0	GPR 读写控制
Memwrite	0	DM 写控制，写入 GPR 数据选择
npc_sel	0	Beq 指令标志
extop	0	控制 ext 扩展方式
Aluop[1:0]	0	控制 cpu 进行相应运算

11. IFU 模块定义(参考样例)

(1) 基本描述

IFU 主要功能是完成取指令功能。IFU 内部包括 PC、IM(指令存储器)以及其他相关逻辑。IFU 除了能执行顺序取值令外，还能根据 BEQ 指令的执行情况决定顺序取值令还是转移取值令。

(2) 模块接口

信号名	方向	描述
IfBeq	I	当前指令是否为 beq 指令标志。 1：当前指令为 beq 0：当前指令非 beq
Zero	I	ALU 计算结果为 0 标志。 1：计算结果为 0 0：计算结果非 0
clk	I	时钟信号
Reset	I	复位信号。 1：复位 0：无效
Instr[31:0]	O	32 位 MIPS 指令

(3) 功能定义

序号	功能名称	功能描述
1	复位	当复位信号有效时，PC 被设置为 0x00000000。
2	取指令	根据 PC 从 IM 中取出指令。
3	计算下一条指令地址	如果当前指令不是 beq 指令，则 PC←PC+1 如果当前指令是 beq 指令，并且 zero 为 0，则 PC←PC+1 如果当前指令是 beq 指令，并且 zero 为 1，则 PC←PC+sign_ext(当前指令 15..0) [注]PC 取地址为 4 字节，固低 2 位地址可以去除。

四、 控制器设计

12. 请仿照下图给出 MIPS-Lite2 指令集的单周期控制器真值表。【WORD】

See MIPS Green Sheet						
func	10 0000	10 0010	n/a			
op	00 0000	00 0000	00 1101	10 0011	10 1011	00 0100
	add	sub	ori	lw	sw	beq
RegDst	1	1	0	0	X	X
ALUSrc	0	0	1	1	1	0
MemtoReg	0	0	0	1	X	X
RegWrite	1	1	1	1	0	0
MemWrite	0	0	0	0	1	0
nPC_sel	0	0	0	0	0	1
ExtOp	X	X	0	1	1	X
ALUctr<2:0>	Add	Subtract	Or	Add	Add	Subtract

Control Signals

All Supported Instructions

Figure3 控制信号真值表

a) 结合真值表，请给出数据通路每个功能部件的每个控制信号的布尔表达式。

Funct[5:0]	100001	100011						
OpCode[5:0]	000000		001101	000100	101011	100011	000110	001111
	ADDU	SUBU	ORI	BEQ	SW	LW	BLEZ	LUI
RegDst	1	1	0	X	X	0	X	0
RegWrite	1	1	1	0	0	1	0	1
ALUSrc[1:0]	0	0	1	0	1	1	2	X
MemtoReg[1:0]	0	0	0	X	X	1	X	2
MemWrite	0	0	0	0	1	0	0	0
nPC_sel	0	0	0	1	0	0	0	0
ALUctr[1:0]	2	3	1	3	2	2	3	X
IfBlez	0	0	0	0	0	0	1	0

$RegDst= \overline{o5}\cdot\overline{o4}\cdot\overline{o3}\cdot\overline{o2}\cdot\overline{o1}\cdot\overline{o0}\cdot f5\cdot\overline{f4}\cdot\overline{f3}\cdot\overline{f2}\cdot f0$

$RegWrite= \overline{o5}\cdot\overline{o4}\cdot\overline{o3}\cdot\overline{o2}\cdot\overline{o1}\cdot\overline{o0}\cdot f5\cdot\overline{f4}\cdot\overline{f3}\cdot\overline{f2}\cdot f0+\overline{o5}\cdot\overline{o4}\cdot o3\cdot o2\cdot o0$

$+o5\cdot\overline{o4}\cdot\overline{o3}\cdot\overline{o2}\cdot o1\cdot o0$

$ALUsrc= \overline{o5}\cdot\overline{o4}\cdot o3\cdot o2\cdot o0+o5\cdot\overline{o4}\cdot\overline{o2}\cdot o1\cdot o0$

$PCsrc= \overline{o5}\cdot\overline{o4}\cdot\overline{o3}\cdot o2\cdot\overline{o1}\cdot\overline{o0}$

$MemWrite = o5\cdot\overline{o4}\cdot o3\cdot\overline{o2}\cdot o1\cdot o0$

$$MemRead = o5 \cdot \overline{o4} \cdot \overline{o3} \cdot \overline{o2} \cdot o1 \cdot o0$$

$$MemtoReg = o5 \cdot \overline{o4} \cdot \overline{o3} \cdot \overline{o2} \cdot o1 \cdot o0$$

$$ExtOp = o5 \cdot \overline{o4} \cdot \overline{o2} \cdot o1 \cdot o0$$

$$ALUctr[0] = \overline{o5} \cdot \overline{o4} \cdot \overline{o3} \cdot \overline{o2} \cdot \overline{o1} \cdot \overline{o0} \cdot f5 \cdot \overline{f4} \cdot \overline{f3} \cdot \overline{f2} \cdot f1 \cdot f0 + \overline{o5} \cdot \overline{o4} \cdot o3 \cdot o2 \cdot o1 \cdot o0 + \overline{o5} \cdot \overline{o4} \cdot \overline{o3} \cdot o2 \cdot \overline{o1} \cdot \overline{o0}$$

$$ALUctr[1] = \overline{o5} \cdot \overline{o4} \cdot o3 \cdot o2 \cdot o0$$

b) 表达式中只能使用“与、或、非”3 种基本逻辑运算。

c) 每个控制信号的表达式应该是指令 opcode 域与 funct 域的函数。

d) 对于多位的控制信号(如 ALUCtr)，应诸位给出其逻辑表达式。

13. 请在 logisim 中完成控制器设计。

a)

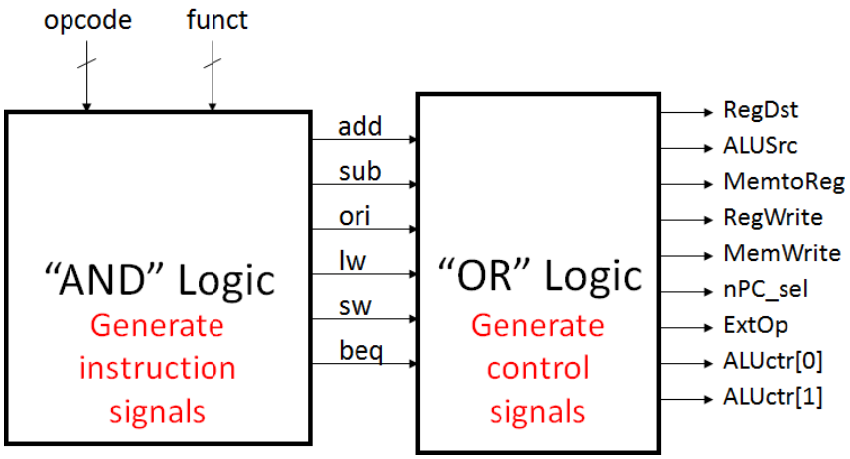

Figure 4 控制器基本结构

控制器整体结构需要仿照 Figure 4 实现。

b)

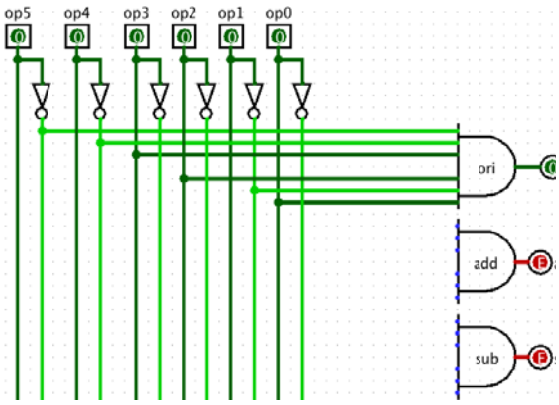

Figure5 与阵列：译码产生指令标识

控制信号必须仿照下图方式实现。

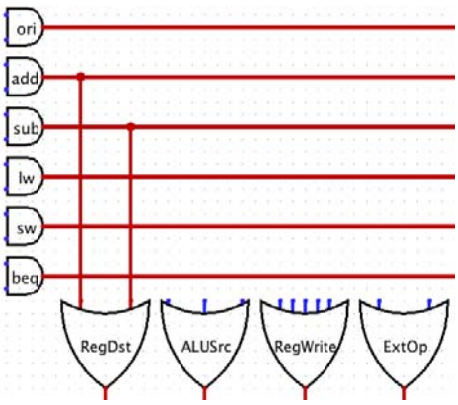

Figure6 或阵列：产生最终的控制信号

五、 测设要求

14. 所有指令都应被测试充分。
15. 构造 1 个至少 20 条以上指令的测试程序，并加载至 IFU 中运行通过。
    a) MIPS-Lite2 定义的每条指令至少出现 1 次以上。
    b) 演示时，测试程序必须已经通过 IFU 中的 IM 的“Load Image”加载完毕。
16. 详细说明你的测试程序原理。【WORD】
    a) 应明确说明测试程序的测试期望，即应该得到怎样的运行结果。

       blez 测试程序要实现这样的功能：依次向 DM 内写入 0xAABB_0000 到 0xAABB_000f16 个数。
    b) 每条汇编指令都应该有注释。

$0 值为 0，辅助赋值及恒等跳转

$1 值为 1，用来参加循环中$17 的自减和$19 的自增；

$2 值为 8，代表每次循环中向 DM 内存数 2 次（每次偏移量为 4）；

$16 初始值为 0x0000_0000，每循环一次值加 8，是每次循环的基址；

$17 初始值为 8，每循环一次值减 1，表示循环将执行 8 次；

$18 初始值为 0xAABB_0000，在循环开始时将当前$19 的值存入$16，并在循环结束时保存$19 的地址；

$19 无初始值，在每次循环中由基址自增，并保存至基址的下一个偏移量($16+4)，然后再自增。

六、 问答【WORD】

17. 请充分利用 Figure3 中的 X 可以将控制信号化简为最简单的表达式。

$RegDst = \overline{o5} \cdot \overline{o4} \cdot \overline{o3} \cdot \overline{o1} \cdot \overline{o0} \cdot f5 \cdot \overline{f4} \cdot \overline{f3} \cdot \overline{f2} \cdot f0$

$MemtoReg = o5 \cdot \overline{o4} \cdot \overline{o2} \cdot o1 \cdot o0$

18. 对于 Figure5、Figure6 中的与或阵列来说，1 个 3 输入与门最终转化为 2 个 2 输入与门，1 个 4 输入与门最终转化为 3 个 2 输入与门，依次类推。或阵列也类似计算。那么

a) 请给出采用 Figure5、Figure6 中的方法设计的每个控制信号所对应的 2 输入与门、2 输入或门、非门的数量。

19.	2 输入与门	2 输入或门	非门
RegDst	17	1	10
RegWrite	32	4	10
ALUsrc	20	3	5
PCsrc	5	0	5
MemWrite	5	0	2
MemRead	5	0	3
MemtoReg	5	0	3
ExtOp	15	2	4
ALUctr[1]	10	1	3
ALUctr[0]	21	2	9

a) 请与第 17 项对比，你更喜欢哪种设计方法。为什么

第一种的每个控制信号都需要对其分配单独的与门、或门，因为它是直接对 op、func 的 12 位或 6 位信号的逻辑表达式，所以没有针对性并且浪费元件。

而第二种是先把 op、func 变成相应的指令信号，再由指令信号生成控制信号。当一种指令对应多种控制信号为 1 时，不必再对每个信号再单独为这个指令分配与门，而可以共用这个指令的信号，再添加或门就可以了。

七、 其他要求

20. 打包文件：Logisim 工程文件、测试程序二进制文件、项目报告。

21. 时间要求：各班实验指导教师指定。

22. 本实验要求文档中凡是出现了【WORD】字样，就意味着该条目需要在实验报告中清晰表达。
23. 实验报告请按照《计算机组成原理实验报告撰写规则.doc》要求排版。

八、 实验测试要求

24. 实验成绩由下列部分组成：回答问题、MIPS-Lite2 处理器正确性、增加新指令后的处理器正确性等。
25. 实验测试时，你需要展示你的设计并证明其正确性。
26. 实验指导教师会临时增加 1～2 条指令，你需要在规定的时间内完成对原有设计的修改，并通过实验指导教师提供的测试程序。

九、 开发与调试技巧

27. 对于每条指令，请认真阅读《MIPS32® Architecture For Programmers Volume II: The MIPS32® Instruction Set》!
    a) 如果测试时，你无法清楚的解释所要求的指令，测试成绩将减一档！
28. Figure1 中 Tunnel 的用途是将具有相同 name 的 tunnel 连接在一起。Tunnel 可以避免将图画的很乱。
29. Figure1 中 Probe 的用途是显示被 probed 信号的值，便于调试。
30. Figure1 中 Splitter 的用途是从某组信号中提取其中部分信号。例如，IFU 输出 32 位指令，需要提取高 6 位(OpCode)和低 6 位(Funct)分别输入 controller。
    a) splitter 是有位序的！但字号太小，需要放大设计图(界面左下有比例设置)。
    b) 建议高位永远在上，低位永远在下
31. 如果你对于 logisim 内置的某个部件的端口不明白，请：
    a) 仔细阅读 Help→Library Refrence 关于该部件的描述。
    b) 放大 logisim 显示比例直至能清晰看到代表部件的各个端口的圆点，然后将鼠标停留相应的圆点上，就可以读取端口具体信息。
32. 建议先在 MARS 中编写测试程序并调试通过。
    a) 注意 MARS 中的“Settings→Memory Configuration”只能配置指令存储器起始地址为 0 地址，而不能将指令存储器和数据存储器的起始地址均配置为 0 地址！

b) 由于 logisim 设计中的 DM 起始地址为 0，因此请仔细观察所用到的指令，在把 MARS 中调试通过的二进制码导出后，你可能需要手工修改指令码中的数据偏移。

c) 提示：事实上，在现代主流计算机中，数据存储器和指令存储器的起始地址不应该重叠。但在本设计中，由于采用分离存储器设计方案，因此可以暂时忽略这一点。

33. 当然，如果你能再自学一点点存储器译码的知识，那么只需再增加一个 DM 片选信号，一切都搞定了(就不需要再考虑第 32.b)了)。

a) 片选信号就是对指令发出的数据存储器地址的高位分析。

b) 假设 DM 有 256MB 容量，并且映射在 0x3000_0000～0x3FFF_FFFF 区间。那么只需要把高 4 位地址与 0x3 进行比较，比较结果就是 DM 的片选信号。

c) Logisim 内置的 RAM 有片选信号！

34. 提示：你可以考虑增加 7 段数码管等输入输出来让你的测试结果更加直观。

a) 本条非必做要求。

b) 7 段数码管也需要类似片选等信号，其工作原理与第 33 项类似。