00000

¡Desafíate!

Supera estos desafíos
y empieza a completar
la misión de:
Jerarquía de operaciones

¡ACEPTO EL RETO!

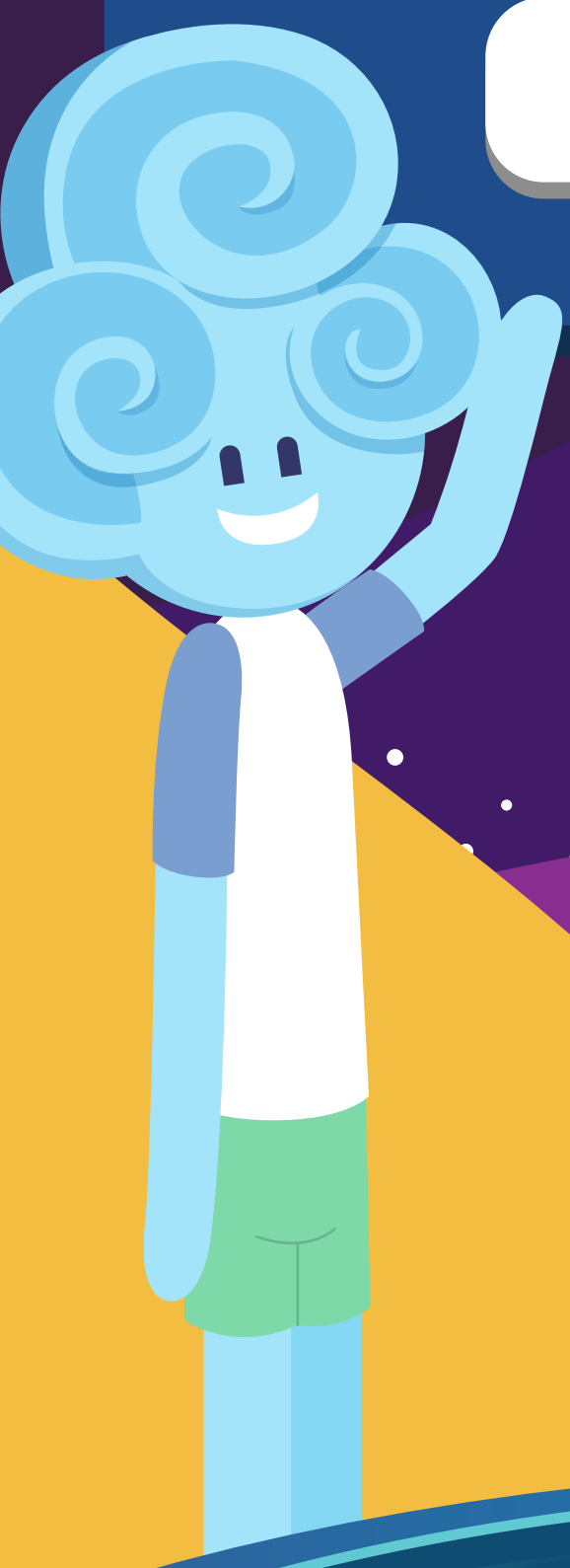

explorax

00000

Desafíate

Nivel 1/10

$$2 + 5 \times 3 = ?$$

21	10
17	13

SIGUIENTE

Reportar pregunta

¡Adelante!
¡Tú puedes!

explorax

00000

Desafíate

Nivel 1/10

¡Buen trabajo!

20	17	3
Preguntas	Correctas	Incorrectas

Monedas obtenidas

85

INICIAR MISIÓN #2

explorax

00000

Desafíate

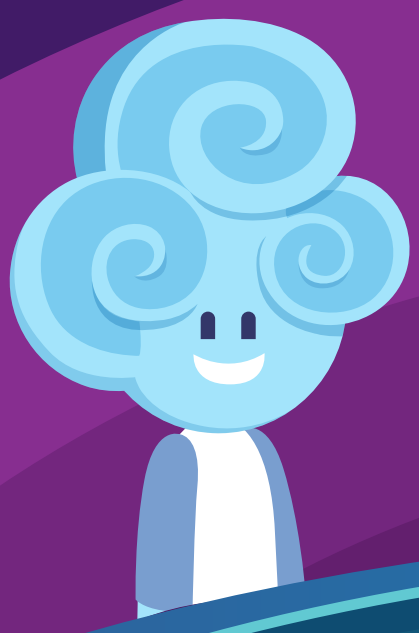

Nivel 2/10

$$5 + ? \times 6 = 71$$

5

11

10

12

SIGUIENTE

Reportar pregunta

00000

Desafíate

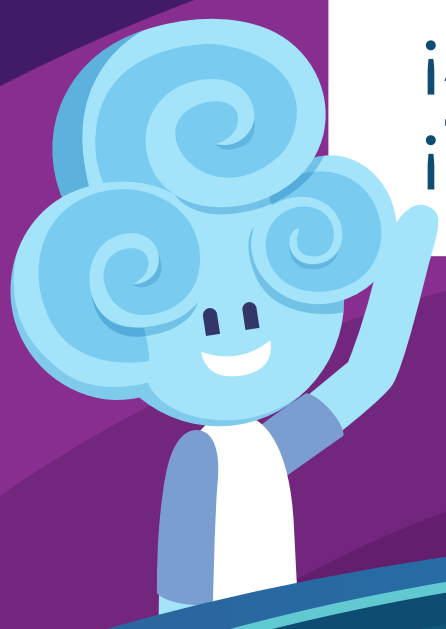

Nivel 3/10

En una galaxia lejana se observaron distintos cuerpos celestes. Se pudieron distinguir 7 planetas y 4 grupos de 5 satélites. ¿Qué expresión representa mejor la cantidad de astros observados?

- $7 \times 4 + 5$
- $7 + 4 \times 5$
- $7 + 4 + 5$
- $4 \times 5 + 7$

SIGUIENTE

Reportar pregunta

¡Adelante!
¡Tú puedes!