# TD/TME semaine 2 : Simulation Électrique – eldo

## Objectif(s)

- ✯ Dans un premier temps, vous allez utiliser le simulateur électrique **eldo** [1] et l'interface de visualisation **ezwave** pour observer les caractéristiques statiques et dynamiques du transistor NMOS et de l'inverseur CMOS.
- ✯ Dans un second temps vous allez étudier l'influence de la charge (nb de portes attaquées) sur le temps de propagation d'un inverseur puis d'un inverseur suivi d'un buffer.
- ✯ En dernier lieu, vous allez observer l'influence de la résistance des fils d'interconnexion sur les temps de propagation

Pour utiliser les outils **eldo** [1] et **ezwave** et avoir "sourcer" le fichier `~mentor/ams-2017.1_1.csh` (il faut être sous shell tcsh).

En résumé en début de séance effectuez dans l'ordre :

1. Ouvrir un terminal,
2. Saisir la commande `tcsh`
3. Saisir la commande `source ~mentor/ams-2017.1_1.csh`

## Exercice(s)

La plupart des fichiers sont fournis, vous n'aurez que quelques modifications mineures à effectuer. Les fichiers se trouvent dans le répertoire suivant :
*/users/enseig/galayko/VLSI/TP2*

## Exercice 1 – Caractéristiques du transistor NMOS

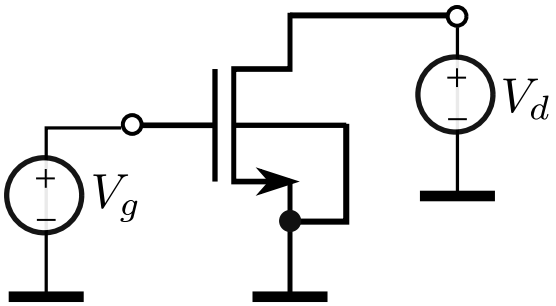

FIGURE 1 –

Nous souhaitons caractériser le transistor nMOS. On simule le schéma donné fig. 1. Le circuit est modélisé dans la netlist `polar_nmos.cir`. Dans cet exercice on va faire varier les tensions $V_g$ and $V_d$ pour comprendre leur influence sur le courant $I_d$.

### Question 1

Affichez la caractéristique $I_d(V_g)$ pour $V_d = 3.3V$. Est-ce que vous observez une dépendance $I_d(V_g)$ quadratique ou linéaire ?

### Question 2

Avec la calulette de **ezwave**, tracez la racine carrée de la caractéristique $\sqrt{I_d(V_g)}$ et estimez la tension de seuil.

### Question 3

Tracez la caractéristique $I_d(V_d)$ for $V_g = 3.3V$. À partir de quelle tension $V_d$ le transistor entre en saturation ?

1. **La documentation se trouve dans le répertoire /users/soft/mentor/ams-2017.1_1/docs/pdfdocs/, consultez le fichier eldo_user.pdf**

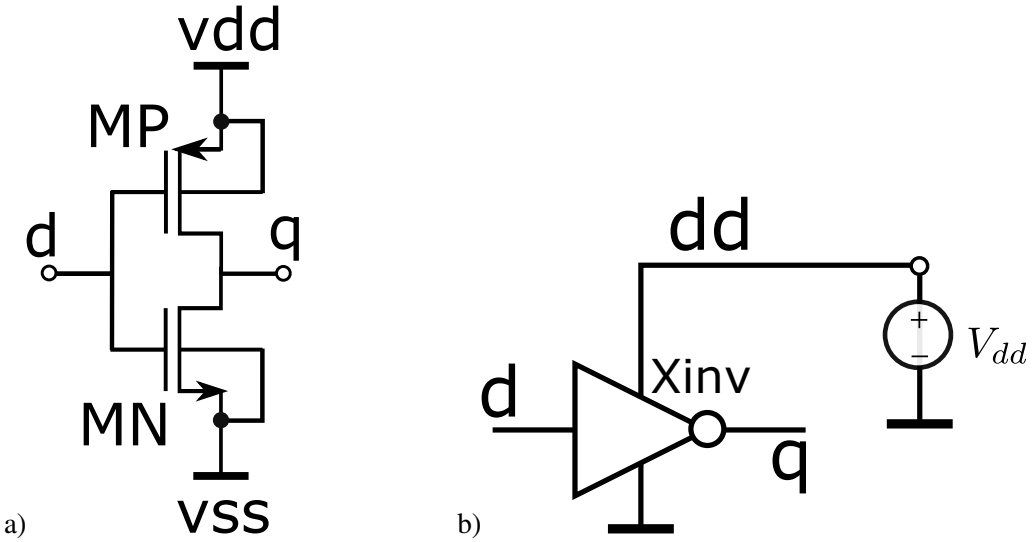


FIGURE 2 –

**Question 4**
Tracez la famille de caractéristiques $I_d(V_d)$ for $V_g = 0, 0.5, ...3.5V$.

## Exercice 2 – Simulation statique de l'inverseur CMOS

La netslit `mon_inv.spi` décrit le modèle d'un inverseur CMOS. La netlist `inv_statique.cir` décrit un circuit de test pour cet inverseur (cf. fig. 2 a) et b)).

**Question 1**
Tracez la caractéristique d'entrée-sortie de l'inverseur, $V_{out}(V_{in})$.

**Question 2**
Qu'observez-vous, cet inverseur vous parait-il équilibré ? Justifiez votre réponse.

**Question 3**
En variant le paramètre $W_p$ (la largeur du transistor pMOS), équilibrez l'inverseur pour que sa tension de seuil soit égale à $V_{dd}/2$.

## Exercice 3 – Simulation dynamique de l'inverseur CMOS

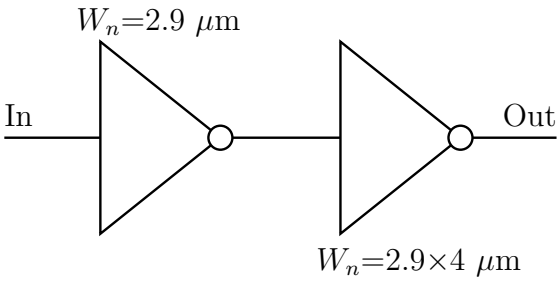

FIGURE 3 – Buffer à insérer.

**Question 2**

La netlist `inv_dynamique.spi` décrit un inverseur connecté à une charge capacitive (cf. fig. **??**).

**Question 1**
Simulez le circuit avec la charge capacitive de 90 fF. Calculez le délai correspondant.

Refaites la simulation pour les valeurs de capacité de 0, 50fF, ... 300 fF en faisant une simulation paramétrique. Affichez le graph "delai en fonction de la capacité".

## Exercice 4 – Insertion d'un buffer

La netlist `buf_x8.spi` réalise un buffer (un amplificateur) qui permettra de réduire le délai de propagation lorsque la charge capacitive est élevée. Modifiez la netlist `inv_dynamique.spi` en créant la nouvelle netlist `invplusbuf.spi` qui ajoute un buffer `buf_x8` entre la sortie de l'inverseur et la capacité de charge. Le schéma de principe du buffer est donné fig. 3.

**Question 1**
Simulez ce nouveau circuit en faisant varier la capacité de charge comme pour l'exercice précédent.

**Question 2**
A partir de quelle valeur de charge, l'insertion d'un buffer est utile au temps de propagation global ?

**Question 3**
A combien d'inverseurs de taille minimale correspond cette charge ?

## Exercice 5 – Influence de la resistance des fils d'interconnexion

Créez maintenant deux nouveaux fichiers (`inv_dynamique_resist.spi` et `invplusbuff_resist.spi` en ajoutant une résistance de 3500 Ohms correspondant aux fils d'interconnexion reliant la sortie de l'inverseur ou du buffeur à la capacité de charge.

**Question 1**
Simulez ces nouveaux circuits en fixant la capacité de charge à `90 fF`. Qu'observez vous ? Proposez une explication.