第二種電気工事士筆記試験

30分で 毎日おぼえる 鑑別

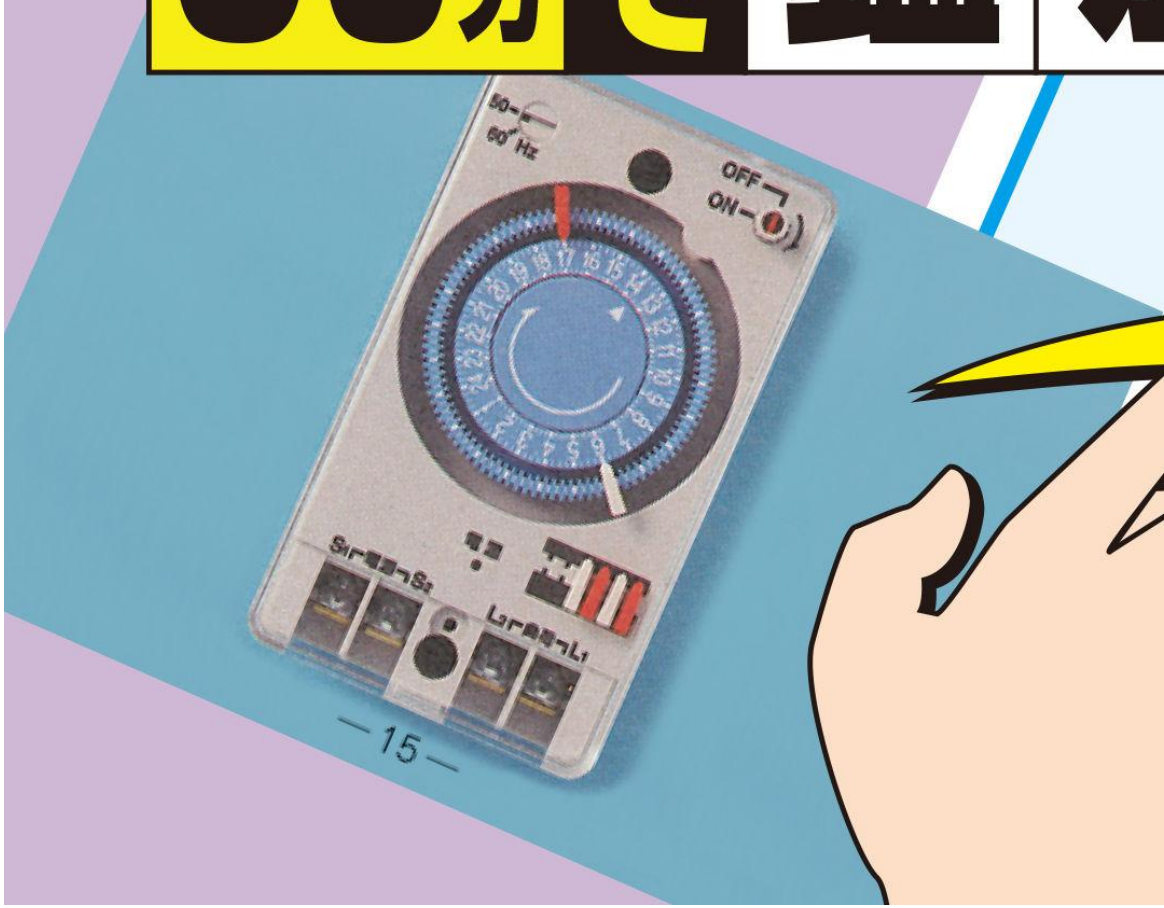

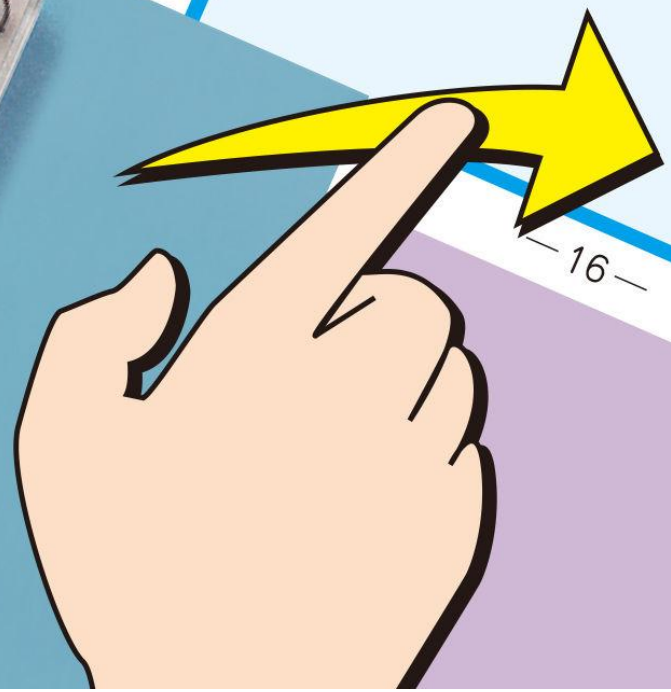

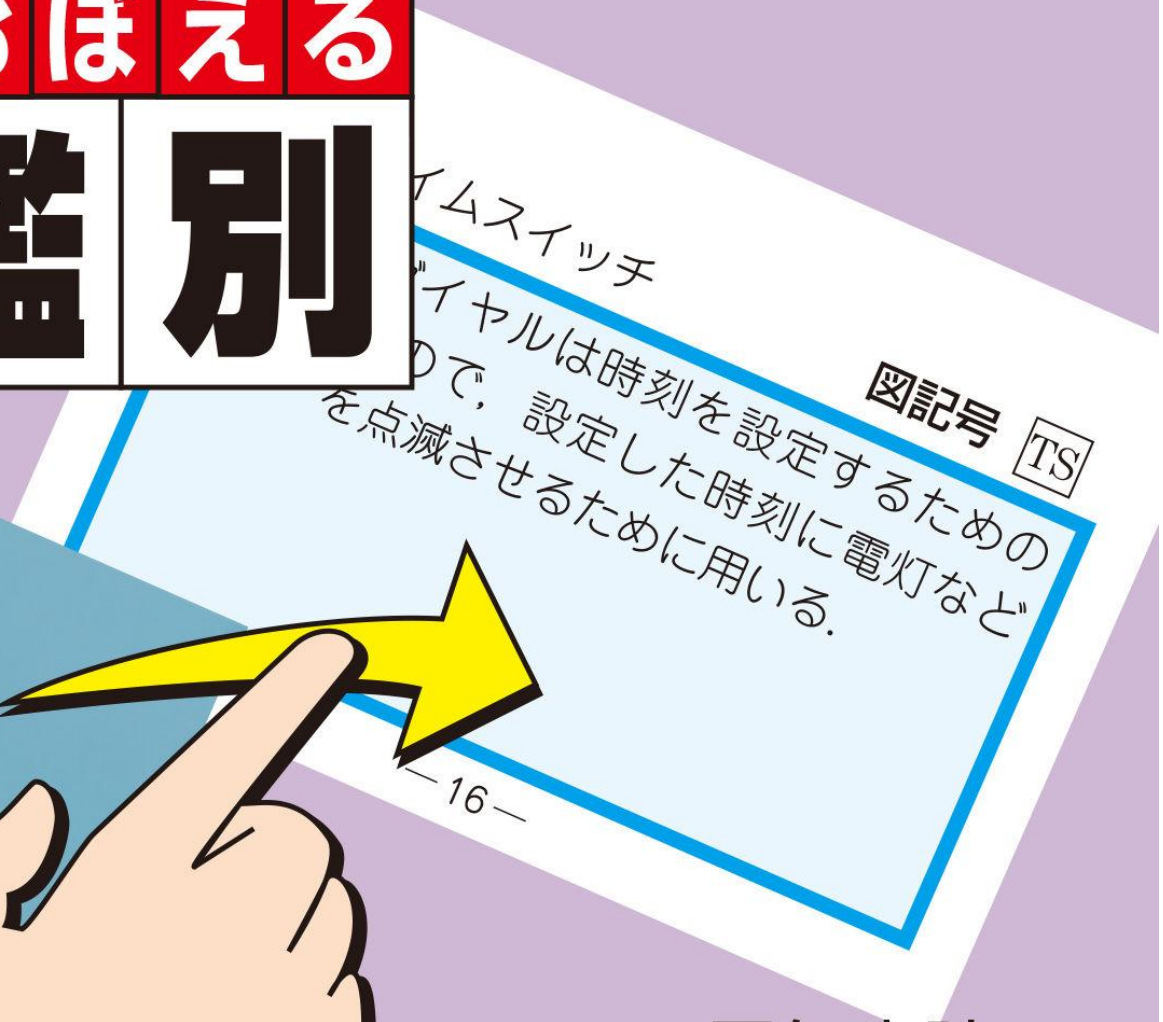

電気書院

第二種電気工事士筆記試験

30分で 毎日おぼえる 鑑別

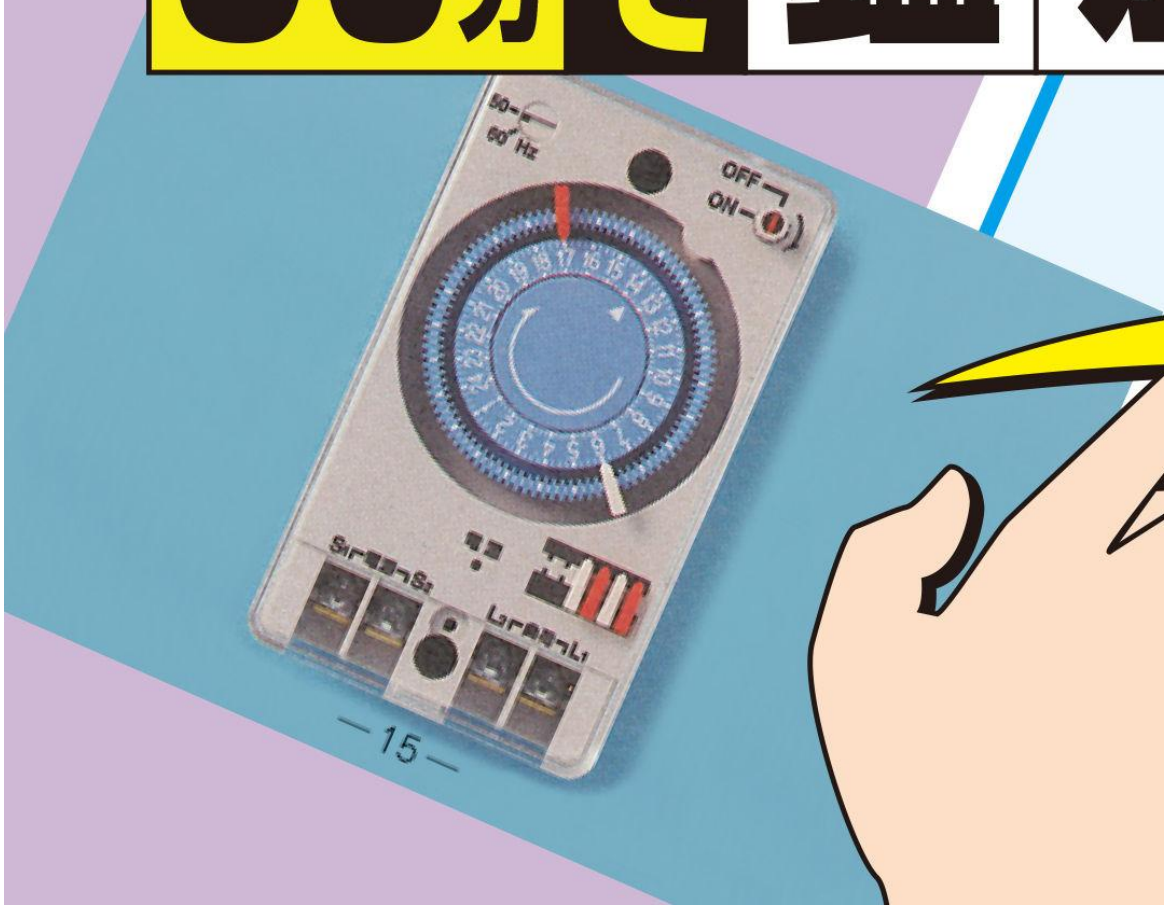

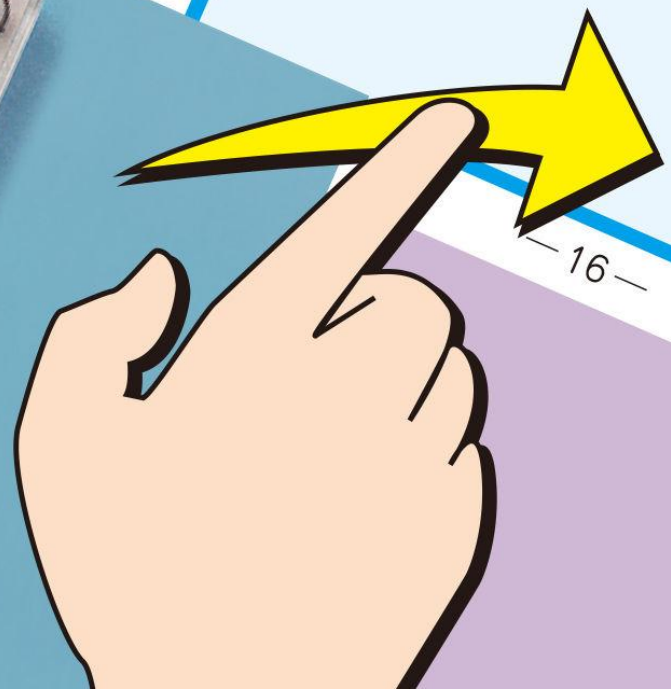

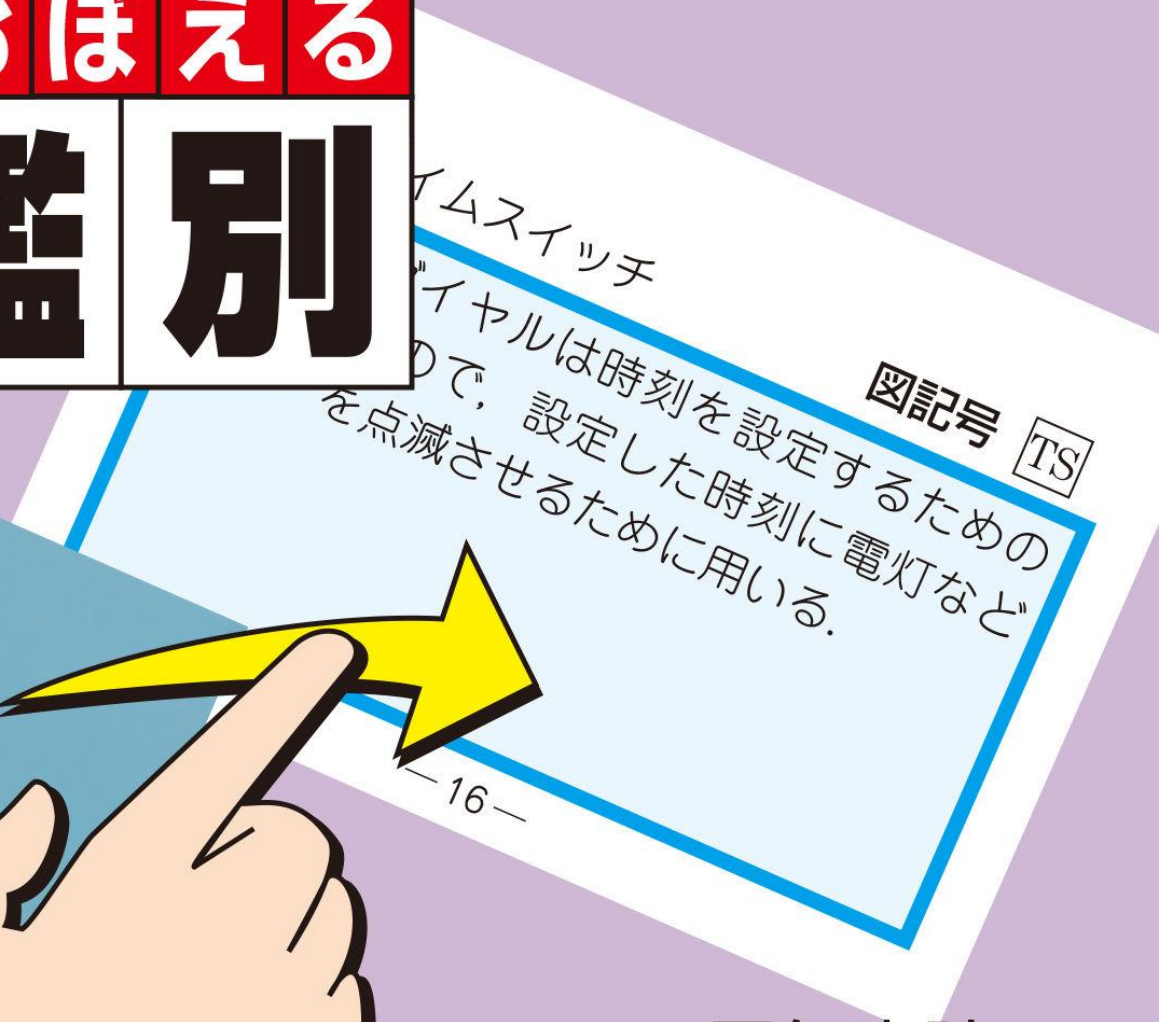

電気書院

目次

1 ～ 92 は各番号とも２ページ構成です．初めは鑑別写真，次ページは名称・用途等・図記号です．

スイッチ類 1
1 ~ 9

コンセント類 19
10 ~ 27

ケーブル類 55
28 ~ 34

工具類 69
35 ~ 52

材料類 105
53 ~ 64

照明器具類 129
65 ~ 70

遮断器類 141
71 ~ 76

その他の器具 153
77 ~ 84

測定器類 169
85 ~ 92

1

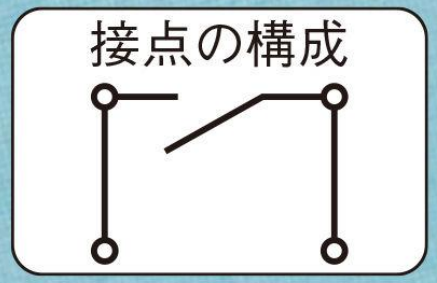

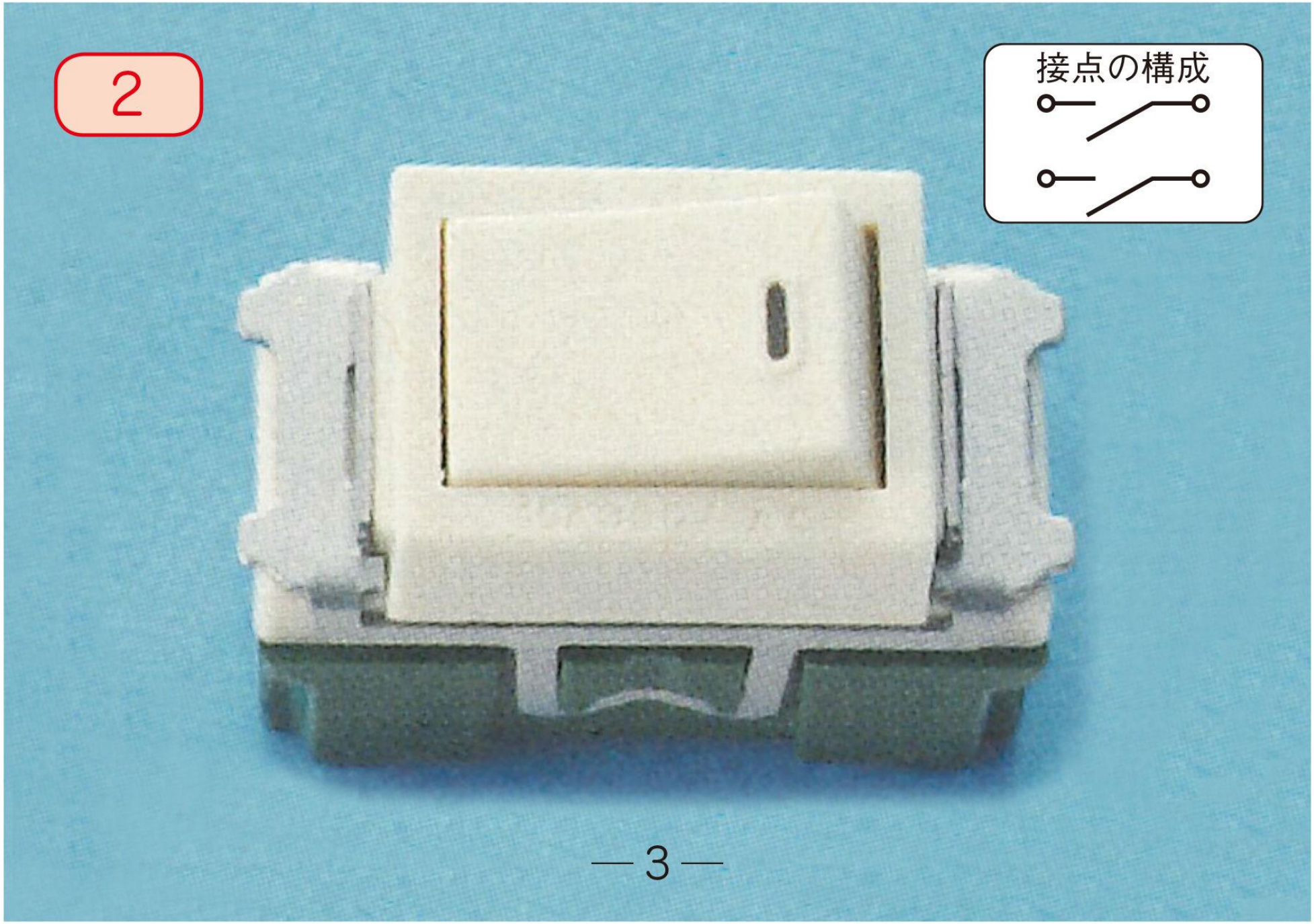

1

名称 単極スイッチ　　**図記号** ●

用途　負荷の点滅用に用いる埋込用の単極のスイッチで，片切スイッチとも呼ばれる．

2
接点の構成

2

名称 2 極スイッチ　　**図記号** ●2P

用途　埋込用の 2 極のスイッチで，両切りスイッチとも呼ばれる．単相 200V 回路で用いる．

3

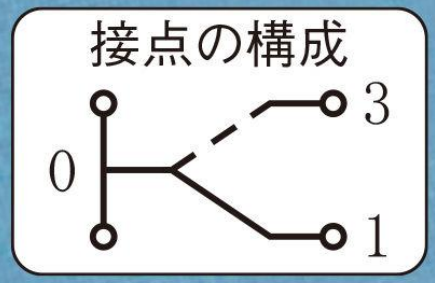

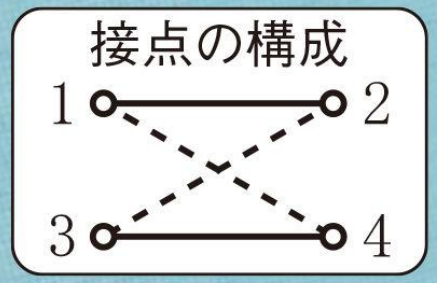

3

名称 3 路スイッチ　　**図記号** ●$_3$

用途　電灯を 2 箇所から点滅させるのに用いる埋込用のスイッチ.

4