EVALUACIÓN I

ESTRUCTURAS DISCRETAS II

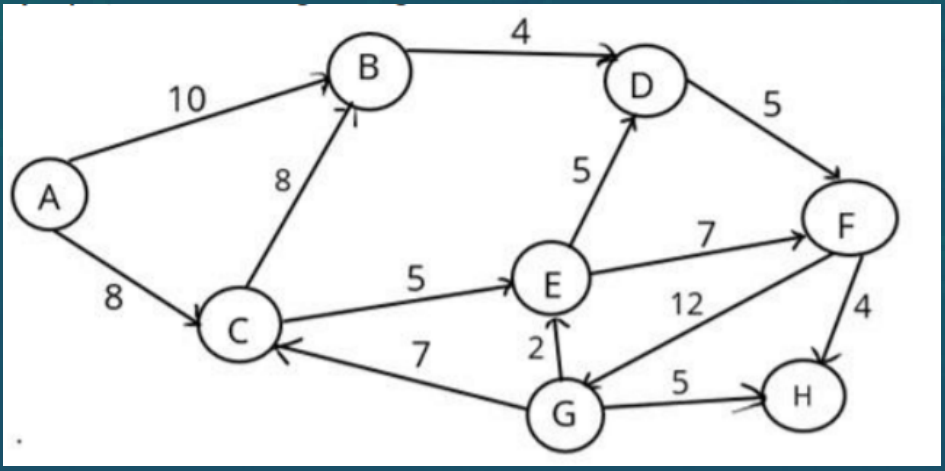

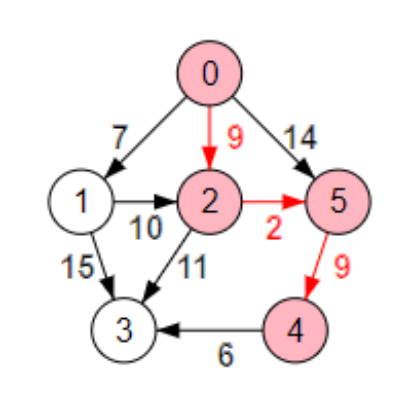

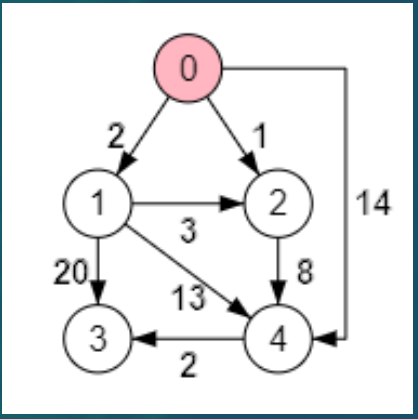

Dado los siguientes grafos:

Desarrollar un programa en Java que me permita construir los grafos y resuelva lo siguiente:

Sin tomar en cuenta la orientación de las flechas:
1.- Árbol de expansión mínima mediante el Algoritmo de Kruskal.
2.- Ruta de coste mínimo mediante el algoritmo de Dijkstra.

Tomando en cuenta la orientación de la flechas determinar las Matrices de cierre transitivo mediante el Algoritmo de Warshall.

Ing. José Saavedra Tirado