Fundamentos de Programación

Grado en Ing. Informática

Guión práctico nº 1

Tema 2.- Algoritmos. Tipos de datos, operadores y expresiones

Dpto. de Tecnologías de la Información
Profesores Martín Ramos José M., Polo Almohano Mª Pilar, Roche Beltrán Francisco

1. Diseñe un programa en C++ que muestre por pantalla un mensaje indicando:
   Este es mi primer programa en la Universidad de Huelva.

2. Diseñe un programa que lea por teclado un número entero y muestre por pantalla ese número incrementado en 5.

3. ¿Qué mostraría por pantalla la ejecución del siguiente programa?

```
#include<iostream>
using namespace std;
int     main () {
int     primero, segundo, tercero;
cout  <<  primero  << "\n" << segundo << "\n" <<tercero;
return 0;
}
```

4. Diseñe un programa que intercambie el valor de dos variables de tipo entero leídas desde teclado, sacando su valor por pantalla.

5. Diseñe un programa en C++ tal que pida un número entero por teclado que sea una cantidad de bytes y muestre por pantalla cuantos Kbytes son.

6. Diseñe un programa en C++ de tal forma que pedirá la nota de teoría y la nota de prácticas de un examen realizado (se suponen valoradas entre 0 y 10). Y mostrará por pantalla la nota final, sabiendo que la nota de teoría vale el 70% y la nota de prácticas vale el 30%.

7. Dadas las coordenadas por teclado x e y de dos puntos de un plano, muestre por pantalla la distancia que existe entre estos dos puntos.

8. Diseñe un programa que pida dos números enteros por teclado y a continuación calcule su suma, su diferencia, su producto y su cociente y los muestre por pantalla.

9. Determine cuáles de los siguientes identificadores son válidos. Si son inválidos explique por qué (pruébelos en el compilador):

a) registro 1	b)1registro1	c)archivo_3
d) float	e) $impuesto	f) _nombre
g) nombre A	h) 123_opcion	i) Belen
j) Resultado_total	k) N_pasaje3	l) Float

10. Diseñe un programa que halle la longitud, la superficie y el volumen de la circunferencia, círculo y esfera. El programa deberá pedir el radio de la circunferencia.

    Fórmulas: Longitud = 2 * PI * R; Superficie = PI * R^2; Volumen = 4*PI*R^3/ 3

11. Diseñe un programa que pida una cantidad en euros y devuelva su equivalente en dólares americanos y en libras esterlinas. Nota: Utilice constantes para guardar el valor cambio en euros del dólar americano y de las libras esterlinas.

12. Diseñe un programa que lea una temperatura medida en la escala Celsius (grados centígrados) y la convierta a grados Fahrenheit, según la siguiente fórmula:

$$Fahrenheit = \left(\frac{9}{5}\right) \cdot Celsius + 32$$

13. Diseñe un programa que resuelva una ecuación de segundo grado $ax^2+bx+c = 0$. Debe pedir al usuario que introduzca los valores de a, b y c de tipo entero y el programa indicará las dos posibles raíces solución. No considere el caso de raíces imaginarias.

14. Diseñe un programa que lea cinco notas de exámenes con decimales por teclado y calcule la nota media obtenida. Los datos de entrada deben leerse en la misma línea y el resultado deberá mostrarse por pantalla.

15. Diseñe un programa que solicite al usuario un sistema de ecuaciones lineales pidiendo los coeficientes a, b, c, d, e, y f por teclado, y muestre por pantalla los valores de x e y, sabiendo que:

$$ax + by = c$$
$$dx + ey = f$$

$$x = \frac{ce - bf}{ae - bd} \qquad y = \frac{af - cd}{ae - bd}$$

16. Diseñe una función que convierta una cantidad positiva de segundos leída desde teclado a su equivalente en horas, minutos y segundos, expresando estos valores por pantalla. Si se lee, por ejemplo, el valor de 3701 seg. debe mostrar por pantalla 1 hora, 1 minuto y 41 segundos.

17. Suponga que observa un presupuesto por arreglar la carretera entre dos pueblos de su provincia de 15000 metros de longitud de acuerdo a la fórmula que se pone a continuación. ¿Dará el mismo resultado las dos asignaciones siguientes en un programa en C++? Diseñe un programa en C++ y muestre por pantalla el resultado.

    Precio_total_en_euros = 5000 * (longitud_en_metros / 5280.0);

    Precio_total_en_euros = 5000 * (longitud_en_metros / 5280);

18. Diseñe una clase para almacenar las horas normales y extras de un empleado con las operaciones de cargar y calcular nomina. Las horas laborales se facturan a 5 € y las horas extraordinarias a 8 €. Se aplica una retención del 15% independientemente del tipo de facturación. El operador debe entrar como datos desde teclado el número de horas trabajadas normales y extraordinarias. Escriba un programa que haga uso de esta clase.

```
class empleado {
    int horasnormales, horasextras;

public:
    void cargar();
            //Pedirá por teclado las horas normales y las horas extras trabajadas.
     float nomina();
            //Devolverá el sueldo que cobrará después de la retención.
};
```

19. Diseñe una clase rectángulo para almacenar los atributos largo y ancho con las operaciones iniciar (poniendo 2 de ancho y 4 de largo), cargar (poniendo el largo y el ancho que escriba el usuario por teclado), área (que devuelva el valor del área del rectángulo) y cambiar (poner el valor del largo como ancho y el ancho como largo). Escriba un programa que utilice esta clase.

```
class rectangulo {
            int     largo;
            int     ancho;
public:
        void iniciar ( );
            //poniendo 2 de ancho y 4 de largo
        void cargar ( );
            //poniendo el largo y el ancho que escriba el usuario por teclado
        int  area ( );
         //que devuelva el valor del área del rectángulo
        void cambiar( );
          //pondrá el valor del largo como ancho y el ancho como largo
};
```

20. **Movimiento rectilíneo uniformemente acelerado** es aquel en el que un móvil/objeto se desplaza sobre una trayectoria recta estando sometido a una aceleración constante.

La fórmulas que rigen este movimiento son las siguientes:

$$V = V_0 + a \times t$$

$$S = S_0 + V_0 \times t + \tfrac{1}{2} \times a \times t^2$$

Implementar la clase Movimiento que solicite los valores necesarios V_0, S_0, a, y t y muestren por pantalla soluciones a problemas como este ejemplo:

Un Formula 1 comienza su vuelta de clasificación con una velocidad inicial de 210m/s, ¿Qué velocidad final tendrá y cuantos metros habrá recorrido si el piloto tiene pisado el pedal de aceleración 10 segundos?

21.

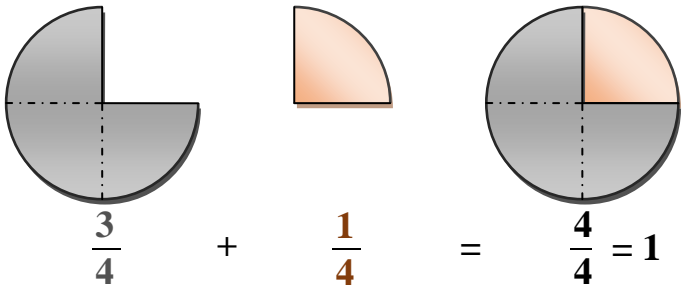

Operaciones con Fracciones. Una Fracción es la expresión de una cantidad ***x*** dividida entre otra cantidad ***y*** $\left(\frac{x}{y}\right)$, es decir que representa el cociente no efectuado de números. En la fracción "***y***" el denominador expresa el número de partes en las que se trocea la unidad, y el numerador "***x***" indica cuántas partes se toman. Por ejemplo:

Se pide implementar la clase **Fracciones** que solicite los datos de dos fracciones $\frac{a}{b}$ y $\frac{c}{d}$ y muestre por pantalla el resultado de Sumar, Restar, Multiplicar y Dividir ambas fracciones. Dada las limitaciones de la pantalla el ejemplo anterior se mostraría:

```
3/4 + 1/4 = 16/16
```

Las operaciones con fracciones se calculan de la siguiente manera:

Sumar: $\frac{a}{b}+\frac{c}{d}=\frac{a\times d+b\times c}{b\times d}$

Resta: $\frac{a}{b}-\frac{c}{d}=\frac{a\times d-b\times c}{b\times d}$

Multiplicación: $\frac{a}{b}\times\frac{c}{d}=\frac{a\times c}{b\times d}$

División: $\frac{a}{b}\div\frac{c}{d}=\frac{a\times d}{b\times c}$

22.

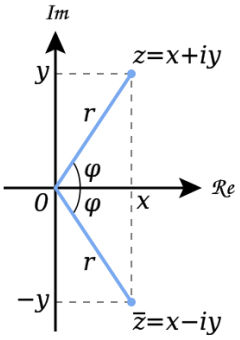

Operaciones con complejos. Se define un número complejo como un par ordenado de números reales donde x se define como parte real de z, y el segundo elemento y se define como parte imaginaria de z.

$z=(x,y)$

Los números complejos se pueden representar mediante dos ejes cartesianos donde la componte real está en el eje horizontal x y la parte imaginaria y en el eje vertical.

Se pide implementar la clase **Complejo** que solicite los datos de dos complejos $z_1=(a,b)$ y $z_2=(c,d)$ muestre por pantalla el resultado de Sumar, Restar, Multiplicar y Dividir ambos

complejos. Dada las limitaciones de la pantalla un número complejo se mostrará de la forma cartesiana $x+iy$.

Las operaciones con complejos se calculan de la siguiente manera:

Sumar: $(a,b)+(c,d)=(a+c,b+d)$

Resta: $(a,b)-(c,d)=(a-c,b-d)$

Multiplicación: $(a,b)\times(c,d)=(ac-bd,ad+bc)$

División: $\frac{(a,b)}{(c,d)}=\frac{(ac+bd,bc-ad)}{(c^2+d^2)}=\left(\frac{ac+bd}{c^2+d^2},\frac{bc-ad}{c^2+d^2}\right)$

23.

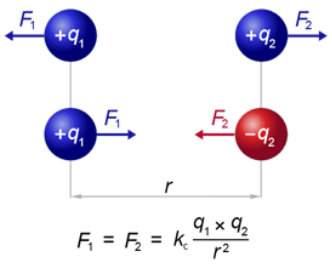

El estudio de las fuerzas de atracción o repulsión entre partículas cargadas fue realizado por el físico francés *Coulomb*, cuya ley dice lo siguiente:

Para cargas pequeñas (aproximadamente puntuales) la fuerza de atracción o de repulsión es directamente proporcional al producto de las cargas e inversamente proporcional al cuadrado de la distancia que las separa.

Su expresión matemática es:

$$F = k\frac{q_1 \cdot q_2}{r^2}$$

Donde:

- ***F*** es la *fuerza atractiva* o *repulsiva*.
- ***q₁*** y ***q₂*** son las *cargas eléctricas*.
- ***r*** la *distancia* entre ellas
- ***k*** es una *constante de proporcionalidad* que depende del sistema de unidades que se emplee y del medio material en el que se encuentran las cargas.

En el vacío y usando el *Sistema Internacional*, en el que ***F*** se expresa en *newtons*, ***q*** en *culombios* y ***r*** en *metros*, ***k*** vale aproximadamente:

$$k = 9 \cdot 10^9 \frac{Nm^2}{C^2}$$

Implementar una clase llamada **Cargas** de modo que:

a. **Tendrá tres atributos privados: q1**, **q2** y **r**. Donde las cargas serán valores en ***μC*** (micro C, p.ej. 3μC = $3x10^{-6}$C) y la distancia se aportará por el usuario en metros. Hay que tener en cuenta que el usuario indica una carga en ***μC*** pero si atendemos a las unidades de la constante ***k*** en la fórmula se debe trabajar en ***C***.

b. **Tendrá dos métodos públicos:**
   a) **void Leer()** que solicitará al usuario los valores de las *cargas* y la *distancia* entre ellas.

b) **double Fuerza()** que devolverá la *fuerza de atracción/repulsión* entre las cargas.

Codificar un programa que utilice dicha clase.

Ejemplos para comprobar las soluciones obtenidas:

q_1 = 3μC	q_2 = -8μC	r = 2m	F = -0.054 N
q_1 = -0.5μC	q_2 = 644μC	r = 3.5m	F = -0.237 N
q_1 = 2.8μC	q_2 = 7.5μC	r = 0.1374m	F = 10 N
q_1 = 4μC	q_2 = -8μC	r = 0.004m	F = -18000 N
q_1 = 1μC	q_2 = 2.5μC	r = 0.05m	F = 9 N

24.

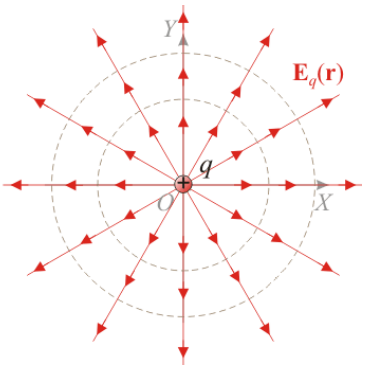

Si en las proximidades de una carga puntual ***q,*** colocamos sucesivamente cargas de prueba q_i, sabemos por la *ley de Coulomb* que dichas cargas se verán sometidas a una fuerza eléctrica. La intensidad del campo eléctrico ***E,*** medida en *Newton/Culombio*, creado por dicha carga puntual, se puede expresar del siguiente modo:

$$E = \frac{q}{4\pi\varepsilon r^2}$$

Donde:

- ***q*** es la *carga puntual* generadora del campo eléctrico.
- ***ε*** es la *constante dieléctrica* o *permitividad* del medio y cuyo valor en el vacío es:

$$\varepsilon_0 = 8.85 \cdot 10^{-12} \frac{C^2}{Nm^2}$$

- ***r*** es la distancia a la carga puntual.

Implementar una clase llamada **CampoElec** de modo que:

a. Tendrá dos atributos privados: **q** (valor en ***μC***) y **r** (valor en **m**). Al igual que en el ejercicio anterior, hay que tener en cuenta que el usuario indicará una carga en ***μC*** pero si atendemos a las unidades de la constante ε_0 en la fórmula se debe trabajar en ***C***.

b. Tendrá dos métodos públicos:

a) **void Leer()** que solicitará al usuario los valores de la *carga* y la *distancia*.

b) **double Intensidad()** que devolverá la *intensidad del campo eléctrico* creado por dicha carga puntual a la distancia **r**.

Codificar un programa que utilice dicha clase.

Ejemplos para comprobar las soluciones obtenidas:

q = 0.001μC	r = 0.02m	E = 2.25x10^4 N/C
q = 0.005μC	r = 0.3m	E = 499.5 N/C
q = 0.04μC	r = 2m	E = 89.9 N/C

25.- La ***energía cinética***, en la *mecánica clásica*, de una masa puntual depende de su *masa* y su *velocidad*. La ***energía potencial gravitatoria*** se define como la energía que poseen los cuerpos por el hecho de poseer *masa* y estar situados a una determinada *distancia* de la superficie terrestre. La ***energía mecánica*** es la suma de la energía cinética más la energía potencial.

A continuación se muestra cómo se expresan matemáticamente dichas energías y en qué unidad de miden:

Energía cinética:	***Energía potencial:***	***Unidad de medida:***
$$E_c = \frac{1}{2}mv^2$$ Donde: • ***m*** es la *masa* expresada en ***kg.*** • ***v*** es la *velocidad* expresada en ***m/s***	$$E_p = m \cdot g.h$$ Donde: • ***m*** es la *masa* expresada en ***kg.*** • ***g*** es la *gravedad* cuyo valor es de ***9.8 m/s²***. • ***h*** es la *altura* a la que se encuentra, expresada en ***m.***	La unidad de medida de la energía, en el S.I. es el ***Julio*** (***J***). Un ***Julio*** equivale a: $$J = \frac{kg \cdot m^2}{s^2}$$

Implementar una clase llamada **Energía** con las siguientes características:

a. **Tendrá 3 atributos privados: m** (expresada en ***kg***), **v** (expresada en ***km/h***) y **h** (expresada en ***km***). El alumno deberá **tener en cuenta en qué unidad se almacenan** los datos, y en qué unidad deben estar expresados para hacer las operaciones correctamente, de modo que el programa deberá **realizar las conversiones oportunas**.

b. Tendrá tres métodos públicos:
   a) **void Leer()** que solicitará al usuario los valores de *masa*, *velocidad* y *altura* de un determinado cuerpo en las unidades antes indicadas.
   b) **float ECinetica()** que devolverá la energía cinética.
   c) **float EPotencial()** que devolverá del energía potencial.

Codificar un programa que utilice dicha clase y muestre por pantalla la ***energía cinética***, la ***energía potencial*** y la ***energía mecánica*** del cuerpo indicado por el usuario.

Ejemplos para comprobar las soluciones obtenidas:

m = 75kg v = 32.4km/h h = 0.0025km	Ec = 3037.5J Ep = 1837.5J Em = 4875J
m = 2500kg v = 720km/h h = 3km	Ec = $5x10^7$J Ep = $7.35x10^7$J Em = $1.235x10^8$J
m = 200kg v = 10.8km/h h = 0.03km	Ec = 900J Ep = 58800J Em = 59700J