Geography Mini Test

Unit – I (Part A) **(10 Marks)**

यूनिट – I (भाग अ) **(10 अंक)**

Note: There are 5 questions in this unit. Attempt all questions. Each question carries 2 marks.

नोट : इस इकाई में 5 प्रश्न हैं। सभी प्रश्नों के उत्तर दें। प्रत्येक प्रश्न के 2 अंक निर्धारित हैं।

1. Define the term 'Doab' and give examples of it.

'दोआब' शब्द की परिभाषा दीजिए और इसके उदाहरण बताइए।

दोआब :- दो नदियों के बीच का विस्तृत मैदान दोआब (पंजाब में)

→ बारी - ब्यास और रावी दोआब] भारत में।

→ बिस्त - चनाब और सतलज दोआब

→ बेचज दोआब, रचना दोआब, सिन्धु सागर

2.

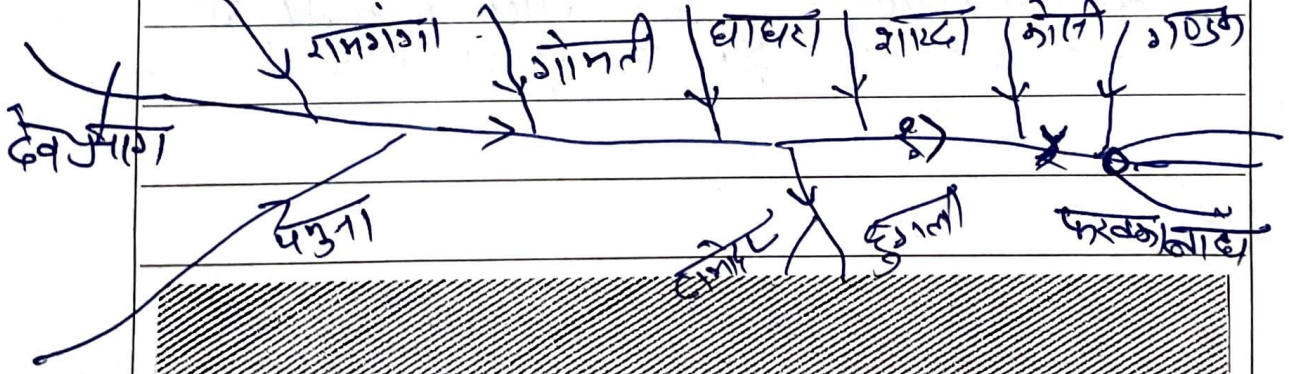

Name the major left-bank tributaries of the Ganga River from east to west.

गंगा नदी के बायें किनारे की प्रमुख सहायक नदियों के नाम पूर्व से पश्चिम की ओर बताइए।

→ गंगा की बायीं सहायक नदियाँ :- रामगंगा, ~~घाघरा~~ गोमती, घाघरा, शारदा, कोसी, गण्डक इत्यादि

Do Not Write Here

यहां कुछ नहीं लिखें

3. Define the 8°, 9°, and 10° channels.
8°, 9°, और 10° चैनल की परिभाषा दीजिए।

→ 10° चैनल :- लिटिल अण्डमान और दक्षिणी निकोबार के बीच के चैनल को।

→ 8° चैनल :- अमीनी / कदावती (लक्षद्वीप) को मालदीव से अलग करने वाला चैनल

→ 9° चैनल :- उत्तरी निकोबार और मध्य निकोबार के बीच का चैनल।

4. What are Marg, Bugyal, and Payar?
मर्ग, बुग्याल और पयार क्या हैं?

→ मर्ग :- पीरपंजाल, धौलाधार (लघु हिमालय) की श्रेणियों के बीच पाए जाने वाले घास के मैदान जिन्हें पश्चिम में मर्ग कहते हैं। उ० गुलमर्ग इत्यादि।

→ बुग्याल / पयार :- इन्हीं घास के मैदान को पूर्व में बुग्याल कहते हैं।

5.

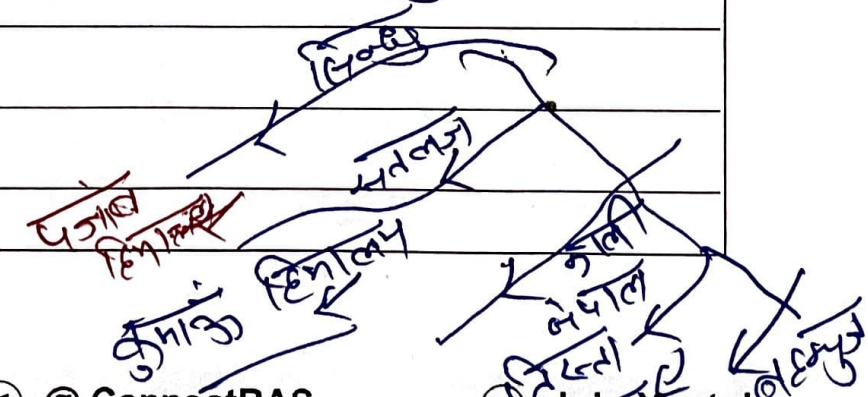

Which part of the Himalayas is called Kumaon Himalaya?
हिमालय का कौन सा भाग कुमाऊँ हिमालय कहलाता है?

→ कुमाऊँ :- सतलज और काली नदी के बीच के भाग को कुमाऊँ हिमालय कहते हैं।

Unit – I (Part B) **(20 Marks)**

यूनिट – I (भाग ब) **(20 अंक)**

Note: There are 4 questions in this unit. Attempt all questions. Each question carries 5 marks.

नोट : इस इकाई में 4 प्रश्न हैं। सभी प्रश्नों के उत्तर दें। प्रत्येक प्रश्न के 5 अंक निर्धारित हैं।

1.

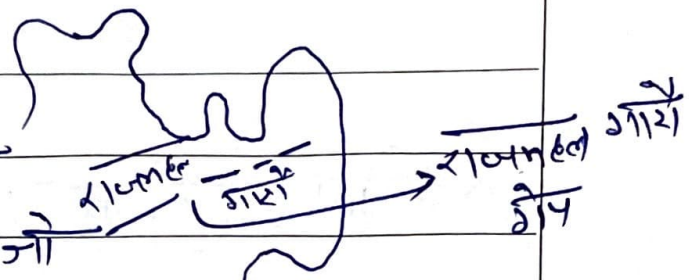

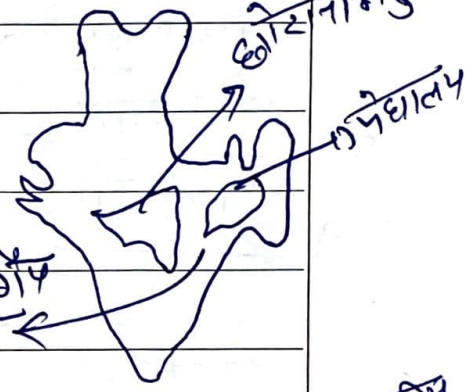

What is the Malda Gap (Rajmahal–Garo Gap)?

मालदा गैप (राजमहल– गारो गैप) क्या है?

छोटानागपुर
और मेघालय पठार को
अलग करने वाली दर्रा जो
राजमहल पहाड़ी (छोटानागपुर) तथा गारो, खासी जयन्तियों
वाली पहाड़ियाँ (मेघालय) के बीच की दर्रा
को मालदा गैप कहते हैं

राजमहल छोटानागपुर की
पहाड़ी और
गारो मेघालय की पहाड़ी
है

2.

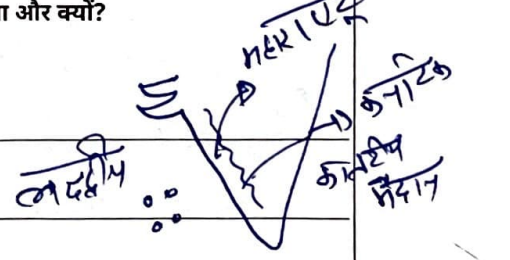

If a person has to go to Lakshadweep, through which coastal plain will he pass and why?

यदि किसी व्यक्ति को लक्षद्वीप जाना हो तो वह किस तटीय मैदान से होकर गुजरेगा और क्यों?

यदि किसी व्यक्ति को
लक्षद्वीप जाना हो तो वह
कर्नाटक के तटीय मैदान जो पश्चिम का
तटीय मैदान है वहा से गुजरना होगा।
क्योंकि महाराष्ट्र के तटीय मैदान के
पूर्व में पश्चिमी घाट की पहाड़ियाँ हैं जो
विभिन्न दर्रों की सहायता से जोड़ने ने

सहायक है।

- लक्षद्वीप के लिए हमें पश्चिमी तटीय मैदान से होकर गुजरना पड़ेगा।

3.

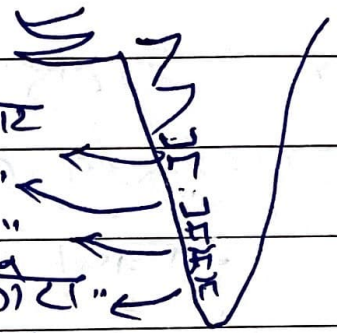

Describe the major mountain passes of South India, arranged from north to south.
दक्षिण भारत के प्रमुख पर्वतीय दर्रों का उत्तर से दक्षिण की ओर क्रमवार वर्णन कीजिए।

- दक्षिण भारत की दर्रा :-

थाल घाट :- मुम्बई से कोलकत्ता वाया नासिक

भोर घाट :- मुम्बई से पूना

पाल घाट :- कोच्ची से चेन्नई

सेनकोटा :- तिरुवनन्तपुरम को मदुरै से जोड़ता है।

- यह सारी दर्रा पश्चिमी घाट में जो क्रमशः महाबलेश्वर से नीलगिरी (थाल) सेनकोटा - (अन्नामलाई और कार्डमम) इत्यादि

4.

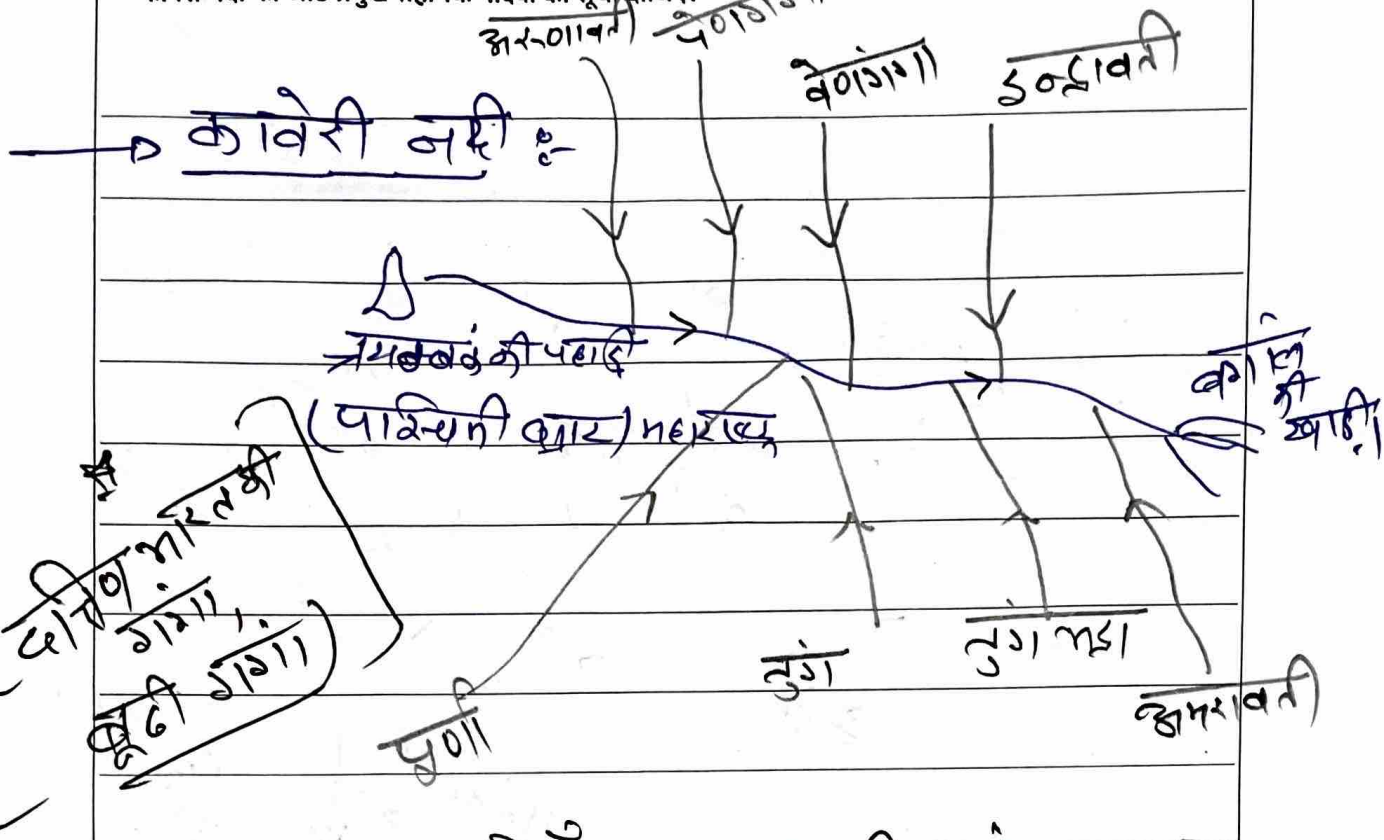

List eight major tributaries of the Kaveri River.
कावेरी नदी की आठ प्रमुख सहायक नदियों की सूची दीजिए।

आठ सहायक नदियाँ :- इन्द्रावती, तुंगा, तुंगभद्रा, पेणगंगा, वेणगंगा, ~~इन्द्रा~~ अरुणावती, अमरावती, पूर्णा

Do Not Write Here
यहाँ कुछ नहीं लिखें