2007年10月四川省公务员考试《行测》真题

第一部分 数量关系

一、数字推理：共5 道题。给你一个数列，但其中缺少一项，要求你仔细观察数列的排列规律，然后从四个供选择的选项中选出你认为最合理的一项，来填补空缺项。

请开始答题：

1. 12, 14, 20, 38 ( )

A.46　　B.52　　C.64　　D.92

2. 1，3/2，11/6 ，25/12( )

A.133/60　　B.137/60　　C.141/60　　D.147/60

3. ( )

28　36

10　18　18

1　9　9　9

A.18　　B.28　　C.54　　D.64

4. 81, 64, 121, 36 ( )16

A.144　　B.169　　C.196　　D.225

5. 3,3 ,5,10, 7,21 ,9,36 ( )

A.10,50　　B.11,45　　C.11,55　　D.11,40

二、数学运算：共10 道题。你可以在草稿纸上运算，遇到难题，你可以跳过不做，待你有时间再返回来做。

请开始答题：

6.3×10^4比4×10^3大多少？( )

A.25%　　B.50%　　C.750%　　D.650%

7.某计算机厂要在规定的时间内生产一批计算机，如果每天生产140 台，可以提前3 天完成；如果每天生产120 台，就要再生产3 天才能完成，问规定完成的时间是多少天？( )

A.30　　B.33　　C.36　　D.39

8.祖父年龄70 岁，长孙20 岁，次孙13 岁，幼孙7 岁，问多少年后，三个孙子的年龄之和与祖父的年龄相等？( )

A.10　　B.12　　C.15　　D.20

9.若$f(a，b)=3a-\frac{1}{2}b$，那么$f(10,6)$的值是( )。

A.13　　B.27　　C.29　　D.60

10.有银铜合金10 公斤，加入铜后，其中含银2 份，含铜3 份。如加入的铜增加1 倍，

那么银占3 份，铜占7 份，试问初次加入的铜是多少公斤？( )

A.3　　B.4　　C.5　　D.6

11.三角形的内角和为180°，问六边形的内角和是多少度？( )

A.720　　B.600　　C.480　　D.260

12.一居民楼内电线的保险丝只能允许同时使用6 台空调，现有8 户人家各安装了一台空调，问在一天(24 小时)内，平均每户最多可使用空调多少小时？( )

A.16　　B.18　　C.20　　D.22

13.

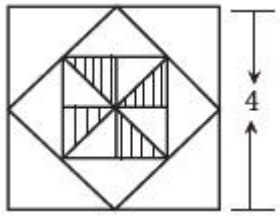

试求出右边图形中阴影部分的面积。( )

A.3　　B.2　　C.1.5　　D.1

14.钟表的时针与分针在4 点多少分第一次重合？( )

A.$22\frac{7}{11}$分　　B.$21\frac{9}{11}$分　　C.$19\frac{8}{11}$分　　D.$20\frac{7}{13}$分

15.足球比赛的记分规则为：胜一场得3 分；平一场得1 分；负一场得0 分。一个队打了14 场，负5 场，共得19 分，那么这个队胜了几场？( )

A.3　　B.4　　C.5　　D.6

第二部分 言语理解与表达

本部分包括三种类型的试题：

一、选词填空：共10 题，要求你从所给的四个选项中选出一个填空，使句子的意思表达得最准确。

请开始答题：

16.人类正面临着全球变暖的挑战，联合国的一份报告为我们( )了气候变化将会产生的灾难性后果。

A.概括　　B.描述　　C.记录　　D.记述

17.什么事情已成为你的禁忌？再深入地想一想，你有必要让自己如此的不自由吗？人们有时常常让自己被一些风俗、习惯、禁忌所限制，( )。

A.进退不得　　B.疲惫不堪　　C.前思后想　　D.无从启齿

18.买彩票当然是希望有机会中大奖，但彩民不要( )地去追求这种机会。

A.决意　　B.随意　　C.刻意　　D.任意

19.不要害怕去学新的东西，知识没有( )，是可以随身携带的宝藏，没有人会被它压垮，而且愈多你愈身心矫健。

A.重量　　B.大小　　C.困难　　D.期限

20.长期大量使用有毒农药，会对土地产生严重的不良( )。

A.危害　　B.损害　　C.作用　　D.后果

21.由于加强了管理，整个小区的面貌有了很大的( )。

A.改进　　B.改变　　C.改善　　D.改观

22.这些案犯私自印制已注册商标以及( )、( )、( )假冒商品的行为均已构成犯罪。

A.运输、销售、制作　　B.销售、运输、制作

C.制作、运输、销售　　D.制作、销售、运输

23.人与人之间的相处，彼此需要有一些空间，有时太过亲近，不小心失了( )，口无遮拦，就会造成彼此的紧张和伤害。

A. 氛围　　B.空间　　C.分寸　　D.和气

24.对孩子来说，没有哪种( )比同龄人的音容笑貌、一举一动更能引起心灵的共鸣。

A.方法　　B.方式　　C.形式　　D.行为

25.( )一种相互信任的关系，是进行交流和沟通的基础。

A.建立　　B.确立　　C.形成　　D.达成

二、语句表达：共10 题，要求你从语气、词序、语法结构等方面对有关语句做出判断。

请开始答题：

26.下列四句话中有一句可以产生不同的理解，请把这个有歧义的句子找出来( )。

A.门没有锁，咱们进去吧　　B.雪终于停了，它好像累了

C.文先生在苏州的地位让人羡慕　　D.烟雾中，熊辉陷入了对往事的回忆

27.下列四句话中有一句可以产生不同的理解，请把这个有歧义的句子找出来( )。

A.我们单位新来的经理昨天生病了　　B.几天不见，你长本事了，这事你都能干

C.孩子大些了，上学了，还是有操不完的心　　D.他知道小三的为人，所以毫不犹豫地把钱给了他

28.下列四句话中有一句可以产生不同的理解，请把这个有歧义的句子找出来( )。

A.他根本不是你想象中的那种小人　　B.那种场合，他根本不会说英语

C.对于华夏证券的未来，重组仅仅是个开端　　D.小孩子们往往认为改变形象就是改变命运

29.下列四句话中有一句可以产生不同的理解，请把这个有歧义的句子找出来( )。

A.面对人类，失去慈悲之心的医学是冷冰冰的，有缺陷的

B.他在树上爬上爬下，轻捷得像只猴子，一干就是两个多小时

C.新来的水库工土地的技术员走进屋就嚷了起来：“我现在就要热饭”

D.只有做到对知识智力资源的有效配置和利用，才可能增加科技创新能力

30.下列四句话中有一句可以产生不同的理解，请把这个有歧义的句子找出来( )。

A.与当年单位里的老同志偶然相遇，忆及当年，我们都不胜感慨

B.这块地本来就好，况且又上足了肥，明年你家小麦收成肯定差不了

C.引来滔滔江水，把这漫漫黄沙改造成良田沃野，这是一个多么雄伟的蓝图

D.这家公司加工的眼镜镜片，不像别的公司那样，看上去有一种比实际厚度要薄的感觉

31.从给出的几句话中选出有语病的一句( )。

A.作为一个外国人，她觉得上海很不错　　B.作为一个外国人，觉得上海真的很不错

C.作为一个外国人，我觉得上海真的很不错　　D.他虽然是一个外国人，但他觉得上海很不错

32.从给出的几句话中选出有语病的一句( )。

A.为了让酒店的内部设计足够有趣，我们下了很多工夫

B.为了让酒店的内部设计也足够有趣，我们下了很多工夫

C.为了让酒店的内部设计也足够有趣，我们也下了很多工夫

D.为了让酒店的内部设计足够有趣，我们确实下了很多工夫

33.从给出的几句话中选出有语病的一句( )。

A.炒股票是一个同庄家较量的过程，更是一个同自己较量的过程

B.炒股票既是一个同庄家较量的过程，也是一个同自己较量的过程

C.炒股票是一个同庄家较量的过程，也即是一个同自己较量的过程

D.炒股票不仅是一个同庄家较量的过程，同时也是一个同自己较量的过程

34.从给出的几句话中选出有语病的一句( )。

A.好奇本来就是人的天性，如果有不当的好奇心，那往往成为纷争的因由、祸患的起源

B.好奇本来就是人的天性，但是不当的好奇心，却往往成为纷争的因由、祸患的起源

C.好奇本来就是人的天性，但是好奇心不当，反而会成为纷争的因由、祸患的起源

D.好奇本来就是人的天性，假如有不当的好奇心，纷争往往难以避免，祸患也许就会降临

35.从给出的几句话中选出没有语病的一句( )。

A.大伙通过提高工效、合理调配和技术改造，干劲更大了

B.通过合理调配和技术改造，工效提高了，大伙的干劲更大了

C.通过提高工效，合理调配技术改造，大伙的干劲比以前大多了

D.大伙现在干劲大，是因为调配技术改造合理了，工效得到了提高

三、阅读理解：共10 题，每道题包含一段文字，后面是一个不完整的陈述，要求你从四个选项中选出一项来完成陈述。注意：答案可能是对文字内容的复述，有时则满足了陈述中其他方面的要求，你的选择应与所提要求最相符合。

请开始答题：

36.坐车系安全带，看似是一件小事，一种习惯，却能反映出一个人的意识和修养。俗话说，针眼大的孔，能透过斗大的风。自觉遵纪守法，从一点一滴做起。只要从自己做起，并且养成一种习惯，我们的社会就会向着更加文明的时代进发。

对划横线的文字理解正确的是( )。

A.就是再小的缝隙，风也能穿过　　B.风是自然存在的，它无所不至

C.良好的生活习惯需要从点滴做起　　D.从生活习惯上可以看出一个人品质

37.美国国家海洋和大气层管理局海洋数据中心的科学家对20 世纪50 年代至90 年代间

在世界各地进行的510 万次海洋测量分析后指出，全球变暖时，大多数热量被海洋吸收，在过去40 年间，海表下300 米内海水温度平均升高了0.31 摄氏度，3000 米内水温平均升高0.06 摄氏度。

下面对短文提供的信息所做的概括，正确的一项是( )

A.美国科学家对海洋做了长期大量的测量分析工作　　B.美国科学家通过长期测量分析发现地球正在变暖

C.美国科学家指出全球变暖时热量大部分被海洋吸收　　D.美国科学家以大量数据证明海水温度在不断升高

38.上海零点市场调查公司将上海、北京、广州三地家庭的子女教育与养成费用支出情况做了一个比较，发现三地家庭为子女教育支付给学校的费用水平，以北京最低；而在其他教育支出方面，以上海家庭的支出水平显著较低；总体水平而论，上海孩子所获得的零花钱和所需家长承担的生活费用也低于京穗。通过这段文字我们可以知道，广州家庭( )

A.给孩子的零花钱少于北京　　B.为子女教育支出总体水平高于上海

C.在其他教育方面的支出水平介于北京、上海之间　D.为子女教育支付给学校的费用水平介于北京、上海之间

39.环境文化从广义上讲，既包括物质成果，又包括精神的成果；从狭义上讲，则只包括精神的成果，它主要指那些在环境保护问题上所取得的，民族的，国家的，甚至是整个人类的广泛共识，以及含有这些“共识”内容的多种文化艺术的表现形式。

文段中的“它”字指代的应是( )。

A.环境文化　　B.广义环境文化　　C.狭义环境文化　　D.精神成果和物质成果

40.森林与水血脉相依，森林作为陆地生态系统的主体和自然界功能最完善的资源库，具有调节气候、涵养水源、保持水土、防风固沙、改良土壤、减少污染等多种功能，对保护人类生态环境起着决定性的和不可替代的作用。据专家研究，森林对降雨有着重新分配的作用，25%的降雨量可为植被蓄存吸收。一般认为，5 万亩的林木就相当于一座100 万立方米的水库。这段话主要谈论的是( )。

A.保护森林的重要性　　B.保护水源的重要性

C.人类生存的生态环境　　D.水与森林的依存关系

请根据下文回答41～45 题：

“一种语言在世界上有大量增长的需求，本身就表现出这个国家、这个民族在世界的地位、它的综合国力以及它在世界上的形象，更重要的是表现各国对这个国家未来的预测。”

章新胜对媒体说。

北京大学教授、世界汉语教学学会会长陆俭明说，汉语在法国发展势头很快，英语、日语、西班牙语的年增长率是2%～4%，汉语则高达38%；在日本，汉语已成为继英语之后的第二大外语，“汉语热”直追“英语热”；在澳大利亚，汉语已经超过意大利语，成为澳大利亚第一外语。

《纽约时报》曾刊登一篇题为《2040 年的中国》的文章，文中写道，到2040 年，在世界各地召开的各类科学会议上将随处可以听到中文，而美国国内各种音乐排行榜上的中文歌曲也会[ ]。这当然是一种假设。今天的现实是：根据美国人口普查局2003 年9 月公布的调查报告，中文在美国已成为仅次于西班牙语的第二大外语。2003 年底，美国大学理事会宣布设立AP 中文项目，这意味着美国中学生选修的汉语课程将计入他们未来在大学中的

学分，汉语成为美国大学入学统考中认定的外语项目之一。

一种语言能够引起热潮，除了该国国力、侨民分布外，文化的魅力是难以量化而又绵绵不绝的动力。“语

言的学习会加强文化认同感，语言永远只是载体，把中华文化推向世界是汉语教学的目的。”陆教授说，“当然我们更注重自然地呈现真实，增进了解，消除误会，而不是所谓‘文化扩张’。”

在国外设立专门机构推广本国语言文化，已经成为国际通行做法。英国有文化委员会，法国有法语联盟，德国有歌德学院，西班牙有塞万提斯学院。法国总统希拉克不遗余力地推广法语。塞万提斯学院的院长由西班牙国王兼任。而中国刚刚推出的孔子学院，则意在借助圣人声望向世界推展汉语及其背后广博文化。

2004 年11 月21 日，中国第一所海外“孔子学院”在韩国举行挂牌仪式。而此前两天，中国国家对外汉语教学领导小组办公室(国家汉办)主任严美华和美国马里兰大学国际项目部在马里兰大学签署了双方共同建设马里兰大学孔子学院的协议。

目前，中国国家汉办已与瑞典、乌兹别克斯坦等国签署了有关建立孔子学院的协议，未来几年内将在全世界建立100 所孔子学院。

孔子，这个中国文化的辉煌符号，一个曾经被自己的子孙轮番践踏的圣人，自改革开放以来，随着中国日益融入世界与逐渐寻回文化自信，第一次被中国官方在如此正面、积极的意义上运用。而其使命，亦伟大艰巨；在全球化的世界里，推进中国汉语战略，推动汉语成为强势语言。

41.填写在短文第三段[ ]处最恰当的词语是( )。

A.名列前茅　　B.比比皆是　　C.大放异彩　　D.无人不晓

42.对《纽约时报》上《2040 年的中国》提出的假设，作者认为( )。

A.完全是假设根本不可能实现　　B.虽然有点夸张但并非没可能

C.从现状看实现那样的目标非常困难　　D.今后会有更多的大学开设汉语课程

43.作者认为，语言传播的持久动力是( )。

A.国家是否投资大力推广　　B.本国侨民在外生活需求

C.语言承载的文化的吸引力　　D.语言是否优美动听易学

44.在推广本国语言文化方面，国际惯例是( )。

A.请世界名人书写院名　　B.由总统担任推广大使

C.由专门机构承担重任　　D.为学习者建立大联盟

45.关于孔子学院，以下哪种描述是正确的？( )

A.中国在很早以前就设立了孔子学院　　B.美国设立孔子学院的时间实际上比韩国早

C.孔子学院的设立引起国内外媒体的广泛关注　　D.筹建孔子学院是国家汉办今后的一项重要工作

第三部分 判断推理

(共40 题，参考时限33 分钟)

本部分包括四种类型的题目：

一、图形推理：共5 题。每道题包含两套图形和可供选择的4 个图形。这两套图形具有某种相似性，也存在某种差异。要求你从四个选项中选择你认为最适合取代问号的一个。正确的答案应不仅使两套图形表现出最大的相似性，而且使第二套图形也表现出自己的特征。

请开始答题：

46. 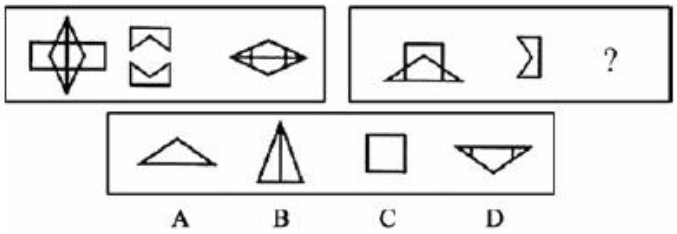

47. 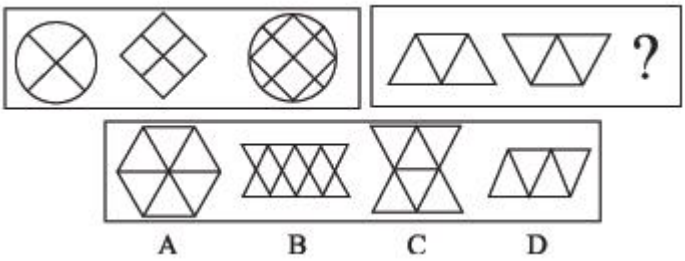

48. 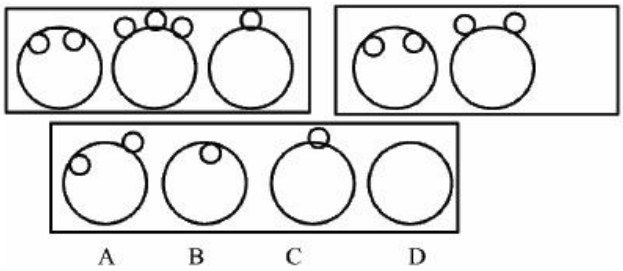

49. 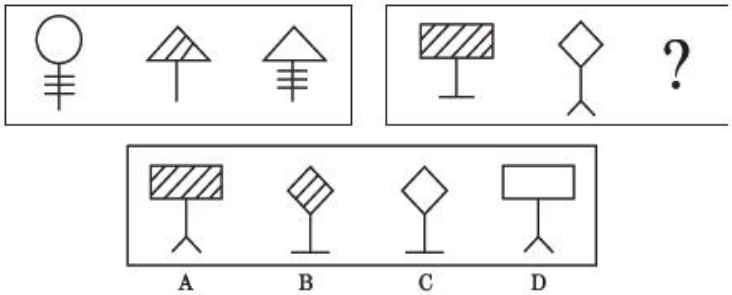

50. 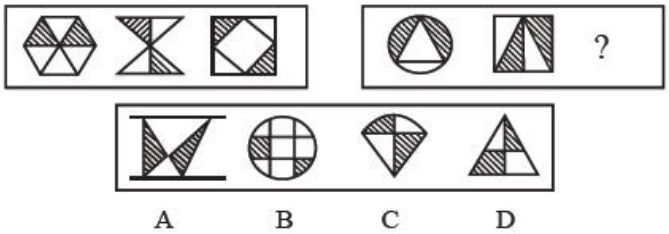

二、事件排序：共5 题。每道题给出五个事件，每个事件是以简短语句表述的，接着给出四种假定发生顺序的四个数字序列，请你选出其中最合乎逻辑的一种事件顺序。在回答问题时，你可根据自己的一般知识和对事件间逻辑关系的理解作些补充或合理的假设，以填补缺欠的信息。但要注意以最少的假设来联系和安排这五个事件的发生顺序。

请开始答题：

51.(1)百年老树枝繁叶茂　　(2)勘测施工线路　　(3)将老树平行移动300 米

(4)研究制定移动方案　　(5)老树萌发新芽

A.5－2－3－4－1　　B.1－2－4－3－5　　C.1－2－3－4－5　　D.2－1－4－3－5

52.(1)影响原油开采　　(2)断流时间增加　　(3)入海口海水倒灌　　(4)河水浪费严重

(5)油田被迫减产

A.3－1－5－4－2　　B.2－4－3－5－1　　C.5－3－1－4－2　　D.4－2－3－1－5

53.(1)发生爆炸　　(2)设备老化　　(3)擅自离岗　　(4)原料外溢　　(5)隔离审查

A.2－3－4－5－1　　B.5－2－4－1－3　　C.2－3－4－1－5　　D.5－4－1－2－3

54.(1)将金属片加工成齿状　　(2)被叶片的形状吸引　　(3)发现切割木料卓有成效

(4)手指被划破　　(5)无意中抓住一株野草

A.1－3－5－4－2　　B.2－1－3－5－4　　C.5－4－2－1－3　　D.5－2－4－1－3

55.(1)实行平均分配　　(2)企业陷入困境　　(3)工人积极性提高　　(4)企业得到蓬勃发展

(5)改革分配制度，实行按劳分配

A.1－2－4－3－5　　B.1－2－5－3－4　　C.5－3－4－1－2　　D.2－1－5－3－4

三、定义判断：共10 题，每道题先给出一个概念的定义，然后分别列出四种行为，要求你严格依据定义从中选出一个最符合或最不符合该定义的答案。注意：假设这个定义是正确的，不容置疑的。

请开始答题：

56.正当防卫：是对正在进行不法侵害的行为人采取造成一定损害的方法，以防止公共利益、本人或者他人的人身和其他权利免遭侵害。

据此判断，下列哪种行为不属于正当防卫( )。

A.集市上张三和李四因琐事发生冲突，张三持械动手打李四，李四还手不慎打伤张三

B.李明下班回家见一个小偷正在偷邻居家的自行车，小偷欲逃跑，李明与其扭打不慎将其打伤

C.深夜一女青年路上行走遭遇三男青年施暴，并导致自己多处受伤，厮打中该女子用随身携带的水果刀戳中一男青年颈动脉，致使其失血过多而死

D.某小偷进屋行窃，被主人发现，该房屋主人立即拿起棍棒等器械击打该小偷，小偷还手后不慎将主人打成重伤

57.消费者监督权：是指消费者享有对商品和服务以及保护消费者权益工作进行监督的权利。

根据上述定义，下列行为属于使消费者监督权范围的是( )。

A.小赵在商店中专门购买假冒伪劣商品以获取赔偿

B.一家烤鸡店为战胜对手，向消费者称对手的货源不合格

C.小张发现某商场的电梯存在安全隐患，立即报告给有关部门

D.老王在一商店买回了变质的食品，马上回去要求退换

58.创伤后应激障碍：是一种极度的灾难的持续效果，即经历了创伤以后，持续的、不必要的、无法控制的无关事件的念头，强烈的避免提及事件的愿望、睡眠障碍、社会退缩以及强烈警觉的焦虑障碍。

下列不属于创伤后应激障碍的是( )。

A.从伊拉克战场上回来的美国士兵，很多人患上了失眠、焦虑甚至严重的精神疾病

B.扬扬小时候在邻居张阿姨家被狗咬过一口，从此再也不想去她们家了

C.小张曾经被困在电梯里五个多小时，当时感觉自己没救了，最后居然化险为夷，但从此小张常做被困在电梯里的梦，而且以后再也不敢乘坐电梯了

D.目睹了儿子阿毛被野兽叼走的一幕，失魂落魄的祥林嫂见了人就说："我真傻，真的，我单知道下雪的时候，野兽在山坳里没食吃，会到村里来，我不知道春天也会有……"

59.失眠症：入睡困难或睡眠保持困难，且醒后疲乏，精神不振，每周至少出现三次，持续一个月以上，下列描述的情形最符合失眠症的是( )。

A.小王两个月来被别人发现过好几次梦游　　B.老张近几年每天只睡三个小时

C.张小姐有五周几乎每天晚上醒好几次，白天没精神　　D.刘先生每逢出差就会整夜睡不着觉

60.知觉恒常性：知觉系统能在一定范围内保持对客观事物的稳定地认识，而不随知觉条件或感觉映像模式的改变而改变。下列属于知觉恒常性的是( )。

A.5 岁的明明第一次坐飞机，在空中看到地面的人小得像蚂蚁，很是奇怪"人怎么变得那么小？"

B.同样的水，由大杯子倒进小杯子，明明觉得水变多了

C.明明坐车的时候，看到路两旁的树也在跑，感到很疑惑

D.妈妈今天换了一身衣服，头发也染了颜色，但明明还是一眼就认出了妈妈

61.财产处分行为：是指直接发生财产权移转或消灭效果的行为。财产处分行为的结果是使权利的移转，权利内容的缩小或改变，权利上设定负担以及权利消灭等。根据上述定义，下述行为中不属于财产处分行为的是( )。

A.为担保一笔债务，甲公司将自己所有的房产抵押，抵押行为使甲公司对该房产的所有权受到限制

B.乙抛弃自己的电视机，抛弃行为使乙对该电视机的所有权消灭

C.丙与丁订立合同，出卖丙的家传古画，并约定7 日后丙交付古画，合同行为使丙负担着7 日后移转古画所有权的义务

D.丁免除丙的金钱债务，免除行为使丙不必履行偿还金钱的义务

62.重量：是指地球对其附近物体的吸引力大小，同一物体在地球的不同位置所受的吸引力不同。

下列哪一种说法不符合重量的定义？( )

A.同一物体在同一地点的地表和1000 米的上空的重量不同　　B.同一物体在北极和赤道的重量不同

C.同一物体在海拔高度相同的两个地点重量不同　　D.同一物体在和地心距离相同的两个地点重量相同

63.受贿：国家工作人员、集体经济组织工作人员或者其他从事公务的人员，利用职务上的便利，索取或者非法收受他人财物，为他人谋取利益的行为，

根据以上定义，下面哪种行为是受贿？( )

A.甲是某厂财务主管，给乙报销时，多报销2000 元，事后与乙平分，二人各得1000元

B.卫某(女)因盗窃金店而被公安机关收审，贾某负责审理这个案子，卫某想让贾某帮助她，即以身相许，尔后贾某便利用自己的职权设法使卫某逃避了法律制裁

C.刘某想倒卖彩电，就托人找到电视机厂主管彩电批发的王某，送去10000 元人民币，希望李某按批发价卖给他100 台彩电，王某收到钱后交给了领导

D.王某主管某单位分房子，李某为了给他在该单位工作的儿子分得一套住房，就给王某送去价值5000 元的厚礼，王某得到钱后给甲的儿子分了房子

64. 个人合伙：是指两个以上公民按照协议，各自提供资金、实物、技术等，合伙经营、共同劳动。

根据上述定义，下面的方式属于个人合伙经营的是( )。

A.赵某与钱某经口头协议，在闹市区租门面房合伙经营服装店，不久房主孙某同意将门面房折价2 万元加入合伙，但不参与经营，只每半年收取经营收益10%

B.王某和孙某都在同一个市场卖盒饭，后有某公司要求每天定时定量送盒饭，由于数量较多，而人均不能独立接单，因此二人协议联合接单，每人分别承担总盒饭数的一半的任务，收入各半

C.陈某需要一间画室创作，但苦于经济拮据，只能在街边作画，有一路人张某看中陈某的画工，打算将自己闲置的房子借陈某作画室用，待陈某的作品出卖后再补给其房租

D.刘某与朱某是最亲密的伙伴，刘某要经营啤酒生意，但苦于缺乏资金。朱某慷慨解囊借5 万元给刘某，刘某表示将5 万元算入公司股份，到年底给朱某按股分红，但如果公司亏损则朱某不承担任何风险，完全由刘某承担。朱某未置可否，称怎么样都行。

65.行政许可：是指行政主体根据行政相对人的申请，依法赋予其从事某种事项或活动的资格或者权利的行政行为。根据以上定义，下列行为属于行政许可的是( )。

A.登记　　B.产品质量认证　　C.颁发营业执照　　D.授予荣誉称号

四、演绎推理：共10 题，每题给出一段陈述，这段陈述被假设是正确的，不容置疑的。要求你根据这段陈述，选出一个答案。注意，正确答案应与所给的陈述相符合，不需要任何附加说明即可以从陈述中直接推出。

请开始答题：

66.在合成氨的过程中，没加入催化剂时，反应速率很慢，加入铁作为催化剂后，反应速率加快，而铁的化学性质却没有发生改变。

据此可以判断下列正确的选项是( )。

A.催化剂铁在未改变自身化学性质的情况下，加速了氨的合成过程

B.催化剂都能加快化学反应的速率

C.合成氨的中间过程，对铁的性质没有影响

D.所有的化学反应都需要催化剂的参与

67.早期宇宙中仅含有最轻的元素，氢和氦。重一些的元素比如碳，仅在星体核反应中形成，并在星体爆炸时被发散。一层最近发现的星云中含的碳是几十亿年前形成的，当时宇宙的年龄还不到二十亿年。

由此可知( )。

A.气云中都含有氢和氦　　B.最早的星体里面只含有氢

C.在宇宙二十亿岁之前，就有星星形成了　　D.气云中的碳稍后又成为组成星体的一部分

68.狭义的心育指培养良好的性情，广义的心育则指完善人格，包括培养性情，也包括培养高尚的道德感，我国现行学校教育虽较重视德育，但对学生心理健康缺乏足够的关注。许多孩子尽管道德感很强，心理却很不成熟，常常不能接纳现实的自我。由此可以推出( )。

A.德育不能代替心育　　B.心理越成熟的人道德感越弱

C.德育对完善学生的人格不起作用　　D.我国现行学校教育没有心育的内容

69.为验证一种治疗高血压的新药疗效如何，临床医生给100 位高血压患者使用该药物。有65 人的血压的确下降了。因此制药厂宣称该药的确有效。最能削弱以上结论的是( )。

A.服药期间测量血压时间不固定，而高血压患者的血压在一天中原本有一定波动

B.给高血压患者服有一种和该药物外型一致但不含药物成分的药片，患者血压不下降

C.给一组100 名高血压患者服用该药物，另外一组100 名高血压患者服用外型一致但不含药物成分的药物，

前一组患者中血压下降人数和后一组患者中一样多。

D.医生给1000 名高血压患者使用该药物，患者中只有500 人血压下降

70.有报道指出：海洛因成瘾的人最终都会试图戒掉，主要基于以下两个原因：维持吸毒的花销和害怕被捕。如果海洛因被合法化并能廉价的得到，那么这两个原因就都不适用了。由此可以推测( )。

A.海洛因合法化之后，其价格肯定会降低

B.使吸毒者更容易得到戒毒治疗，会增加他们戒毒的信心

C.减轻对吸毒者的刑事惩罚，并不会增加新的吸毒者的出现

D.如果海洛因能被合法化以及廉价的买到，那么吸毒者就不大可能试图克服毒瘾了

71.美国经济学家马尔萨斯提出："人口增长的趋势永远快于生产的增长。如果不加控制，人口总是按几何级数增长，而生活资料只能按照算数级数增长，人口扩张到生活资料仅能够维持生存的极限时，就会出现饥饿、战争和疾病。"由此可推出( )。

A.只要有效的控制住人口，就能从根本上避免饥饿、战争和疾病

B.人口增长，是一切战争和疾病的直接原因

C.人口增长速度和生产增长速度的不协调，将会导致战争等后续问题

D.人类永远无法避免饥饿、战争和疾病，因为人口增长是必然的

72.经济学家指出：任何经济有效率的国家都能创造财富。这样的国家只有财富平均分配时才能保持政治稳定，财富平均分配又会消灭风险，而风险正是经济运转必不可少的前提条件。

以下结论哪一项是正确的？( )

A.没有一个国家能无限期的既保持政治稳定，又有巨额财富

B.没有一个国家能无限期的既能保持经济有效，又能保持政治稳定

C.经济效率的提高会刺激风险的出现，而风险又反过来促进了经济效率的提高

D.只要能平均分配财富的国家就能无限期的保持政治的稳定

73.未来深海水下线缆的外皮是由玻璃制成的，而不是特殊的钢材或铝合金。因为金属具有颗粒状的微观结构，在深海压力之下，粒子交界处的金属外皮容易断裂。而玻璃看起来虽然是固体，但压力之下可以流动，因此可以视为液体。由此可以推出( )。

A.一切所谓的固体，几乎都可以被视为缓慢流动的液体

B.玻璃比起钢材或铝合金，更适合做建筑材料

C.液体没有颗粒状的微观结构

D.在未来的深海操作中，玻璃钢将取代金属，发挥更大的作用

74.小吴和小李选了相同的5 门课，但是他们只在历史这门课上得到一样的分数。每门课的分数范围从60 到100 分。那么根据以下哪个陈述，可以判断出小吴这5 门课的平均分比小李高( )。

A.小吴的最低分在历史课，小李的最低分在数学课　　B.小吴的最低分和小李的最高分的分数一样

C.小吴在3 门课中的分数比小李高　　D.小吴的最高分比小李的最高分要高

75.一军用仓库被窃，公安部门已掌握如下线索：①甲、乙、丙三人至少有一个是窃贼；

②如甲是窃贼，则乙一定是同案犯；　　③盗窃发生时，乙正在影剧院看电影。

由此可以推出( )。

A.甲、乙、丙都是窃贼　　B.甲和乙都是窃贼　　C.丙是窃贼　　D.甲是窃贼

五、常识判断：共10 道题，要求你依据常识做出判断。请注意，似乎合理的答案可能有多种，你应选择最为合理的一个。

请开始答题：

76.公民甲想与妻子乙离婚，但乙不同意，甲就决定杀害乙。在乙的生日那天，甲将一包毒药拌在了乙最喜欢吃的菜里。不料乙的朋友丙来到他们家里为乙庆祝生日，并先吃了拌有毒药的菜，甲见丙吃那盘菜也很着急，但是怕事情败露而没有阻止丙，最后导致丙中毒死亡。甲的行为( )。

A.构成故事杀人罪　　B.构成过失致人死亡罪

C.构成投毒罪　　D.算比较严重的违法行为，但未构成犯罪

77.根据《中华人民共和国劳动法》的规定，关于用人单位与劳动者之间劳动争议的解决，以下说法正确的是( )。

A.当事人向本单位劳动争议调解委员会申请调解，是解决争议的必经程序

B.若一方当事人不履行生效的劳动仲裁裁决，另一方当事人可以申请人民法院强制执行

C.当事人可以直接向人民法院提起诉讼

D.劳动争议仲裁委员会具有劳动争议的最终裁决权，仲裁裁决一经作出立即生效

78.将植物的种子放到塑料袋里保存，结果是( )。

A.有利于种子萌发　　B.有利于种子长期保存

C.对种子保存和萌发有害　　D.刺激种子的生长活力

79.为了保护水资源，提倡洗衣物时使用无磷洗衣粉，原因是大量含磷污水进入河湖后，致使( )。

A.大量鱼类中毒死亡

B.水体富营养化，缺氧导致水生物大量死亡，水体变臭

C.磷化物和某些有机物产生化学反应，使水体变臭，生物死亡

D.磷化物抑制藻类生长，使鱼类缺乏饵料死亡

80.我们把煤桶提到四层楼时，使煤增加了约80 公斤·米的势能，可是，煤在炉子里烧尽后，这势能跑到哪里去了？( )

A.留在了燃烧产物里了　　B.提高了燃烧的总热能　　C.被我们人体消耗掉了　　D.煤的总能量根本就没增加

81.我们经常说“六畜兴旺、五谷丰登”，“六畜”是指猪、牛、马、羊、狗、鸡、六种，其中人工驯化最早的是( )。

A.猪　　B.牛　　C.狗　　D.鸡

82.在行政诉讼中，对下列具体行政行为不服提起诉讼，人民法院可以不受理的案件是( )。

A.某国家机关干部对降级处分不服　　B.某企业对行政机关的收费不服

C.某公民对民政机关不发放抚恤金不服　　D.某人对行政机关拒绝颁发营业执照不服

83.股票是股份公司发给股东的入股凭证，购买股票后，股东成为( )。

A.企业法人　　B.公司的债主　　C.企业的经营者　　D.公司的所有者

84.观察发现，家养的鸡有时会啄食一些小石子。这种现象的原因可能是( )。

A.家鸡只能分辨黑白两色，啄食小石子是因为分辨不清食物和石子

B.家鸡没有牙齿，需要小石子磨碎食物

C.家鸡食物中缺乏某些微量元素，家鸡啄食石子是出于生理需要的本能

D.家鸡具有消化石子的生理功能，在食物不足情况下，啄食石子以充饥

85.火车和汽车车厢基本上是金属封闭结构，在车厢里听不清半导体收音机的广播，却可以通过手机和外界通话，原因是( )。

A.半导体收音机的灵敏度大大低于手机

B.二者电磁波的电磁场强度不同，穿透车厢的能力不同

C.二者电磁波频率不同，穿透车厢的能力不同

D.半导体收音机和手机接收和处理电磁波信号的机理不同

※※※ 第三部分结束，请继续做第四部分！※※※

第四部分 资料分析

(共15 题，参考时限15 分钟)

针对下列图、表或文字回答问题。你应该根据资料提供的信息进行分析、比较、计算、处理。

请开始答题：

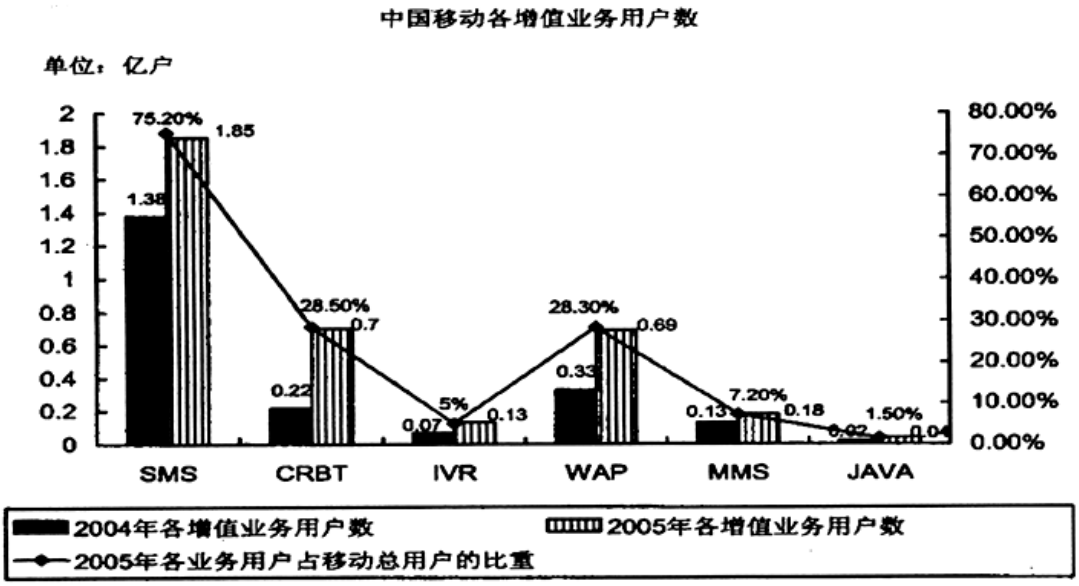

一、根据以下资料回答86～90 题。

86.2005 年各增值业务用户占移动总用户比重最大的为( )

A.SMS　　B.CRBT　　C.IVR　　D.WAP

87.2004～2005 年SMS 增加的用户数是MMS 增加用户数的( )倍。

A.10.3　　B.10.6　　C.9.4　　D.9.6

88.2004～2005 年移动各增值业务中，用户增长速度超过50%的业务个数有( )。

A.1 个　　B.2 个　　C.3个　　D.4 个

90.根据上述材料，下列说法不正确的是( )。

A.SMS 业务较为普及，用户群体众多

B.因为CRBT 用户增长迅速，所以具有市场发展潜力

C.JAVA 用户在移动总用户中所占的比重小，增长速度慢

D.CRBT 和 WAP 的用户数量及其在移动总用户中占的比重均较为接近

二、根据以下资料回答91～95 题。

2001～2005 年某市水环境情况表

年份	达标河段(%)	达标库容(%)	达标湖泊容量(%)	平原区地下水平均埋深(米)
2001	41.6	66.1	59.5	15.36
2002	39.8	66.4	49.9	16.42
2003	36.4	66.9	49.3	17.48
2004	42.2	67.2	48.4	18.33
2005	45.2	67.4	35.2	19.04

91.达标湖泊容量2005 年比2001 年( )。

A.上升了24.3%　　B.下降了24.3%　　C.上升了24.3 个百分点　　D.下降了24.3 个百分点

92.尽管五年中降雨量大幅增加，但平原区地下水平均埋深仍逐年上升，这说明( )。

A.地下水开采量减少　　B.地下水开采量增加

C.地下水量减少　　D.地下水量增加

93.表中反映的是第几个五年计划期间的情况？( )

A.“七五”　　B.“八五”　　C.“九五”　　D.“十五”

94.从表中可以看出五年中治理最理想的项目是( )。

A.达标河段　　B.达标库容　　C.达标湖泊容量　　D.平原区地下水平均埋深

95.五年中达标河段同比治理最好的是哪一年？( )

A.2003 年　　B.2003 年　　C.2004 年　　D.2005 年

三、根据下段文字回答96～100 题。

据2006 年4 月《新闻晚报》报道，3 月份人民币汇率双向波动加剧，上周人民币汇率上下波动更加明显，到上周五，一下升值100 点，创下汇改以来8.0170 新高。而本周人民币兑美元在稍有下跌后又开始步步走高：周一，1 美元兑人民币中间价8.0210 元，周二，1 美元兑人民币中间价8.0194 元，而昨日(4 月5 日星期三)人民币对美元汇率收盘价一举突破8.01 关口，达到8.0073∶1，首度升到8.0000 平台，再创汇改以来新高。

根据中国外汇交易中心公布，2006 年4 月5 日银行间外汇市场美元等交易货币对人民币汇率的中间价为：1 美元兑人民币8.0116 元，1 欧元兑人民币9.8133 元，100 日元兑人民币为6.8242 元，1 港币兑人民币1.03252 元。

数据显示，2005 年中国的外汇储备猛增了2100 亿美元，总额达到8120 亿美元。美国

的对外贸易逆差激起了美国人对巨额贸易赤字的焦虑感，因此一直要求人民币升值，希望以此来缓解巨大的贸易逆差。

96.根据专家推断，2006 年内人民币将升值3%左右，按4 月5 日外汇市场美元兑人民币汇率的中间价推算，人民币对美元的汇率到2006 年年底将跌至多少？( )

A.8.0000 左右　　B.7.7783 左右　　C.7.2055 左右　　D.7.0000 左右

97.2006 年4 月5 日人民币对美元汇率的收盘价是( )，创汇改以来的新高。

A.8.0000　　B.8.0073　　C.8.0116　　D.8.0194

98.2005 年中国的外汇储备增幅为( )。

A.20.86%　　B.25.86%　　C.30.88%　　D.34.88%

99.下面哪个图可反映 2006 年 3 月 5 日至 4 月 6 日期间 1 美元兑人民币的汇率中间价的实时走势？( )

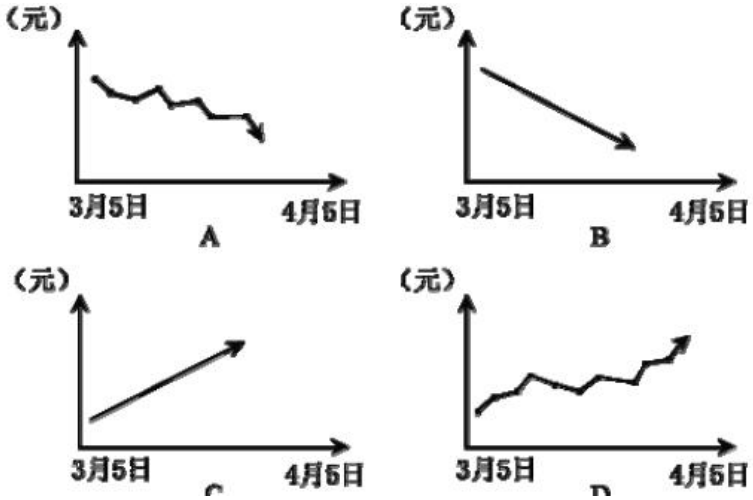

100.按4 月5 日人民币对外币汇率的中间价，1 欧元可换多少美元？( )

A.78.6202　　B.1.2249　　C.1.1429　　D.0.8164

※※※ 全部测验到此结束 ※※※