Electrónica Digital
Guía de Trabajos Prácticos Nº 2
Álgebra de Boole y funciones lógicas

Nota: Para la realización de esta guía, conviene definir que nos referimos a:

- **Diseño** como todos los pasos para llegar a un circuito final optimizado en papel;
- **Simulación** es la realización del análisis temporal del programa escrito en verilog (testbench). Para ello se recomienda utilizar apio con la herramienta GTKWave;
- **Impactar** se refiere a grabar el código desarrollado en la FPGA provista por la cátedra.

1.

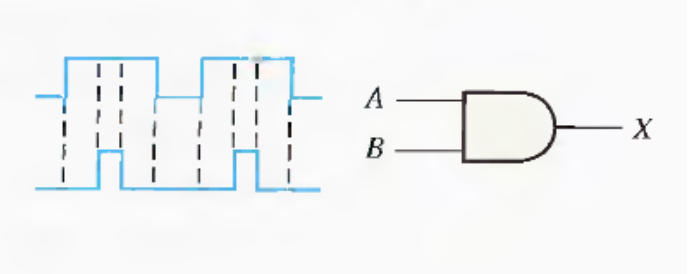

Compuerta **AND**. Determine la salida ***X*** a partir del siguiente diagrama temporal.

Implemente en Verilog la compuerta anterior (compuerta AND) y simule su funcionamiento. Realice el testbench considerando las señales de entradas A y B provistas y verifique que el comportamiento de la salida X sea el correcto. Impacte su circuito en la FPGA.

2.

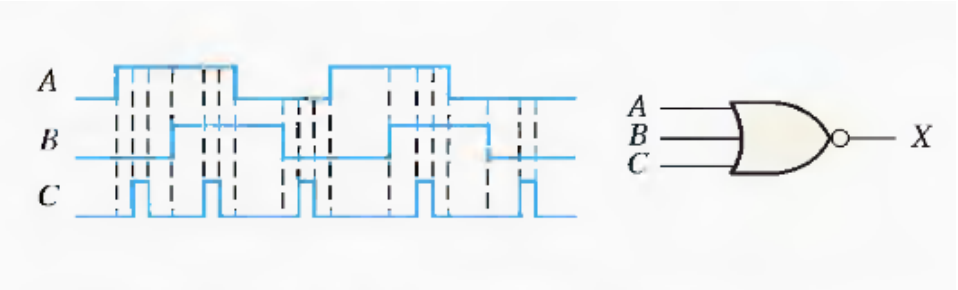

Compuerta **NOR**. Determine la salida ***X*** a partir del siguiente diagrama temporal.

Implemente en Verilog la compuerta anterior (compuerta NOR) y simule su funcionamiento. Realice el testbench considerando las señales de entradas A, B y C provistas y verifique que el comportamiento de la salida X sea el correcto. Impacte su circuito en la FPGA.

3. Utilice el álgebra de Boole para escribir una expresión que:
   a. Sea 1 si una o más de sus variables (A, B, C y D) es 1;
   b. Sea 1 si todas sus variables (A, B, C y D) son 1;
   c. Sea 0 cuando dos de sus variables (A, B, C y D) son 1 simultáneamente.

   Implemente en Verilog las expresiones obtenidas en los apartados a), b) y c). Realice los testbenches correspondientes para verificar su comportamiento e impacte el circuito en la FPGA.

4. Aplique los teoremas de DeMorgan a cada una de las expresiones. Calcule la tabla de verdad de ambas expresiones y compare los resultados.

a. $f = \overline{A\overline{B} + \overline{C}D + EF}$;

b. $g = \overline{\overline{A + B\overline{\overline{C}}} + D(\overline{E + \overline{\overline{F}}})}$;

c. $h = \overline{\overline{AB}(CD + \overline{E}F)(\overline{AB} + \overline{CD})}$.

Implemente en Verilog las expresiones sin simplificar y comparelas con las obtenidas luego de aplicar los teoremas de DeMorgan. Realice los testbenches correspondientes y verifique la equivalencia entre las funciones originales y las simplificadas. Impacte los circuitos obtenidos en la FPGA.

5. Construya la tabla de verdad y grafique los circuitos lógicos correspondientes de las siguientes expresiones. Simplifique, de ser posible, las expresiones y grafique los circuitos resultantes. Implemente en Verilog los circuitos originales y los simplificados. Realice los testbenches correspondientes y verifique la equivalencia entre las funciones originales y las simplificadas. Impacte los circuitos obtenidos en la FPGA.

   a. $f = A(\overline{A} + AB)$;

   b. $g = BC + \overline{B}C$;

   c. $h = AB + A(B + C) + B(B + C)$;

   d. $l = (A + \overline{A})(AB + AB\overline{C})$.

6. Convierta las siguientes expresiones a la forma SOP (Sum Of Products) y a la forma POS (Products of Sums). Grafique los circuitos lógicos correspondientes y luego realice su implementación en Verilog. Verifique su funcionamiento mediante testbenches e impacte los circuitos en la FPGA.

   a. $f = (A + \overline{B}C)C$;

   b. $g = A\overline{B}C + \overline{A}\,\overline{B} + AB\overline{C}D$;

   c. $h = AB + CD(A\overline{B} + CD)$;

7.

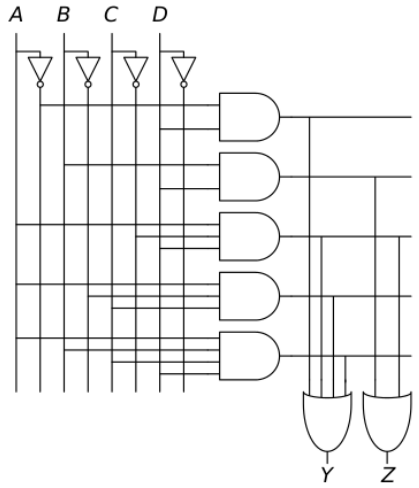

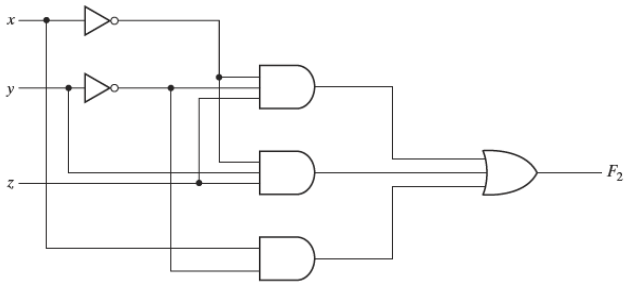

Escriba las ecuaciones lógicas de los circuitos que se presentan a continuación y su tabla de verdad correspondiente. De ser posible, reduzca la cantidad de compuertas utilizadas. Implemente el circuito original y el simplificado. Implemente los circuitos resultantes en Verilog, realice los testbenches y compare los resultados obtenidos. Impacte el circuito resultante en la FPGA.

8. Dadas las siguientes ecuaciones, minimice mediante método de Quine McCluskey.
   a. $f(A,B,C,D) = \Sigma(0,2,3,4,6,7,9,11,13,15)$
   b. $f(A,B,C,D) = \Sigma(2,6,7,8,9,13,15)$
   c. $f(A,B,C,D) = \Sigma(1,3,6,8,10,11) + d(0,2,4,12,13)$

9. Escriba la tabla de verdad de las siguientes expresiones y minimizarlas utilizando mapas de Karnaugh. Implemente los circuitos en Verilog y realice las simulaciones necesarias para verificar la equivalencia entre las expresiones obtenidas y las originales. Impacte los circuitos en la FPGA.
   a. $f = A\overline{B}C + \overline{A}B\overline{C} + ABC;$
   b. $f = (A + \overline{B})(A + \overline{B} + \overline{C})(B + C + \overline{D})(\overline{A} + B + \overline{C} + D);$
   c. $f = (A + B + C)(\overline{A} + \overline{B} + \overline{C})(A + \overline{B} + C);$
   d. $f = \overline{A}B\overline{C}D\overline{E} + \overline{A}\,\overline{B}\,\overline{C}DE + A\overline{B}\,\overline{C}DE + AB\overline{C}\,\overline{D}\,\overline{E} + \overline{A}BCD\overline{E}$
      $+ \overline{A}BC\overline{D}E + \overline{A}\,\overline{B}\,\overline{C}\,\overline{D}\,\overline{E} + \overline{A}\,\overline{B}CDE + AB\overline{C}D\overline{E} + AB\overline{C}DE.$

10. Un circuito tiene cinco entradas y tres salidas. Las entradas *A(4:0)* representan un número del 0 al 31. La salida *P* debe ser VERDAD si el número ingresado es primo, La salida *D* debe ser VERDAD si el número es divisible por 2 y la salida *T* debe ser VERDAD si el número es divisible por 3. Obtenga las ecuaciones booleanas simplificadas para cada salida, grafique e implemente el circuito en Verilog. Compruebe el correcto funcionamiento del circuito diseñado mediante testbench. Impacte el circuito obtenido en la FPGA.