Тест начат	Среда, 15 марта 2023, 11:45
Состояние	Завершены
Завершен	Среда, 15 марта 2023, 11:59
Прошло времени	14 мин. 16 сек.
Баллы	20,00/20,00
Оценка	**1,00** из 1,00 (**100**%)

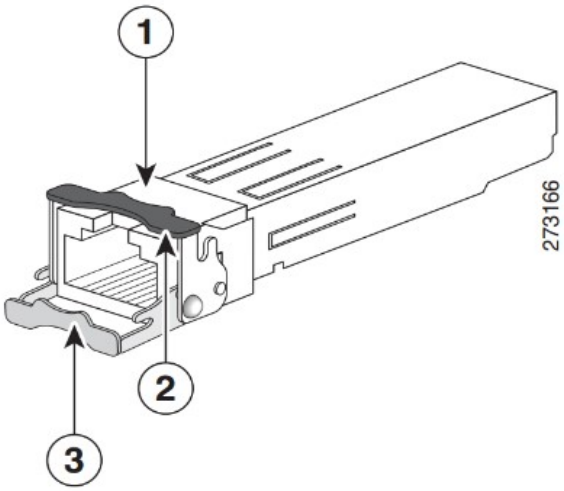

Вопрос **1**

Выполнен

Баллов: 1,00 из 1,00

На рисунку наведено:

- a. мережний адаптер Ethernet
- b. змінний інтерфейсний модуль SFP
- c. консольний кабель Cisco
- d. роз’єм USB
- e. роз’єм для звитої пари RJ-45

Вопрос **2**

Выполнен

Баллов: 1,00 из 1,00

Виберіть схему прямого кабеля для технології Ethernet 1000Base–T:

a.
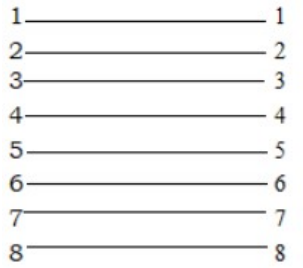

b.
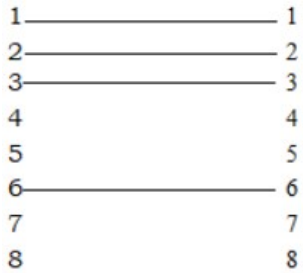

c.
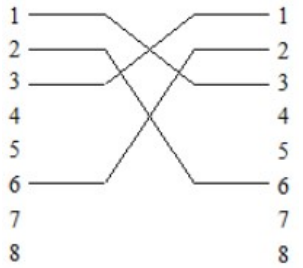

d.
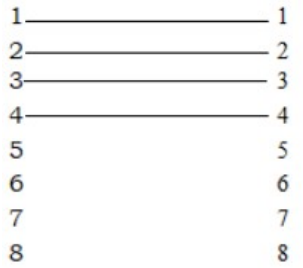

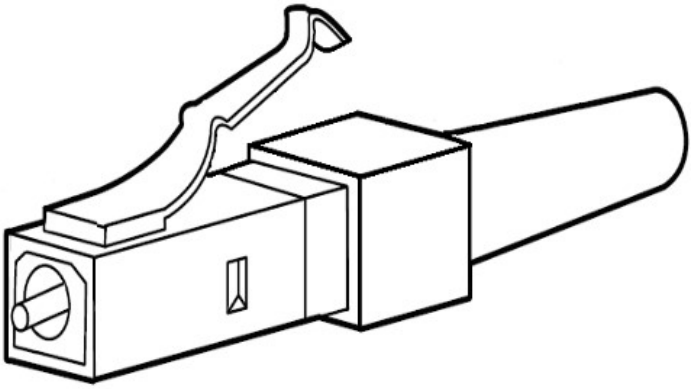

Вопрос **3**

Выполнен

Баллов: 1,00 из 1,00

Наведений на рисунку роз’єм це:

- a. Роз’єм RJ-45
- b. Роз’єм FC
- c. Роз’єм SC
- d. Роз’єм ST
- e. Роз’єм LC

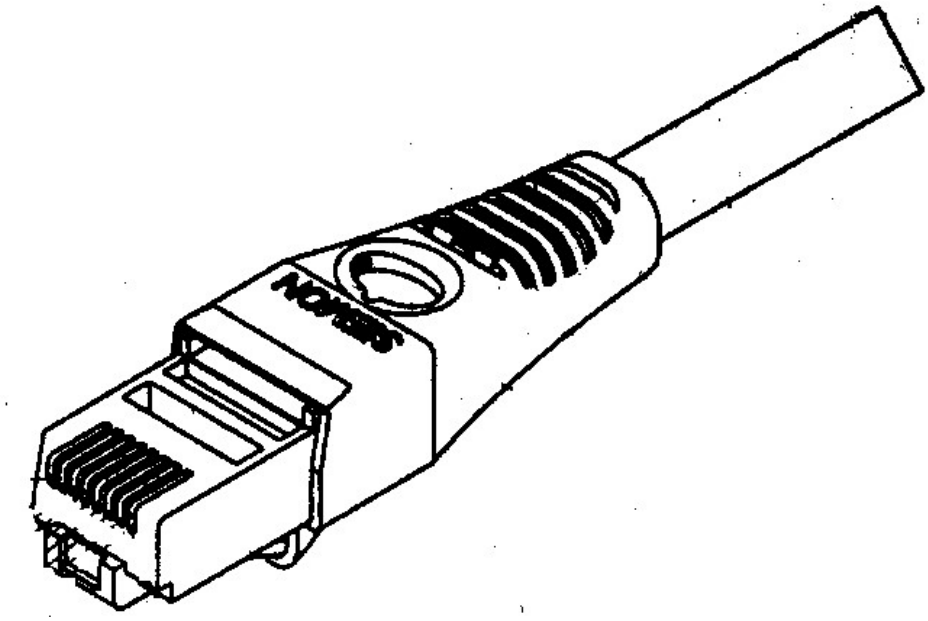

Вопрос **4**

Выполнен

Баллов: 1,00 из 1,00

Наведений на рисунку роз’єм це:

- a. Роз’єм SC
- b. Роз’єм ST
- c. Роз’єм LC
- d. Роз’єм FC
- e. Роз’єм RJ-45

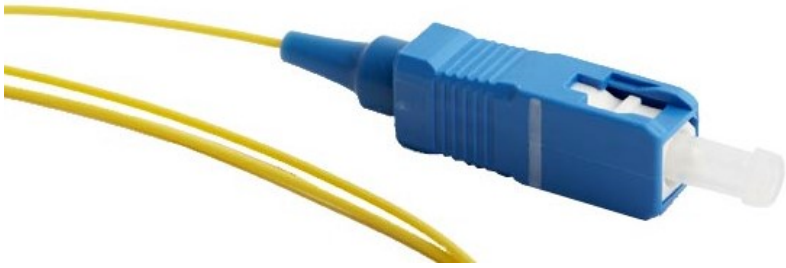

Вопрос **5**

Выполнен

Баллов: 1,00 из 1,00

Наведений на рисунку роз’єм це:

- a. Роз’єм SC
- b. Роз’єм ST
- c. Роз’єм LC
- d. Роз’єм RJ-45
- e. Роз’єм FC

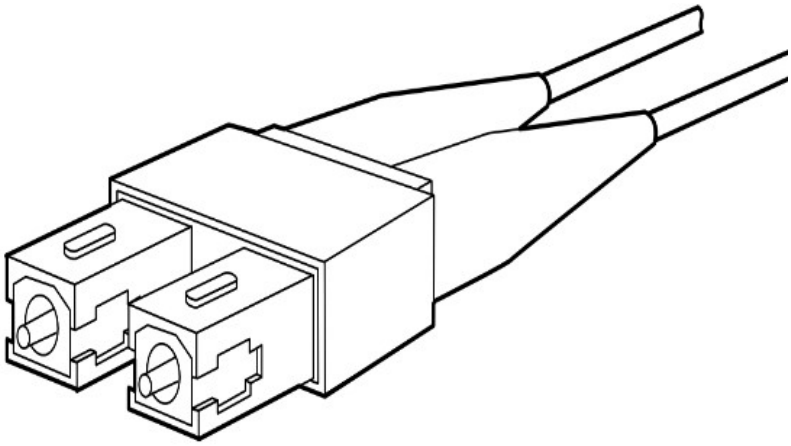

Вопрос **6**

Выполнен

Баллов: 1,00 из 1,00

Наведений на рисунку роз’єм це:

- a. Роз’єм RJ-45
- b. Роз’єм Double ST
- c. Роз’єм Double SC
- d. Роз’єм SC
- e. Роз’єм ST

Вопрос **7**

Выполнен

Баллов: 1,00 из 1,00

Пряме з’єднання двох інтерфесів мережених пристроїв Ethernet – це з’єднання:

- a. XMD–XMD
- b. MDIX–MDI
- c. MDI–MDIX
- d. MD–MD
- e. MDI–MDI

Вопрос **8**

Выполнен

Баллов: 1,00 из 1,00

Виберіть схему перехресного кабеля для технології Ethernet 10Base–T (цифрами зазначені номери контактів роз’ємів):

- a. 1–1; 2–2; 3–3; 4–4
- b. 1–3; 2–6; 3–1; 6–2
- c. 1–1; 2–2; 3–3; 6–6
- d. 1–1; 2–2; 3–3; 5–5
- e. 1–2; 2–1; 3–4; 4–3

Вопрос **9**

Выполнен

Баллов: 1,00 из 1,00

Виберіть схему прямого кабеля для технології Ethernet 10Base–T:

a.
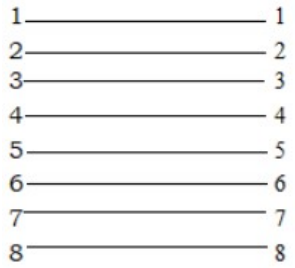

b.
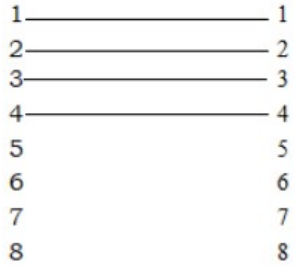

c.
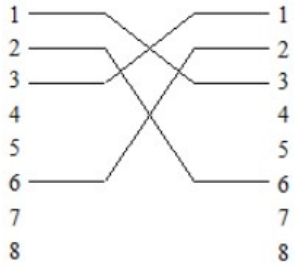

d.
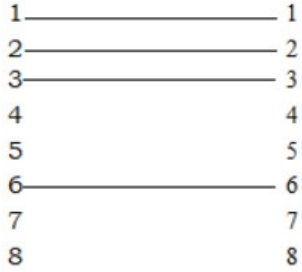

Вопрос **10**

Выполнен

Баллов: 1,00 из 1,00

Виберіть схему перехресного кабеля для технології Ethernet 100Base–TX:

a. 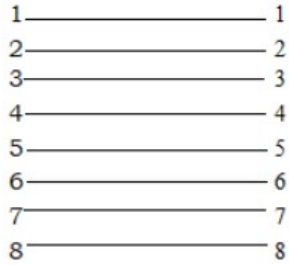

b. 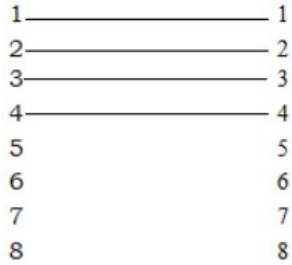

c. 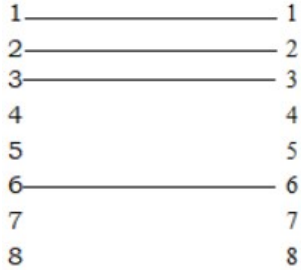

d. 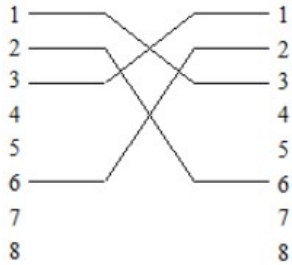

Вопрос **11**

Выполнен

Баллов: 1,00 из 1,00

Серед наведено переліке зазначте роз’єми Ethernet, які використовуються зі волоконно-оптичним кабелем:

- [x] a. ST
- [x] b. LC
- [x] c. SC
- [ ] d. RJ-45
- [x] e. FC
- [ ] f. BNC

Вопрос **12**

Выполнен

Баллов: 1,00 из 1,00

Для підключення кабелю в технології Ethernet 10Base–T використовується:

- a. роз’єм USB
- b. роз’єм RJ-48
- c. роз’єм RJ-45
- d. роз’єм RJ-12
- e. роз’єм RJ-11

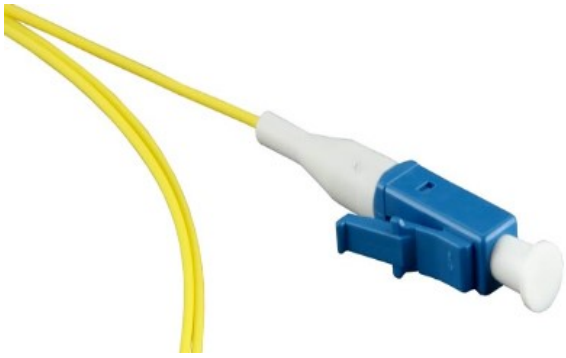

Вопрос **13**

Выполнен

Баллов: 1,00 из 1,00

Наведений на рисунку роз’єм це:

- a. Роз’єм FC
- b. Роз’єм SC
- c. Роз’єм LC
- d. Роз’єм RJ-45
- e. Роз’єм ST

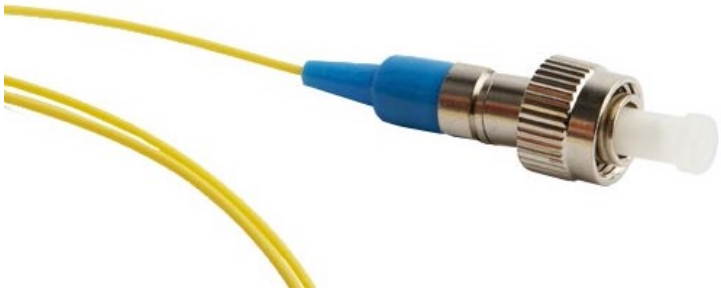

Вопрос **14**

Выполнен

Баллов: 1,00 из 1,00

Наведений на рисунку роз’єм це:

- a. Роз’єм LC
- b. Роз’єм FC
- c. Роз’єм SC
- d. Роз’єм RJ-45
- e. Роз’єм ST

Вопрос **15**

Выполнен

Баллов: 1,00 из 1,00

Виберіть схему прямого кабеля для технології Ethernet 10Base–T (цифрами зазначені номери контактів роз’ємів):

- a. 1–3; 2–6; 3–1; 6–2
- b. 1–2; 2–1; 3–4; 4–3
- c. 1–1; 2–2; 3–3; 5–5
- d. 1–1; 2–2; 3–3; 4–4
- e. 1–1; 2–2; 3–3; 6–6

Вопрос **16**

Выполнен

Баллов: 1,00 из 1,00

Технологія Fast Ethernet 100Base–TX для передачі використовує:

- a. чотири пари провідників
- b. одну пару провідників
- c. дві пари провідників
- d. жодної пари провідників
- e. три пари провідників

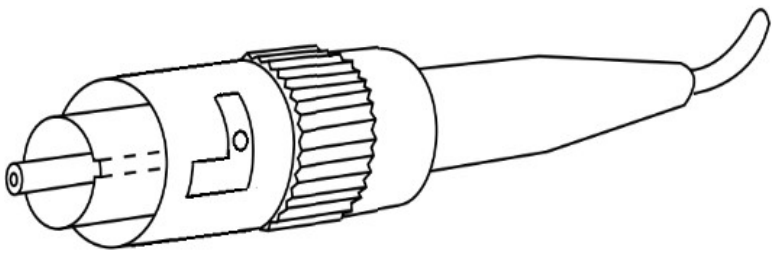

Вопрос **17**

Выполнен

Баллов: 1,00 из 1,00

Наведений на рисунку роз’єм це:

- a. Роз’єм ST
- b. Роз’єм SC
- c. Роз’єм RJ-45
- d. Роз’єм FC
- e. Роз’єм LC

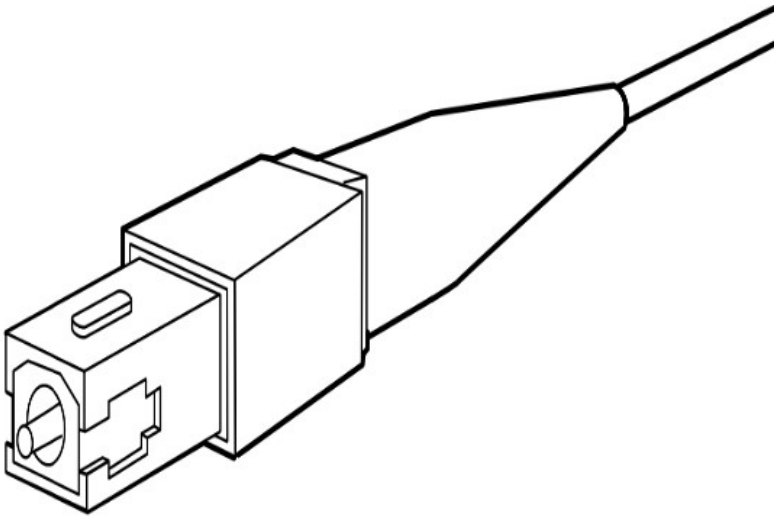

Вопрос **18**

Выполнен

Баллов: 1,00 из 1,00

Наведений на рисунку роз’єм це:

- a. Роз’єм ST
- b. Роз’єм SC
- c. Роз’єм FC
- d. Роз’єм LC
- e. Роз’єм RJ-45

Вопрос **19**

Выполнен

Баллов: 1,00 из 1,00

Серед наведено перелік зазначте роз’єм (роз’єми) Ethernet, які використовуються зі звитою парою:

- a. SC
- b. FC
- c. LC
- d. RJ-45
- e. ST

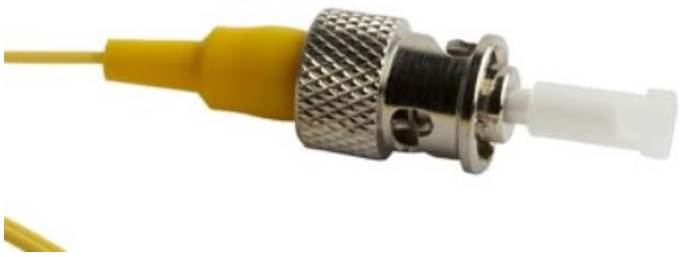

Вопрос **20**

Выполнен

Баллов: 1,00 из 1,00

Наведений на рисунку роз’єм це:

- a. Роз’єм FC
- b. Роз’єм RJ-45
- c. Роз’єм ST
- d. Роз’єм SC
- e. Роз’єм LC

◄ Лабораторна робота № 06 - 2022-2023 (Групи ІПЗ-21-1, ІПЗ-21-2, ІПЗ-21-3, ІПЗ-21-4, ІПЗ-21-5, ВТ-21-1)

Перейти на...

Довідниковий матеріал до лабораторної роботи №06 (Курс ITN, Глава 2 (п. 2.4)) ►