Trắc nghiệm IQ tuyển dụng FPT

Số câu : 10

Thời gian : 10 phút

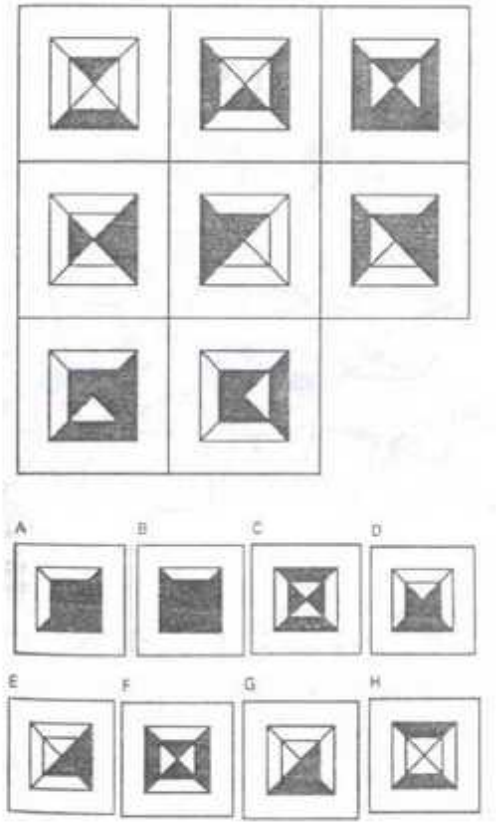

Câu hỏi 1. Hãy nhìn những hình trên theo chiều ngang và chiều dọc rồi chọn 1 hình ở phía dưới vào vị trí bị thiếu

A. Hình A

B. Hình B

C. Hình C

D. Hình D

E. Hình E

F. Hình F

G. Hình G

H. Hình H

Câu hỏi 2. Điền số thích hợp vào ô còn trống:

5	8	12
7	3	9
11	10	?

A. 20

B. 21

C. 22

D. 23

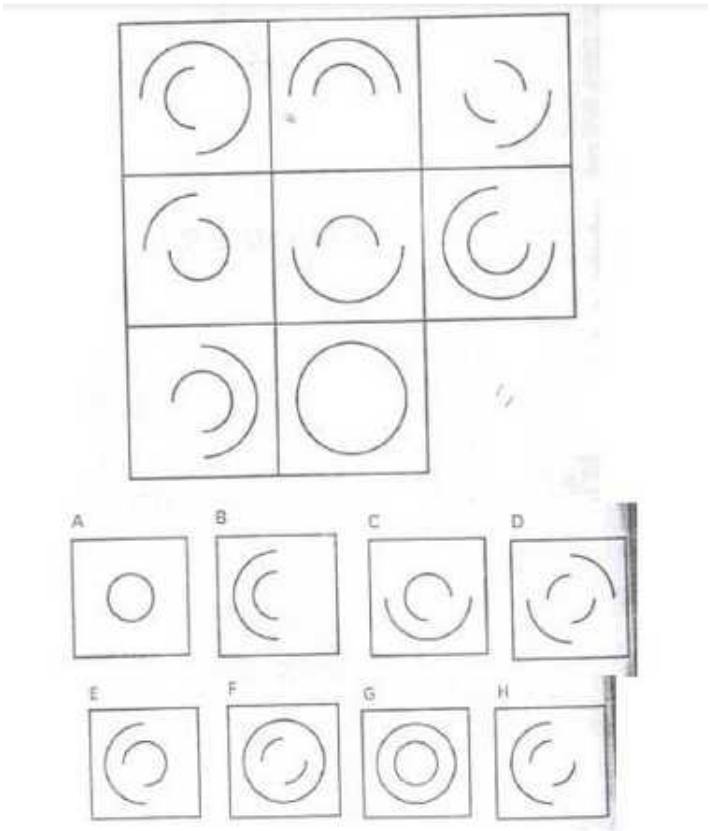

Câu hỏi 3. Hãy nhìn những hình trên theo chiều ngang và chiều dọc rồi 1 hình ở phía dưới vào ví trí còn thiếu.

A. Hình A

B. Hình B

C. Hình C

D. Hình D

E. Hình E

F. Hình F

G. Hình G

H. Hình H

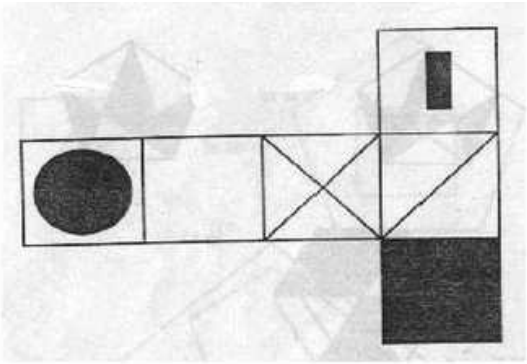

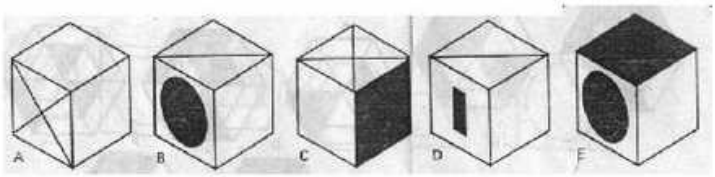

Câu hỏi 4. Khi miếng bìa được gấp thành một hình lập phương thì sẽ tạo thành hình lập phương nào trong số những hình dưới đây?

A. Hình A

B. Hình B

C. Hình C

D. Hình D

E. Hình E

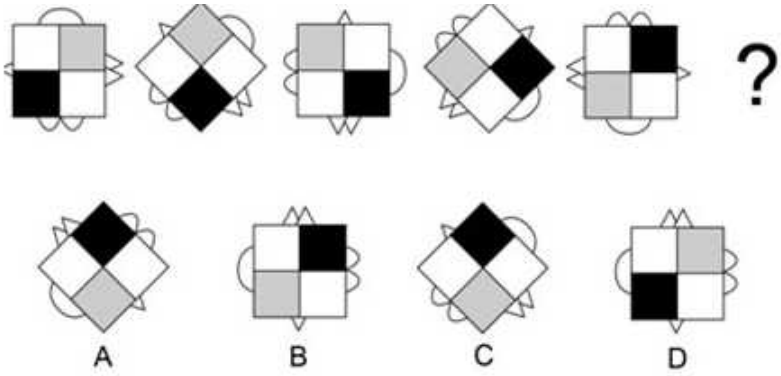

Câu hỏi 5. Chọn hình phù hợp trong bốn hình bên dưới để điền vào chỗ thiếu trong chuỗi hình:

A. Hình A

B. Hình B

C. Hình C

D. Hình D

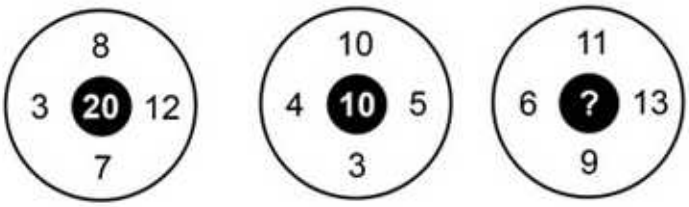

Câu hỏi 6. Tìm những số còn thiếu trong ô trống (Lưu ý các câu có nguyên tắc giống nhau):

A. 18

B. 21

C. 29

D. 33

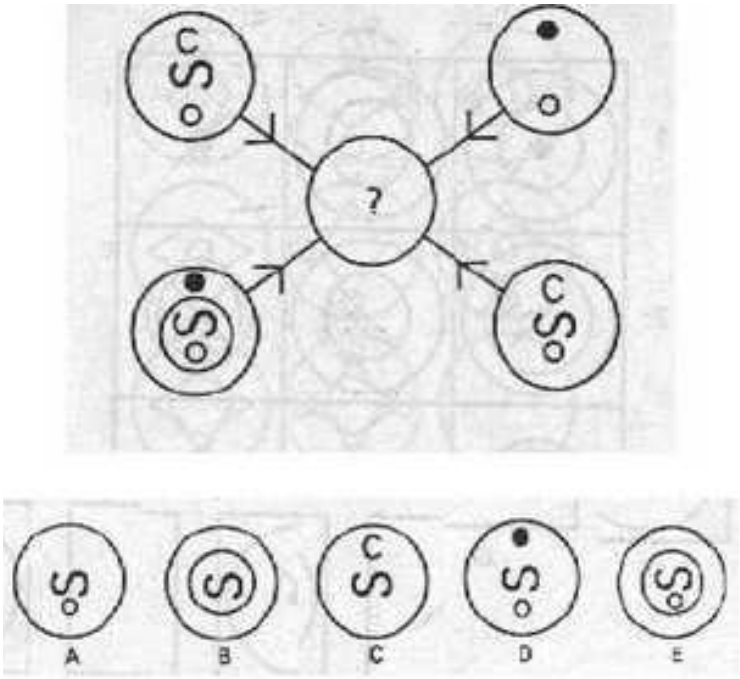

Câu hỏi 7. Đưa mỗi đường thẳng hoặc ký hiệu ở 4 vòng tròn bên ngoài, hình dưới, vào vòng tròn trung tâm theo luật sau:
Nếu một dòng hoặc một ký hiệu xuất hiện ở các vòng tròn bên ngoài thì:
Một lần: nó phải được đưa vào
Hai lần: nó có thể được đưa vào
Ba lần: nó đã được đưa vào
Bốn lần: nó không được đưa vào
Vậy ở vòng tròn trung tâm trong sơ đồ dưới nhận A, B, C, D hay là E?

A. Hình A

B. Hình B

C. Hình C

D. Hình D

E. Hình E

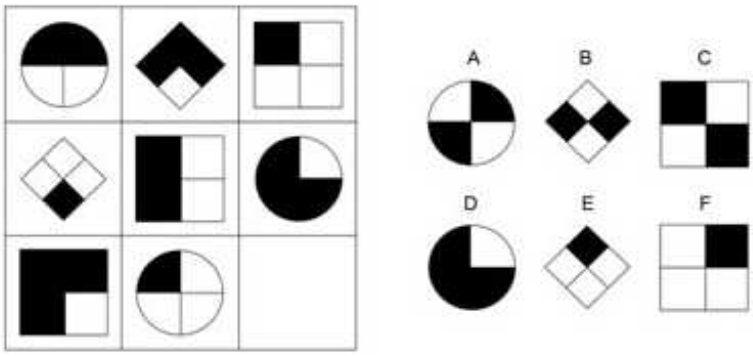

Câu hỏi 8. Chọn hình phù hợp trong sáu hình bên để điền vào ô trống

A. Hình A

B. Hình B

C. Hình C

D. Hình D

E. Hình E

F. Hình F

Câu hỏi 9. Đến cuối bữa tiệc tất cả 8 người tham gia bữa tiệc sẽ bắt tay những người còn lại một lần. Vậy tổng số sẽ có bao nhiêu cái bắt tay?

A. 8

B. 16

C. 28

D. 64

Câu hỏi 10. Tìm cặp số có mối liên hệ với một trong những cặp số đã cho:

13:11 39:55 66:26 52:99 165:110

a) 54:26 b) 14:4 c) 16:24 d) 15:12

A. a

B. b

C. c

D. d

URL đến bài thi này: http://taodethitracnghiem.aztest.vn/test-iq-tuyen-dung/trac-nghiem-iq-tuyen-dung-fpt-108.html

© AZtest thitracnghiemonline@gmail.com