清晖 PMP 备考宝典

之计算题汇总

——Alice整理

一、成本管理计算公式：

1、贝塔分布、PERT 三点估算：

可用来估算时间和成本

均值/期望值=（乐观+4*最可能+悲观）/6,；

标准差=（悲观-乐观）/6

2、三角分布：

可用来估算时间和成本

期望=（乐观+最可能+悲观）/3；

3、进度偏差：

SV=EV-PV；

SV<0 进度落后；

SV=0 符合进度；

SV>0 进度提前；

4、进度绩效指数：

SPI=EV/PV；

SPI<1 进度落后；

SPI=1 符合进度；

SPI>1 进度提前；

5、成本偏差：

CV=EV-AC；

CV<0 成本超支；

CV=0 符合成本；

CV>0 成本结余；

6、成本绩效指数：

CPI=EV/AC；

CPI<1 成本超支；

CPI=1 符合成本；

CPI>1 成本结余；

7、完工偏差：

VAC=BAC-EAC；

8、ETC 完工尚需估算：

1）非典型偏差：ETC=BAC-EV；

2）典型偏差：ETC=（BAC-EV）/CPI；

9、EAC 完工估算：

EAC=AC+ETC

1）非典型偏差：EAC=BAC-CV；

2）典型偏差：EAC=BAC/CPI；

10、利用 SPI 预测完工时间：

1）典型：EACt =原计划完工时间/SPI；

2）非典型：EACt=当前实际时间+剩余工作的计划时间；

★ 关于典型与非典型的区分：

1）非典型偏差：未来绩效将会改进，接下来的工作按时、按预算完成；

2）典型偏差：继续保持目前绩效，按目前趋势；（题目没有特殊说明默认典型偏差）

11、TCPI 完工尚需绩效指数：

完工尚需绩效指数=剩余工作/剩余资金。

1）基于 BAC：TCPI=（BAC-EV）/(BAC-AC)；（没有特殊说明默认基于 BAC）

2）基于 EAC：TCPI=（BAC-EV）/(EAC-AC)；

例 1:在项目预计工期中途,项目经理发现实际成本为 75,000 美元,但项目总预算为 100,000 美元。经过详细的分析，项目经理发现项目活动已经完成了 60%。委员会决定未来的开支应保持在当前的绩效水平上。该项目的完工估算是多少？

A.135,000 美元

B.166,667 美元

C.175,000 美元

D.125,000 美元

参考答案：D

解析：题干关键字“保持在当前的绩效水平上”，说明这是典型偏差，我们利用典型偏差的公式来计算此题：EAC=BAC/CPI。活动完成了 60%，EV=100000*60%=60000，AC=75000，CPI=EV/AC=60000/75000=0.8，EAC=BAC/CPI=100000/0.8=125000。

例2：以下是为项目计算的：

挣值 = 200,000 美元

计划价值 = 300,000 美元

实际成本 = 210,000 美元

项目的状态是什么？

A. 落后于进度，并超过预算

B. 超前于进度，但超出预算

C. 落后于进度，但低于预算

D. 符合进度，但超出预算

参考答案：A

解析：根据题干 EV=200000，PV=300000，AC=210000，计算出 SPI<1 进度落后，CPI<1，成本超支。

例3：某个施工项目的计划成本是100,000 美元，在完成实际工作的40%之后，实际成本为60,000 美元。该项目的成本绩效指数是下列哪一个？

A. 0.6

B. 0.67

C. 1.5

D. 1.6

参考答案：B

解析：EV=40%*100000=40000，AC=60000，成本绩效指数 CPI=EV/AC=0.67

例4：项目的预期成本是10,000 美元，最乐观的成本估算为5,000 美元，最可能的成本估算为9,000 美元。

那么该项目最悲观的成本估算是多少呢？

A. 15,000 美元

B. 16,000 美元

C. 19,000 美元

D. 17,000 美元

答案：C。（5000+9000*4+t_P）/6=10000 =〉 t_P=19000

例 5：某活动的工期最乐观估算 6 天，最悲观估算 30 天，最可能估算为 9 天，那么：

1）8至16天内完成该活动的概率的是多少？

A.68.26%

B.95.46%

C.99.73%

D.97.73%

均值=（6+4*9+30）/6=12天

标准差/西格玛（30-6）/6=4天

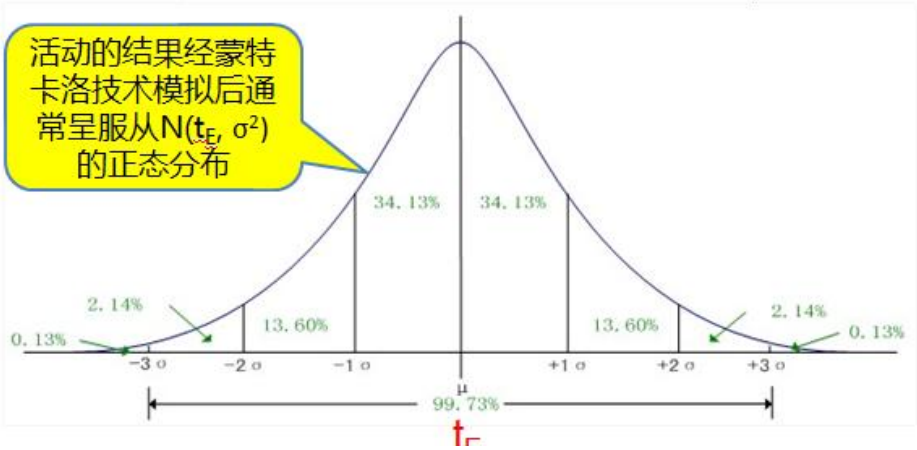

正负1西格玛，8天~16天，这个区间完成活动的概率是68.26%

正负2西格玛，4天~20天，这个区间完成活动的概率是95.46%

正负3西格玛，0天~24天，这个区间完成活动的概率是99.73%

这道题的问题 8 至 16 天完成，正好落在正负 1 西格玛的区间，答案 A。

2)在20天内完成该活动的概率是多少？
A.68.26%
B.95.46%
C.99.73%
D.97.73%
50%+95.46%/2=97.73%，答案 D。

二、关键路径法演算：

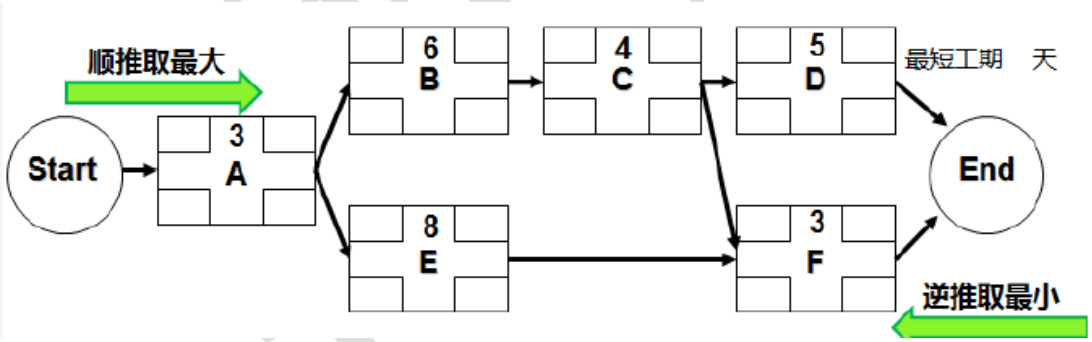

活动	紧前活动	估算（天）
Start		0
A	Start	3
B	A	6
E	A	8
C	B	4
D	C	5
F	C,E	3
End	D, F	0

1）问项目最短工期？
2）关键路径是哪条？
3）活动 E 的时差与自由时差？

解题：
1）关键路径是最长的那条
A B C D，3+6+4+5=18 天
A E F，3+8+3=14 天
A B C F，3+6+4+3=16 天
因此，最短工期18天。

2）关键路径A B C D

3）

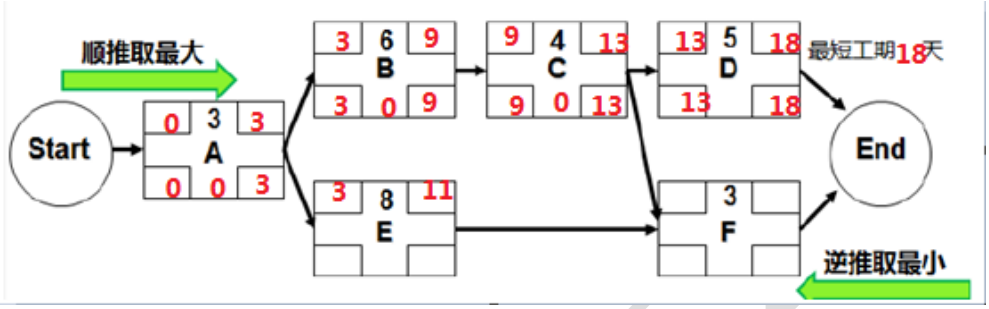

我们从0开始计算，所以A最早开始就是0。
关键路径上的活动时差为0，所以ABCD 的最早开始、最早结束、最晚开始、最晚结束，都能确定。E 的最早开始、最早结束可以确定。

顺推取最大
顺推是针对F 这个路径汇聚点而言，顺推是推F 的最早开始，取了CE 中13、11 中最大的13，所以F 最早开始就是13。这句话就叫做“顺推取最大”。

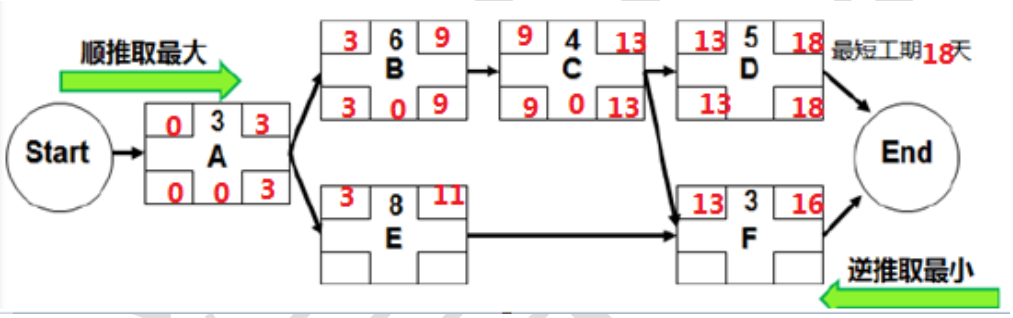

接着逆推，知道了工期为18 天，所以F 最晚可以在第18 天完成，因此F 的最晚结束时间为18 天，推算F 的最晚开始为15 天。

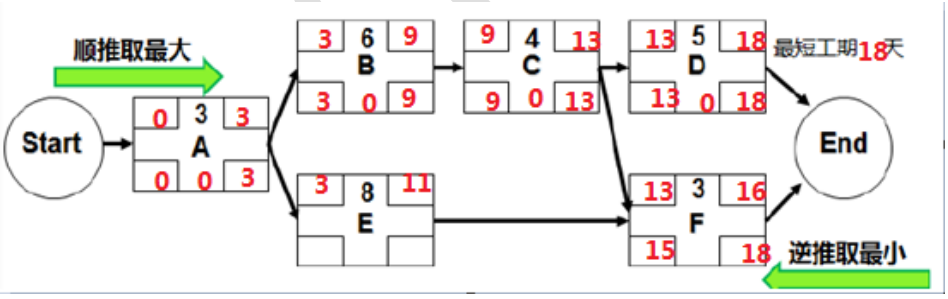

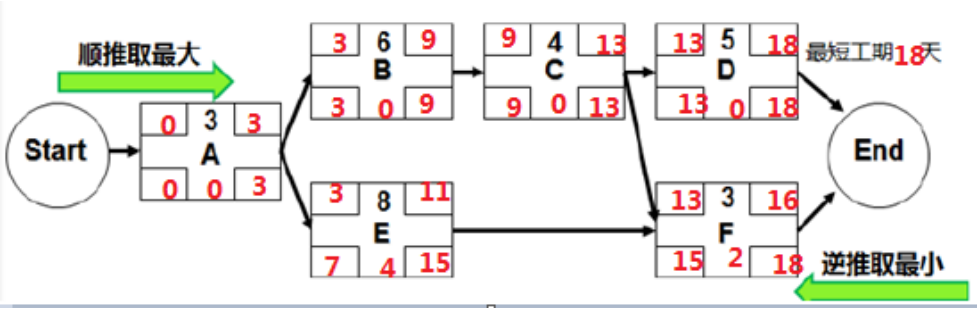

逆推取最小：
逆推看最晚时间，针对C 这个路径汇聚点，取了DF 中13、15 中最小的13，所以C 最晚结束就是13.当然C 正好也是在关键路径上，我们之前通过判断关键路径也能确定下来的。

3）E 的总时差与自由时差

E 的总时差=15-11，或 7-3=4 天。

接着计算 E 的自由时差：

自由时差的概念：不影响后续活动最早开始时间的前提下，活动可以被推迟开始的时间。

F 最早开始时间 13，所以 E 要在 13 天结束，13-11=2 天。

E 的自由时差=2 天。

三、合同类型：

1）总价合同：采购范围确定、对外包工作很熟悉，是闭口合同。

2）激励与奖励：激励是分摊、可量化的；奖励是笼统的、主观的，觉得做得不好就不给，不可量化；

3）工料合同：是敞口合同。如临时工、钟点工。

总结：

范围确定——总价合同；

范围不太确定——成本补偿合同；

范围相对明确（但工程量不易确定）短、平、快的小项目——工料合同。

例 1：在项目启动阶段，干系人通知项目经理范围将频繁变更。供应商负责其中一些项目可交付成果。项目经理应该选择下列哪一项合同类型？

A、成本补偿合同

B、总付款合同

C、工料合同

D、总价合同

参考答案：C。

解析：范围变更太多，排除总价合同 B 和 D。在成本补偿合同和工料合同中，对买方有利的是工料合同。

例 2：一个安装水处理设备的项目使用选择技术。项目团队拥有带惩罚性条款的详细工作说明书的专业知识。应该使用下列哪一个合同类型？

A、成本加固定费用合同

B、成本加激励费用合同

C、总价合同

D、工料合同

参考答案：C。
解析：带有惩罚性条款、能够提供详细工作说明书，说明是激励费用合同（排除 A 和 D）并且范围确定（排除 B 和 D）。

例 3：供应商签约完成某个可交付成果，合同规定买方将支付卖方的成本，并且卖方每提前一天完成，买方还将支付 1%的费用。与供应商签订的合同属于什么类型？
A、时间与材料合同
B、总价加经济价格调整合同
C、成本加激励费用合同
D、成本加奖励费用合同
参考答案：C。
解析：这道题有些同学可能会选 D，但是奖励是笼统的，不可量化的。激励是可量化的，有明确的绩效标准。

例 4：项目需求已经充分定义；然而，执行组织没有资源来开发项目，希望使用一家提供所有管理服务的提供商。项目经理指的是哪种合同类型？
A、固定价格合同
B、成本补偿合同
C、工料合同
D、成本加奖励合同
参考答案：A。
解析：需求充分定义，说明范围确定，选择固定价格合同。

例 5：在获得项目资源过程中，当无法快速定义一个精确的工作说明书时，下列哪一种合同类型更适用？
A、成本加奖励合同
B、固定总价合同
C、工料合同
D、成本加激励费用合同
参考答案：C。
解析：PMBOK 364 页关于工料合同的话“不能很快编写出准确工作说明书的情况下”，意思是无法提供 SOW，不能确定范围。

例 6：一家公司启动一个高风险项目，并获得之前发送给所有供应商的建议邀请书（RFP）答复。一名供应商指出他们能够以 15000 美元完成所定义的工作范围。供应商应与该公司签署什么类型的合同？
A、总价加激励费用合同（FPIF）
B、成本加激励费用合同（CPIF）
C、固定总价合同（FFP）
D、成本加固定费用合同（CPFF）
参考答案：C。
解析：工作范围能被定义出来，说明范围确定，排除 B 和 D。项目风险较高，优先顺序是：固定总价合同、总价加激励费用合同。

四、建议书评价技术例题：

定量的方法。用于对不同的评估因素设置权重，并求得加权总得分
30%财务方面，70%技术方面
A 供应商　财务方面 60 分，技术方面 80 分
B 供应商　财务方面 74 分，技术方面 78 分
问，该选择哪个供应商

这就是使用了加权系统，权重*得分，累计相加求出总得分，然后选择供应商
A：30%*60+70%80=74
B：30%*74+70%*78=76.8
看看哪个得分高，谁高就定谁
因此选择供应商 B

清晖