1) 在湿滑的路面上行驶，摩托车的正确位置应 1) B

a) 道路中央

b) 靠左或靠右

c) 没有区别

d) 紧随前车

2) 在哪种情况下摩托车最不容易打滑？ 2) A

a) 高档

b) 速度太快

c) 速度太慢

d) 低档

3) 当需要减速停车时，你应该采用 3) A

a) 低档并刹车

b) 空档并刹车

c) 高档并刹车

d) 只用刹车

4) 当转弯时，什么情况下身体需要倾斜？ 4) B

a) 速度太慢

b) 速度太快

c) 弯道很大

d) 超车时

5) 当你车速在15至20km / h转弯时，你应该 5) B

a) 转动把手

b) 身体朝着你要去的方向

c) 加速转弯

d) 减速转弯

6) 在哪种情况下摩托车最容易打滑？ 6) D

a) 高档

b) 速度太快

c) 速度太慢

d) 低档

7) 摩托车比汽车受伤更严重，因为 7) C

a) 摩托车不容易操控

b) 摩托车比较轻

c) 摩托车没有外层保护

d) 摩托车速度更快

8) 你载着乘客准备出发时，首先要做 8) C

a) 检查摩托车系统

b) 刹车灯

c) 调整后视镜

d) 调整胎压

9) 当摩托车需要转弯，以下哪种操作是正确的？ 9) C

a) 靠右行驶

b) 靠左行驶

c) 提前减速

d) 过早加速

10) 作为乘客，你应该 10) A

a) 佩戴合乎法律规定的安全帽（全罩式）及保护的衣服

b) 佩戴合乎法律规定的安全帽（全罩式）及舒适的衣服

c) 佩戴遮阳帽以及保护的衣服

d) 衣着没有要求

11) 调整胎压应该 11) D

a) 气温过高时

b) 气温过低时

c) 下雪天

d) 依据当时的载重

12) 当你刹车时感觉前胎抖动，那时可能是因为 12) D

a) 路面打滑

b) 刹车太猛

c) 前刹车故障

d) 前轮胎将被锁住

13) 以下哪种车在大风时最不容易被驱使到你的车道里 13) B

a) 屋车

b) 跑车

c) 拖着船只的小车

d) 旅行车

14) 驾驶摩托车与汽车不同，因为 (14) C

a) 摩托车比较轻

b) 摩托车速度更快

c) 摩托车有两种驾驶：慢速驾驶和反向驾驶

d) 摩托车不用遵守交规

15) 如果摩托车左转弯时，作为乘客的身体应该怎样倾斜 (15) C

a) 摩托车向左时，乘客向右

b) 摩托车向右时，乘客向左

c) 随着摩托车的方向倾斜

d) 随着摩托车的相反方向倾斜

16) 闪动刹车灯是为了 (16) B

a) 看清楚前方的路

b) 提醒其他车辆你要准备停车

c) 回应其他人

d) 告诉其他车你的车辆有故障

17) 当驾驶时你的路面发生变化，你应该 (17) B

a) 加速使尽快适应

b) 慢下来

c) 无所谓

d) 停车

18) 安全帽的选择应该是 (18) C

a) 通风式

b) 半护式

c) 全罩式

d) 以上都可以

19) 驾驶摩托车的车速，应该 (19) C

a) 达到路标的限速

b) 低于路标的限速

(c) 根据路面现状况来决定

d) 8米

26) 将摩托车停放在距离行人穿越线几米内是违法的？ 26) B

a) 5米

b) 6米

c) 15米

d) 8米

27) 将摩托车停放在距离停车标志或红绿灯十字路口几米内是违法的

a) 5米 27) B

b) 6米

c) 15米

d) 8米

28) 将摩托车停放在距离火车穿越线几米内是违法的

a) 5米 28) C

b) 6米

c) 15米

d) 8米

29) 当你跨越一个障碍物时，你应该与该物成 29) A

a) 90度

b) 45度

c) 0度

d) 135度

30) 摩托车停车所需要的距离是指 30) C

a) 从踩煞车开始计算

b) 从中心线到停车线

c) 决定踩煞车到完全停定

d) 从前刹车开始

31) 大卡车在什么位置最影响你 31) C

a) 卡车在你后面

b) 卡车在你前面4米

c) 卡车在你旁边

d) 卡车在路边

c) 根据路面状况来定

d) 超过路标限速没问题

20) B

20) 维护摩托车驾驶员的合法路权是指

a) 在别人进入你的车道时按喇叭

b) 使其他车辆不要轻易的进入你的车道

c) 可以从两车道中间挤过去

d) 可以与汽车共用车道

21) 当你转弯时眼睛应该

21) C

a) 180度的扫视

b) 看侧视镜

c) 看着要去的方向

d) 回头看你相反的方向

22) 当路面不佳时会影响

22) B

a) 地球引力

b) 摩擦力和牵引力

c) 速度

d) 打滑

23) 持久的绿灯，表示

23) B

a) 你有道路行驶权

b) 安全情况下可以通行

c) 灯坏了

d) 有行人穿越

24) 将摩托车停放在路边时，车头应该与路边夹

24) B

a) 90度

b) 45度

c) 180度

d) 0度

25) 将摩托车停放在距离消防栓几米内是违法的

25) A

a) 5米

b) 6米

c) 15米

32) 在什么情况下使用信号灯 32) C

a) 在你需要转弯时

b) 在你换线时

c) 在你转弯或变线时

d) 停车时

33) 当迎面驶来大卡车时，你行驶的正确位置是 33) C

a) 中间

b) 左边

c) 右边

d) 路边

34) 强风时，你行驶的正确位置是 34) A

a) 中间

b) 右边

c) 左边

d) 紧靠前车

35) 安全驾驶的方法是 35) A

a) 每隔2秒扫视侧视镜

b) 经常看右面，前方和侧面

c) 紧随前车

d) 经常换线驾驶

36) 摩托车比汽车更不容易被发现，因此存在的危险 36) C

a) 摩托车从汽车旁边挤过去

b) 摩托车忽然刹车

c) 难以判断摩托车的速度和距离

d) 摩托车经常转换行车线

37) 当你慢骑在10公里以下右转时，把手的方向 37) A

a) 转右

b) 转左

c) 不用转动

d) 先转左，再转右

38)

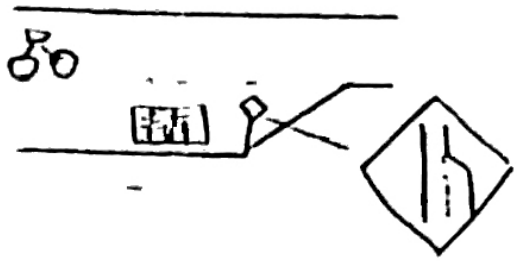

右图，摩托车应该

a) 减速让汽车安全换道

b) 加速在汽车换道之前超过他

c) 不理他

d) 保持车速

38) A

39)

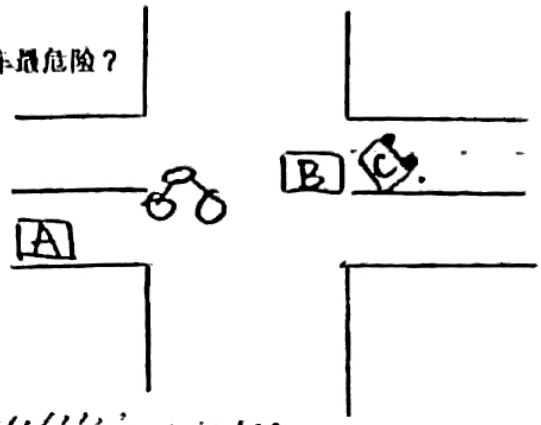

右图，摩托车要左转，哪辆车最危险？

a) a车

b) b车

c) c车

d) 都不危险

39) C

40) 右图中哪辆车最危险？

a) A车

b) B车

c) C车

d) D车

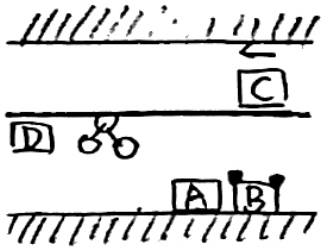

40) B.

41)

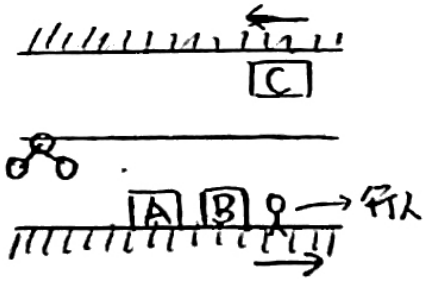

右图中存在的危险是？

a) 对面来的车

b) 旁边停的车开出来

c) 行人冲出来

d) 忽然车辆打滑

41) C

42)

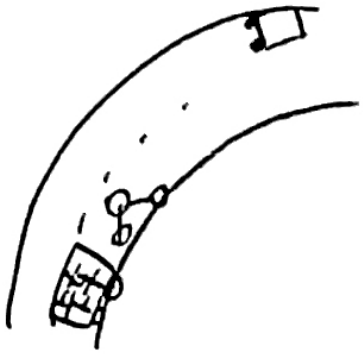

右图中摩托车存在的危险是

a) 卡车可能加速

b) 卡车可能超速

c) 前面有弯道，可能会行驶到路肩

d) 对面来的车

42) D

43) 躲避卡车影响的最佳位置

a) a与b

b) b与c

c) c与d

d) a与c

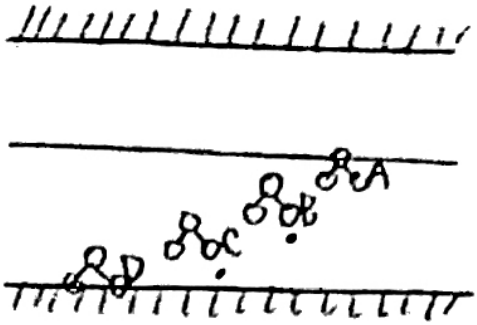

43) B

44) 接近坡顶时的最佳位置

a) a与b

b) b与c

c) c与d

d) a与c

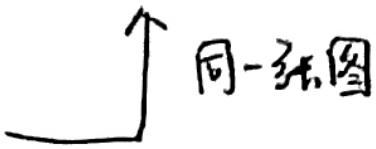

44) B

45) 摩托车右转，谁最危险？

a) 自行车d

b) b车

c) c车

d) a车

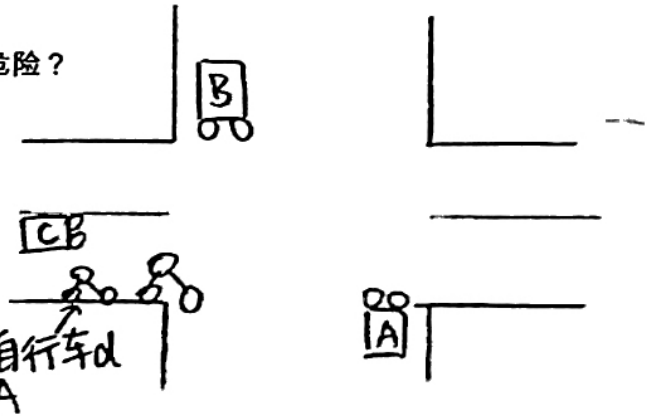

45) A

46) 右图中哪辆车最危险

对摩托车A

(面对A的灯刚转为绿色)

a) E车

b) b车

c) c车

d) d车

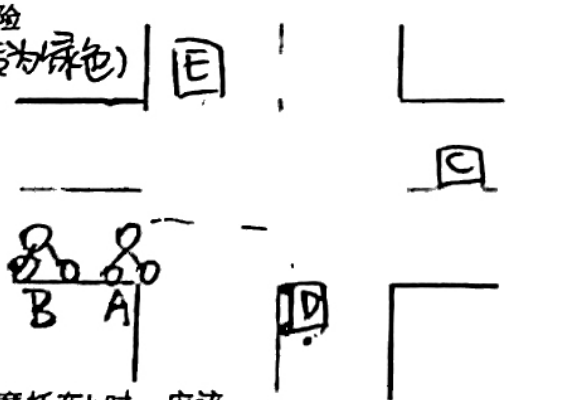

46) D

47)

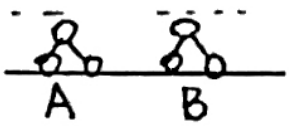

当摩托车a想要超越摩托车b时，应该

a) 打讯号灯，回头查看盲点换道再超

b) 打讯号灯，快速换道

c) 按喇叭提醒前车

d) 加速挤过去

47) A

53) 乘客的不正确的是

找图?

a) 手的位置

b) 脚的位置

c) 座椅太高

d) 无需戴安全帽

54) 作为摩托车驾驶者，你应该穿着 54) A

a) 佩戴合乎法律规定的安全帽（全罩式）及保护的衣服

b) 佩戴合乎法律规定的安全帽（全罩式）及舒适的衣服

c) 佩戴遮阳帽及保护的衣服

d) 对衣着没有要求

55) 当你要左转并反向驾驶时，你应该 55) A

a) 手轻推左把，身体向左倾

b) 手轻推左把，身体向右倾

c) 手轻推右把，身体向左倾

d) 手轻推右把，身体向右倾

处置尾随车辆： 开在路中间，防止它超车.

与消防车的距离 150米

使用远光灯的距离 150米

✓跟车距离 2秒 高速 3秒 潮湿的地 4秒

▫ 好的路况下跟车的安全距离. 2秒

☆ 高速. 大车. 坐土改石路面 3秒

☆ 恶劣天气. 不平坦的光滑路面、湿潮地面 4秒.

48)

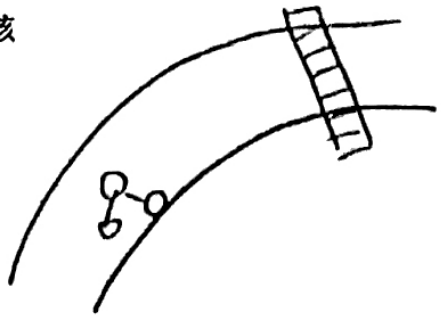

当摩托车想要转弯时，应该

a) 过早减速

b) 靠右行驶

c) 靠中间行驶

d) 尽快加速

48) A

49)

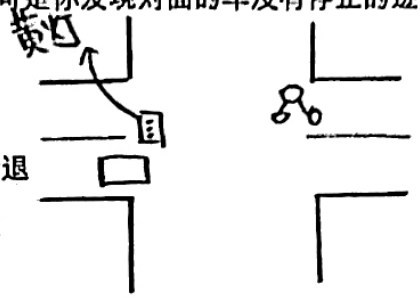

前方黄灯亮，你要左转，可是你发现对面的车没有停止的迹象，你应

a) 按喇叭

b) 等他过去后再转

c) 让它先过，你向后退

d) 加速在他之前先过

49) B

50) 右图中哪辆车最危险？

a) a车

b) b车

c) c车

d) d车

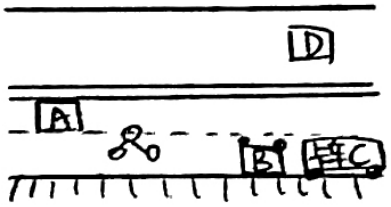

盲区.

50) C.

51) 哪辆车在摩托车的盲点区？

a) a车

b) b车

c) c车

d) d车

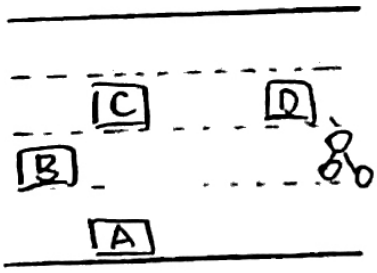

51) D

52)

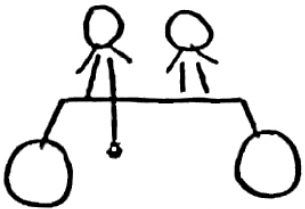

乘客的不正确的是

a) 手的位置

b) 脚的位置

c) 座椅太高

d) 无需戴安全帽

应该抱紧点.

52) A